Dibujar la Hora en Relojes Analógicos (F)

Nombre: _____ Fecha: _____

Dibuje cada hora en el reloj que tiene encima.

1.

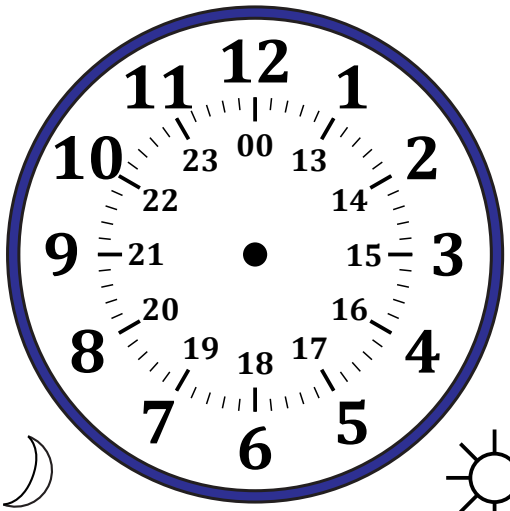

Medianoche Mediodía

09:29

2.

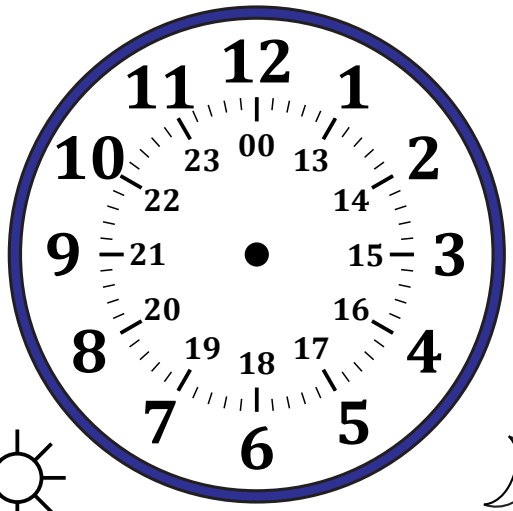

Mediodía Medianoche

17:56

3.

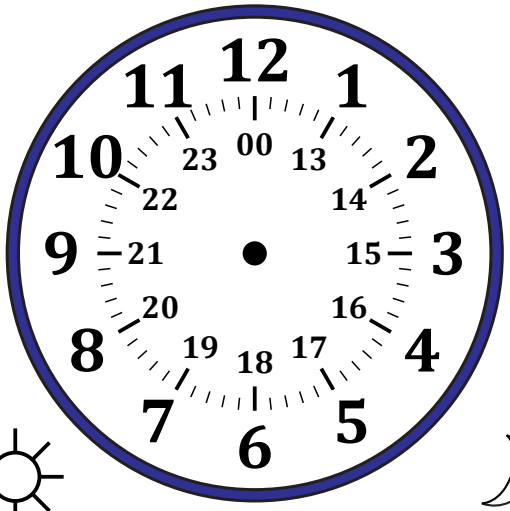

Mediodía Medianoche

20:39

4.

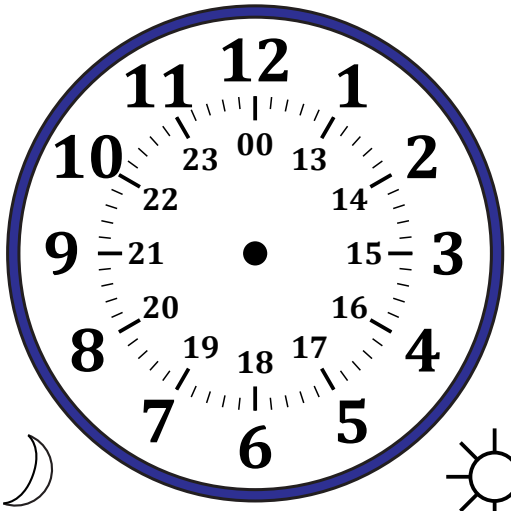

Medianoche Mediodía

02:02

Dibujar la Hora en Relojes Analógicos (F) Respuestas

Nombre: _____ Fecha: _____

Dibuje cada hora en el reloj que tiene encima.

1.

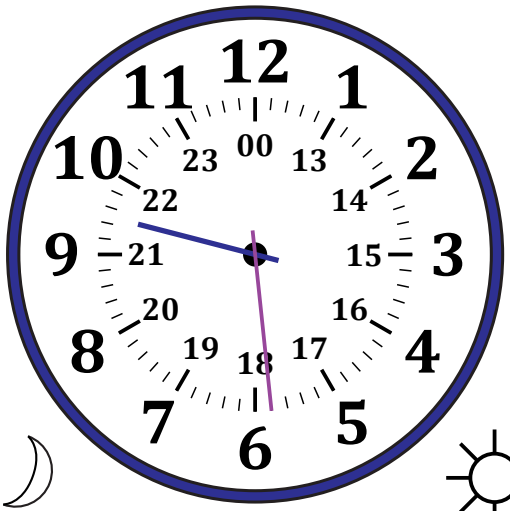

Medianoche Mediodía

09:29

2.

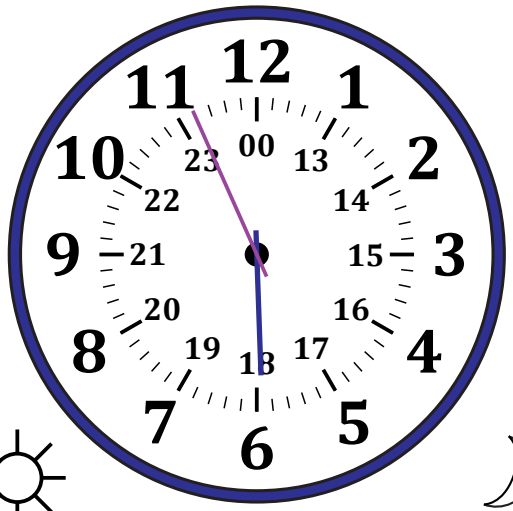

Mediodía Medianoche

17:56

3.

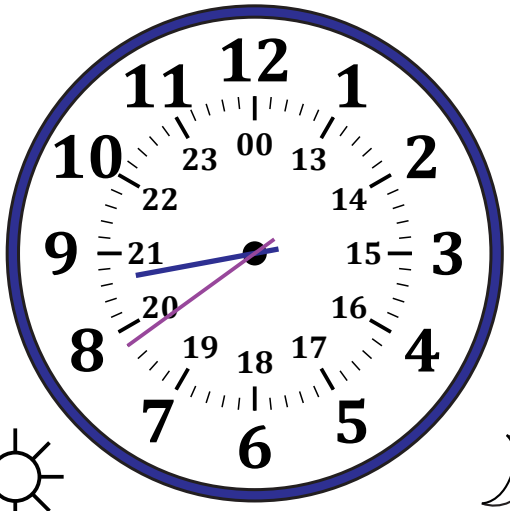

Mediodía Medianoche

20:39

4.

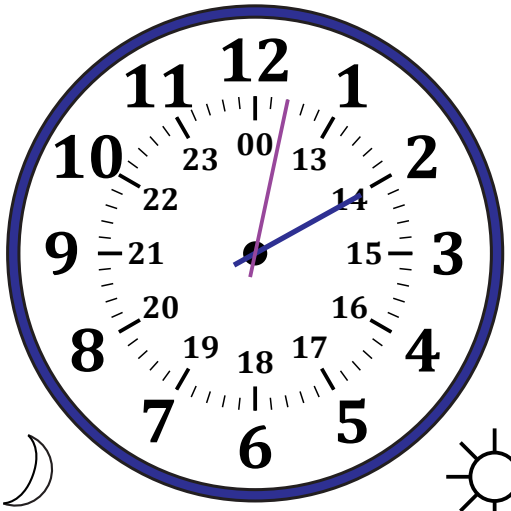

Medianoche Mediodía

02:02