Dibujar la Hora en Relojes Analógicos (G)

Nombre: _____ Fecha: _____

Dibuje cada hora en el reloj que tiene encima.

1.

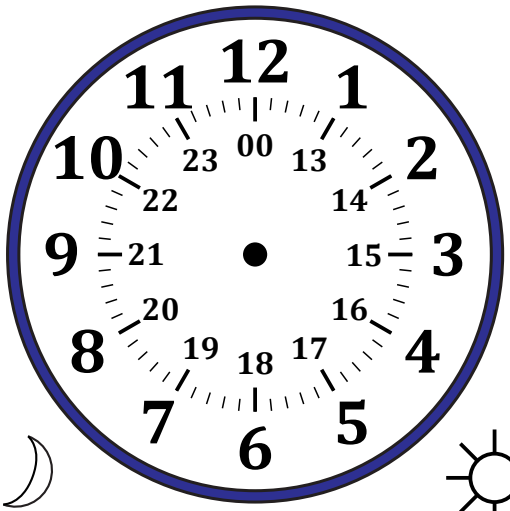

Medianoche Mediodía

00:57

2.

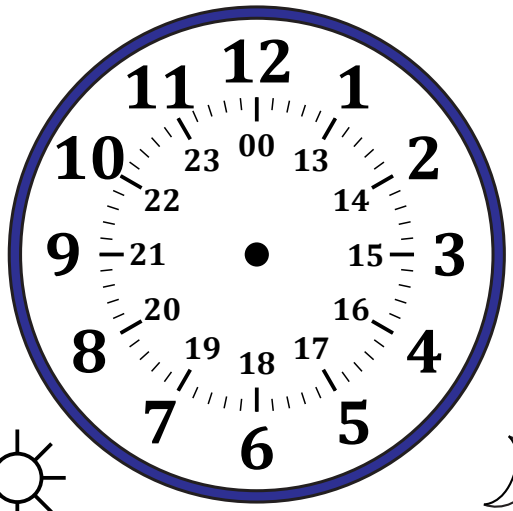

Mediodía Medianoche

13:57

3.

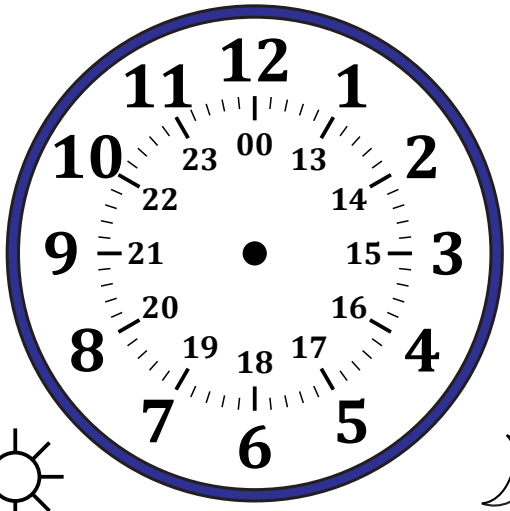

Mediodía Medianoche

18:12

4.

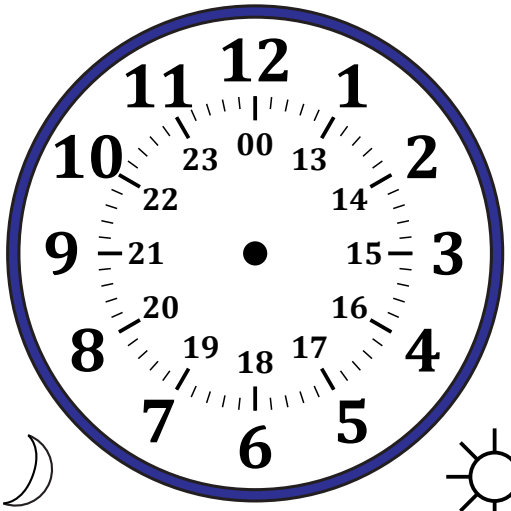

Medianoche Mediodía

07:35

Dibujar la Hora en Relojes Analógicos (G) Respuestas

Nombre: _____ Fecha: _____

Dibuje cada hora en el reloj que tiene encima.

1.

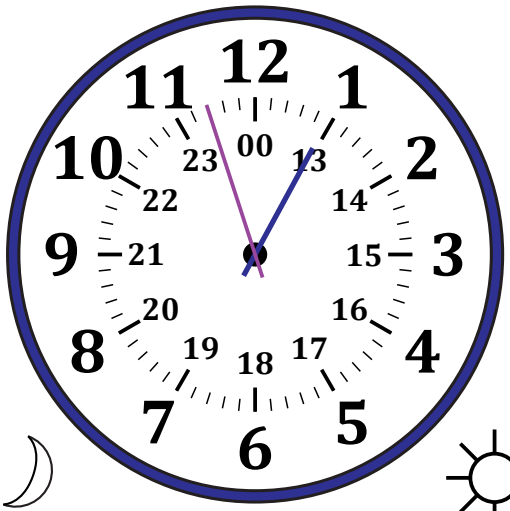

Medianoche Mediodía

00:57

2.

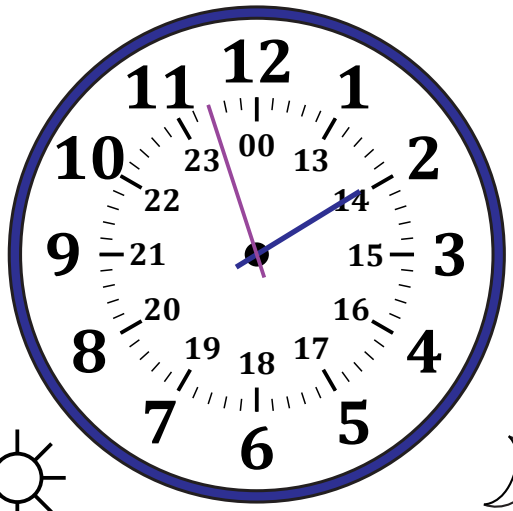

Mediodía Medianoche

13:57

3.

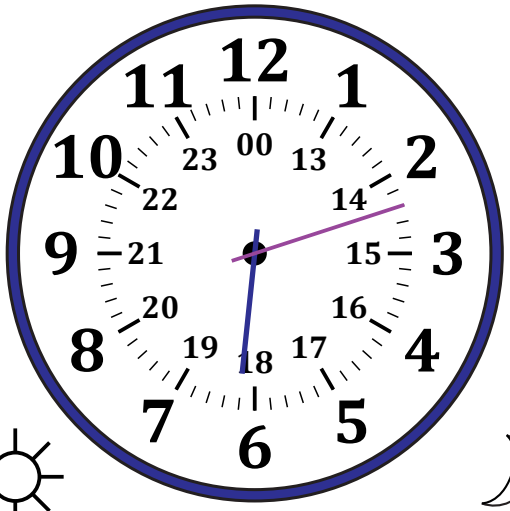

Mediodía Medianoche

18:12

4.

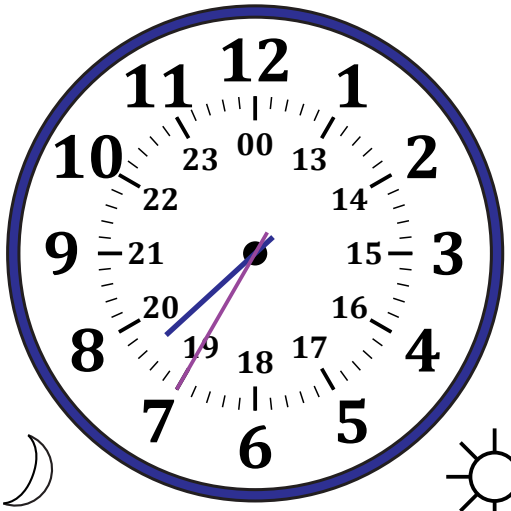

Medianoche Mediodía

07:35