Dibujar la Hora en Relojes Analógicos (I)

Nombre: _____ Fecha: _____

Dibuje cada hora en el reloj que tiene encima.

1.

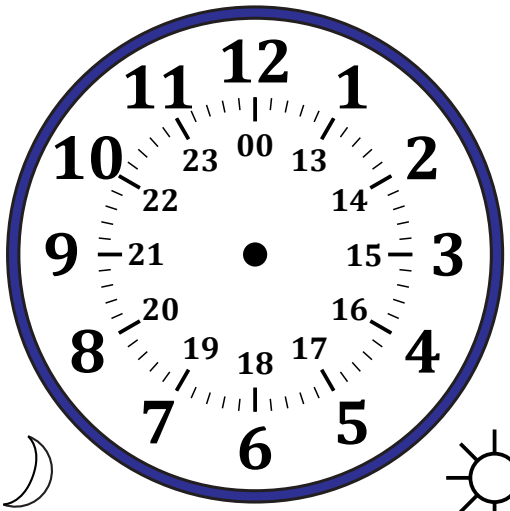

Medianoche Mediodía

01:41

2.

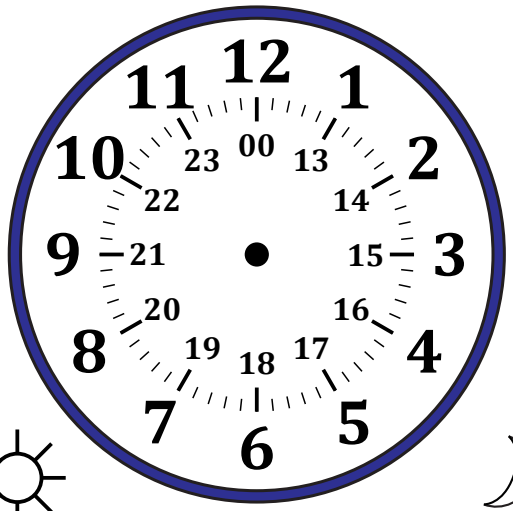

Mediodía Medianoche

16:37

3.

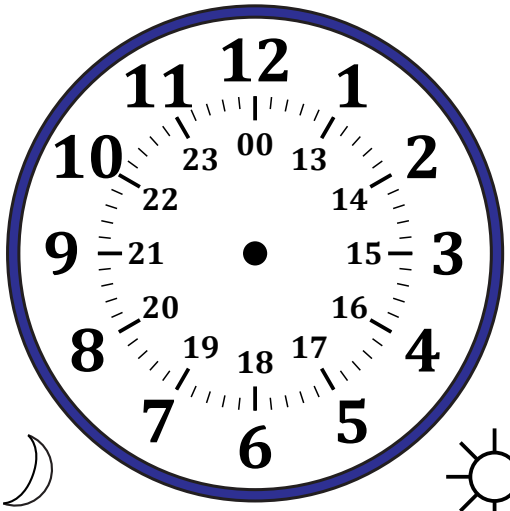

Medianoche Mediodía

11:48

4.

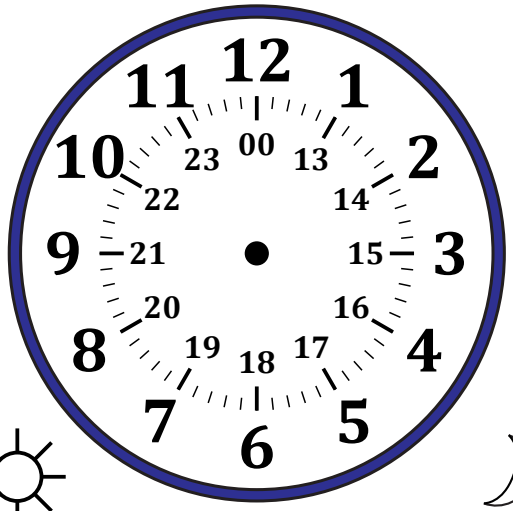

Mediodía Medianoche

23:13

Dibujar la Hora en Relojes Analógicos (I) Respuestas

Nombre: _____ Fecha: _____

Dibuje cada hora en el reloj que tiene encima.

1.

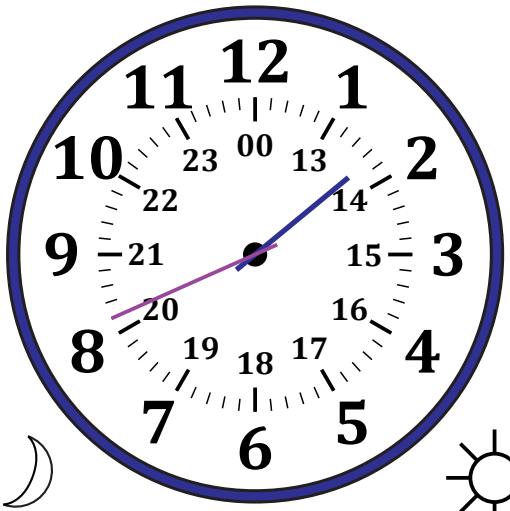

Medianoche Mediodía

01:41

2.

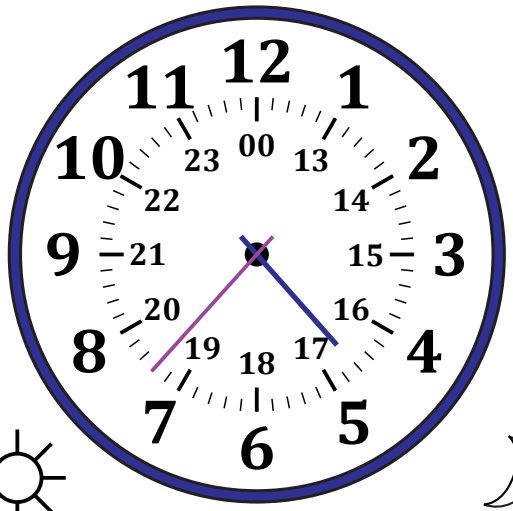

Mediodía Medianoche

16:37

3.

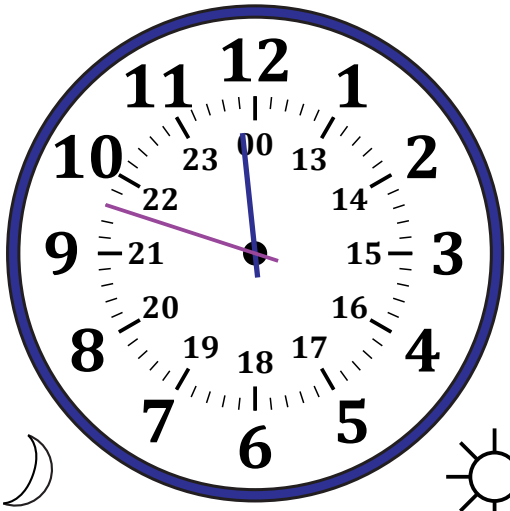

Medianoche Mediodía

11:48

4.

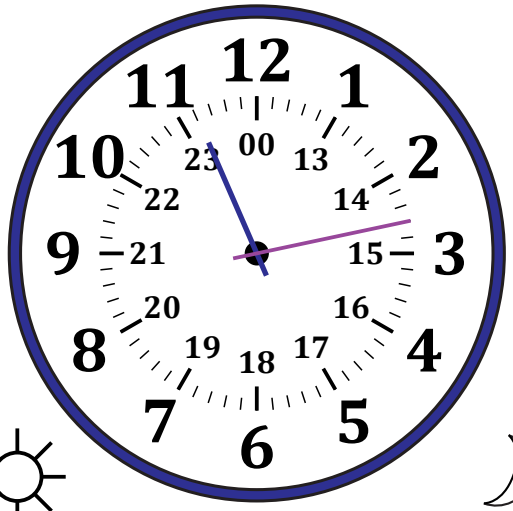

Mediodía Medianoche

23:13