Dibujar la Hora en Relojes Analógicos (A)

Nombre: _____ Fecha: _____

Dibuje cada hora en el reloj que tiene encima.

1.

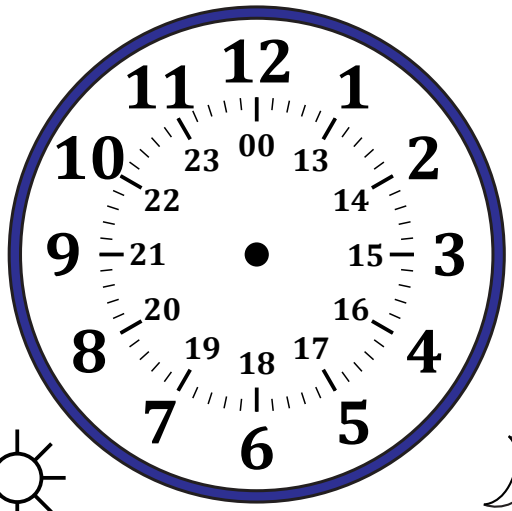

Mediodía Medianoche

14:24

2.

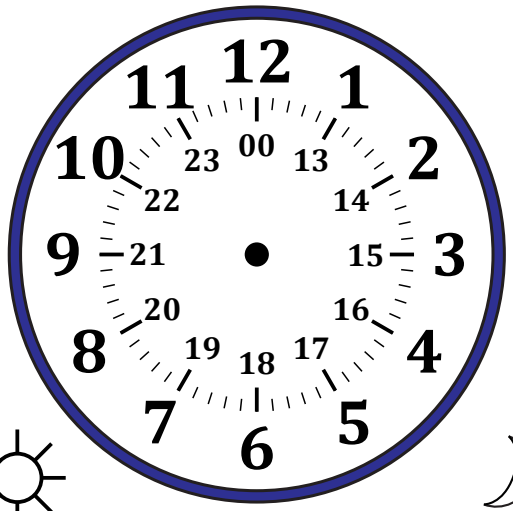

Mediodía Medianoche

21:10

3.

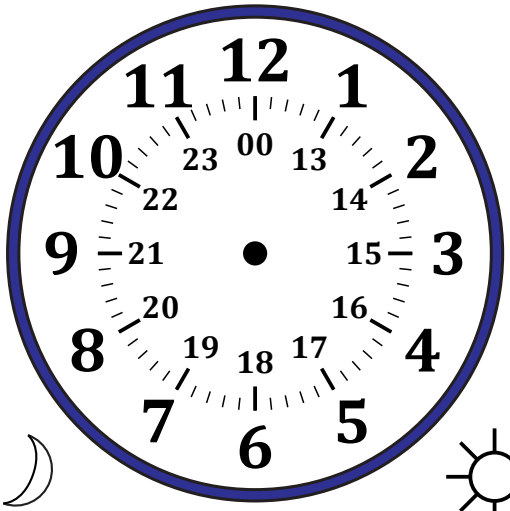

Medianoche Mediodía

04:23

4.

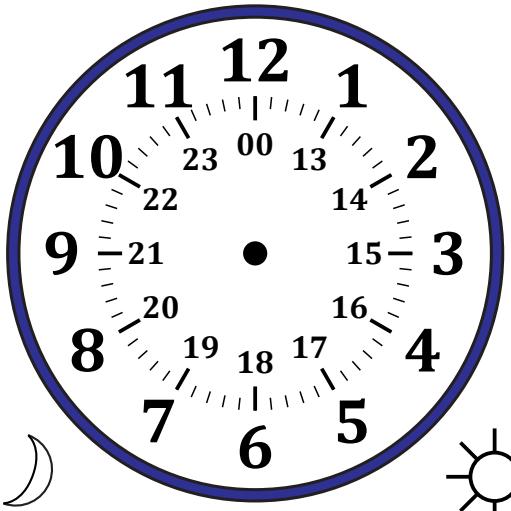

Medianoche Mediodía

06:53

Dibujar la Hora en Relojes Analógicos (A) Respuestas

Nombre: _____ Fecha: _____

Dibuje cada hora en el reloj que tiene encima.

1.

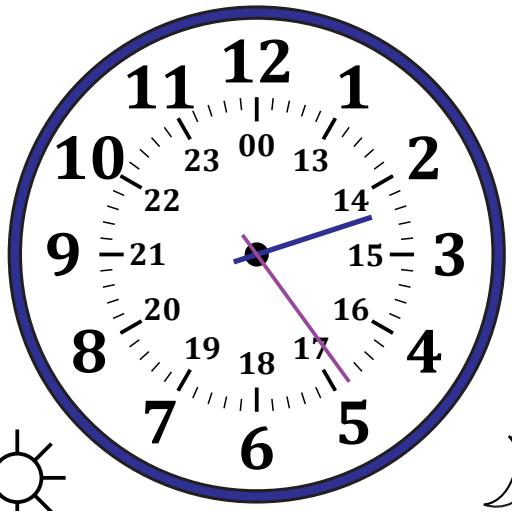

Mediodía Medianoche

14:24

2.

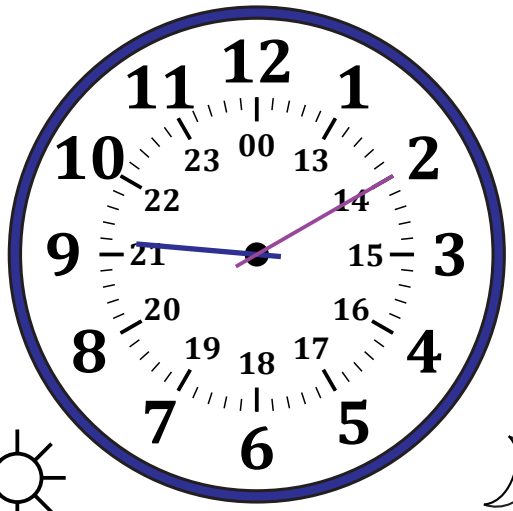

Mediodía Medianoche

21:10

3.

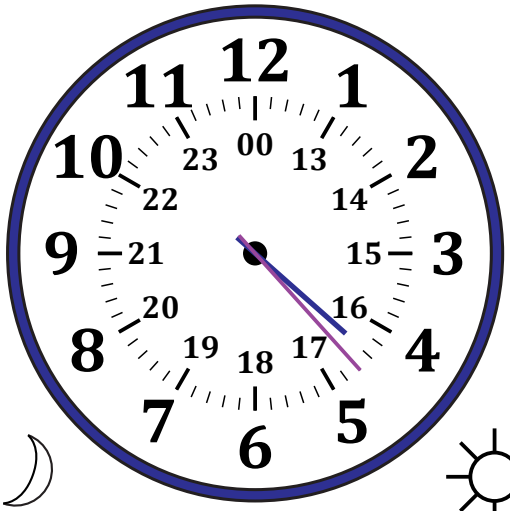

Medianoche Mediodía

04:23

4.

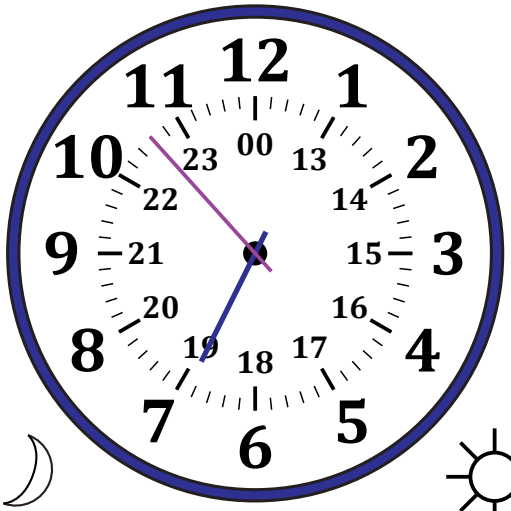

Medianoche Mediodía

06:53

Dibujar la Hora en Relojes Analógicos (B)

Nombre: _____ Fecha: _____

Dibuje cada hora en el reloj que tiene encima.

1.

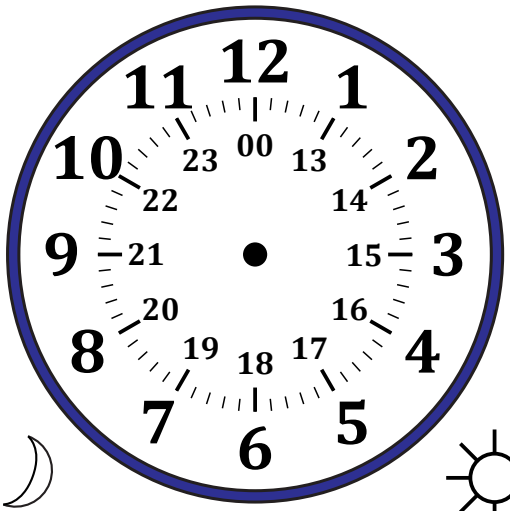

Medianoche Mediodía

08:13

2.

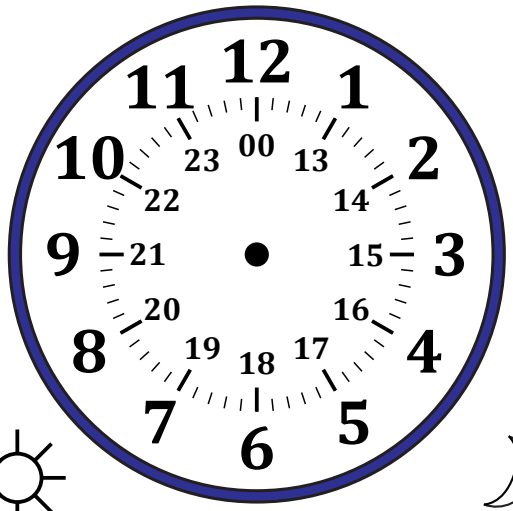

Mediodía Medianoche

12:04

3.

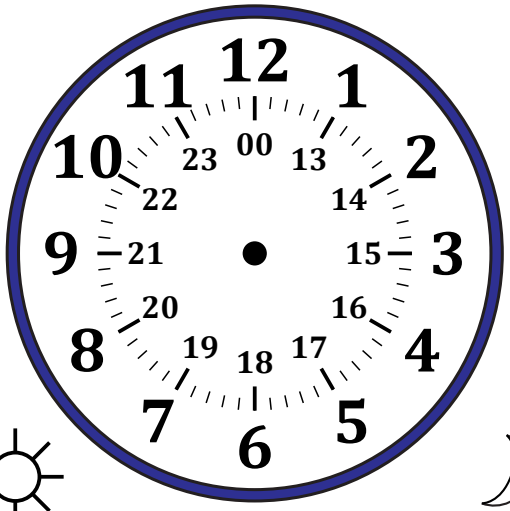

Mediodía Medianoche

19:07

4.

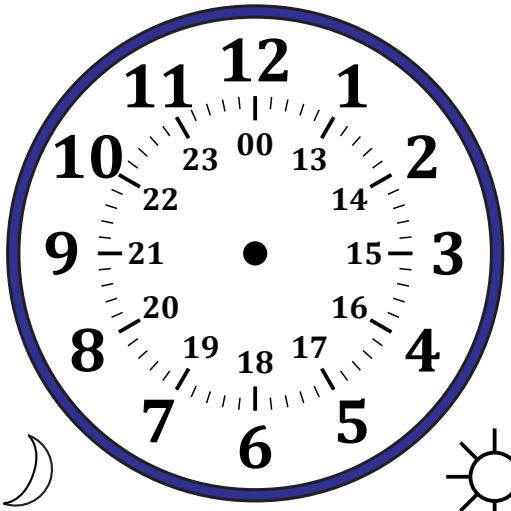

Medianoche Mediodía

00:19

Dibujar la Hora en Relojes Analógicos (B) Respuestas

Nombre: _____ Fecha: _____

Dibuje cada hora en el reloj que tiene encima.

1.

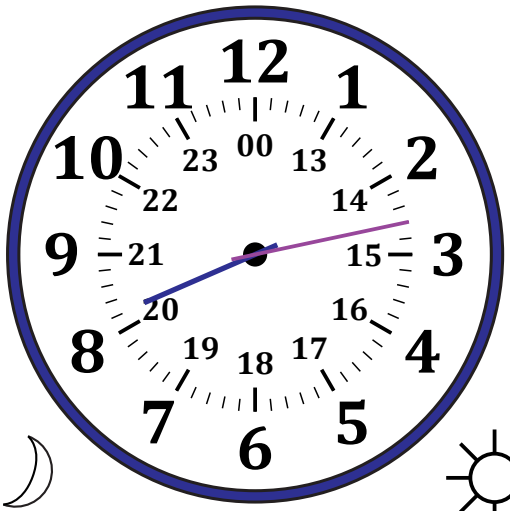

Medianoche Mediodía

08:13

2.

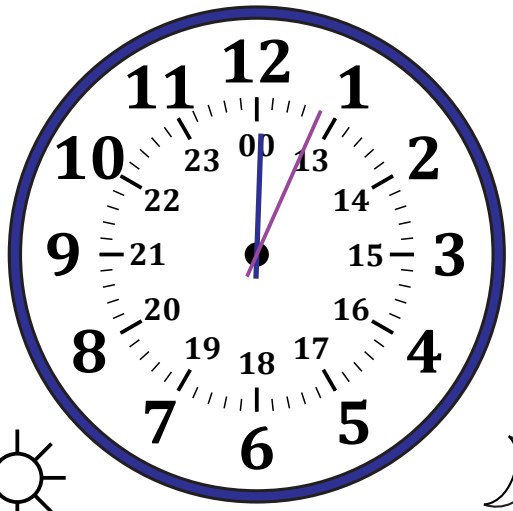

Mediodía Medianoche

12:04

3.

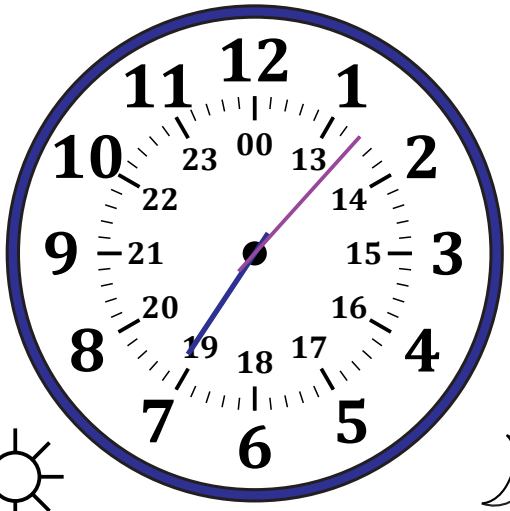

Mediodía Medianoche

19:07

4.

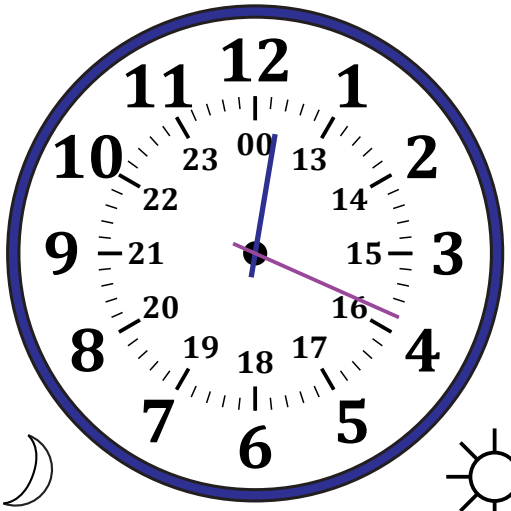

Medianoche Mediodía

00:19

Dibujar la Hora en Relojes Analógicos (C)

Nombre: _____ Fecha: _____

Dibuje cada hora en el reloj que tiene encima.

1.

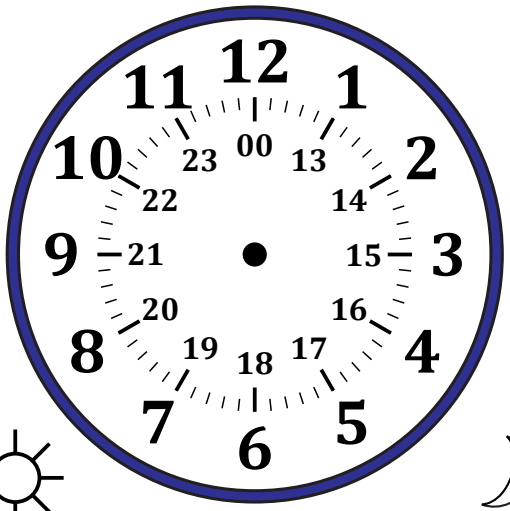

Mediodía Medianoche

23:01

2.

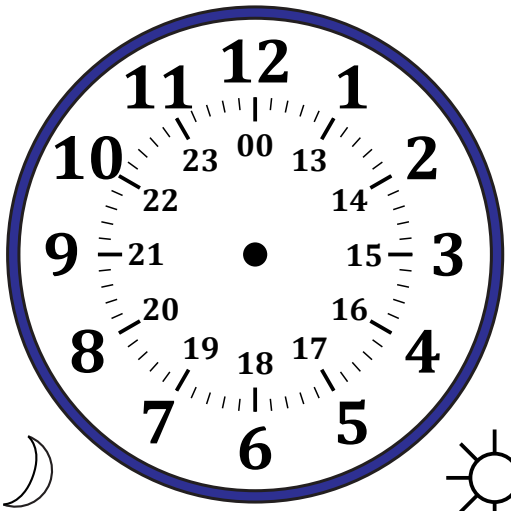

Medianoche Mediodía

00:52

3.

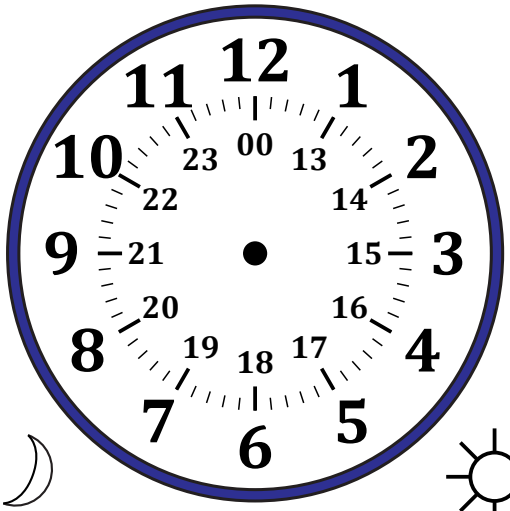

Medianoche Mediodía

11:36

4.

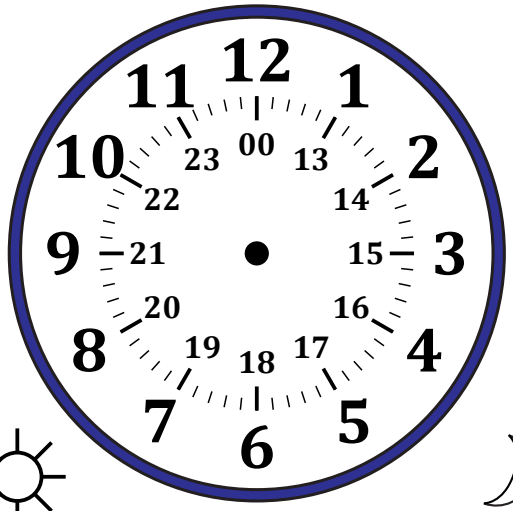

Mediodía Medianoche

14:30

Dibujar la Hora en Relojes Analógicos (C) Respuestas

Nombre: _____ Fecha: _____

Dibuje cada hora en el reloj que tiene encima.

1.

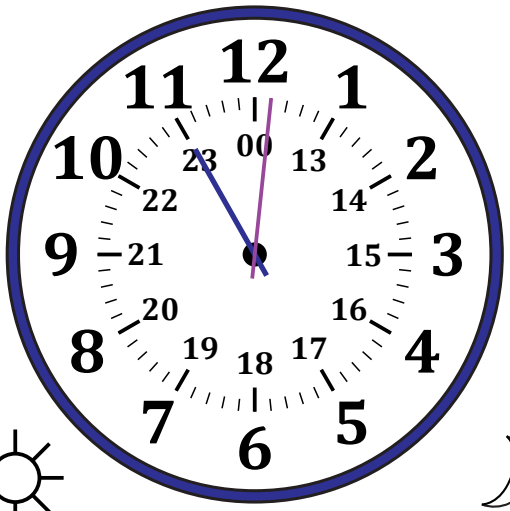

Mediodía Medianoche

23:01

2.

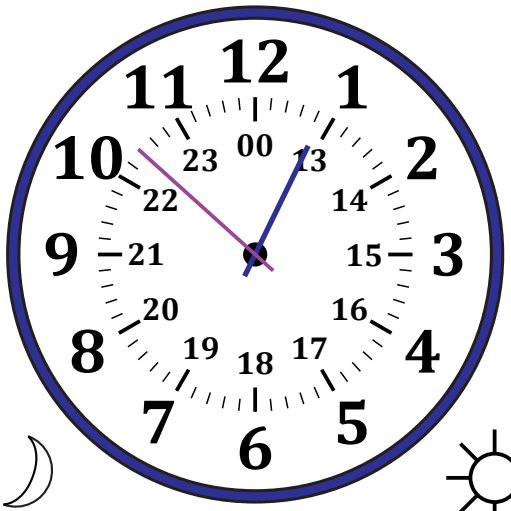

Medianoche Mediodía

00:52

3.

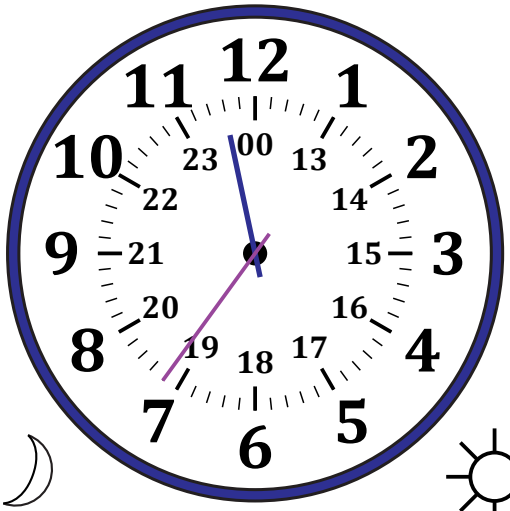

Medianoche Mediodía

11:36

4.

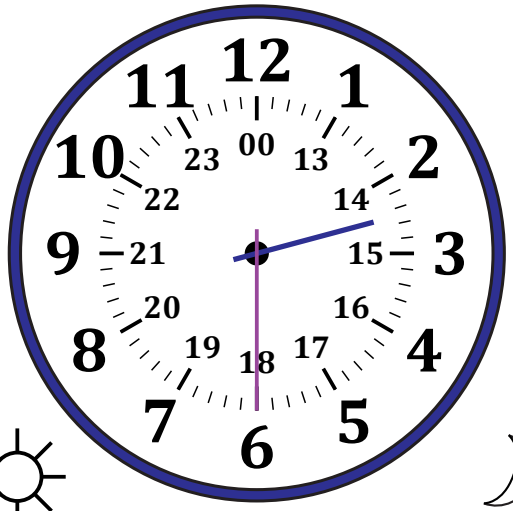

Mediodía Medianoche

14:30

Dibujar la Hora en Relojes Analógicos (D)

Nombre: _____ Fecha: _____

Dibuje cada hora en el reloj que tiene encima.

1.

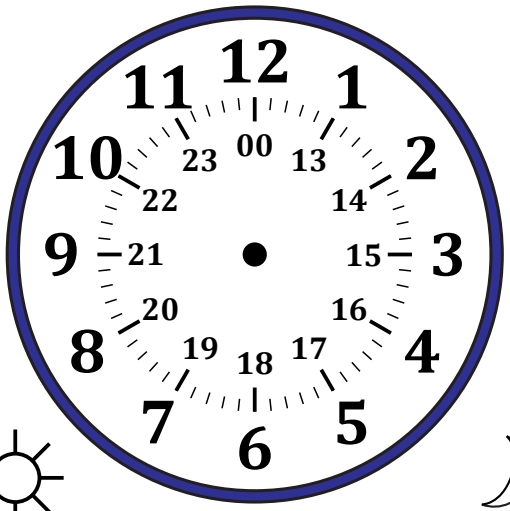

Mediodía Medianoche

16:09

2.

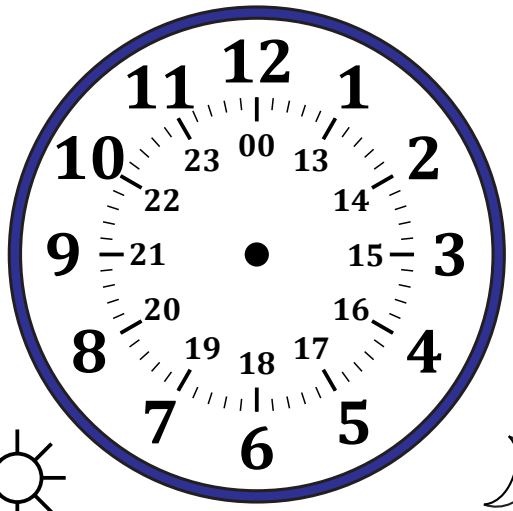

Mediodía Medianoche

18:02

3.

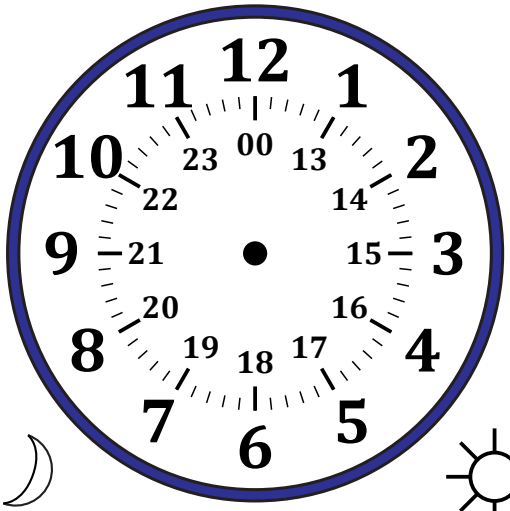

Medianoche Mediodía

05:21

4.

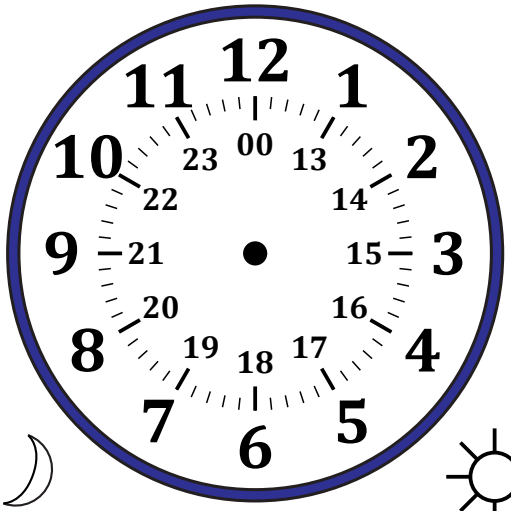

Medianoche Mediodía

11:35

Dibujar la Hora en Relojes Analógicos (D) Respuestas

Nombre: _____ Fecha: _____

Dibuje cada hora en el reloj que tiene encima.

1.

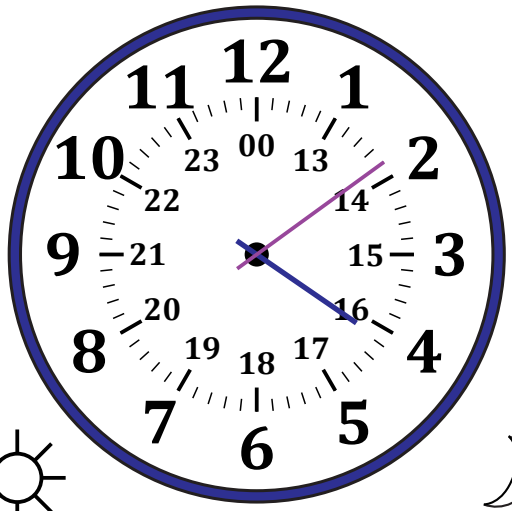

Mediodía Medianoche

16:09

2.

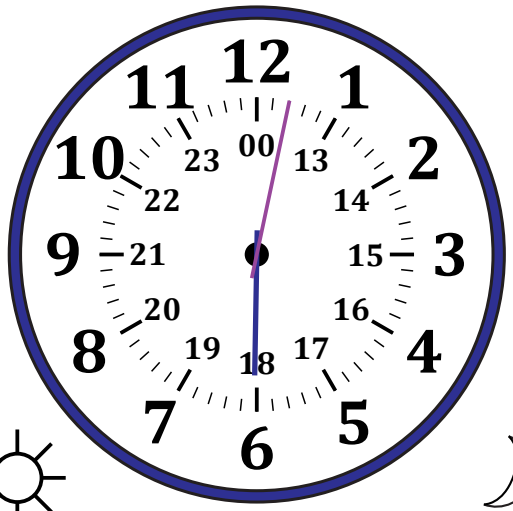

Mediodía Medianoche

18:02

3.

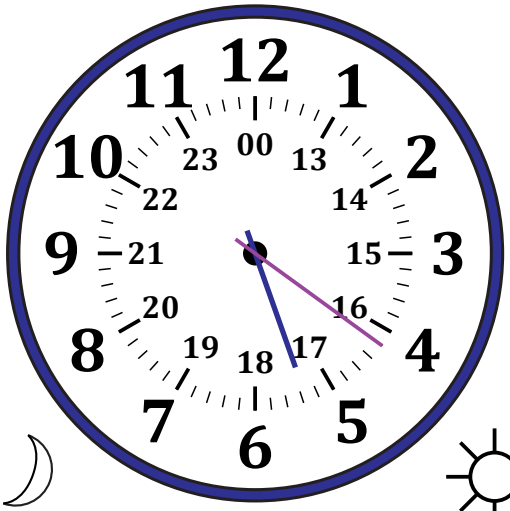

Medianoche Mediodía

05:21

4.

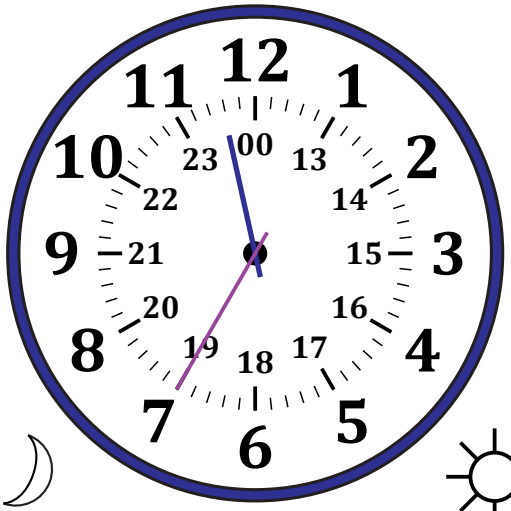

Medianoche Mediodía

11:35

Dibujar la Hora en Relojes Analógicos (E)

Nombre: _____ Fecha: _____

Dibuje cada hora en el reloj que tiene encima.

1.

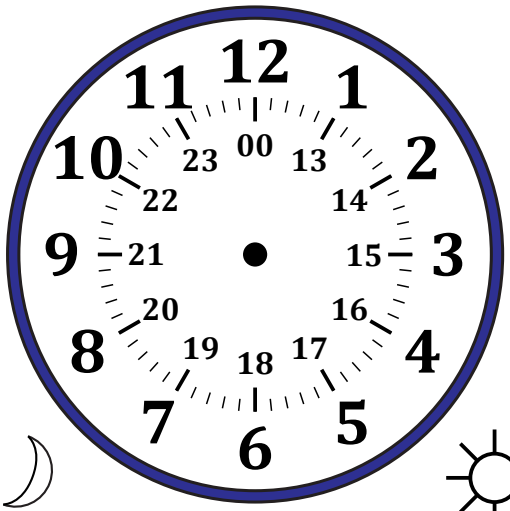

Medianoche Mediodía

11:25

2.

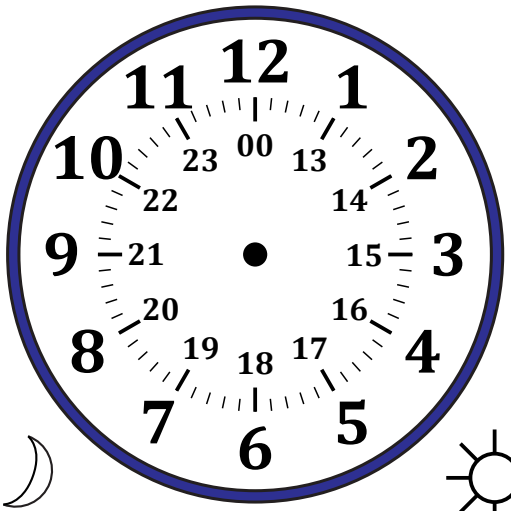

Medianoche Mediodía

04:05

3.

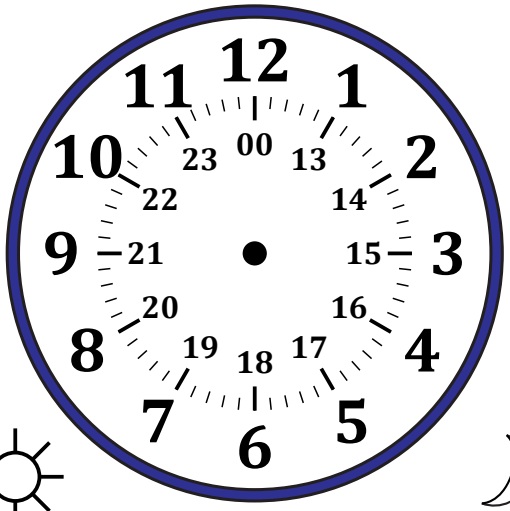

Mediodía Medianoche

15:13

4.

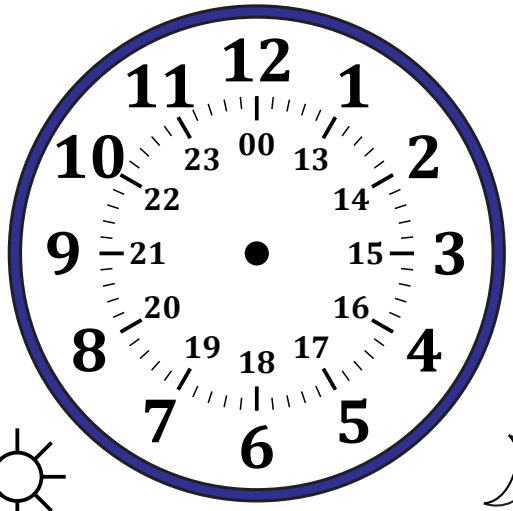

Mediodía Medianoche

23:32

Dibujar la Hora en Relojes Analógicos (E) Respuestas

Nombre: _____ Fecha: _____

Dibuje cada hora en el reloj que tiene encima.

1.

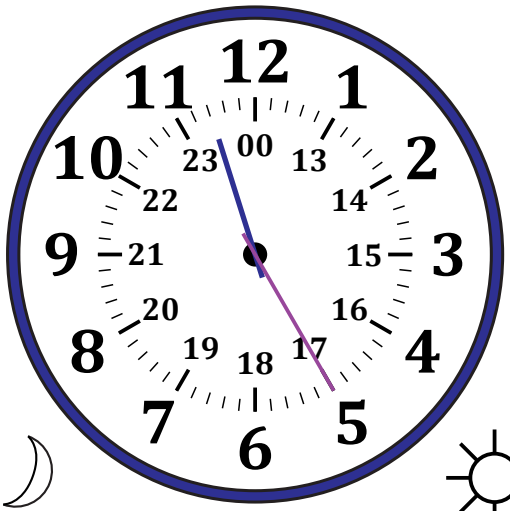

Medianoche Mediodía

11:25

2.

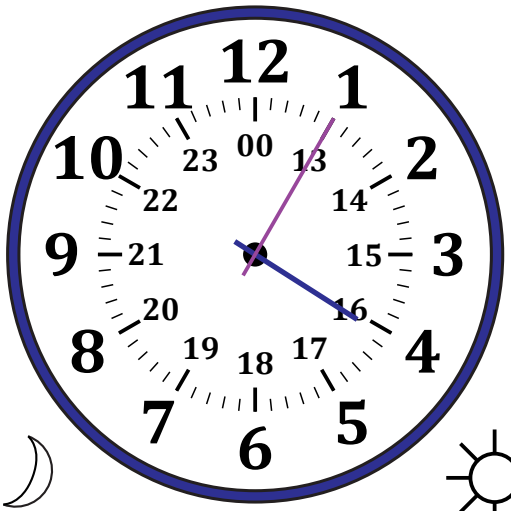

Medianoche Mediodía

04:05

3.

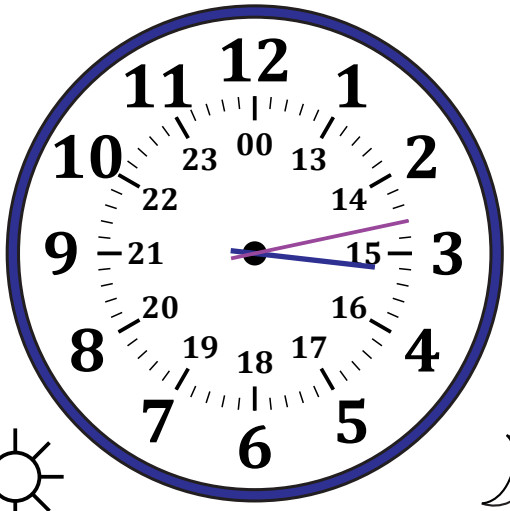

Mediodía Medianoche

15:13

4.

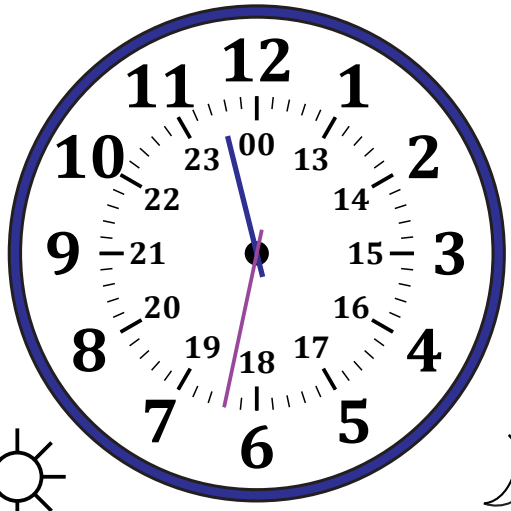

Mediodía Medianoche

23:32

Dibujar la Hora en Relojes Analógicos (F)

Nombre: _____ Fecha: _____

Dibuje cada hora en el reloj que tiene encima.

1.

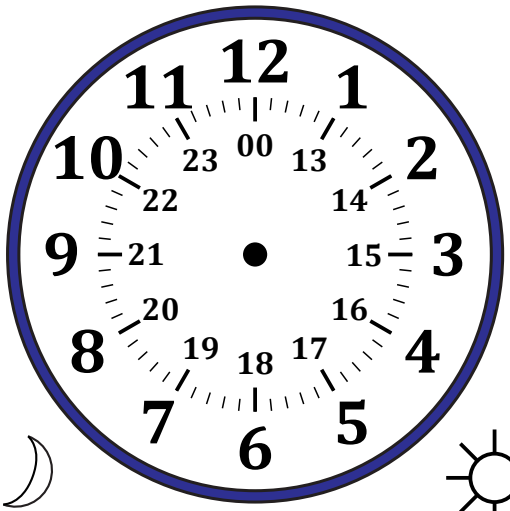

Medianoche Mediodía

09:29

2.

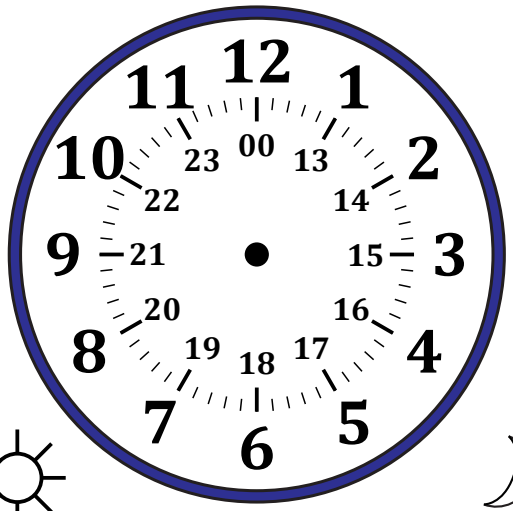

Mediodía Medianoche

17:56

3.

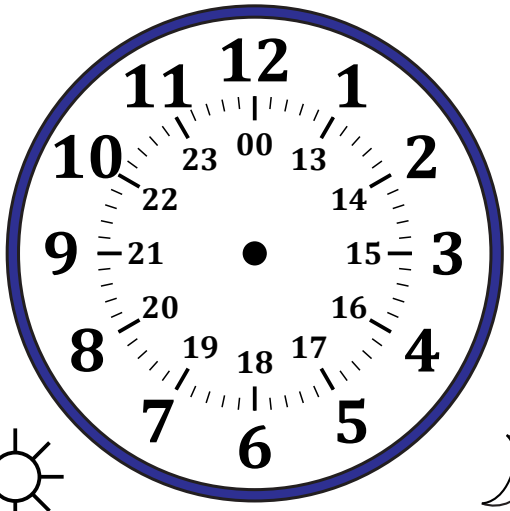

Mediodía Medianoche

20:39

4.

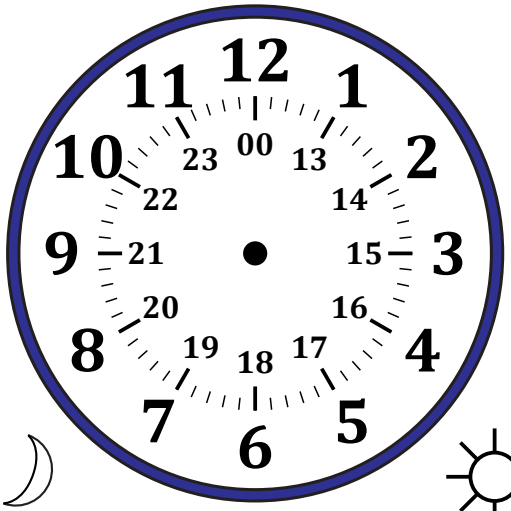

Medianoche Mediodía

02:02

Dibujar la Hora en Relojes Analógicos (F) Respuestas

Nombre: _____ Fecha: _____

Dibuje cada hora en el reloj que tiene encima.

1.

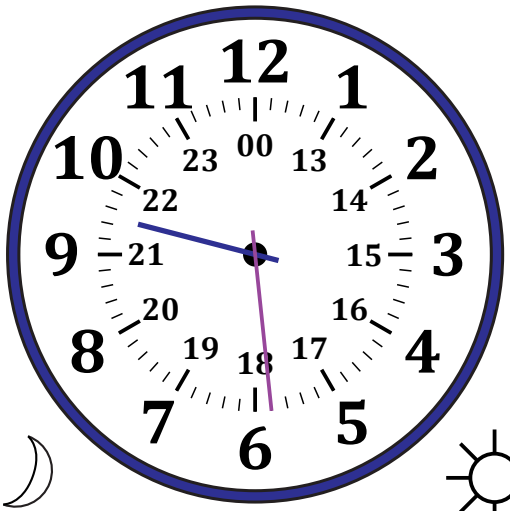

Medianoche Mediodía

09:29

2.

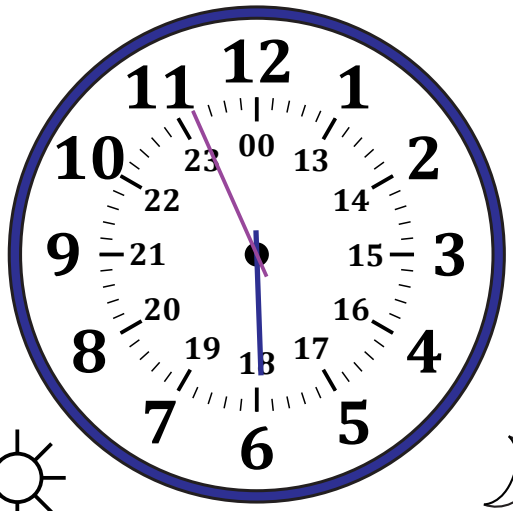

Mediodía Medianoche

17:56

3.

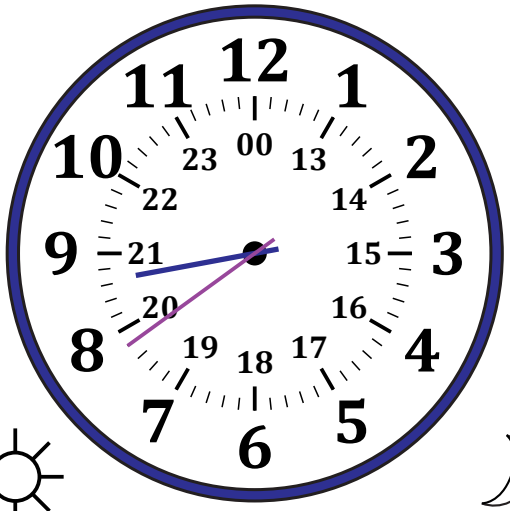

Mediodía Medianoche

20:39

4.

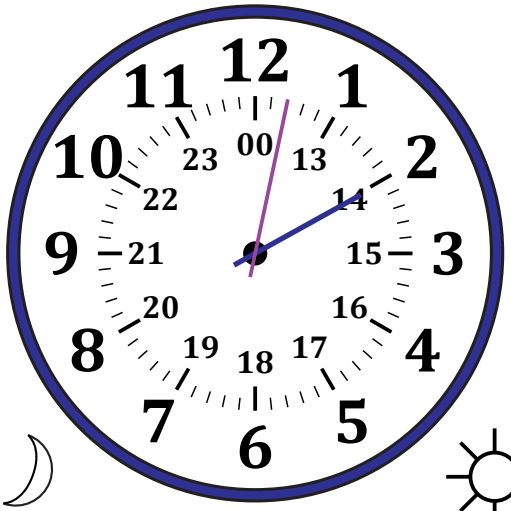

Medianoche Mediodía

02:02

Dibujar la Hora en Relojes Analógicos (G)

Nombre: _____ Fecha: _____

Dibuje cada hora en el reloj que tiene encima.

1.

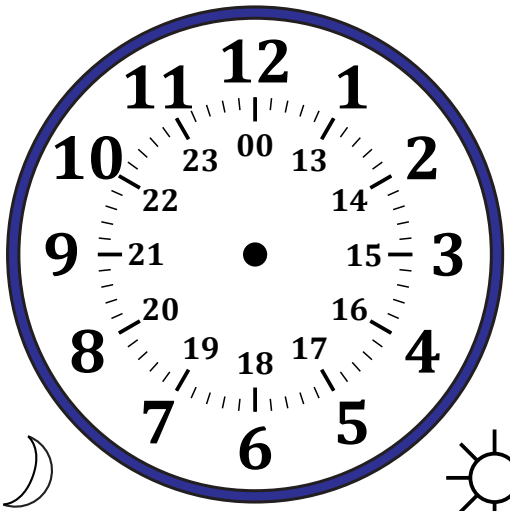

Medianoche Mediodía

00:57

2.

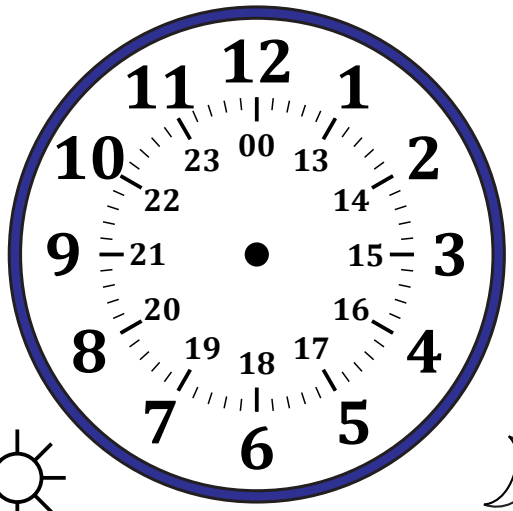

Mediodía Medianoche

13:57

3.

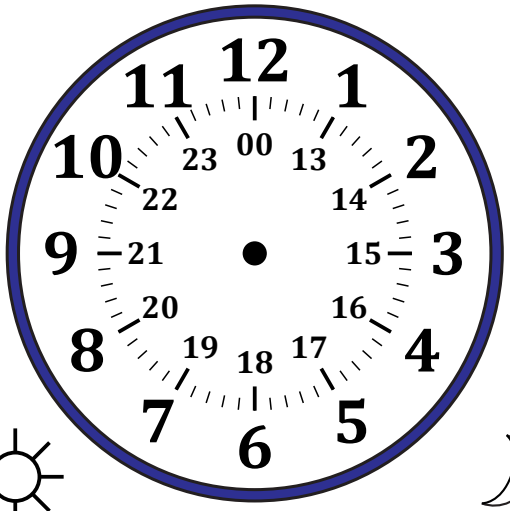

Mediodía Medianoche

18:12

4.

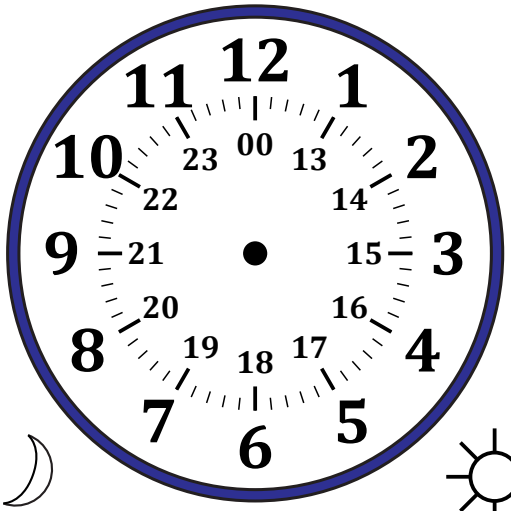

Medianoche Mediodía

07:35

Dibujar la Hora en Relojes Analógicos (G) Respuestas

Nombre: _____ Fecha: _____

Dibuje cada hora en el reloj que tiene encima.

1.

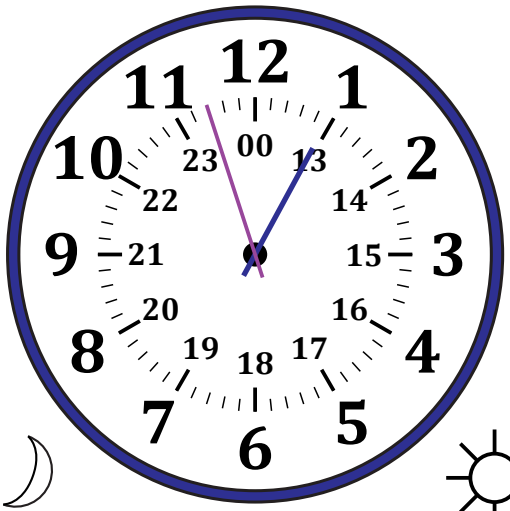

Medianoche Mediodía

00:57

2.

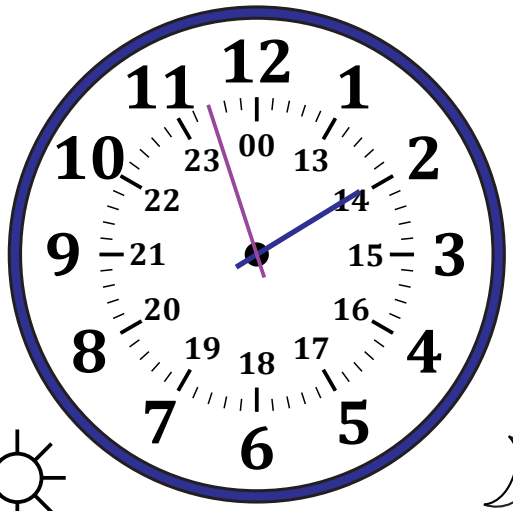

Mediodía Medianoche

13:57

3.

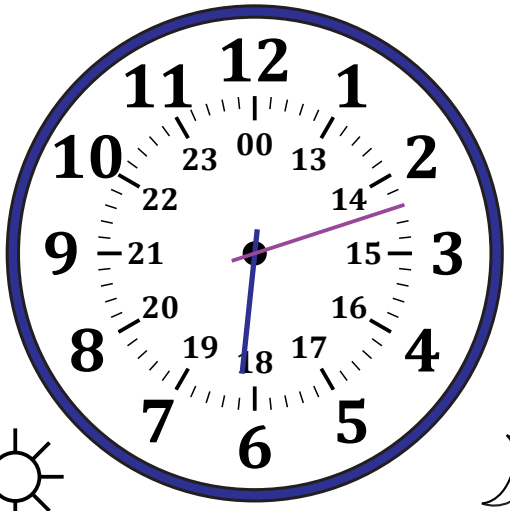

Mediodía Medianoche

18:12

4.

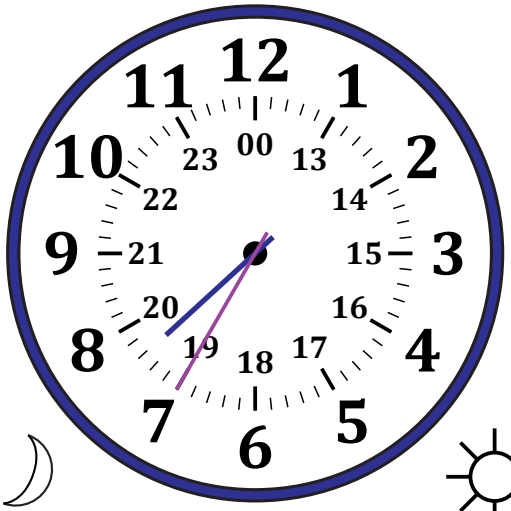

Medianoche Mediodía

07:35

Dibujar la Hora en Relojes Analógicos (H)

Nombre: _____ Fecha: _____

Dibuje cada hora en el reloj que tiene encima.

1.

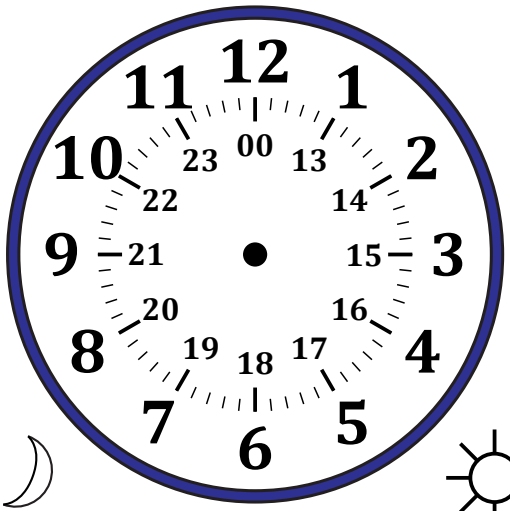

Medianoche Mediodía

03:44

2.

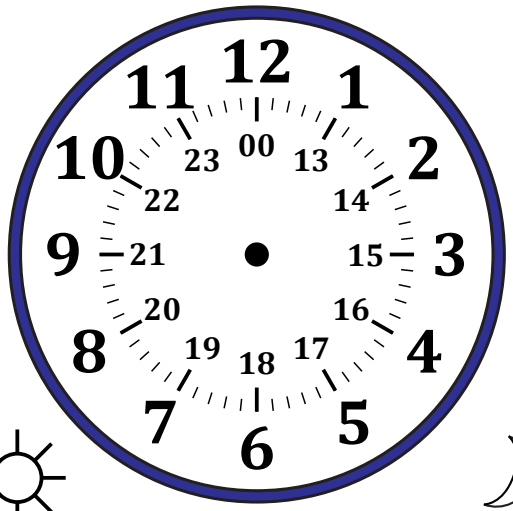

Mediodía Medianoche

14:36

3.

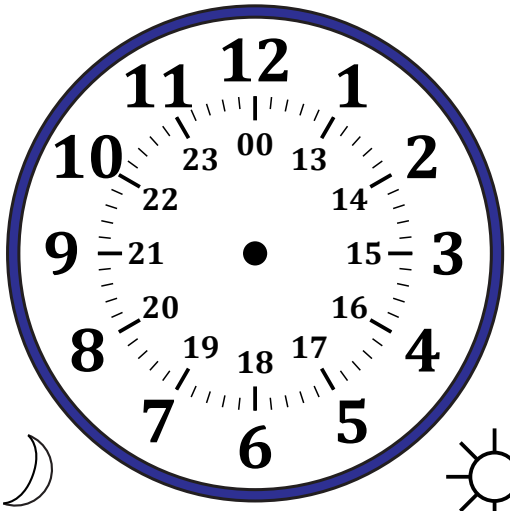

Medianoche Mediodía

08:27

4.

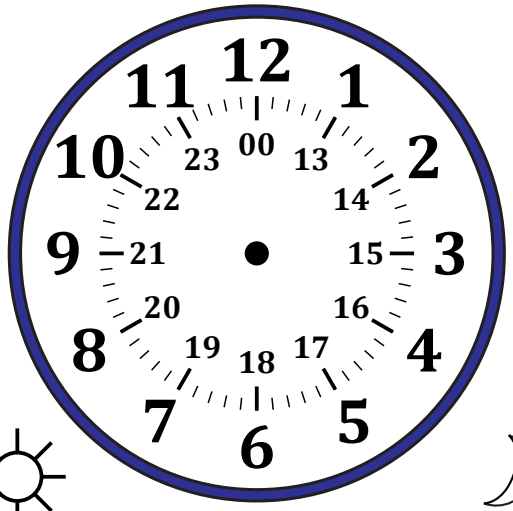

Mediodía Medianoche

19:00

Dibujar la Hora en Relojes Analógicos (H) Respuestas

Nombre: _____ Fecha: _____

Dibuje cada hora en el reloj que tiene encima.

1.

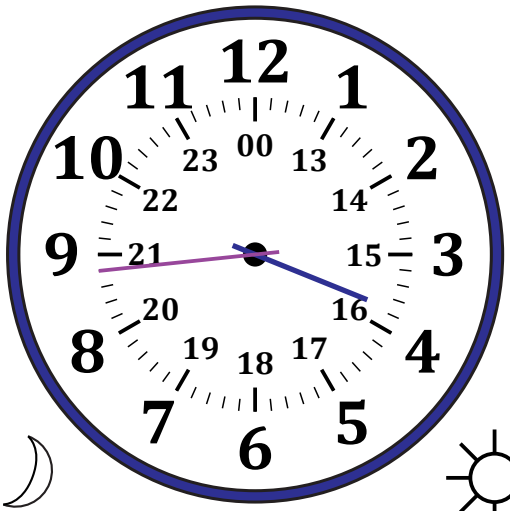

Medianoche Mediodía

03:44

2.

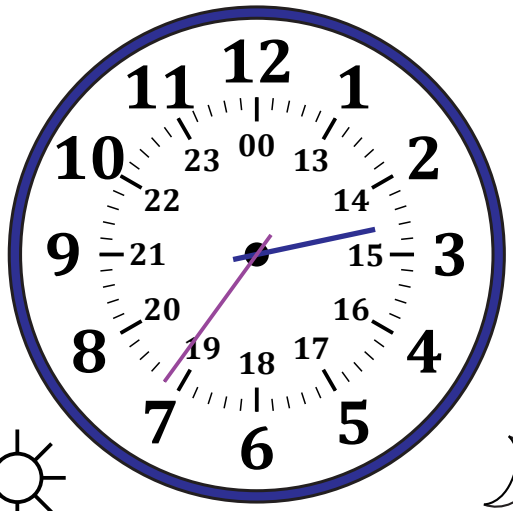

Mediodía Medianoche

14:36

3.

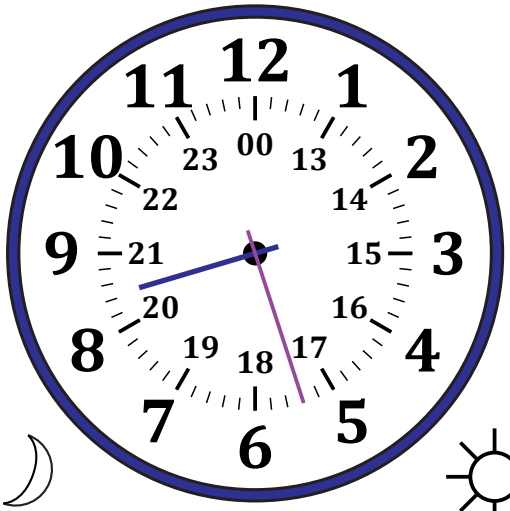

Medianoche Mediodía

08:27

4.

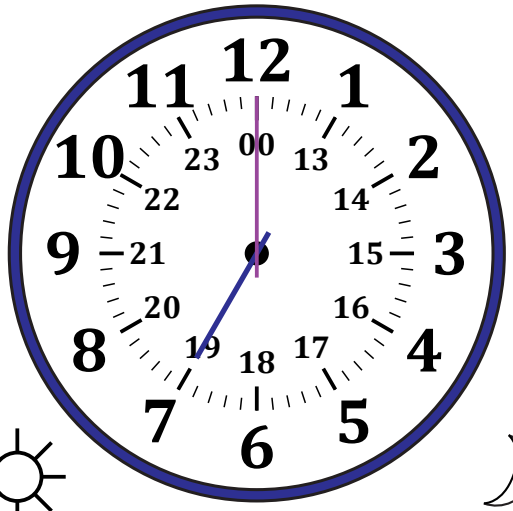

Mediodía Medianoche

19:00

Dibujar la Hora en Relojes Analógicos (I)

Nombre: _____ Fecha: _____

Dibuje cada hora en el reloj que tiene encima.

1.

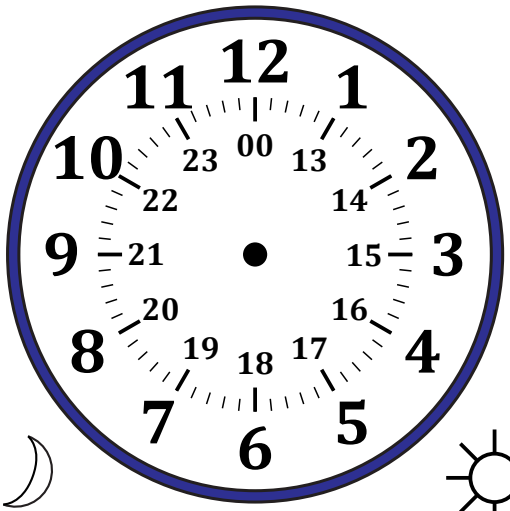

Medianoche Mediodía

01:41

2.

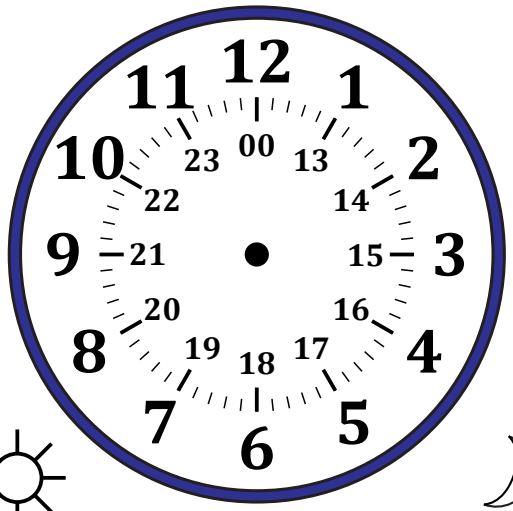

Mediodía Medianoche

16:37

3.

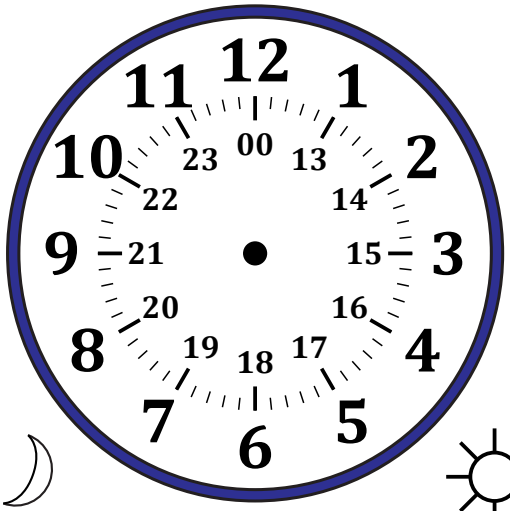

Medianoche Mediodía

11:48

4.

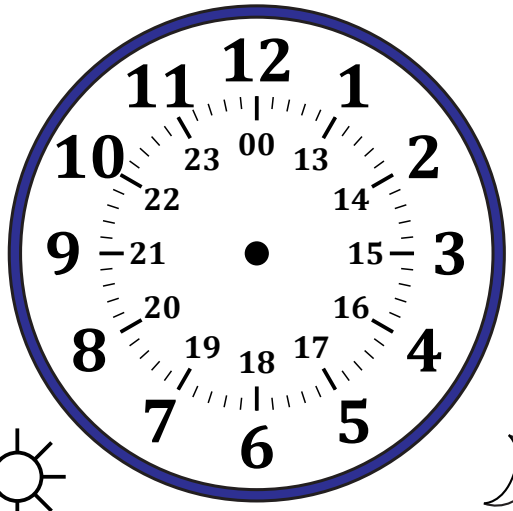

Mediodía Medianoche

23:13

Dibujar la Hora en Relojes Analógicos (I) Respuestas

Nombre: _____ Fecha: _____

Dibuje cada hora en el reloj que tiene encima.

1.

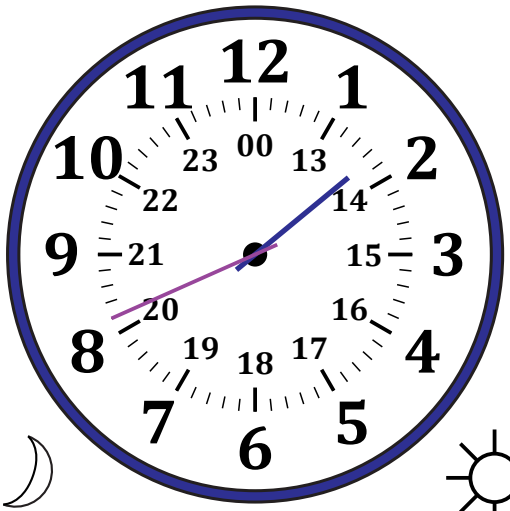

Medianoche Mediodía

01:41

2.

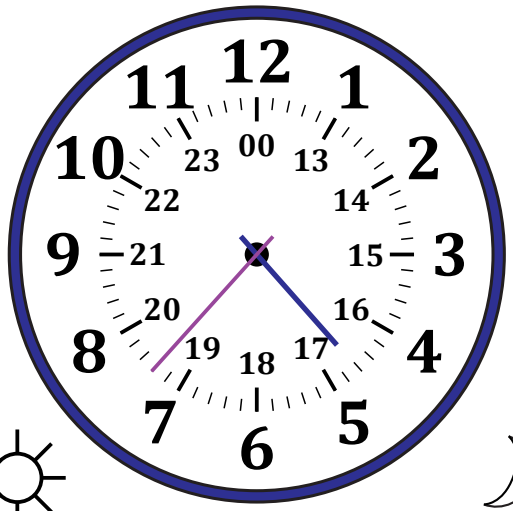

Mediodía Medianoche

16:37

3.

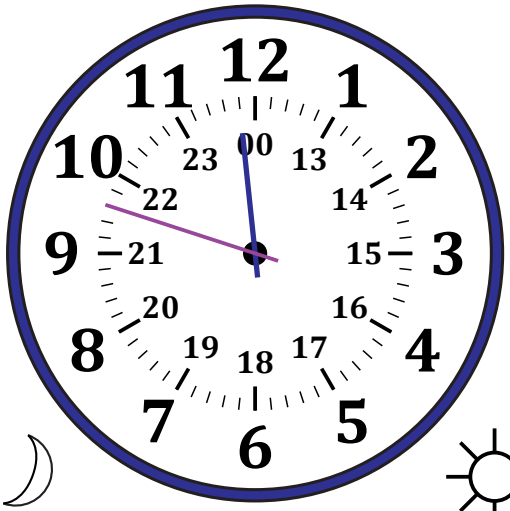

Medianoche Mediodía

11:48

4.

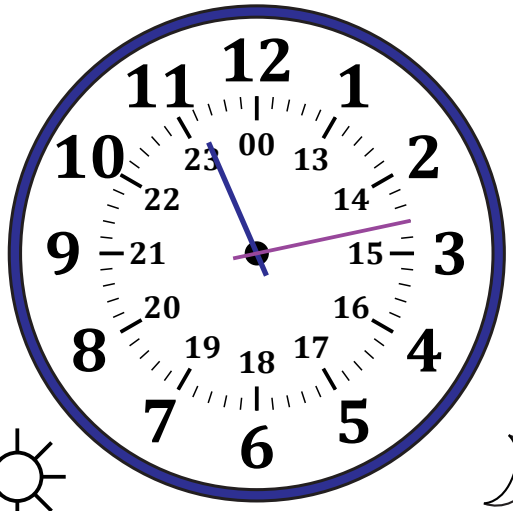

Mediodía Medianoche

23:13

Dibujar la Hora en Relojes Analógicos (J)

Nombre: _____ Fecha: _____

Dibuje cada hora en el reloj que tiene encima.

1.

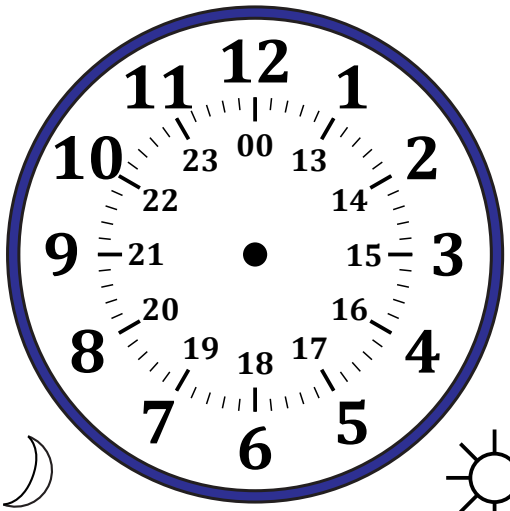

Medianoche Mediodía

11:29

2.

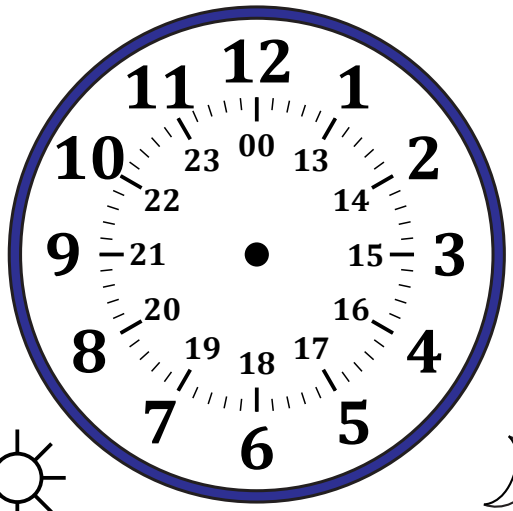

Mediodía Medianoche

22:06

3.

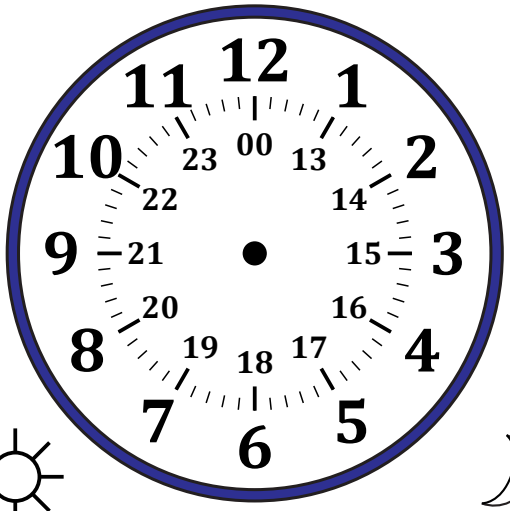

Mediodía Medianoche

15:24

4.

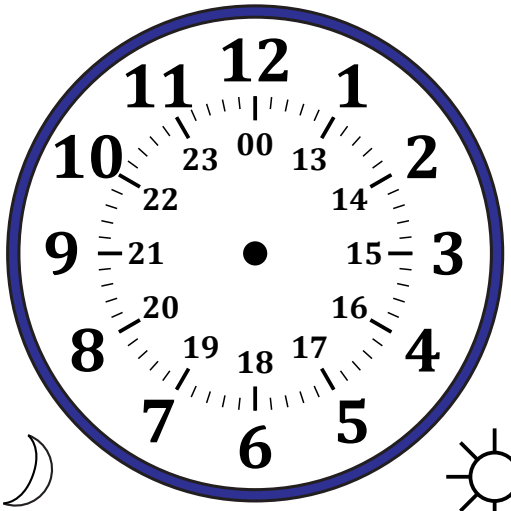

Medianoche Mediodía

03:47

Dibujar la Hora en Relojes Analógicos (J) Respuestas

Nombre: _____ Fecha: _____

Dibuje cada hora en el reloj que tiene encima.

1.

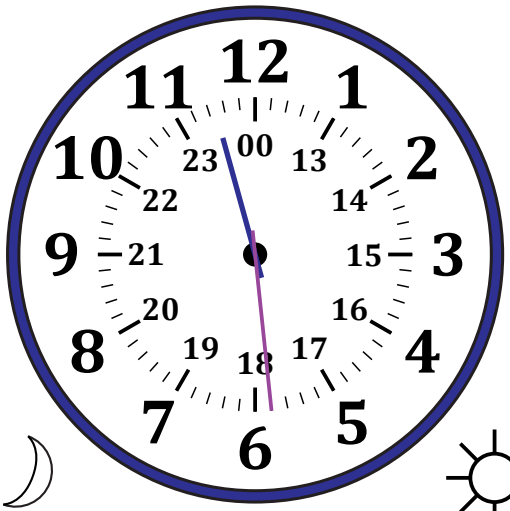

Medianoche Mediodía

11:29

2.

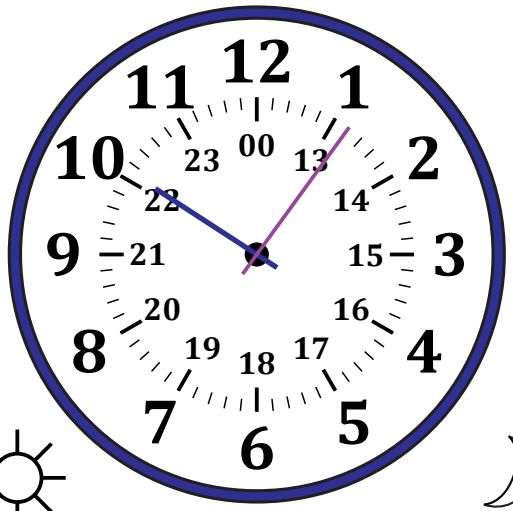

Mediodía Medianoche

22:06

3.

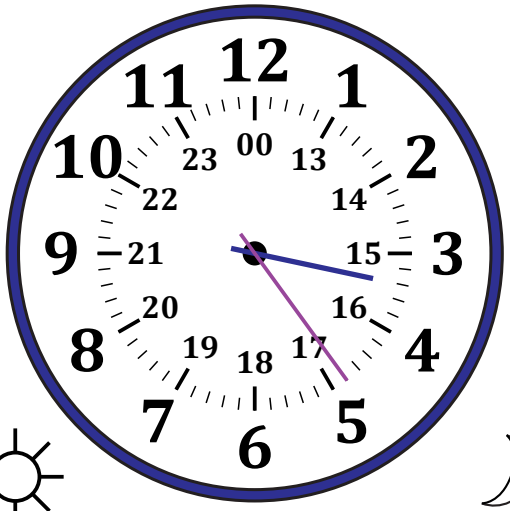

Mediodía Medianoche

15:24

4.

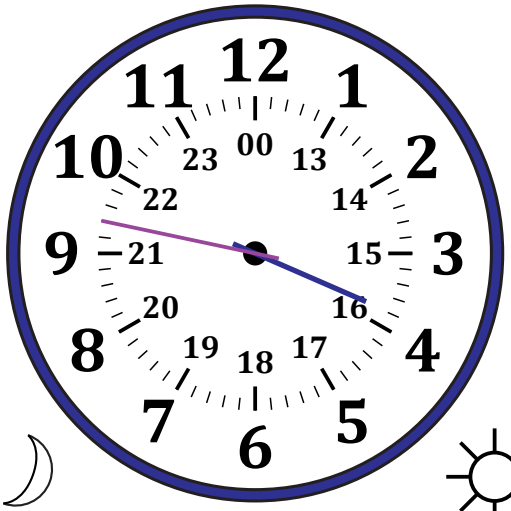

Medianoche Mediodía

03:47