Dibujar la Hora en Relojes Analógicos (C)

Nombre: _____ Fecha: _____

Dibuje cada hora en el reloj que tiene encima.

1.

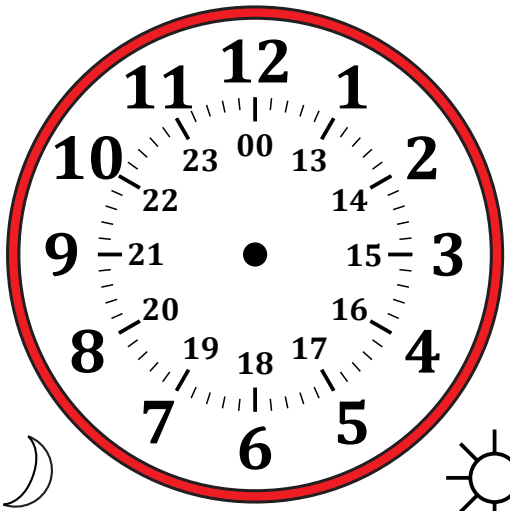

Medianoche Mediodía

04:22:16

2.

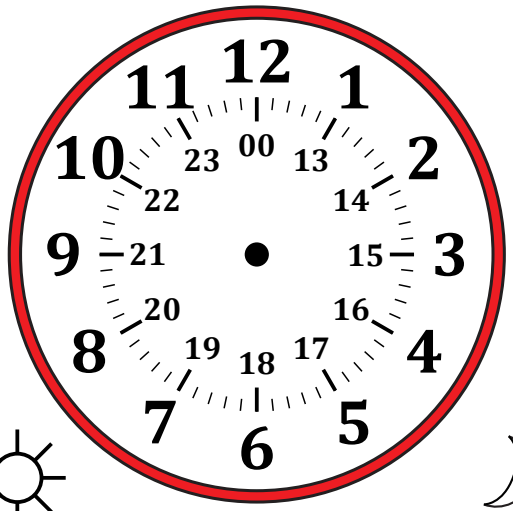

Mediodía Medianoche

18:34:19

3.

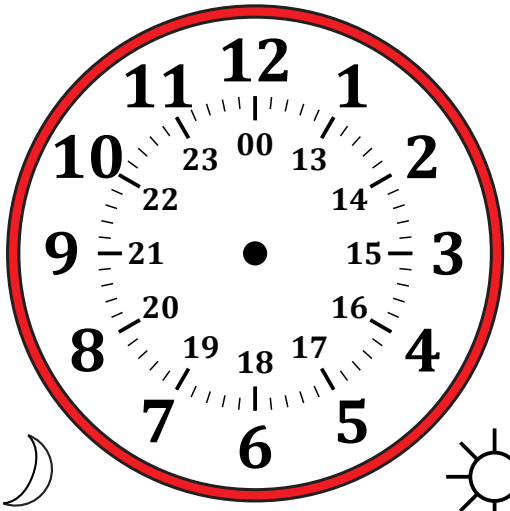

Medianoche Mediodía

06:55:14

4.

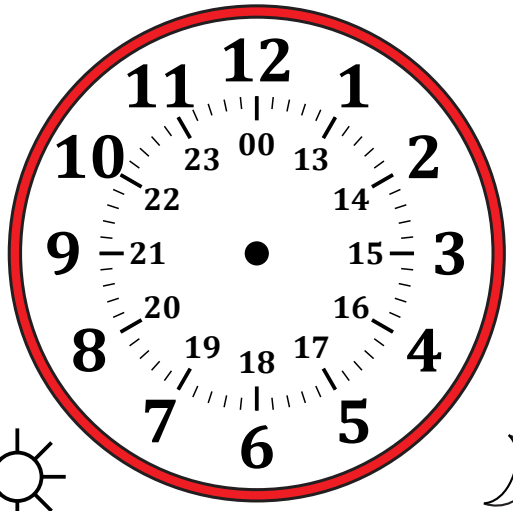

Mediodía Medianoche

12:31:21

Dibujar la Hora en Relojes Analógicos (C) Respuestas

Nombre: _____ Fecha: _____

Dibuje cada hora en el reloj que tiene encima.

1.

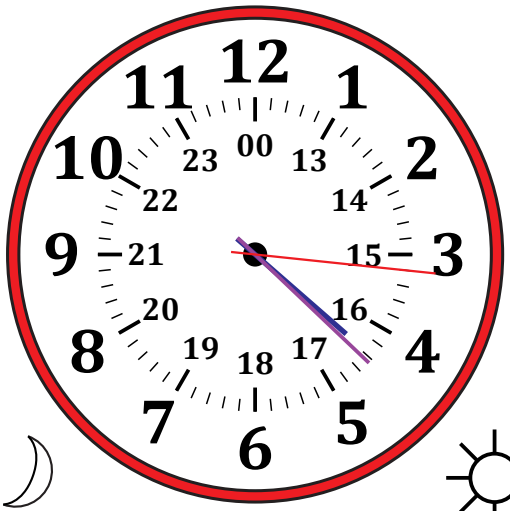

Medianoche Mediodía

04:22:16

2.

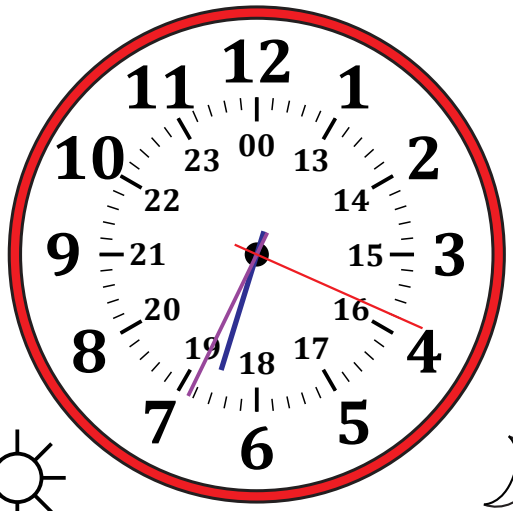

Mediodía Medianoche

18:34:19

3.

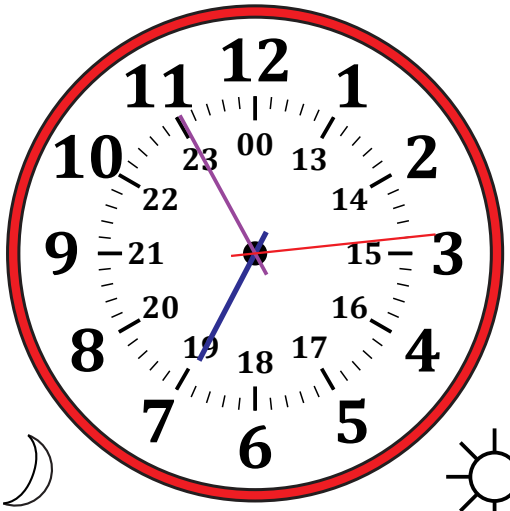

Medianoche Mediodía

06:55:14

4.

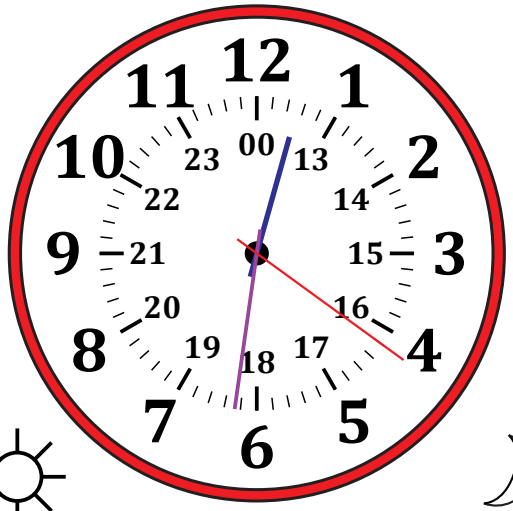

Mediodía Medianoche

12:31:21