Dibujar la Hora en Relojes Analógicos (G)

Nombre: _____ Fecha: _____

Dibuje cada hora en el reloj que tiene encima.

1.

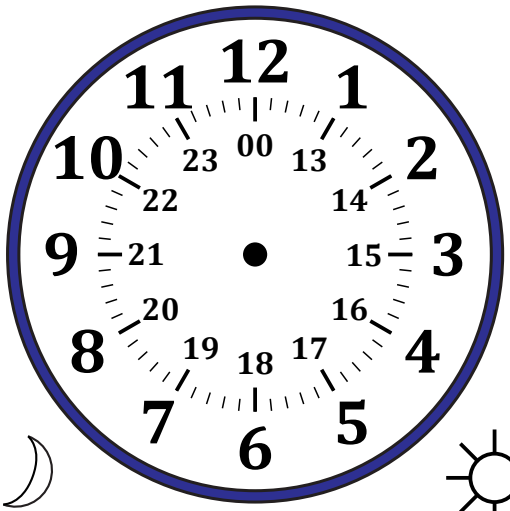

Medianoche Mediodía

10:55

2.

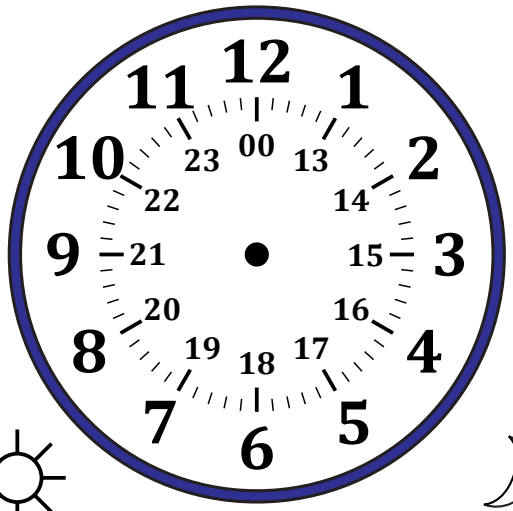

Mediodía Medianoche

13:40

3.

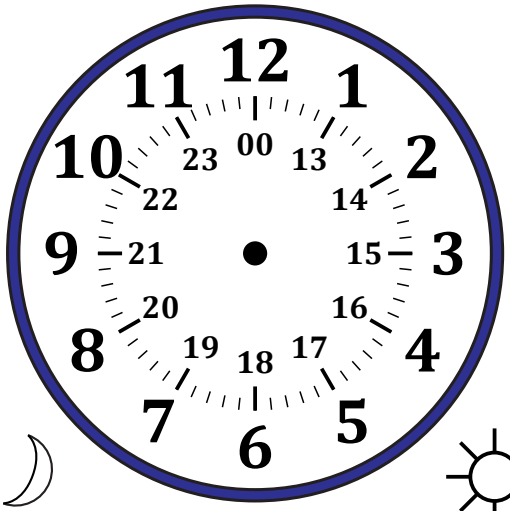

Medianoche Mediodía

05:20

4.

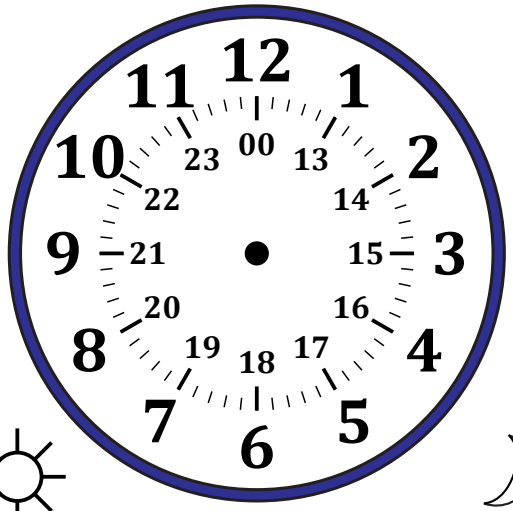

Mediodía Medianoche

23:00

Dibujar la Hora en Relojes Analógicos (G) Respuestas

Nombre: _____ Fecha: _____

Dibuje cada hora en el reloj que tiene encima.

1.

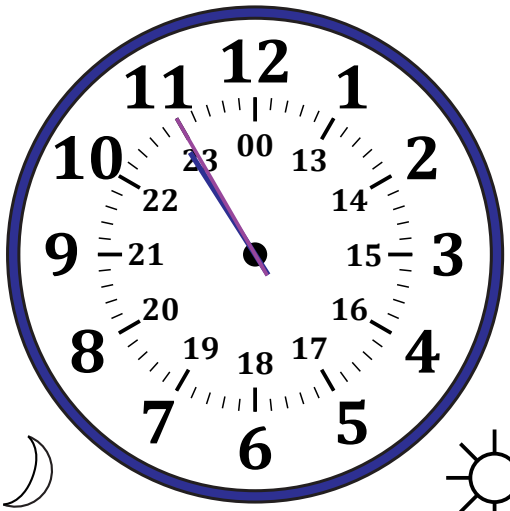

Medianoche Mediodía

10:55

2.

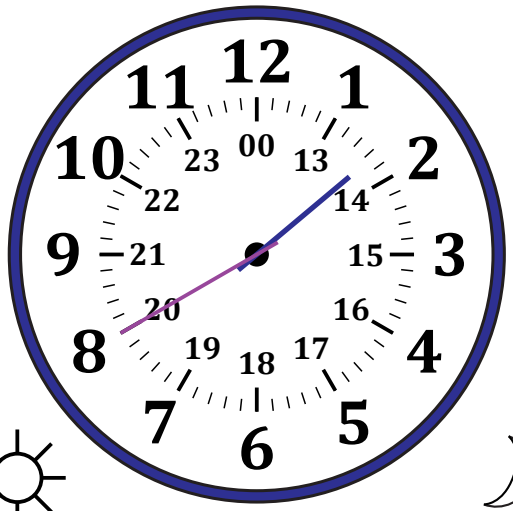

Mediodía Medianoche

13:40

3.

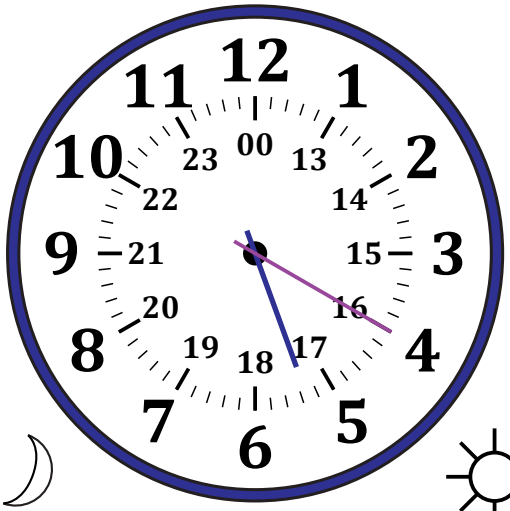

Medianoche Mediodía

05:20

4.

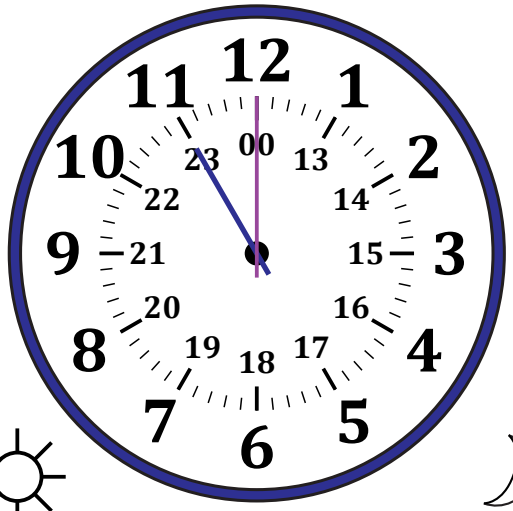

Mediodía Medianoche

23:00