Dibujar la Hora en Relojes Analógicos (I)

Nombre: _____ Fecha: _____

Dibuje cada hora en el reloj que tiene encima.

1.

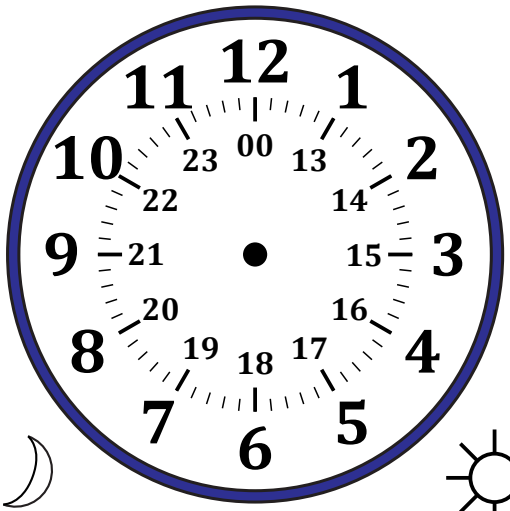

Medianoche Mediodía

06:50

2.

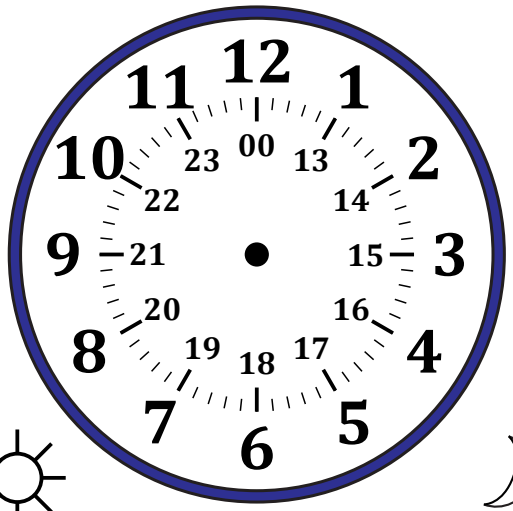

Mediodía Medianoche

13:25

3.

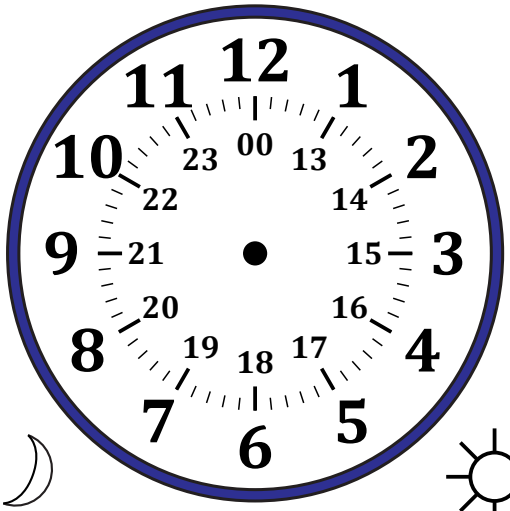

Medianoche Mediodía

03:10

4.

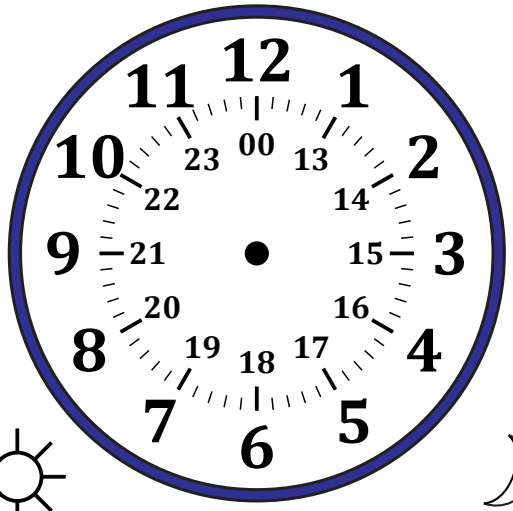

Mediodía Medianoche

20:40

Dibujar la Hora en Relojes Analógicos (I) Respuestas

Nombre: _____ Fecha: _____

Dibuje cada hora en el reloj que tiene encima.

1.

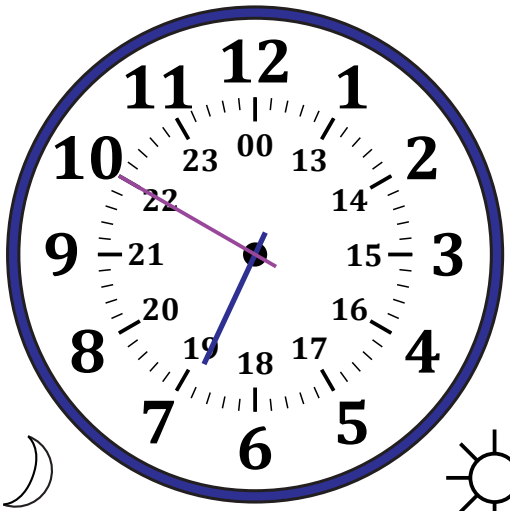

Medianoche Mediodía

06:50

2.

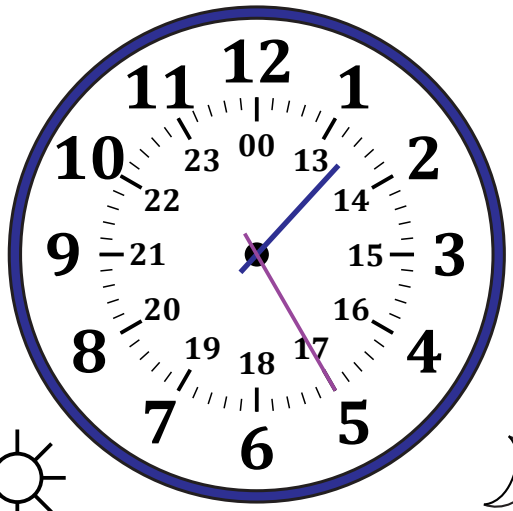

Mediodía Medianoche

13:25

3.

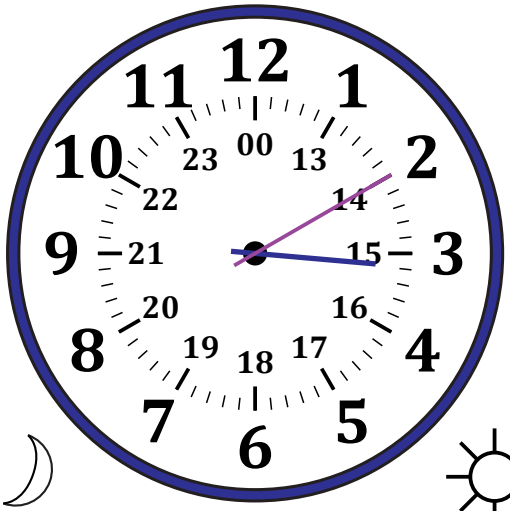

Medianoche Mediodía

03:10

4.

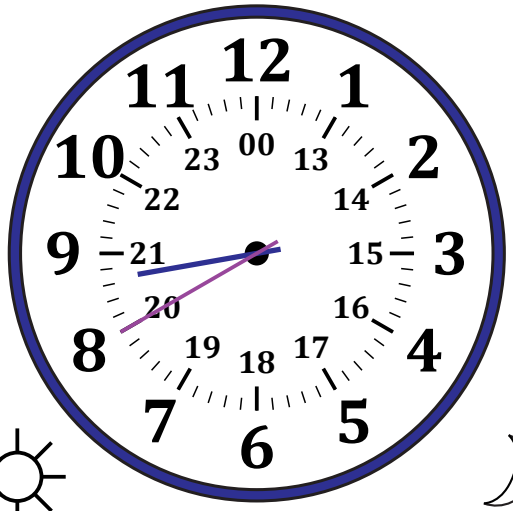

Mediodía Medianoche

20:40