Dibujar la Hora en Relojes Analógicos (A)

Nombre: _____ Fecha: _____

Dibuje cada hora en el reloj que tiene encima.

1.

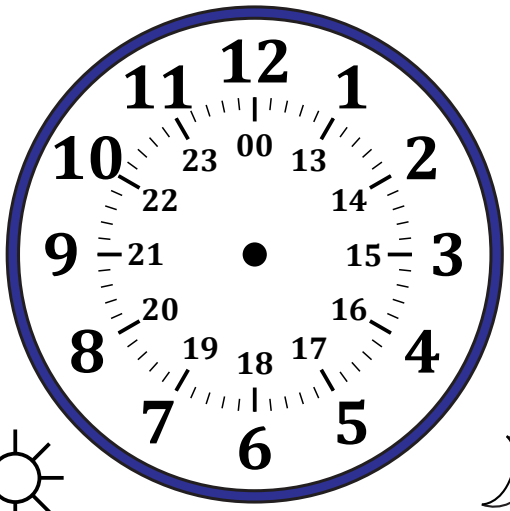

Mediodía Medianoche

23:25

2.

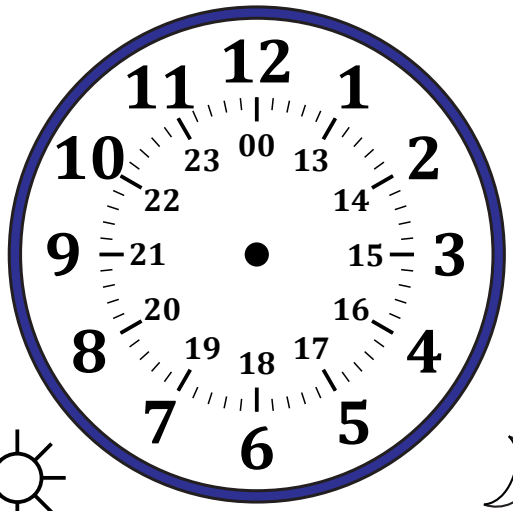

Mediodía Medianoche

15:00

3.

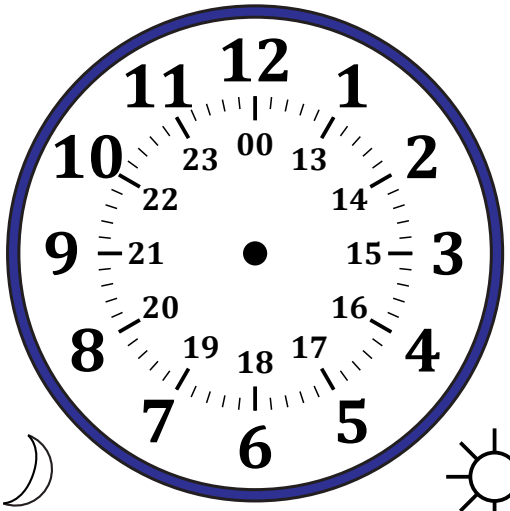

Medianoche Mediodía

09:45

4.

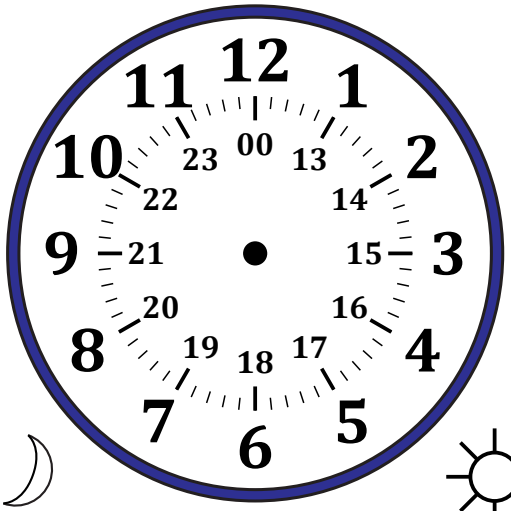

Medianoche Mediodía

05:35

Dibujar la Hora en Relojes Analógicos (A) Respuestas

Nombre: _____ Fecha: _____

Dibuje cada hora en el reloj que tiene encima.

1.

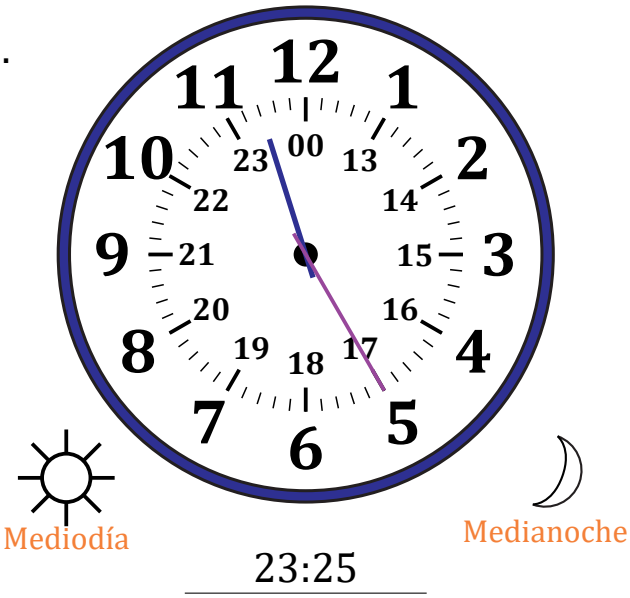

23:25

2.

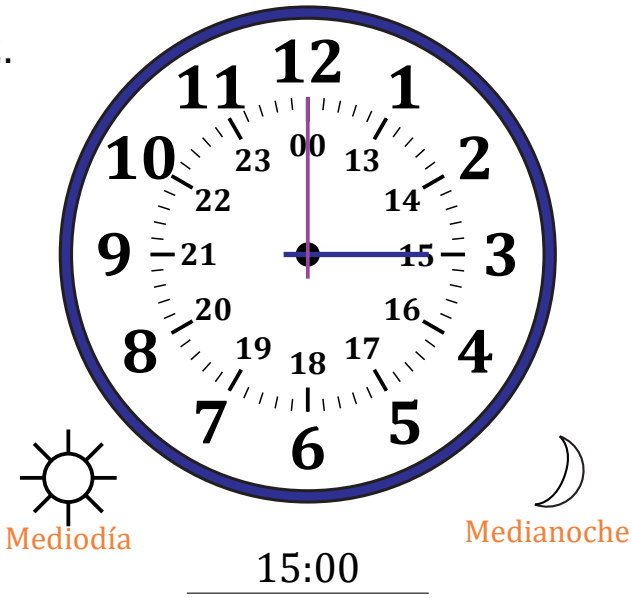

15:00

3.

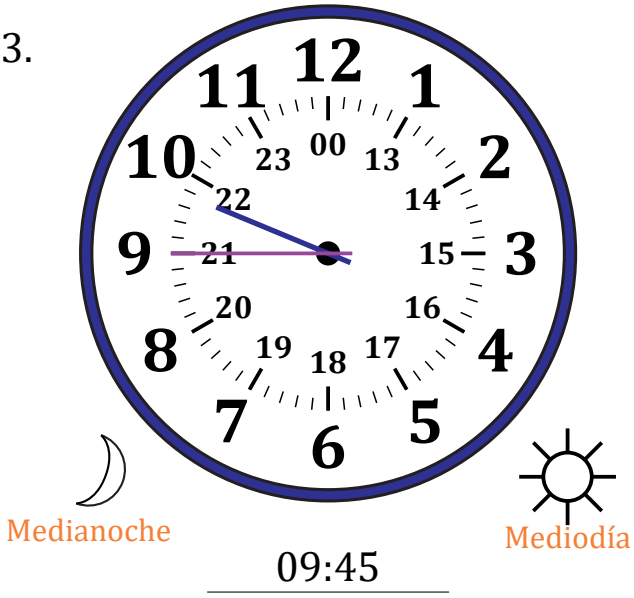

09:45

4.

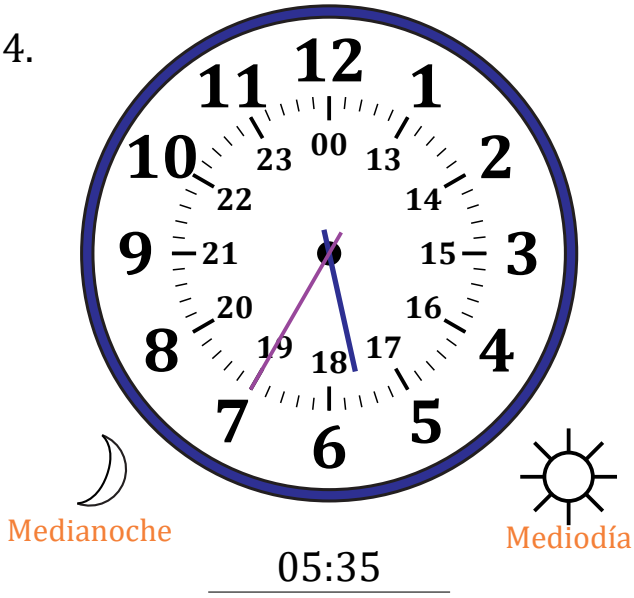

05:35

Dibujar la Hora en Relojes Analógicos (B)

Nombre: _____ Fecha: _____

Dibuje cada hora en el reloj que tiene encima.

1.

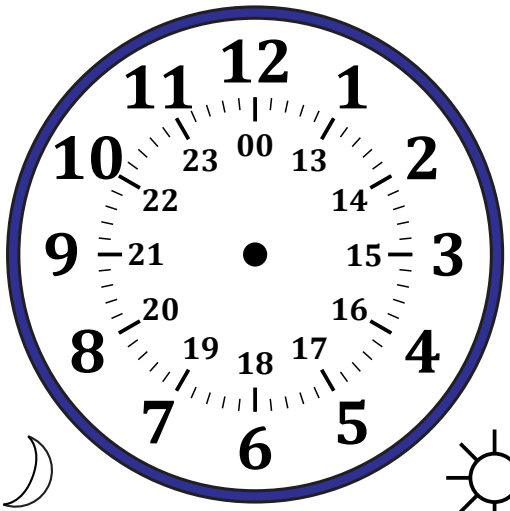

Medianoche Mediodía

07:05

2.

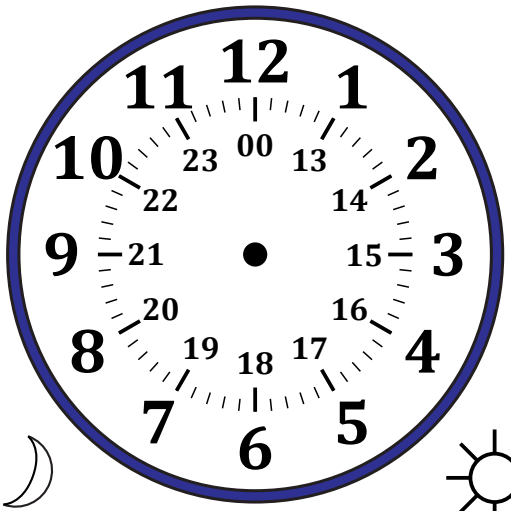

Medianoche Mediodía

00:15

3.

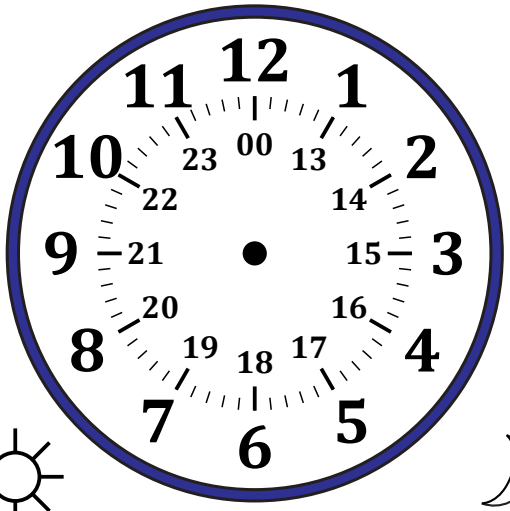

Mediodía Medianoche

16:45

4.

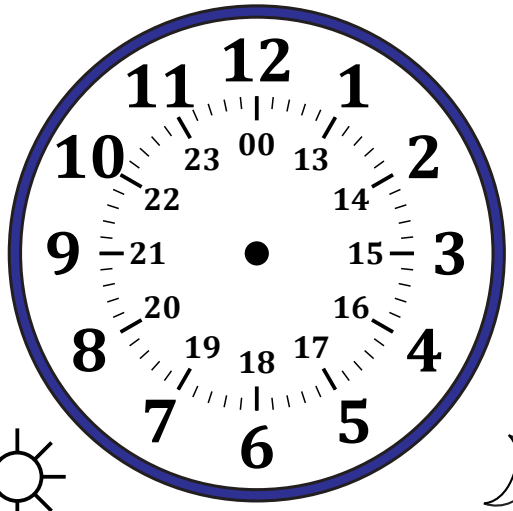

Mediodía Medianoche

21:30

Dibujar la Hora en Relojes Analógicos (B) Respuestas

Nombre: _____ Fecha: _____

Dibuje cada hora en el reloj que tiene encima.

1.

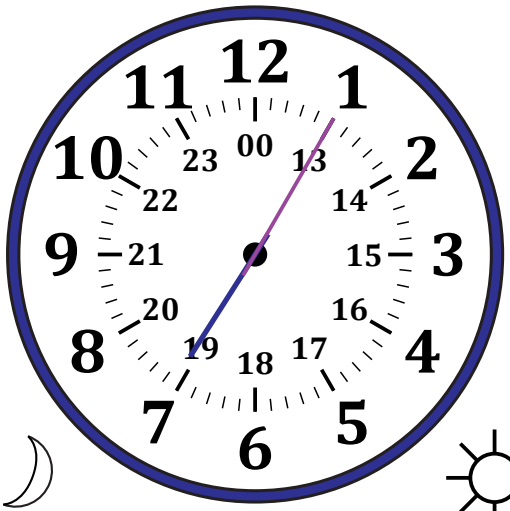

Medianoche Mediodía

07:05

2.

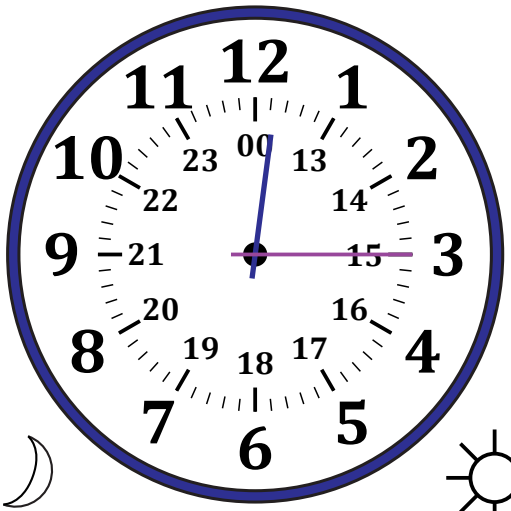

Medianoche Mediodía

00:15

3.

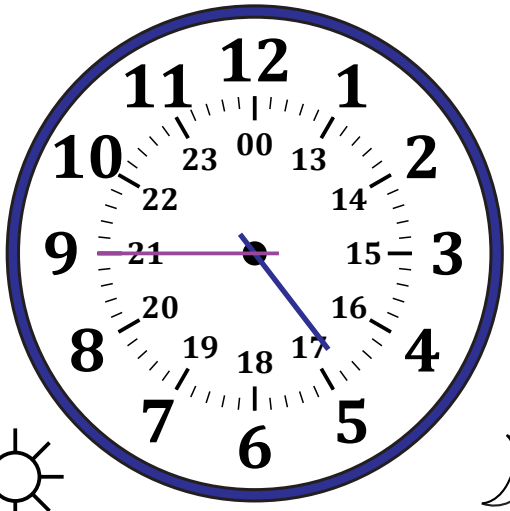

Mediodía Medianoche

16:45

4.

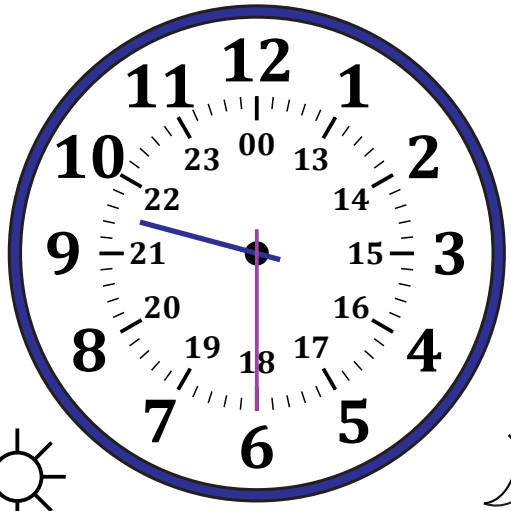

Mediodía Medianoche

21:30

Dibujar la Hora en Relojes Analógicos (C)

Nombre: _____ Fecha: _____

Dibuje cada hora en el reloj que tiene encima.

1.

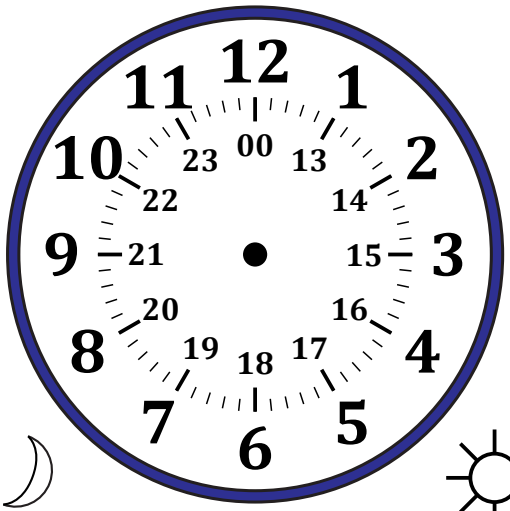

Medianoche Mediodía

01:15

2.

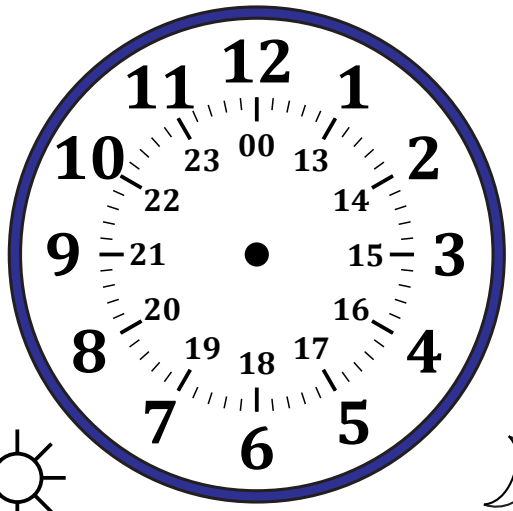

Mediodía Medianoche

13:05

3.

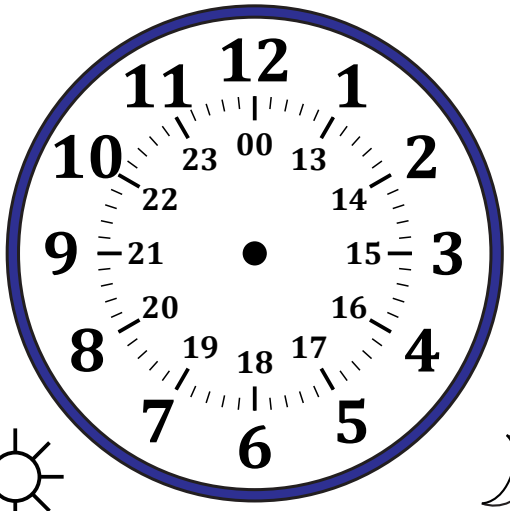

Mediodía Medianoche

22:45

4.

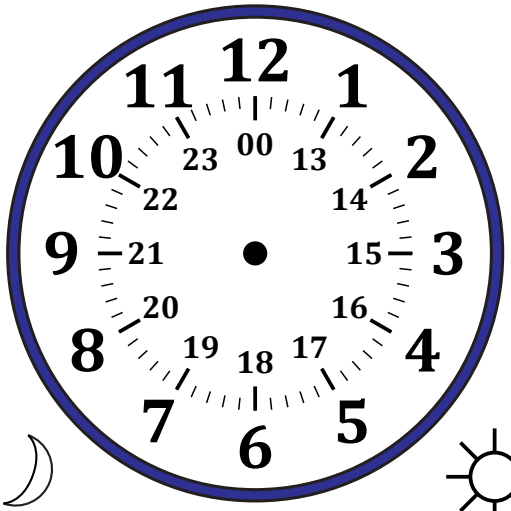

Medianoche Mediodía

07:30

Dibujar la Hora en Relojes Analógicos (C) Respuestas

Nombre: _____ Fecha: _____

Dibuje cada hora en el reloj que tiene encima.

1.

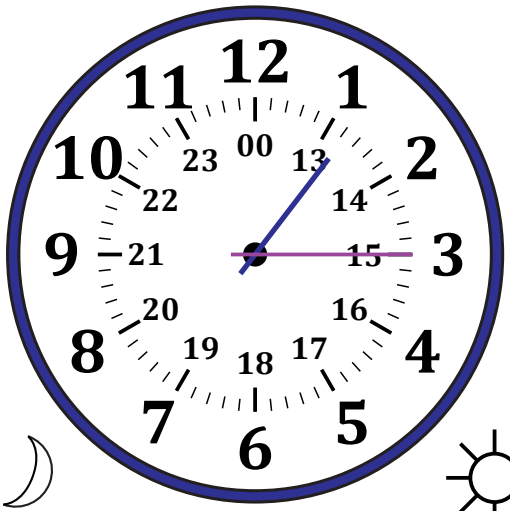

Medianoche Mediodía

01:15

2.

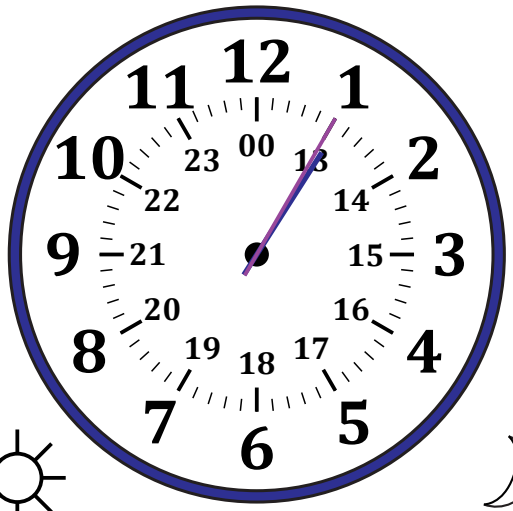

Mediodía Medianoche

13:05

3.

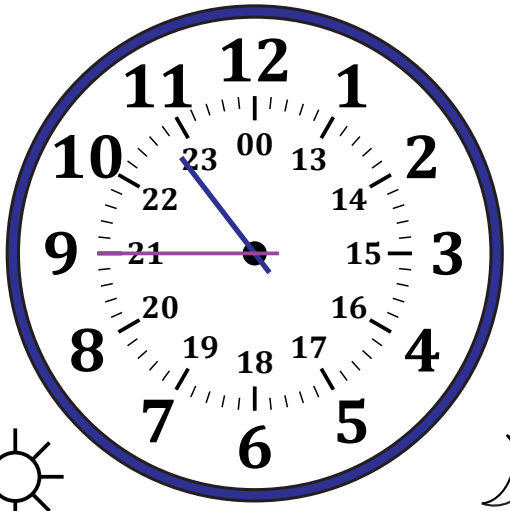

Mediodía Medianoche

22:45

4.

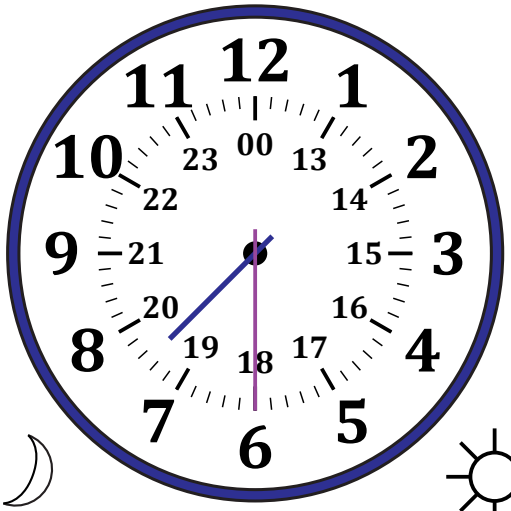

Medianoche Mediodía

07:30

Dibujar la Hora en Relojes Analógicos (D)

Nombre: _____ Fecha: _____

Dibuje cada hora en el reloj que tiene encima.

1.

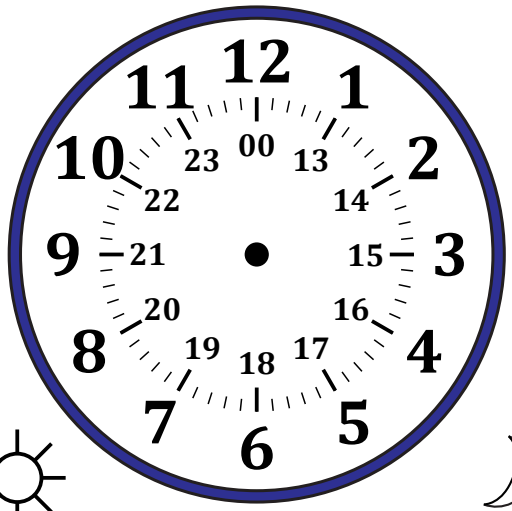

Mediodía Medianoche

23:00

2.

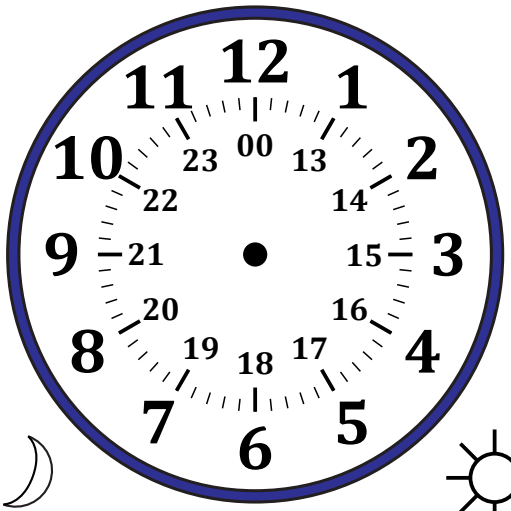

Medianoche Mediodía

07:20

3.

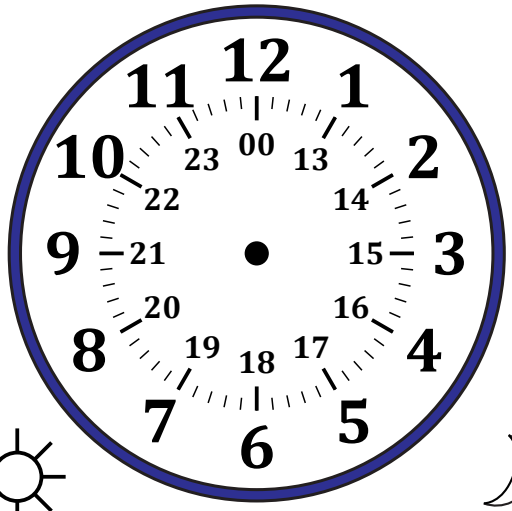

Mediodía Medianoche

17:45

4.

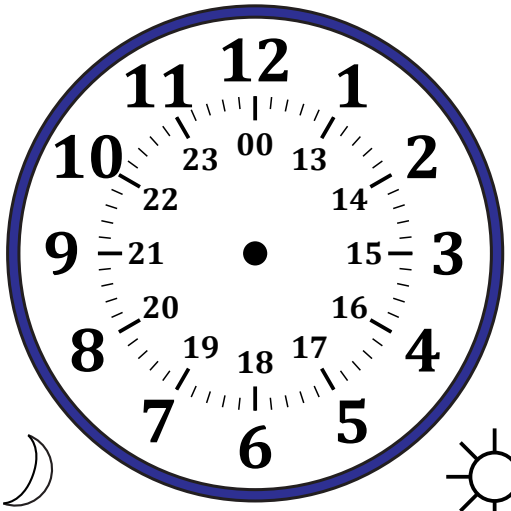

Medianoche Mediodía

02:40

Dibujar la Hora en Relojes Analógicos (D) Respuestas

Nombre: _____ Fecha: _____

Dibuje cada hora en el reloj que tiene encima.

1.

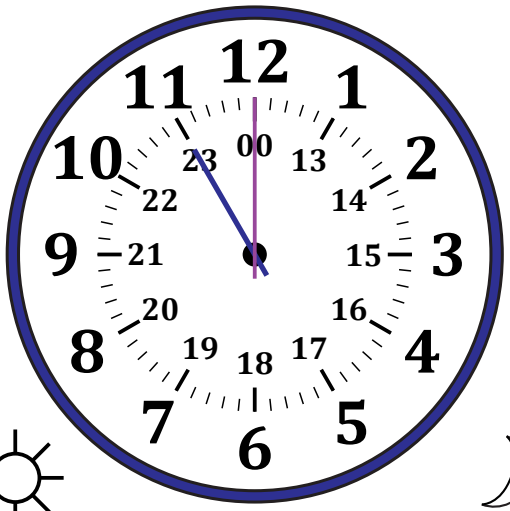

Mediodía Medianoche

23:00

2.

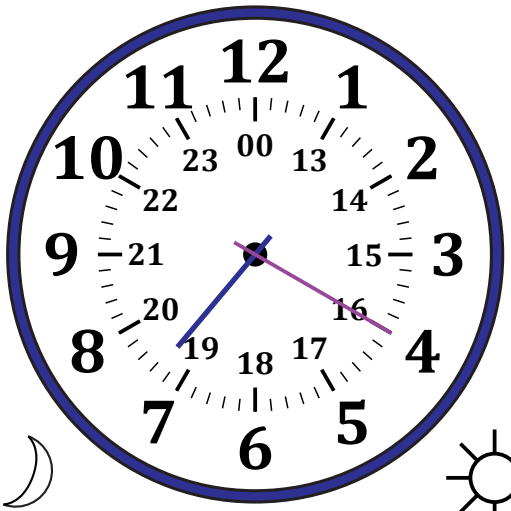

Medianoche Mediodía

07:20

3.

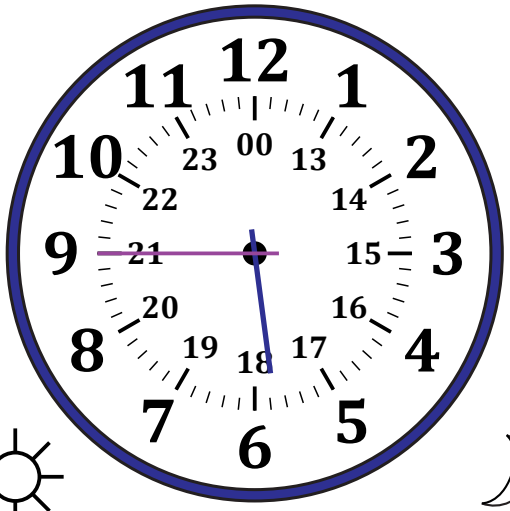

Mediodía Medianoche

17:45

4.

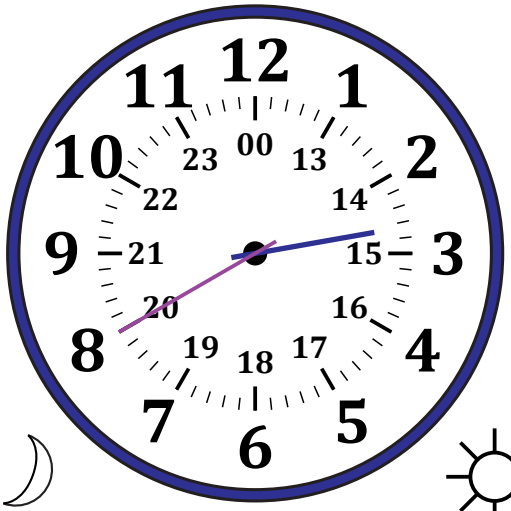

Medianoche Mediodía

02:40

Dibujar la Hora en Relojes Analógicos (E)

Nombre: _____ Fecha: _____

Dibuje cada hora en el reloj que tiene encima.

1.

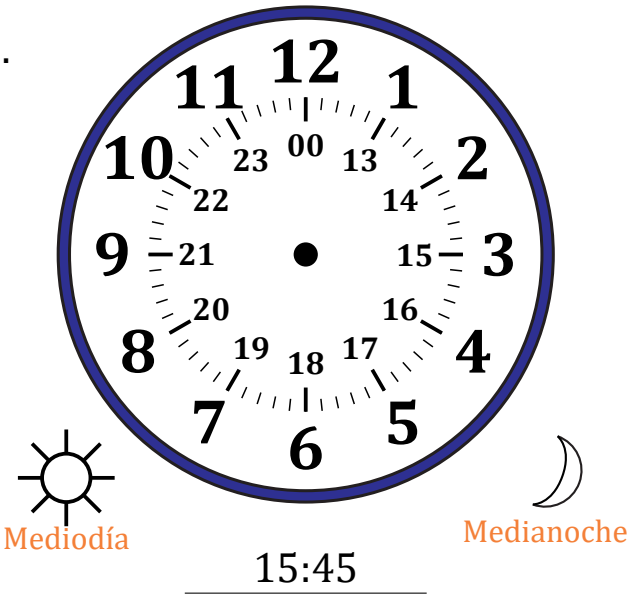

15:45

2.

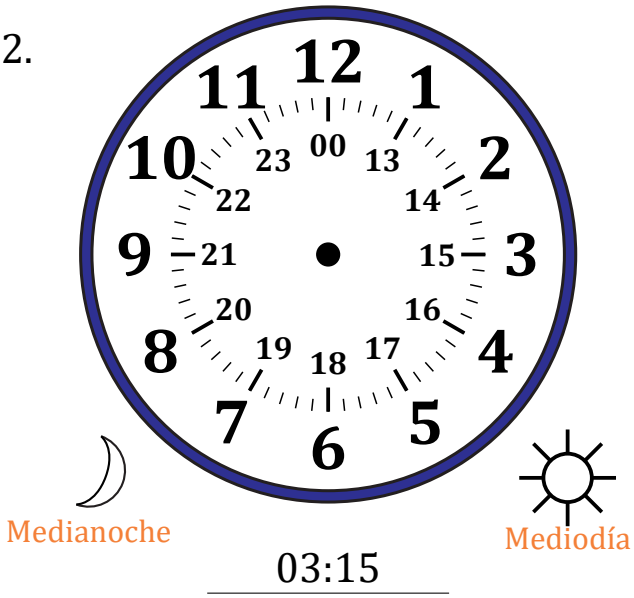

03:15

3.

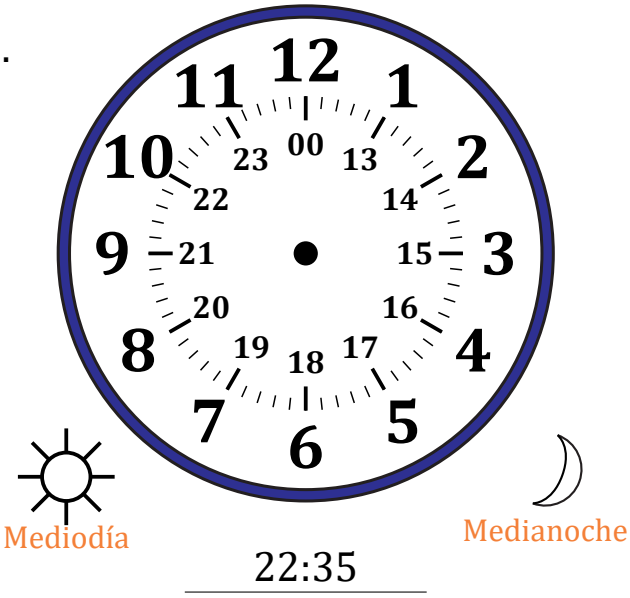

22:35

4.

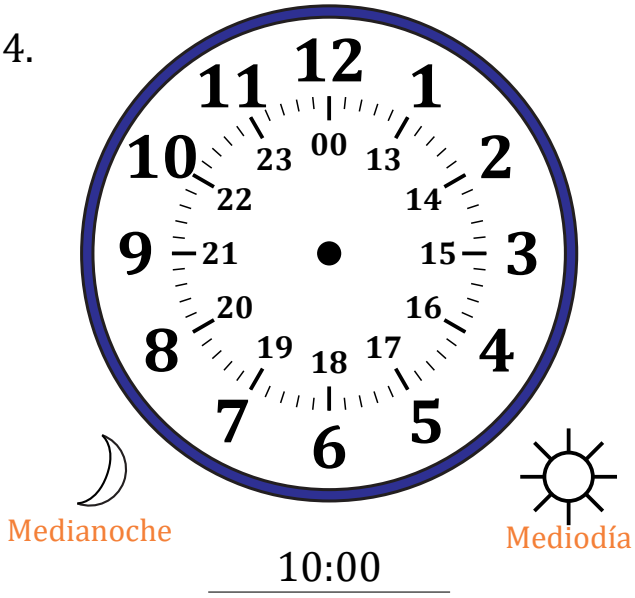

10:00

Dibujar la Hora en Relojes Analógicos (E) Respuestas

Nombre: _____ Fecha: _____

Dibuje cada hora en el reloj que tiene encima.

1.

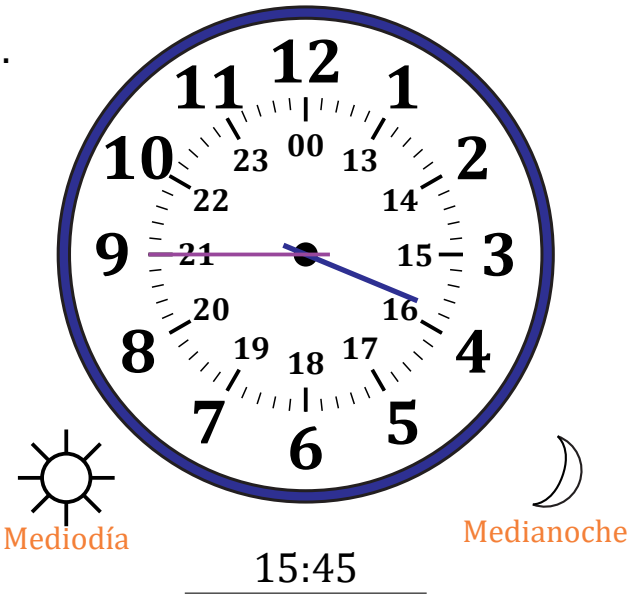

15:45

2.

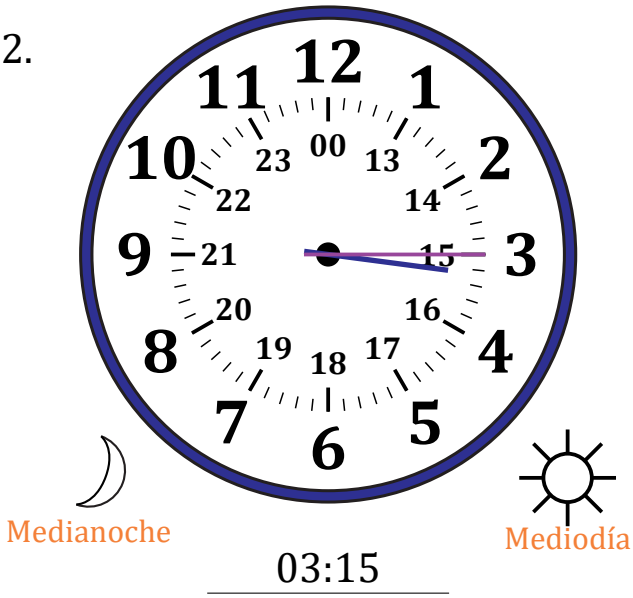

03:15

3.

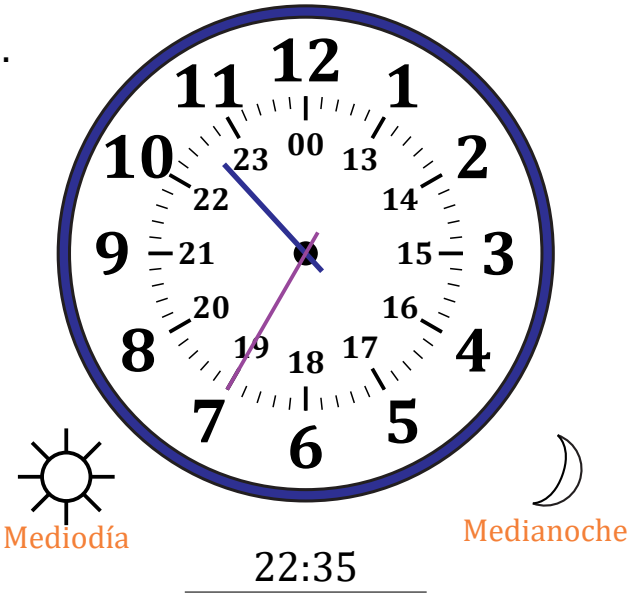

22:35

4.

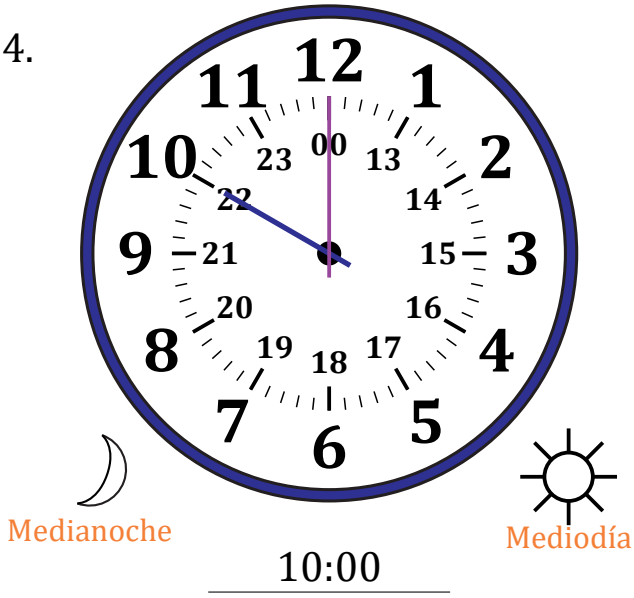

10:00

Dibujar la Hora en Relojes Analógicos (F)

Nombre: _____ Fecha: _____

Dibuje cada hora en el reloj que tiene encima.

1.

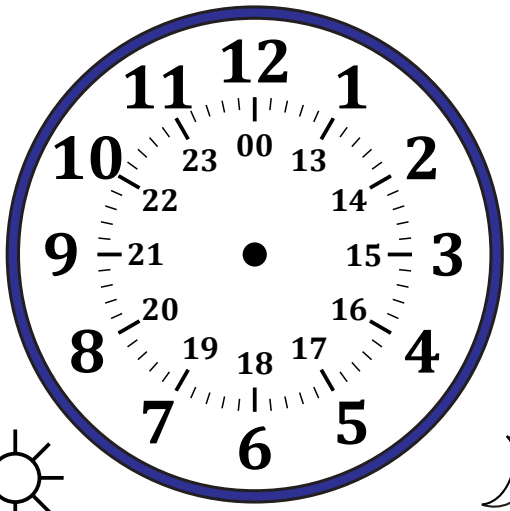

Mediodía Medianoche

12:25

2.

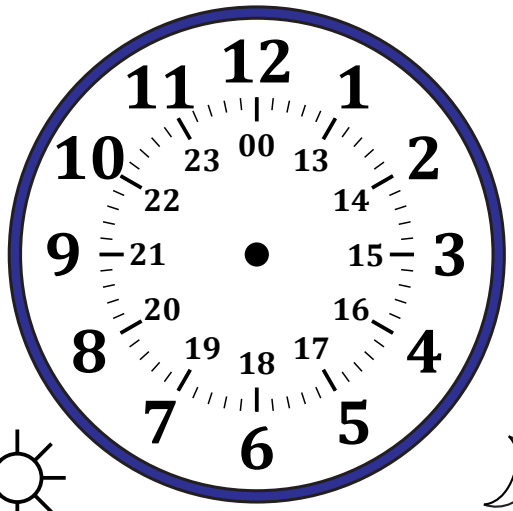

Mediodía Medianoche

22:50

3.

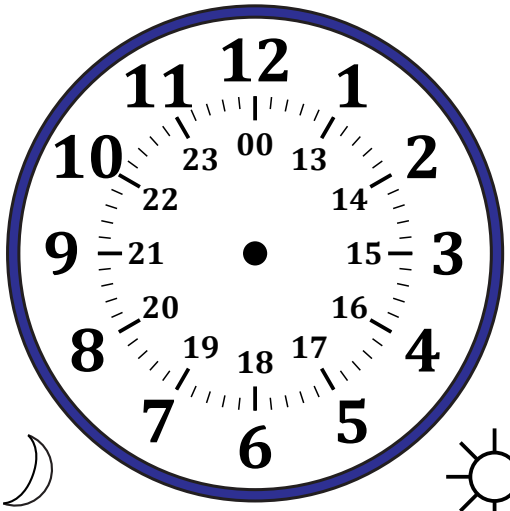

Medianoche Mediodía

06:40

4.

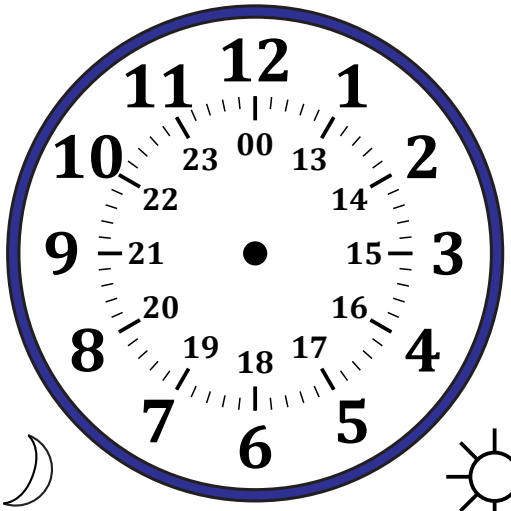

Medianoche Mediodía

02:00

Dibujar la Hora en Relojes Analógicos (F) Respuestas

Nombre: _____ Fecha: _____

Dibuje cada hora en el reloj que tiene encima.

1.

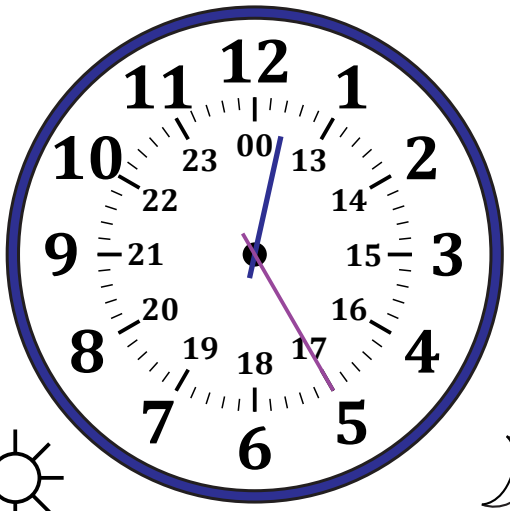

Mediodía Medianoche

12:25

2.

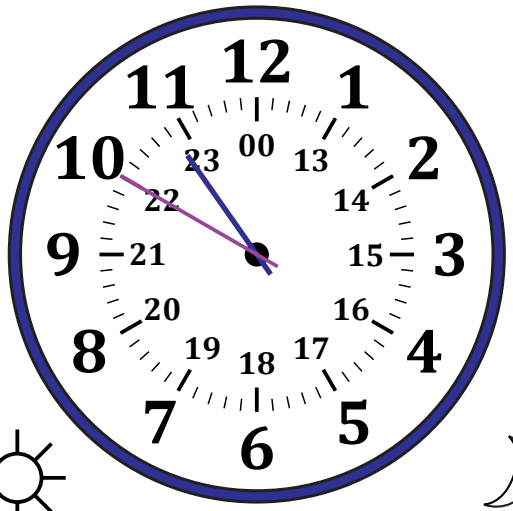

Mediodía Medianoche

22:50

3.

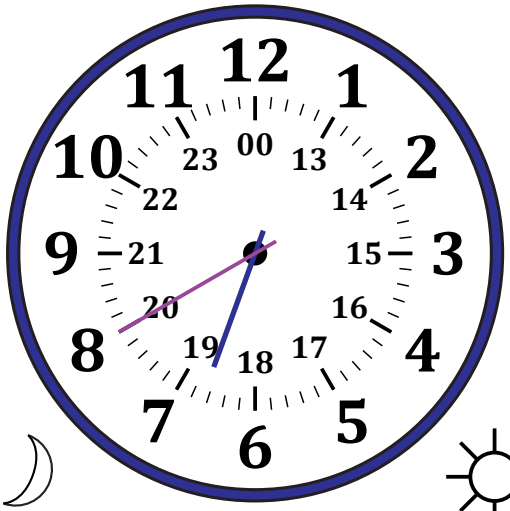

Medianoche Mediodía

06:40

4.

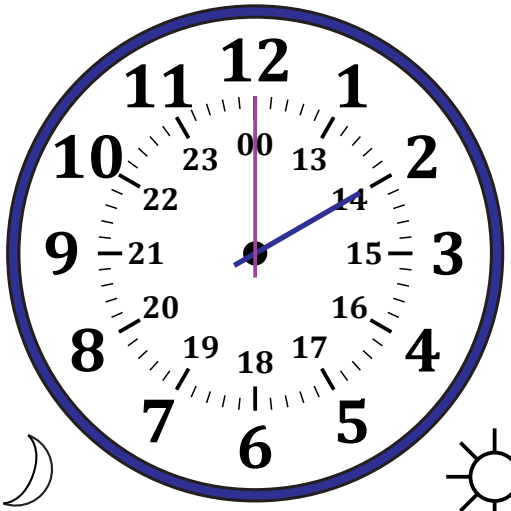

Medianoche Mediodía

02:00

Dibujar la Hora en Relojes Analógicos (G)

Nombre: _____ Fecha: _____

Dibuje cada hora en el reloj que tiene encima.

1.

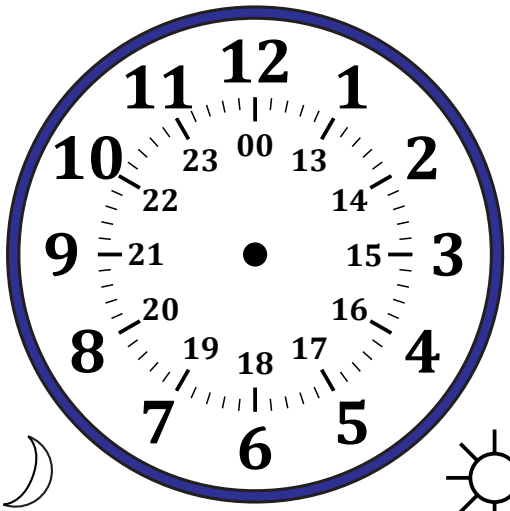

Medianoche Mediodía

10:55

2.

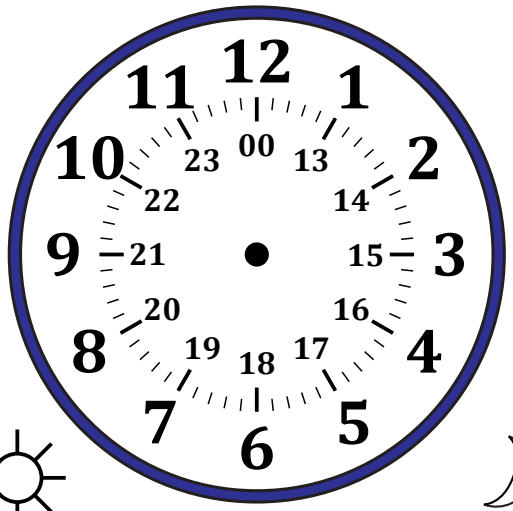

Mediodía Medianoche

13:40

3.

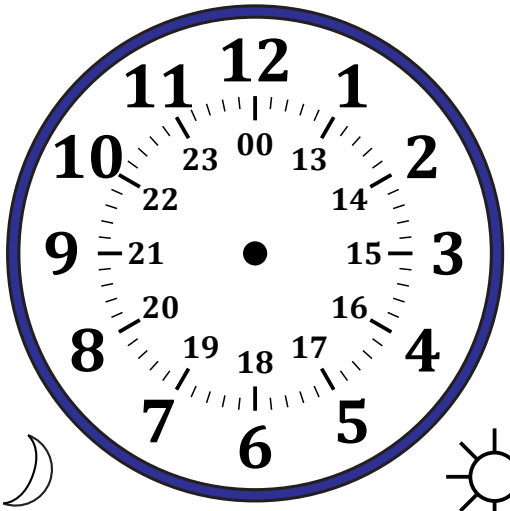

Medianoche Mediodía

05:20

4.

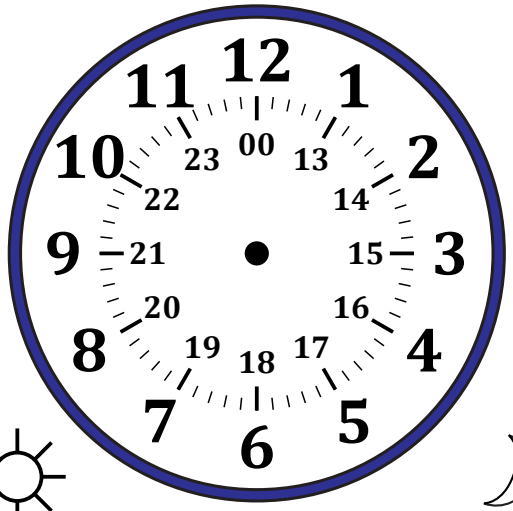

Mediodía Medianoche

23:00

Dibujar la Hora en Relojes Analógicos (G) Respuestas

Nombre: _____ Fecha: _____

Dibuje cada hora en el reloj que tiene encima.

1.

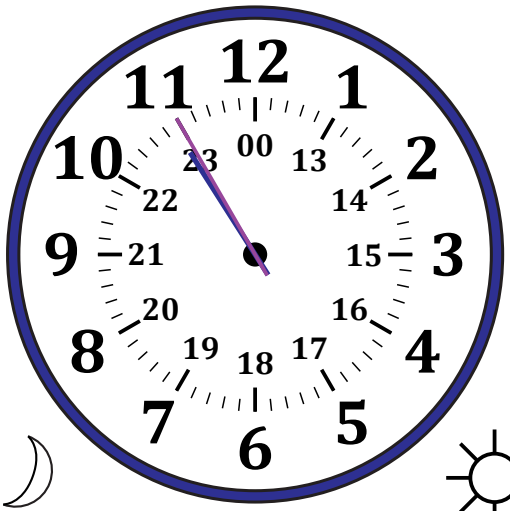

Medianoche Mediodía

10:55

2.

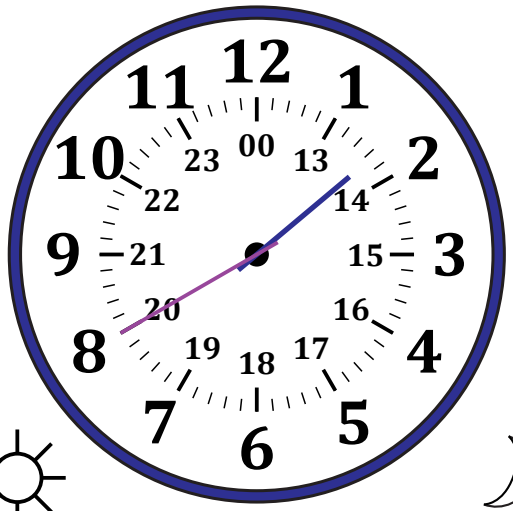

Mediodía Medianoche

13:40

3.

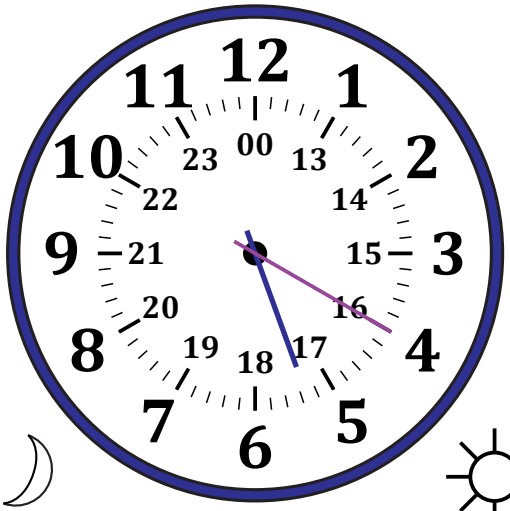

Medianoche Mediodía

05:20

4.

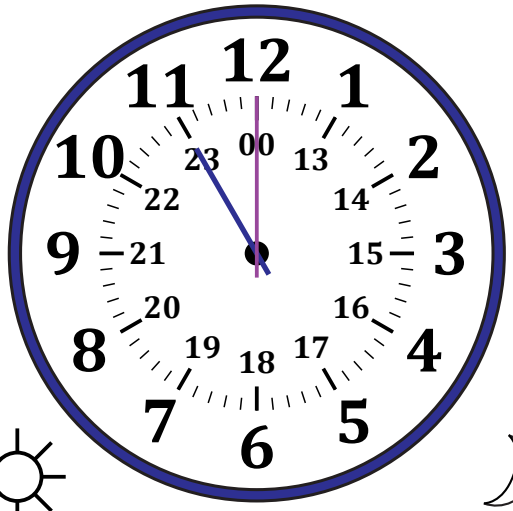

Mediodía Medianoche

23:00

Dibujar la Hora en Relojes Analógicos (H)

Nombre: _____ Fecha: _____

Dibuje cada hora en el reloj que tiene encima.

1.

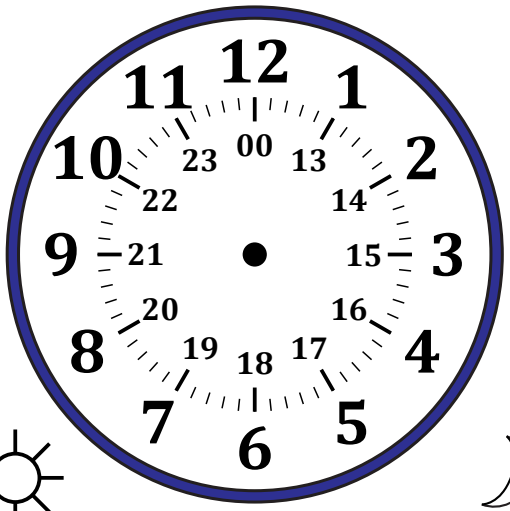

Mediodía Medianoche

19:35

2.

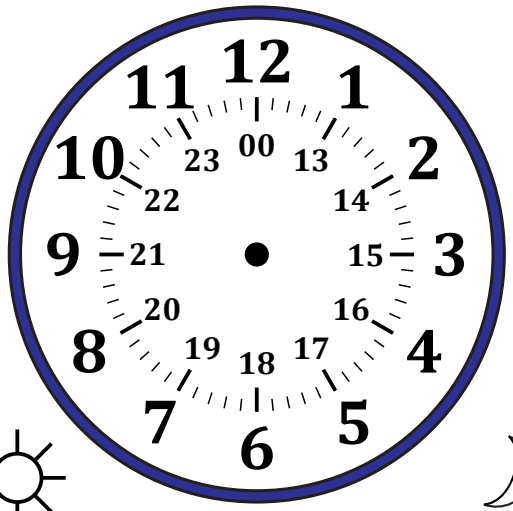

Mediodía Medianoche

16:55

3.

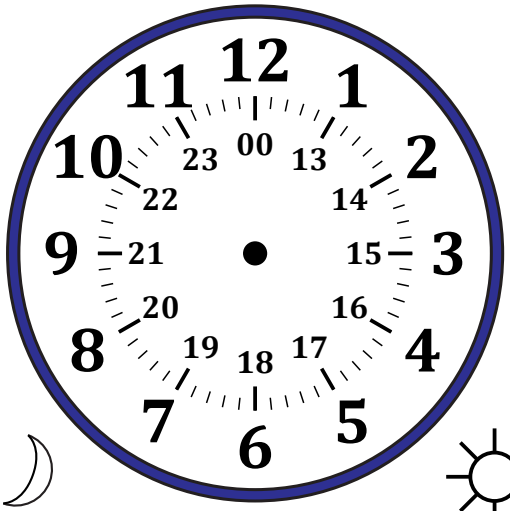

Medianoche Mediodía

06:00

4.

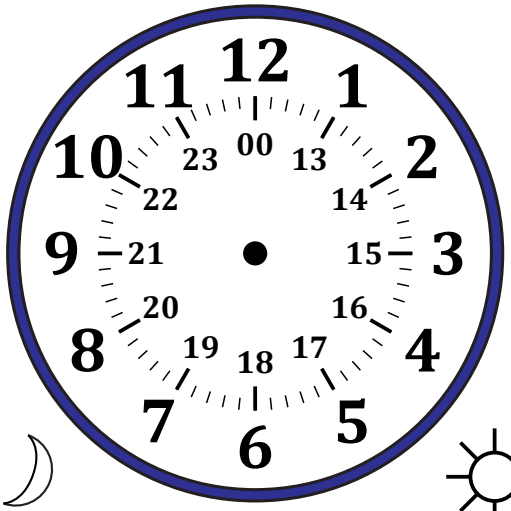

Medianoche Mediodía

01:20

Dibujar la Hora en Relojes Analógicos (H) Respuestas

Nombre: _____ Fecha: _____

Dibuje cada hora en el reloj que tiene encima.

1.

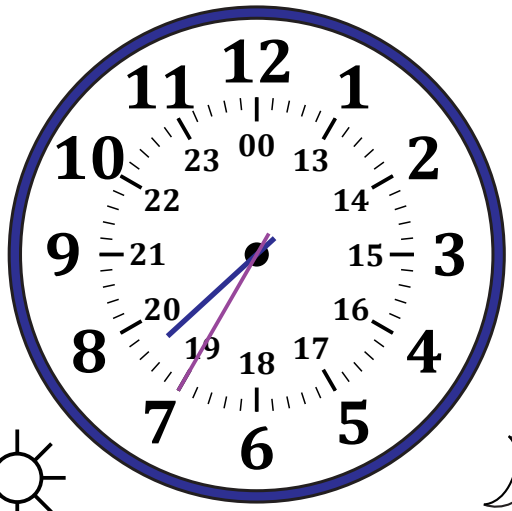

Mediodía Medianoche

19:35

2.

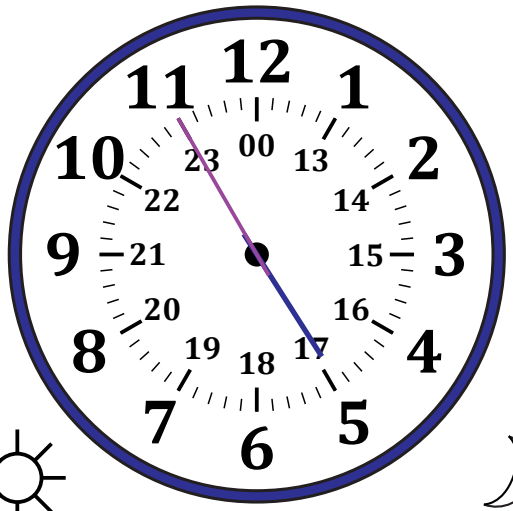

Mediodía Medianoche

16:55

3.

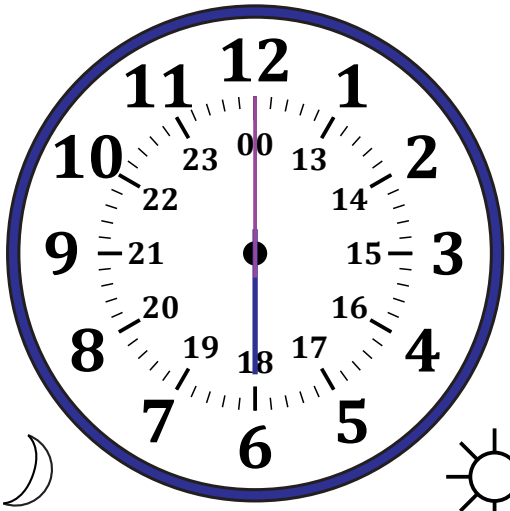

Medianoche Mediodía

06:00

4.

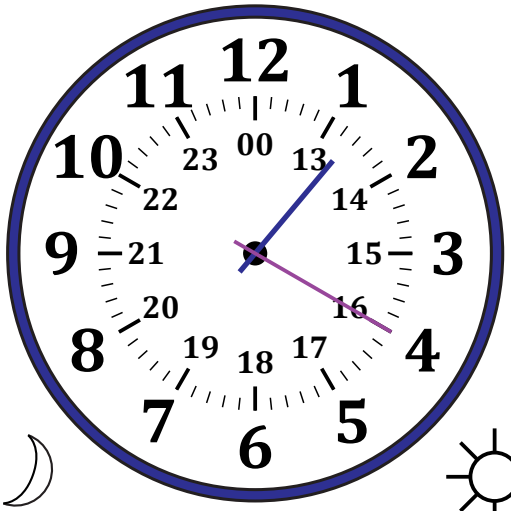

Medianoche Mediodía

01:20

Dibujar la Hora en Relojes Analógicos (I)

Nombre: _____ Fecha: _____

Dibuje cada hora en el reloj que tiene encima.

1.

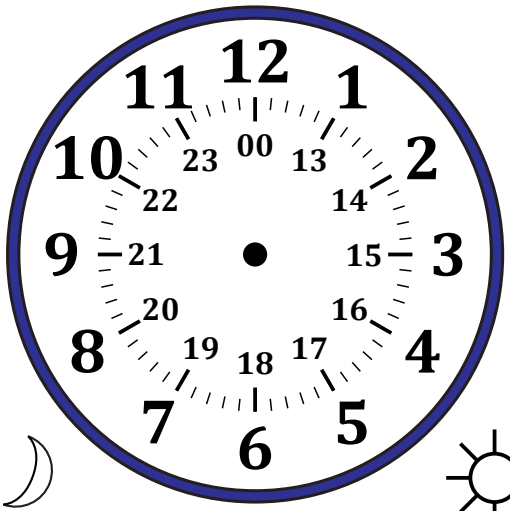

Medianoche Mediodía

06:50

2.

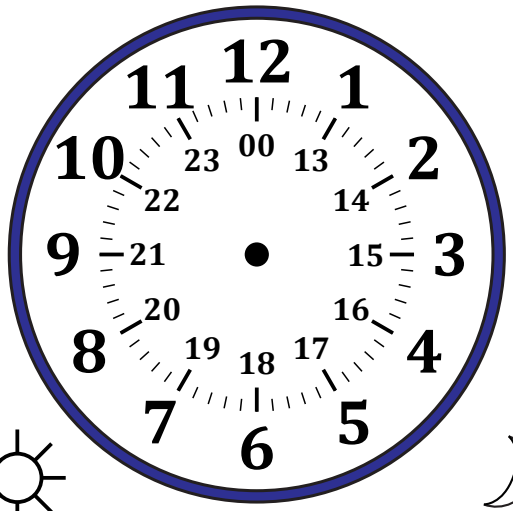

Mediodía Medianoche

13:25

3.

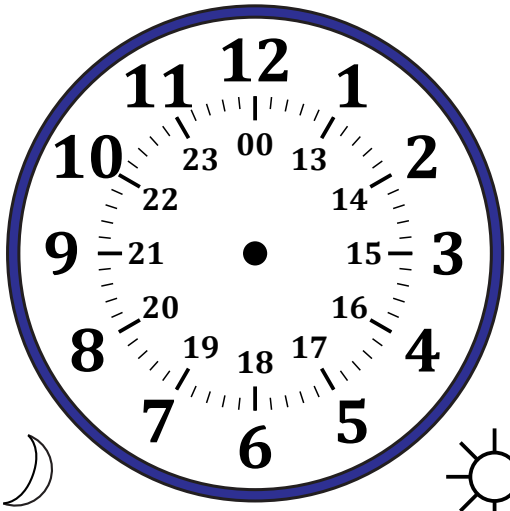

Medianoche Mediodía

03:10

4.

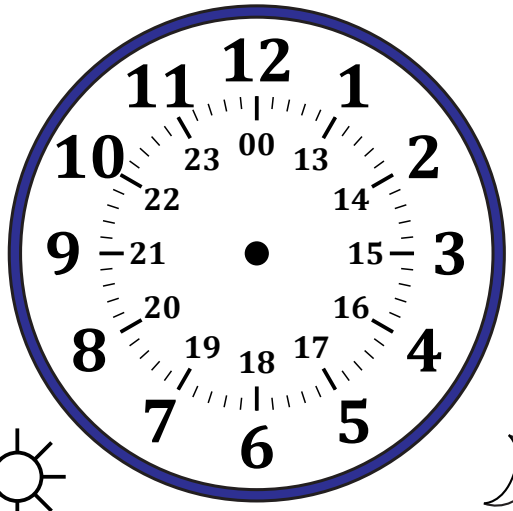

Mediodía Medianoche

20:40

Dibujar la Hora en Relojes Analógicos (I) Respuestas

Nombre: _____ Fecha: _____

Dibuje cada hora en el reloj que tiene encima.

1.

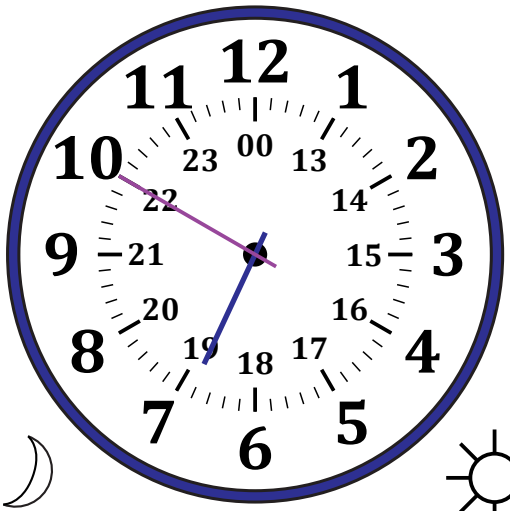

Medianoche Mediodía

06:50

2.

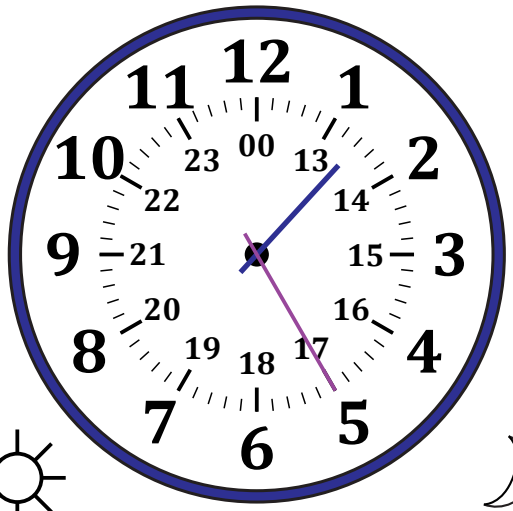

Mediodía Medianoche

13:25

3.

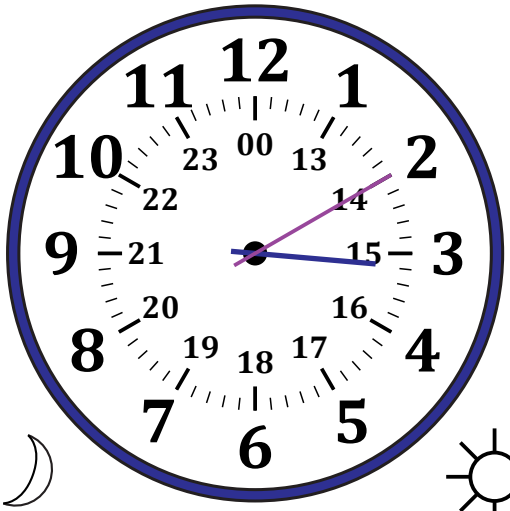

Medianoche Mediodía

03:10

4.

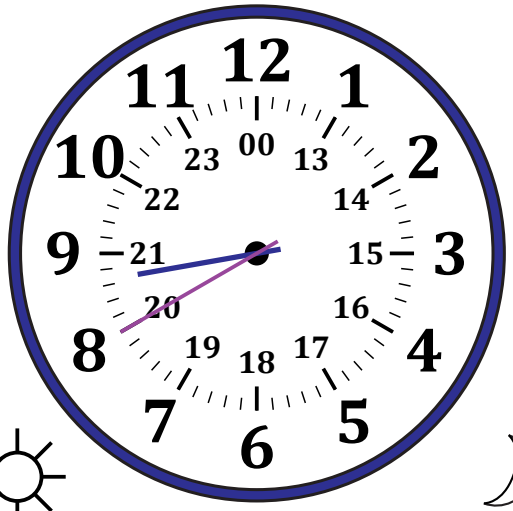

Mediodía Medianoche

20:40

Dibujar la Hora en Relojes Analógicos (J)

Nombre: _____ Fecha: _____

Dibuje cada hora en el reloj que tiene encima.

1.

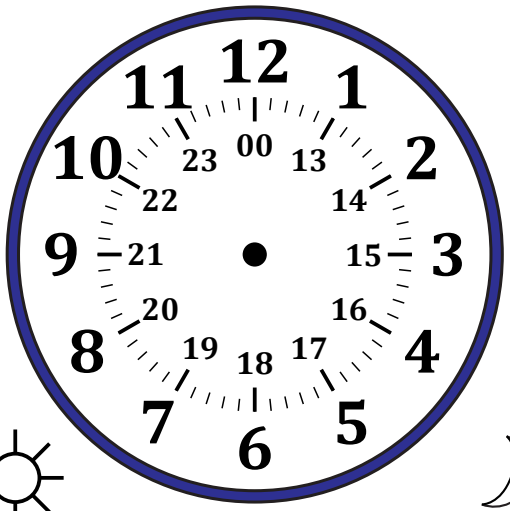

Mediodía Medianoche

17:00

2.

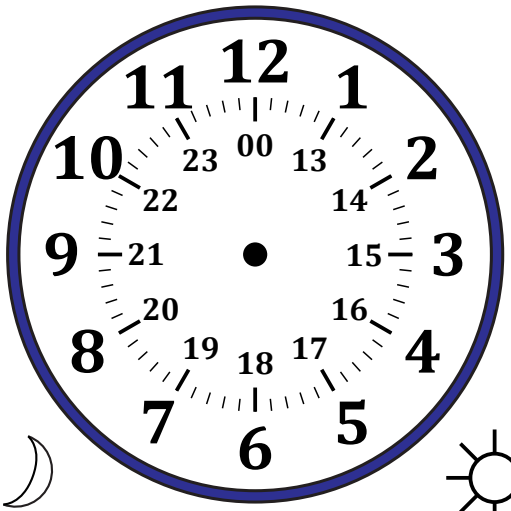

Medianoche Mediodía

01:40

3.

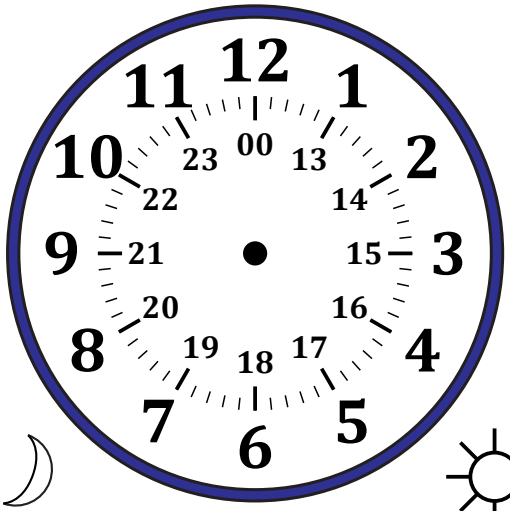

Medianoche Mediodía

10:15

4.

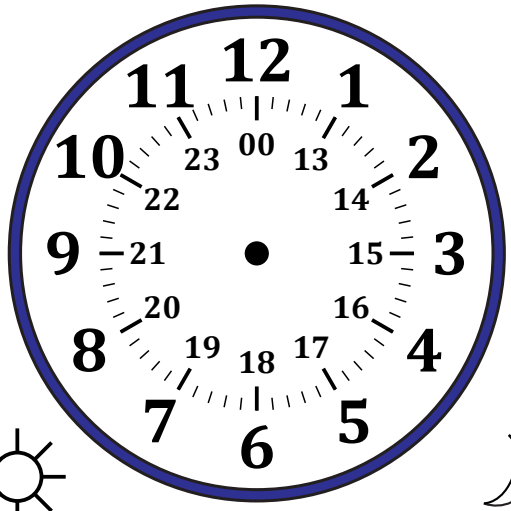

Mediodía Medianoche

19:55

Dibujar la Hora en Relojes Analógicos (J) Respuestas

Nombre: _____ Fecha: _____

Dibuje cada hora en el reloj que tiene encima.

1.

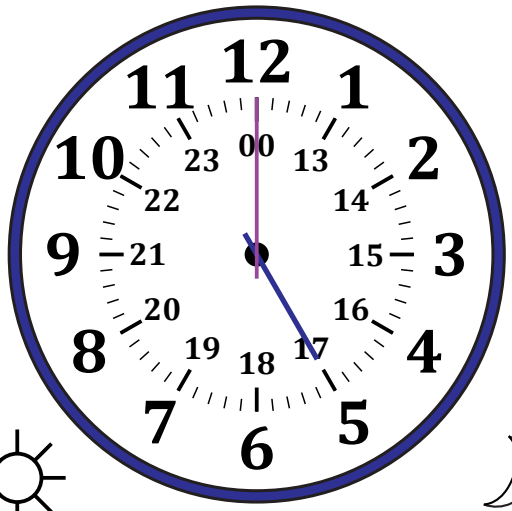

Mediodía Medianoche

17:00

2.

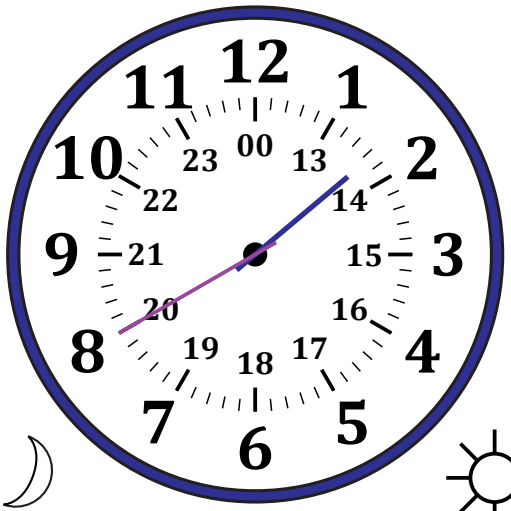

Medianoche Mediodía

01:40

3.

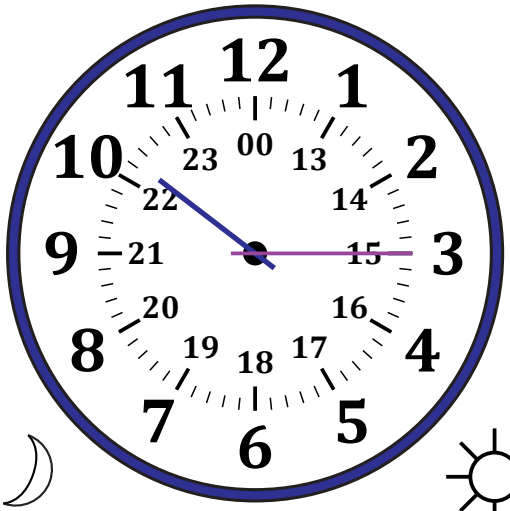

Medianoche Mediodía

10:15

4.

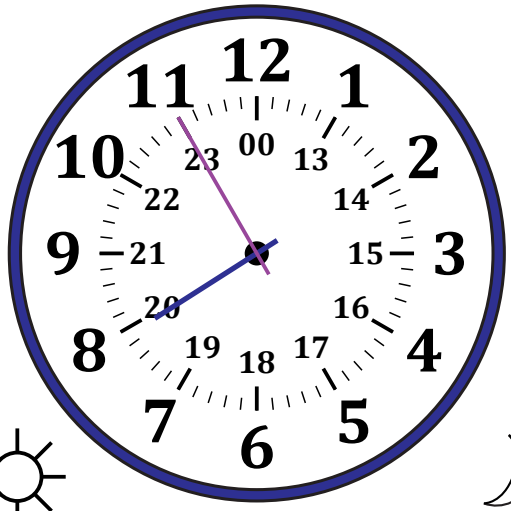

Mediodía Medianoche

19:55