Dibujar la Hora en Relojes Analógicos (A)

Nombre: _____ Fecha: _____

Dibuje cada hora en el reloj que tiene encima.

1.

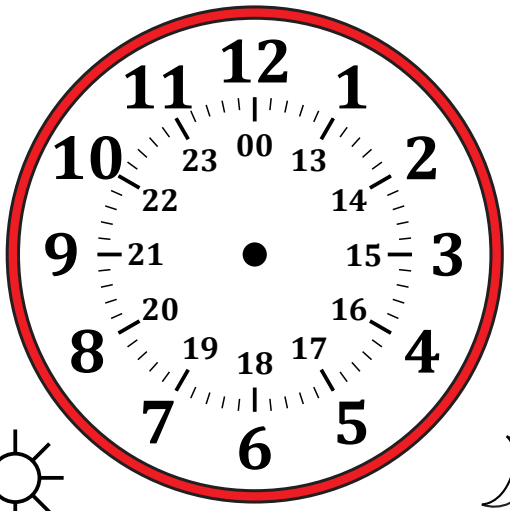

Mediodía Medianoche

18:25:50

2.

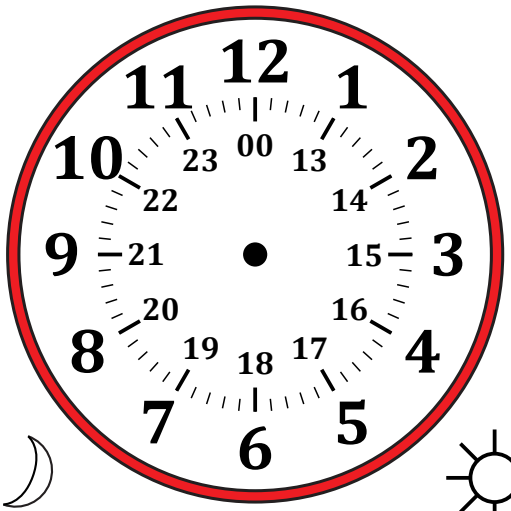

Medianoche Mediodía

02:24:00

3.

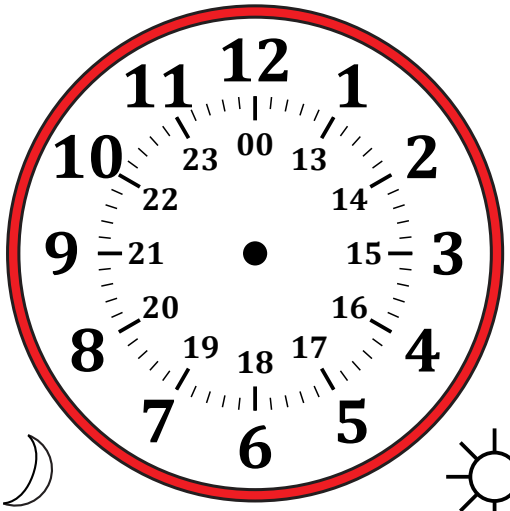

Medianoche Mediodía

08:12:15

4.

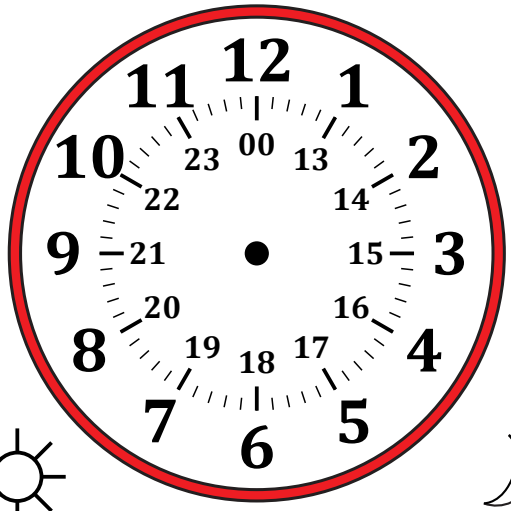

Mediodía Medianoche

12:38:30

Dibujar la Hora en Relojes Analógicos (A) Respuestas

Nombre: _____ Fecha: _____

Dibuje cada hora en el reloj que tiene encima.

1.

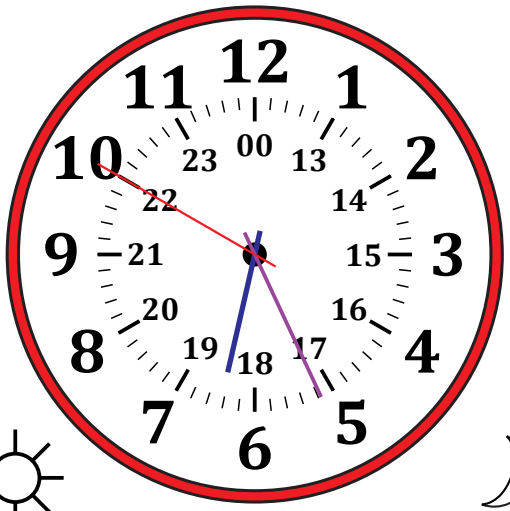

Mediodía Medianoche

18:25:50

2.

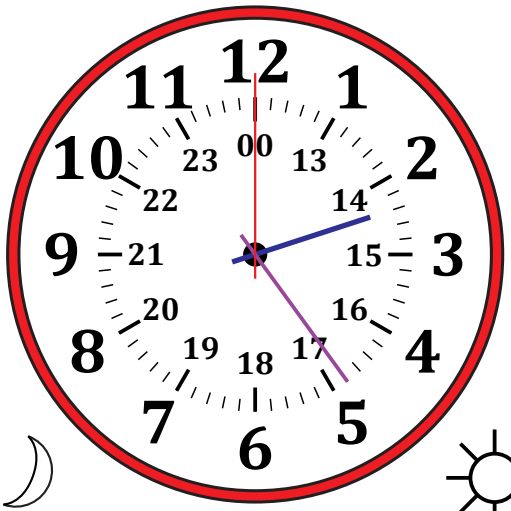

Medianoche Mediodía

02:24:00

3.

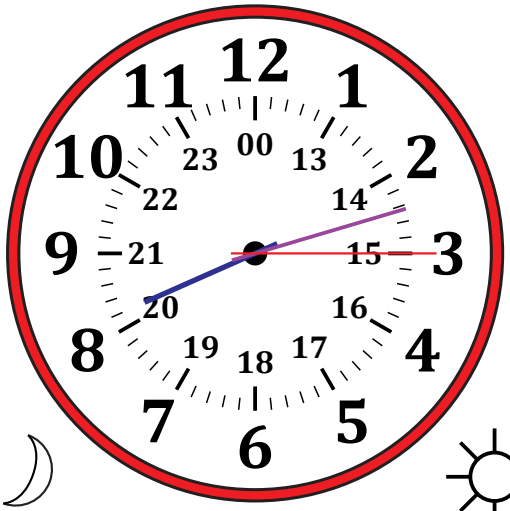

Medianoche Mediodía

08:12:15

4.

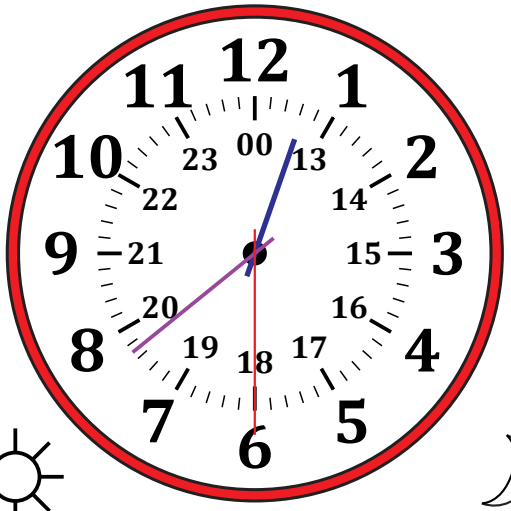

Mediodía Medianoche

12:38:30