Dibujar la Hora en Relojes Analógicos (D)

Nombre: _____ Fecha: _____

Dibuje cada hora en el reloj que tiene encima.

1.

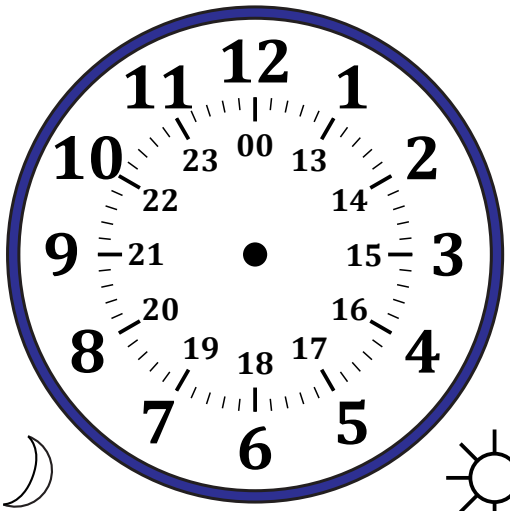

Medianoche Mediodía

11:15

2.

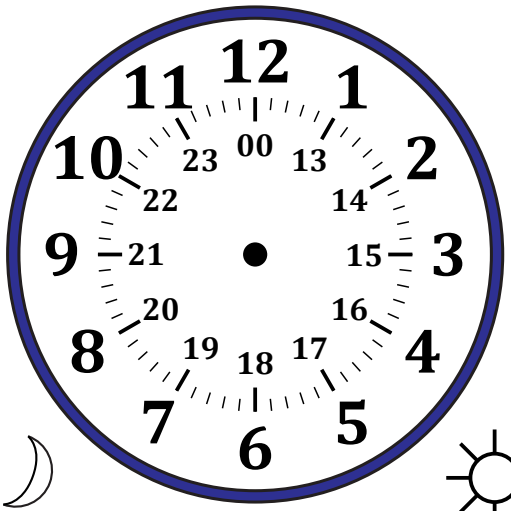

Medianoche Mediodía

05:30

3.

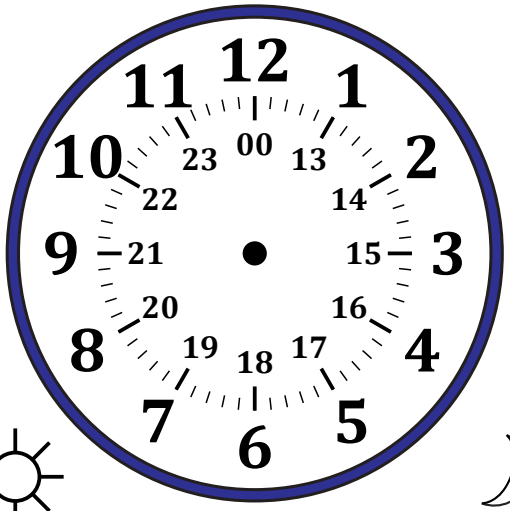

Mediodía Medianoche

19:00

4.

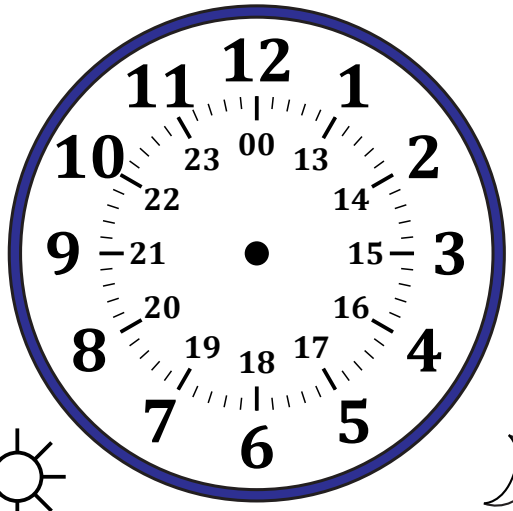

Mediodía Medianoche

14:45

Dibujar la Hora en Relojes Analógicos (D) Respuestas

Nombre: _____ Fecha: _____

Dibuje cada hora en el reloj que tiene encima.

1.

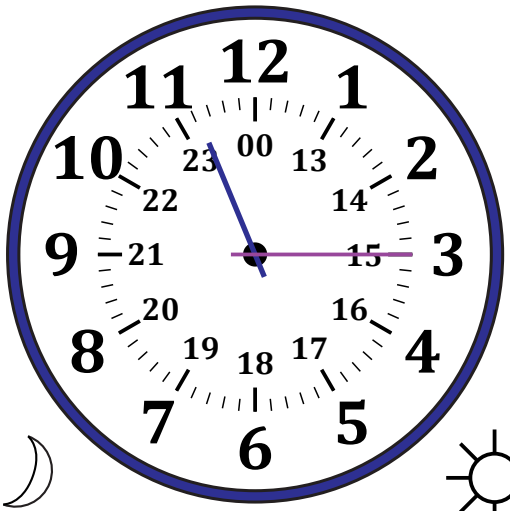

Medianoche Mediodía

11:15

2.

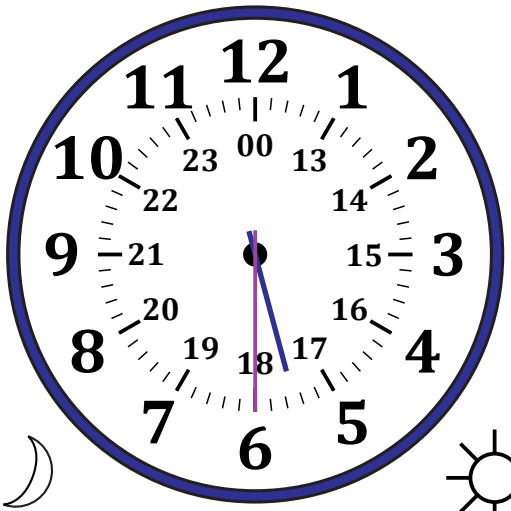

Medianoche Mediodía

05:30

3.

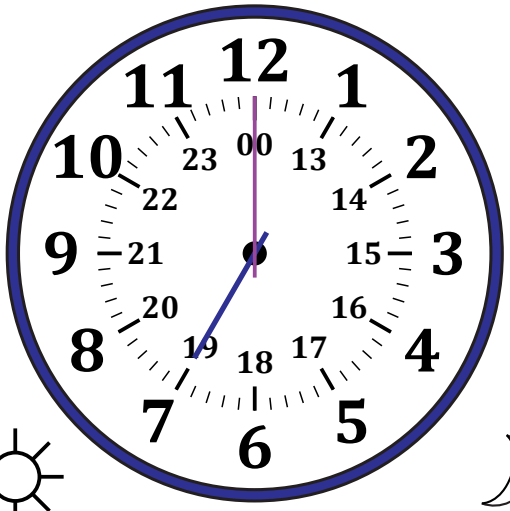

Mediodía Medianoche

19:00

4.

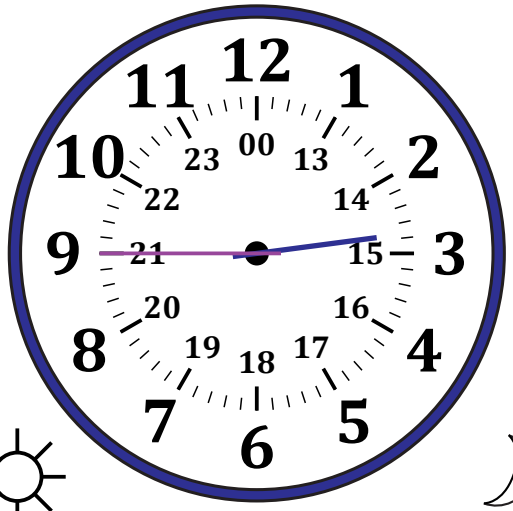

Mediodía Medianoche

14:45