Dibujar la Hora en Relojes Analógicos (F)

Nombre: _____ Fecha: _____

Dibuje cada hora en el reloj que tiene encima.

1.

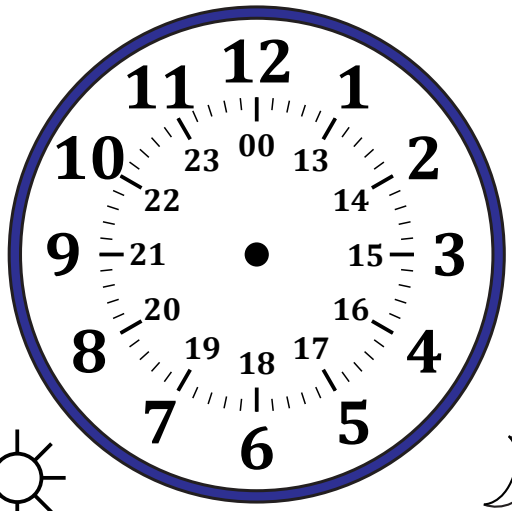

Mediodía Medianoche

21:30

2.

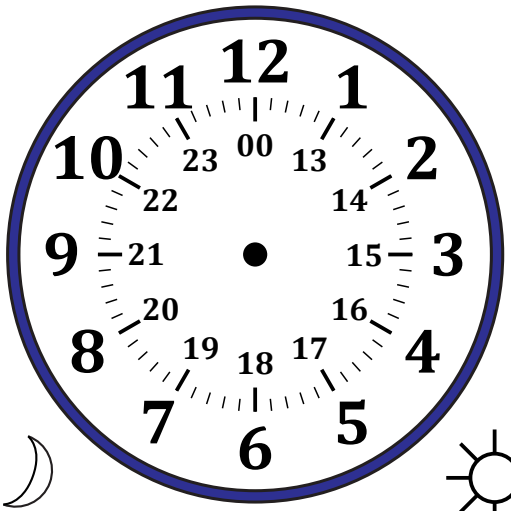

Medianoche Mediodía

08:45

3.

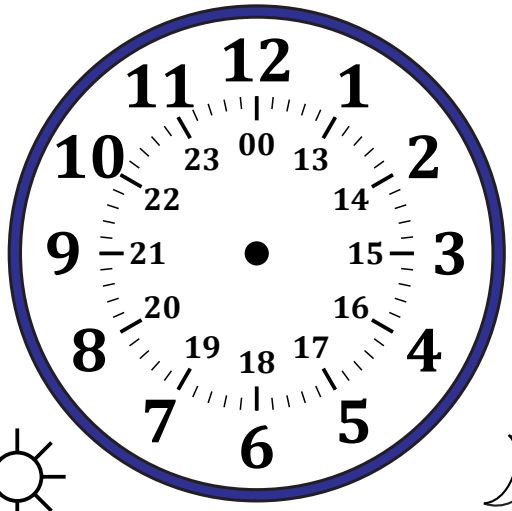

Mediodía Medianoche

14:15

4.

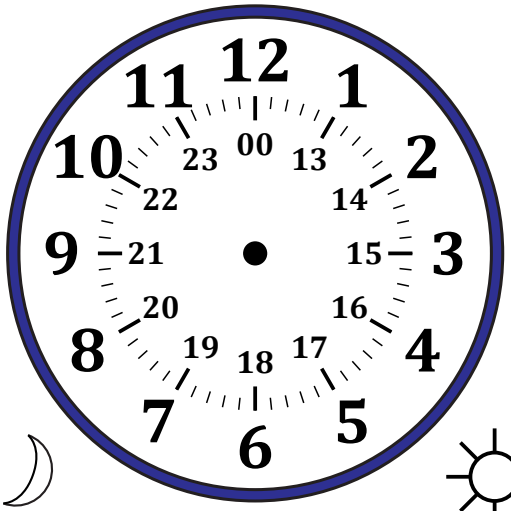

Medianoche Mediodía

01:00

Dibujar la Hora en Relojes Analógicos (F) Respuestas

Nombre: _____ Fecha: _____

Dibuje cada hora en el reloj que tiene encima.

1.

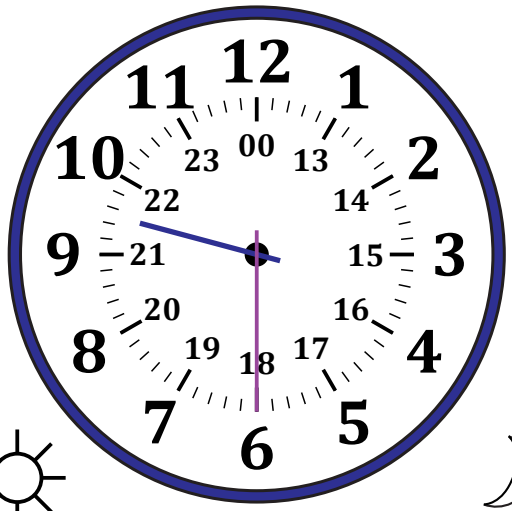

Mediodía Medianoche

21:30

2.

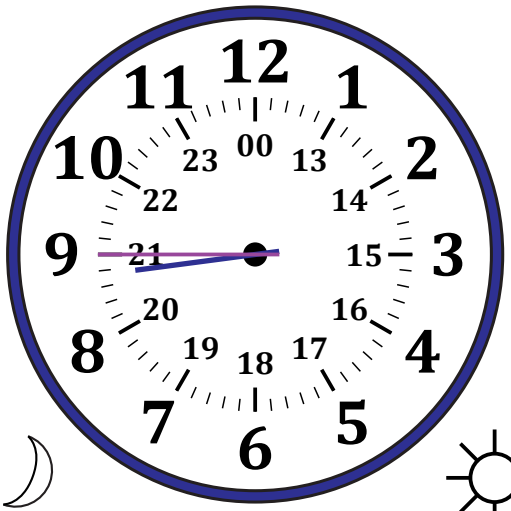

Medianoche Mediodía

08:45

3.

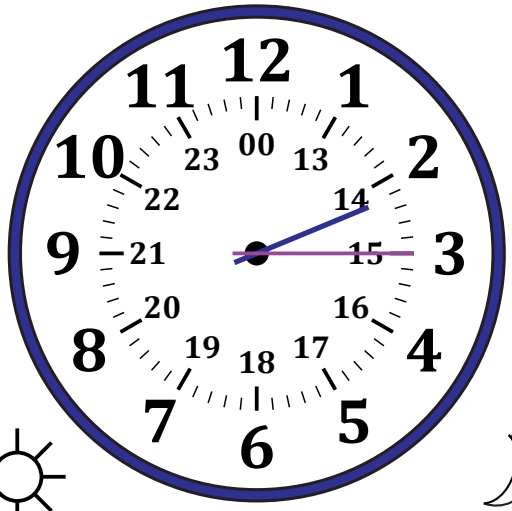

Mediodía Medianoche

14:15

4.

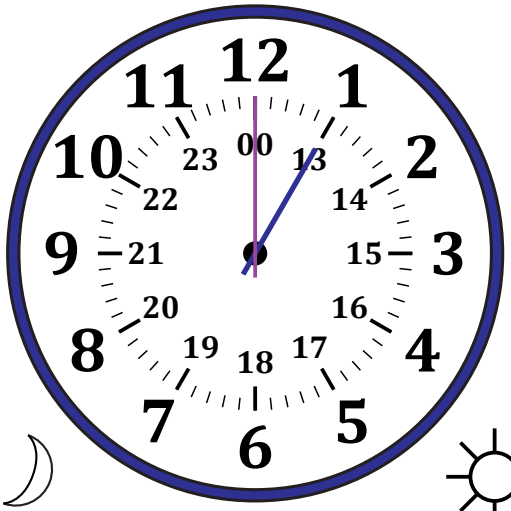

Medianoche Mediodía

01:00