Dibujar la Hora en Relojes Analógicos (I)

Nombre: _____ Fecha: _____

Dibuje cada hora en el reloj que tiene encima.

1.

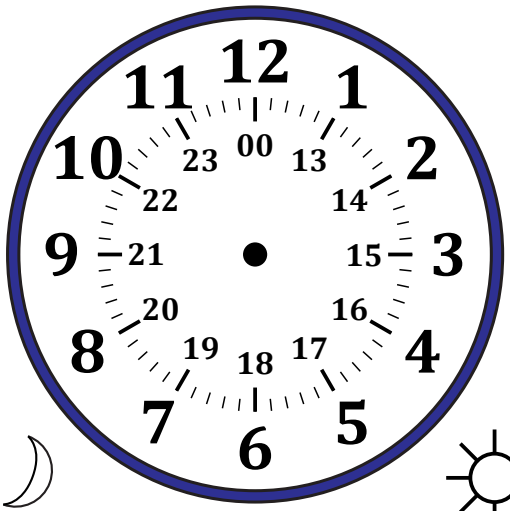

Medianoche Mediodía

01:15

2.

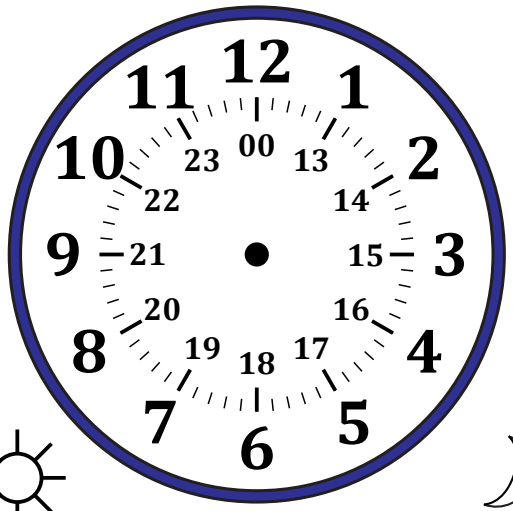

Mediodía Medianoche

18:00

3.

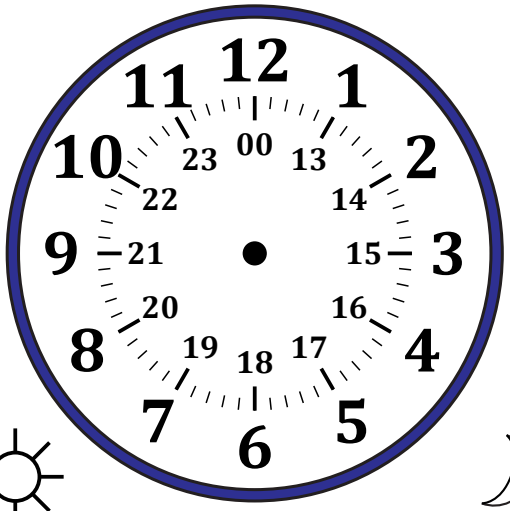

Mediodía Medianoche

15:45

4.

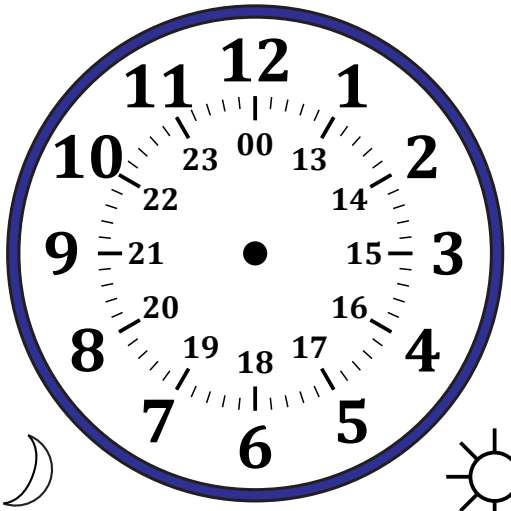

Medianoche Mediodía

06:30

Dibujar la Hora en Relojes Analógicos (I) Respuestas

Nombre: _____ Fecha: _____

Dibuje cada hora en el reloj que tiene encima.

1.

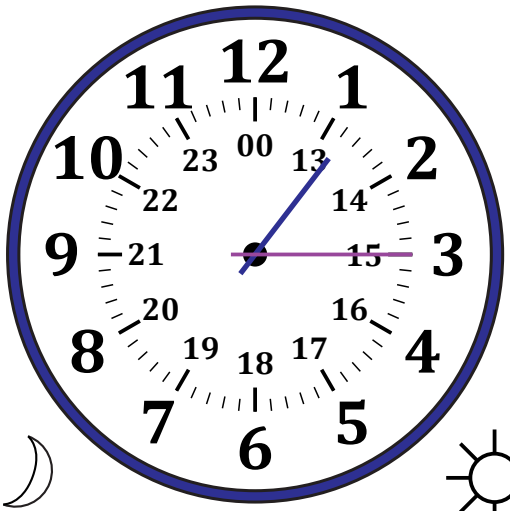

Medianoche Mediodía

01:15

2.

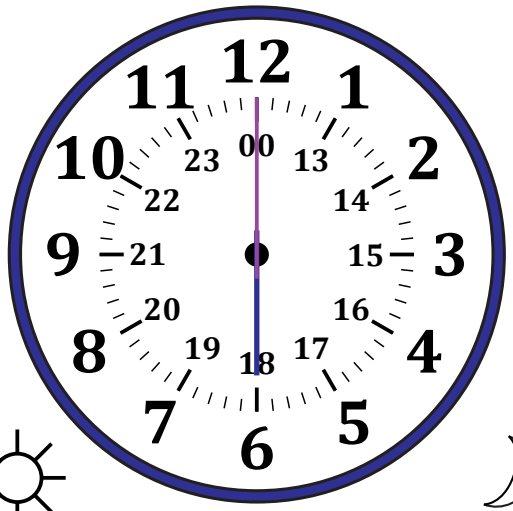

Mediodía Medianoche

18:00

3.

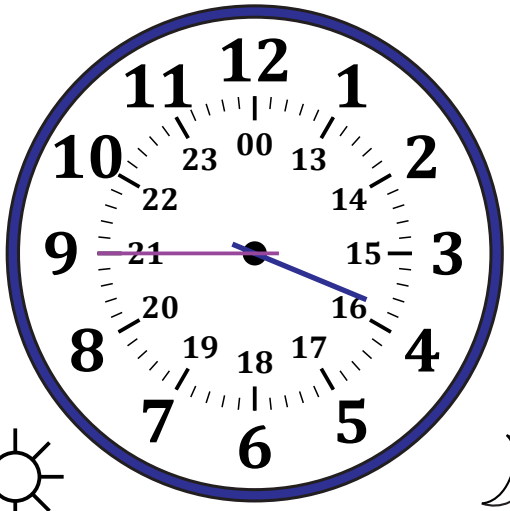

Mediodía Medianoche

15:45

4.

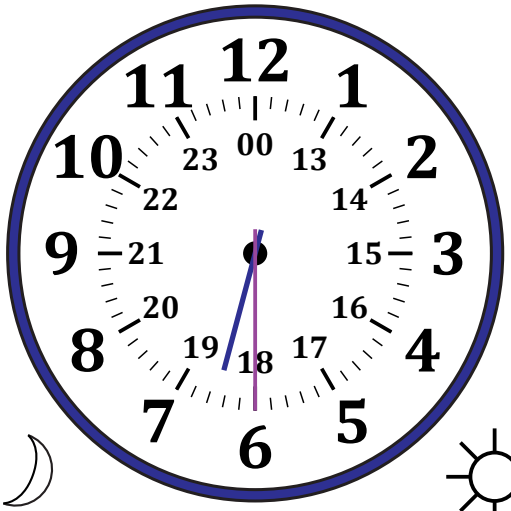

Medianoche Mediodía

06:30