Dibujar la Hora en Relojes Analógicos (J)

Nombre: _____ Fecha: _____

Dibuje cada hora en el reloj que tiene encima.

1.

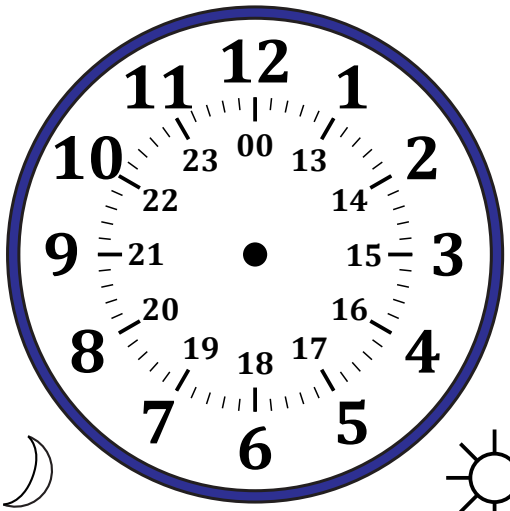

Medianoche Mediodía

09:00

2.

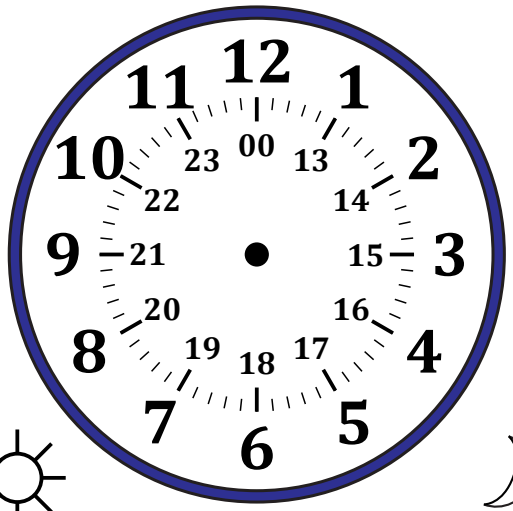

Mediodía Medianoche

23:45

3.

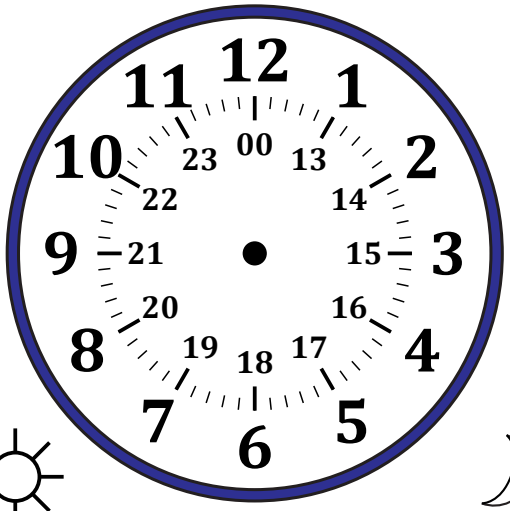

Mediodía Medianoche

15:15

4.

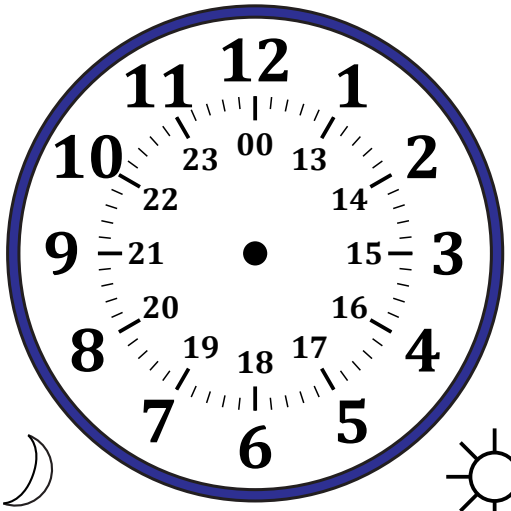

Medianoche Mediodía

04:30

Dibujar la Hora en Relojes Analógicos (J) Respuestas

Nombre: _____ Fecha: _____

Dibuje cada hora en el reloj que tiene encima.

1.

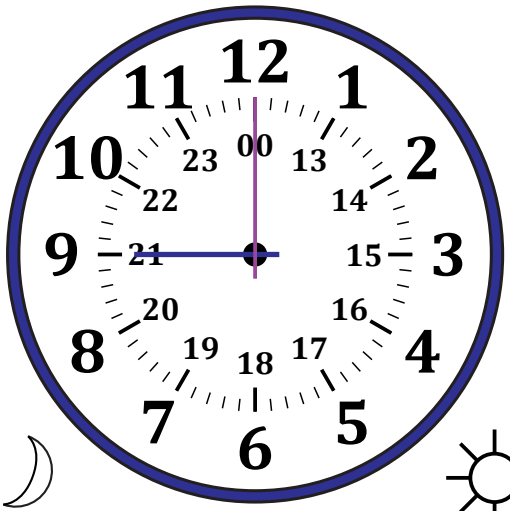

Medianoche Mediodía

09:00

2.

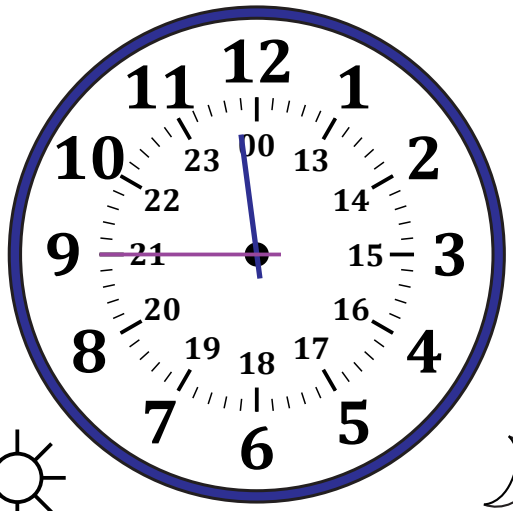

Mediodía Medianoche

23:45

3.

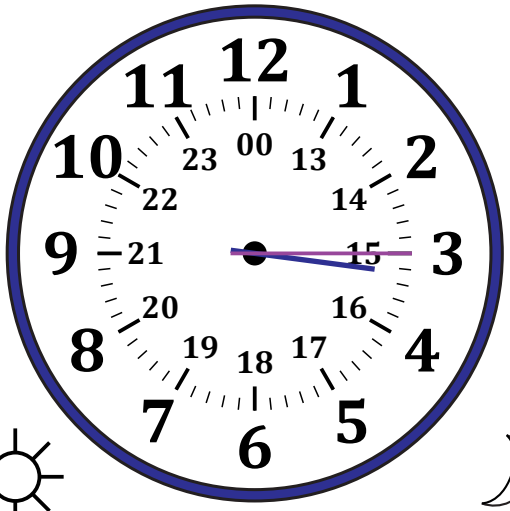

Mediodía Medianoche

15:15

4.

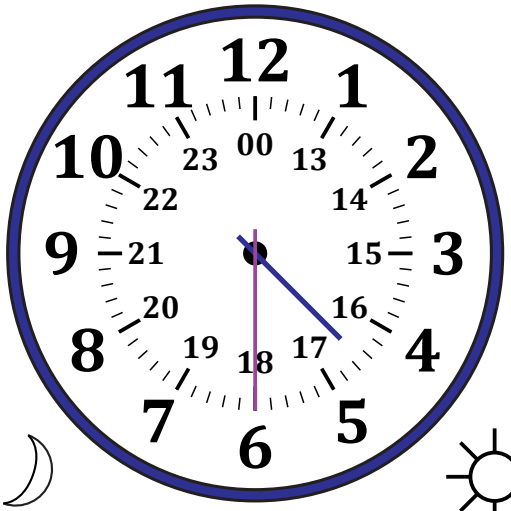

Medianoche Mediodía

04:30