Dibujar la Hora en Relojes Analógicos (A)

Nombre: _____ Fecha: _____

Dibuje cada hora en el reloj que tiene encima.

1.

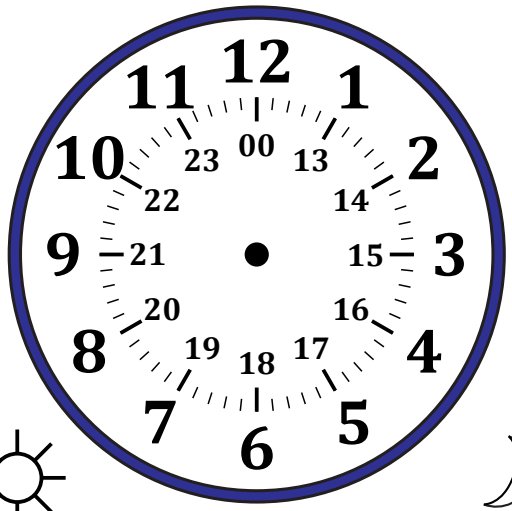

Mediodía Medianoche

14:00

2.

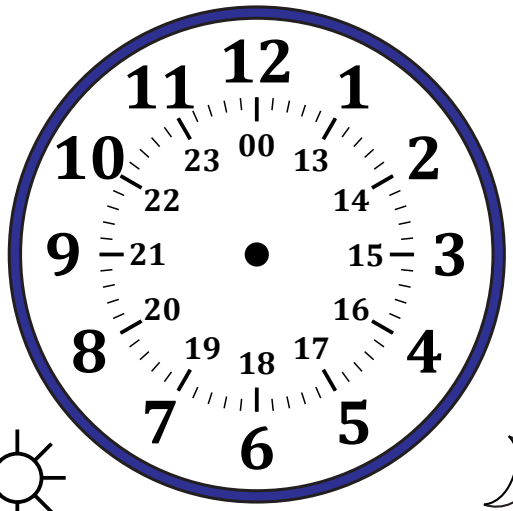

Mediodía Medianoche

23:15

3.

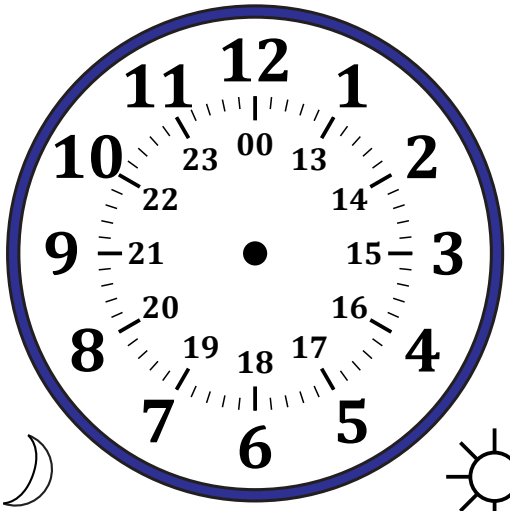

Medianoche Mediodía

03:45

4.

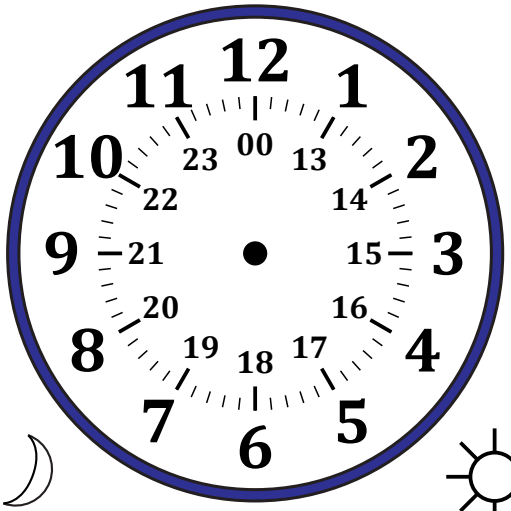

Medianoche Mediodía

07:30

Dibujar la Hora en Relojes Analógicos (A) Respuestas

Nombre: _____ Fecha: _____

Dibuje cada hora en el reloj que tiene encima.

1.

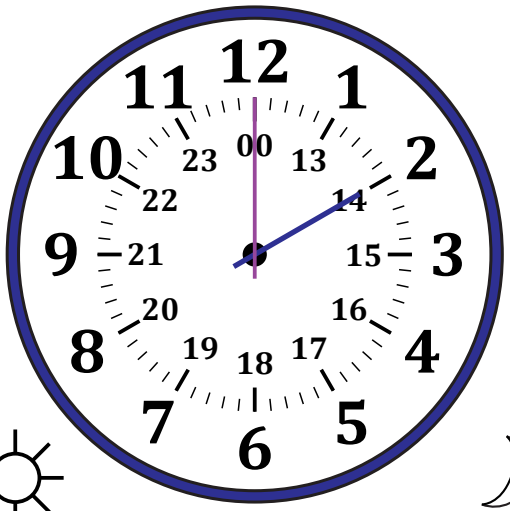

Mediodía Medianoche

14:00

2.

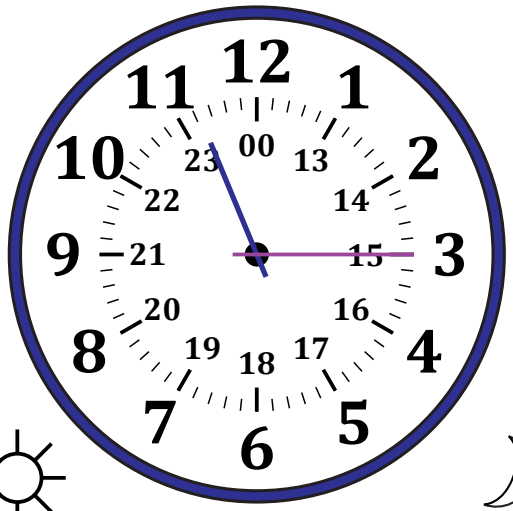

Mediodía Medianoche

23:15

3.

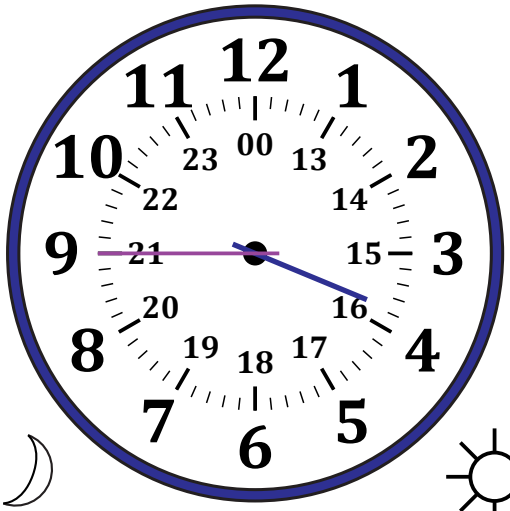

Medianoche Mediodía

03:45

4.

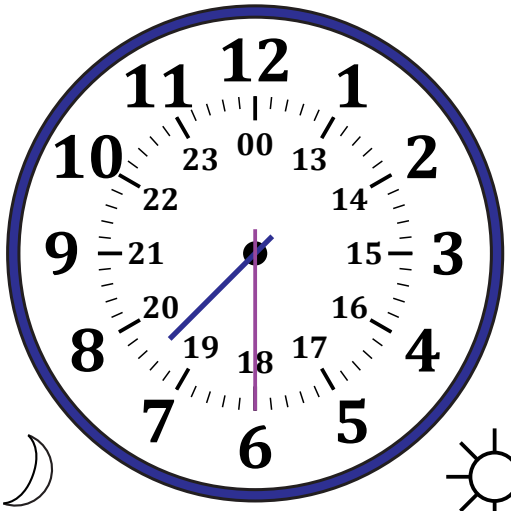

Medianoche Mediodía

07:30

Dibujar la Hora en Relojes Analógicos (B)

Nombre: _____ Fecha: _____

Dibuje cada hora en el reloj que tiene encima.

1.

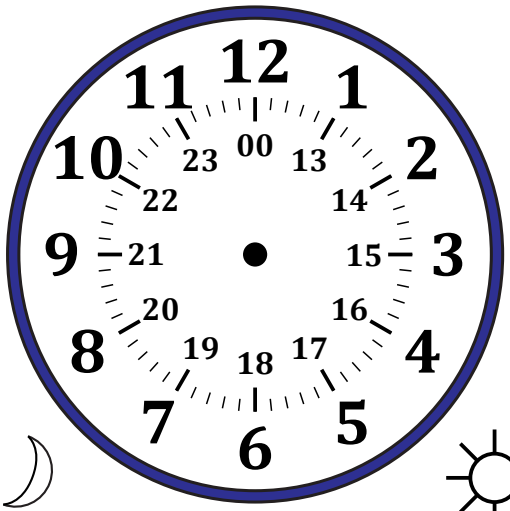

Medianoche Mediodía

08:15

2.

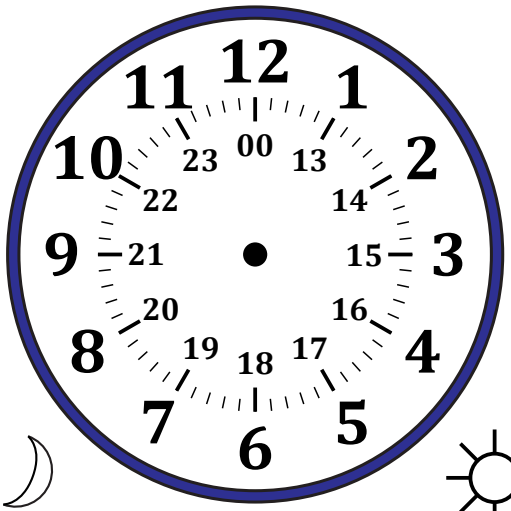

Medianoche Mediodía

02:30

3.

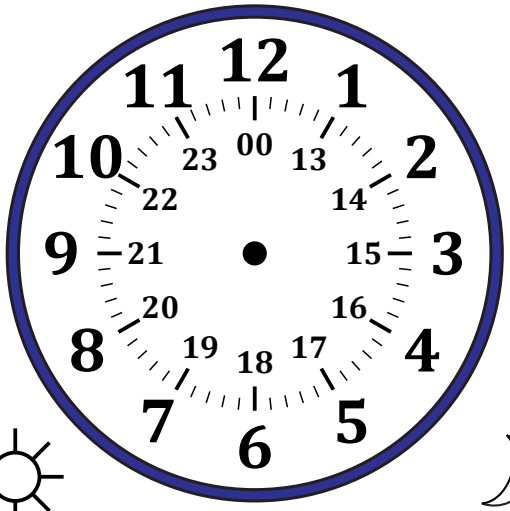

Mediodía Medianoche

18:00

4.

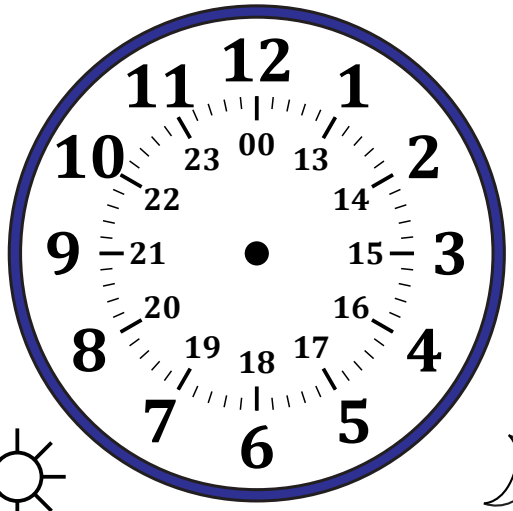

Mediodía Medianoche

14:45

Dibujar la Hora en Relojes Analógicos (B) Respuestas

Nombre: _____ Fecha: _____

Dibuje cada hora en el reloj que tiene encima.

1.

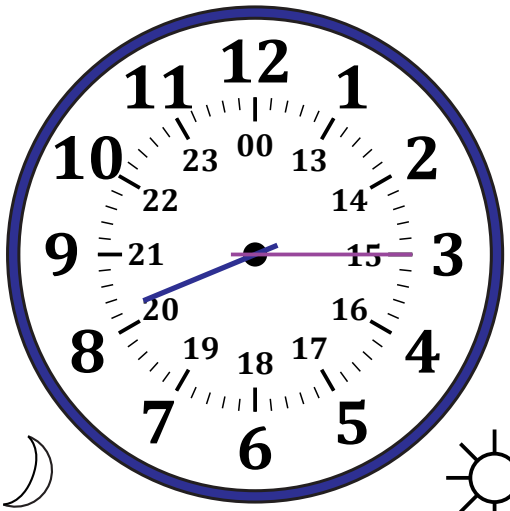

Medianoche Mediodía

08:15

2.

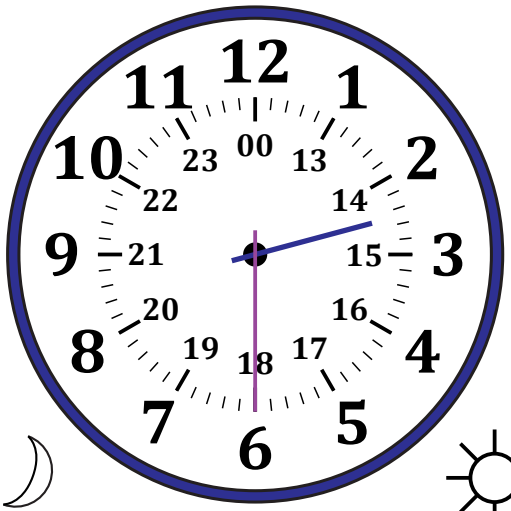

Medianoche Mediodía

02:30

3.

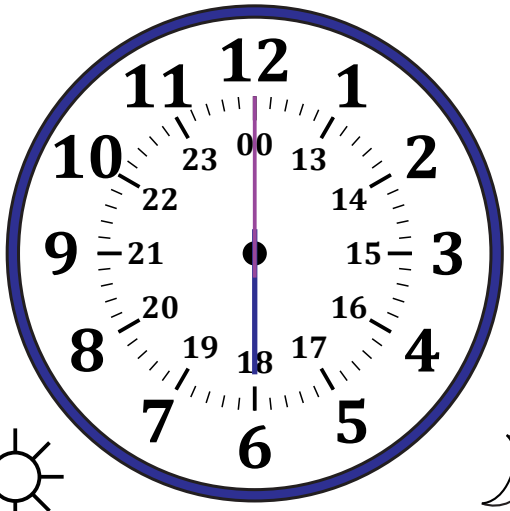

Mediodía Medianoche

18:00

4.

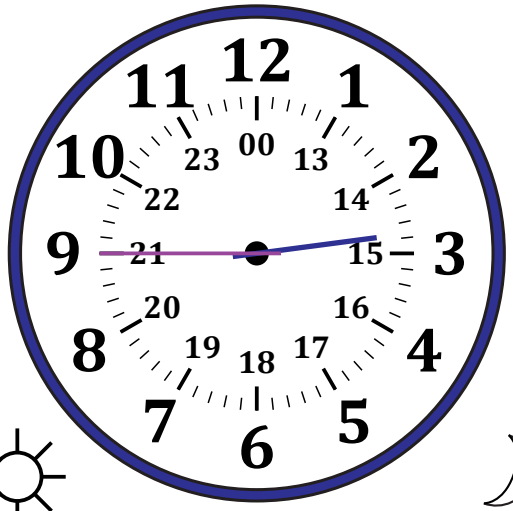

Mediodía Medianoche

14:45

Dibujar la Hora en Relojes Analógicos (C)

Nombre: _____ Fecha: _____

Dibuje cada hora en el reloj que tiene encima.

1.

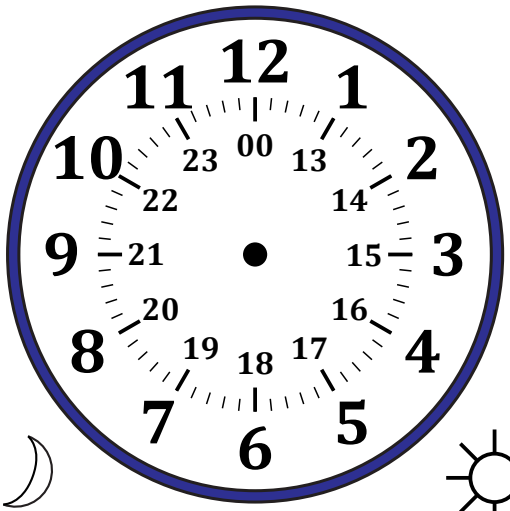

Medianoche Mediodía

04:45

2.

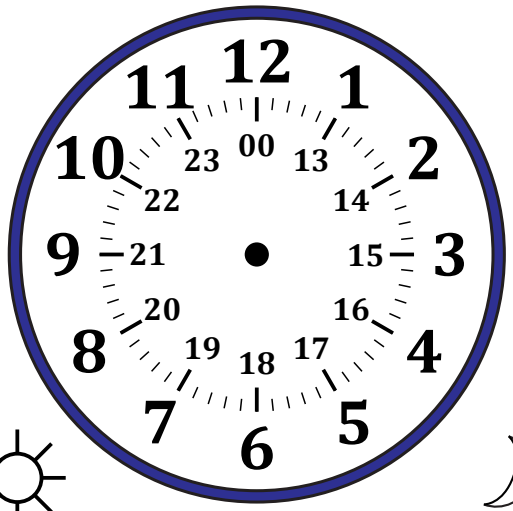

Mediodía Medianoche

17:00

3.

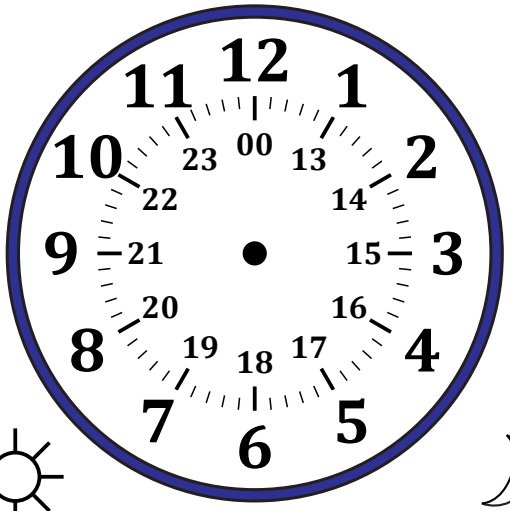

Mediodía Medianoche

18:15

4.

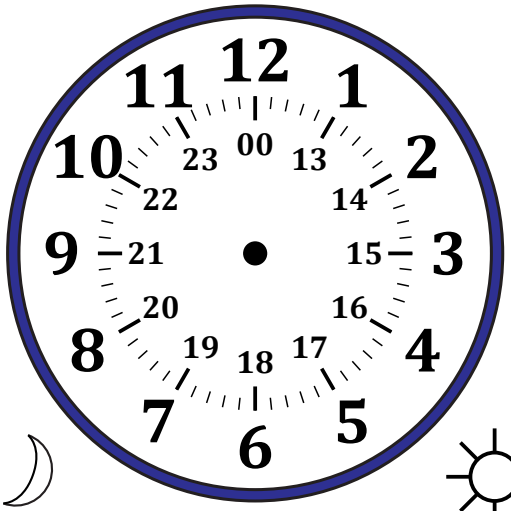

Medianoche Mediodía

07:30

Dibujar la Hora en Relojes Analógicos (C) Respuestas

Nombre: _____ Fecha: _____

Dibuje cada hora en el reloj que tiene encima.

1.

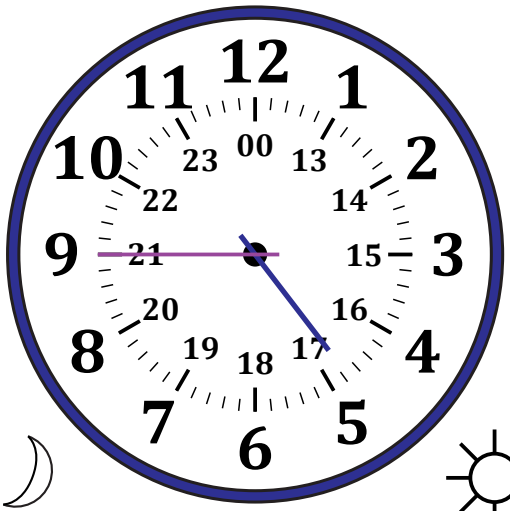

Medianoche Mediodía

04:45

2.

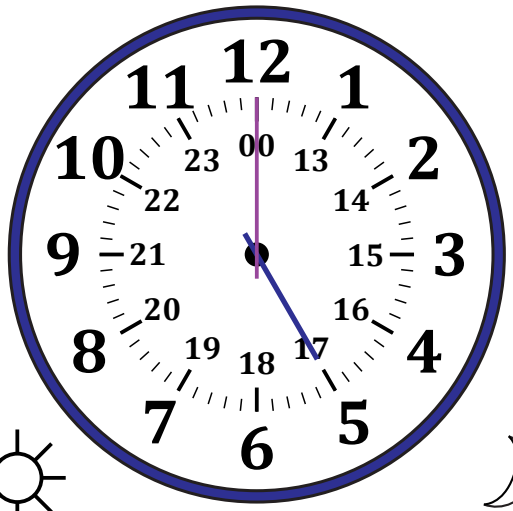

Mediodía Medianoche

17:00

3.

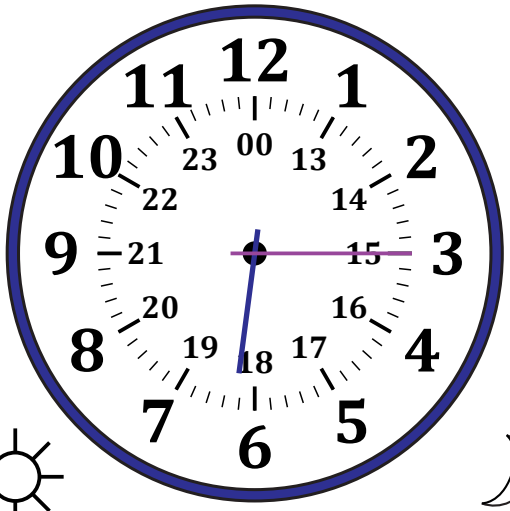

Mediodía Medianoche

18:15

4.

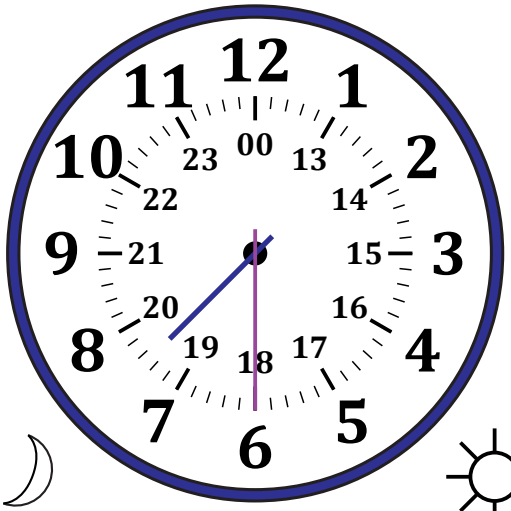

Medianoche Mediodía

07:30

Dibujar la Hora en Relojes Analógicos (D)

Nombre: _____ Fecha: _____

Dibuje cada hora en el reloj que tiene encima.

1.

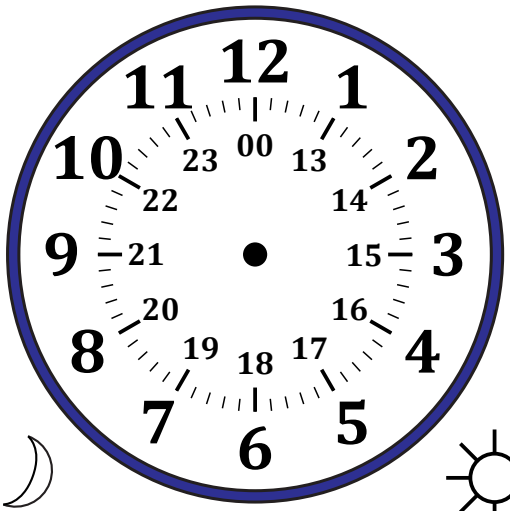

Medianoche Mediodía

11:15

2.

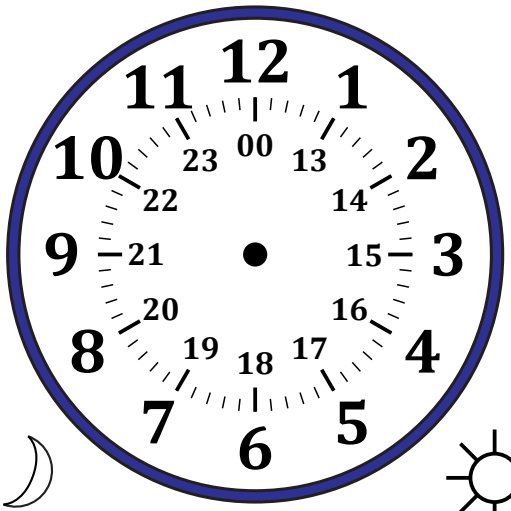

Medianoche Mediodía

05:30

3.

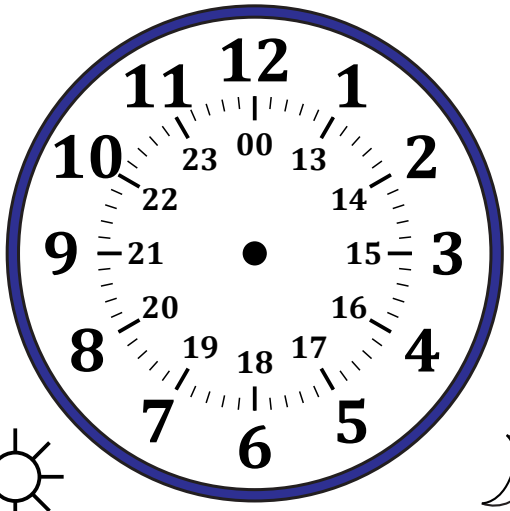

Mediodía Medianoche

19:00

4.

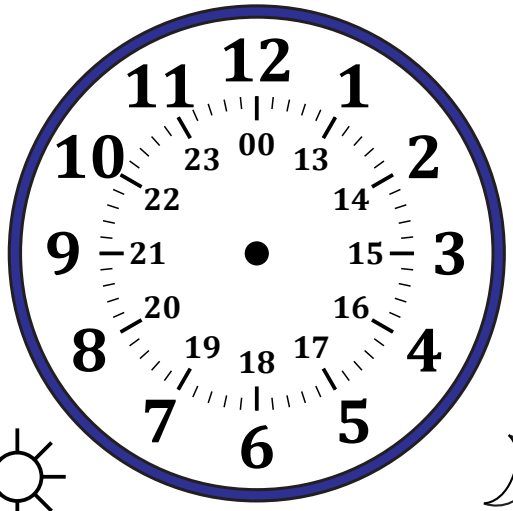

Mediodía Medianoche

14:45

Dibujar la Hora en Relojes Analógicos (D) Respuestas

Nombre: _____ Fecha: _____

Dibuje cada hora en el reloj que tiene encima.

1.

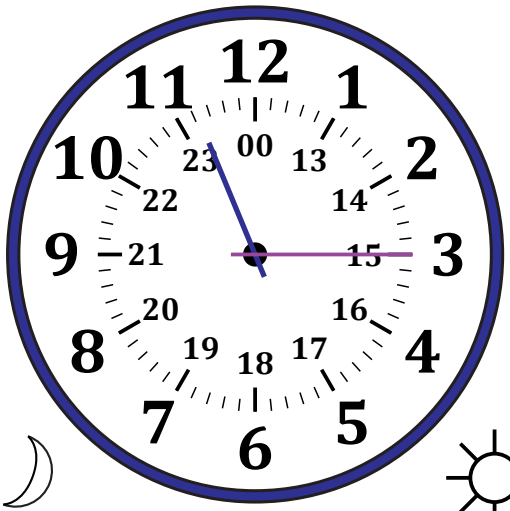

Medianoche Mediodía

11:15

2.

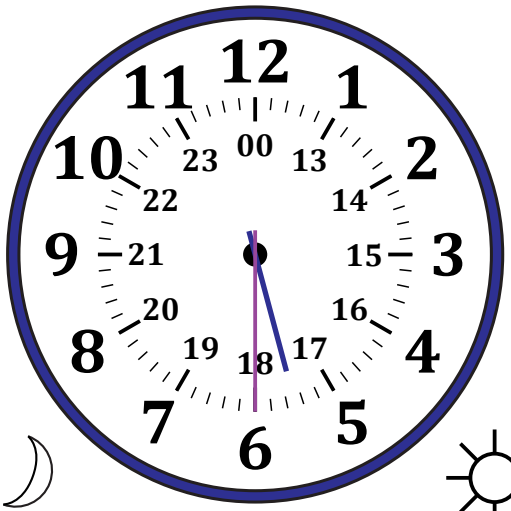

Medianoche Mediodía

05:30

3.

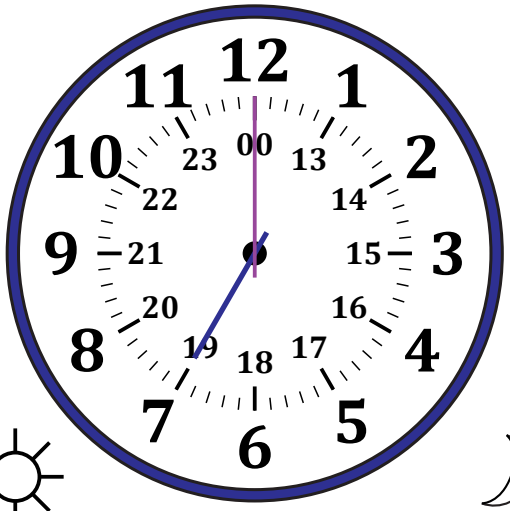

Mediodía Medianoche

19:00

4.

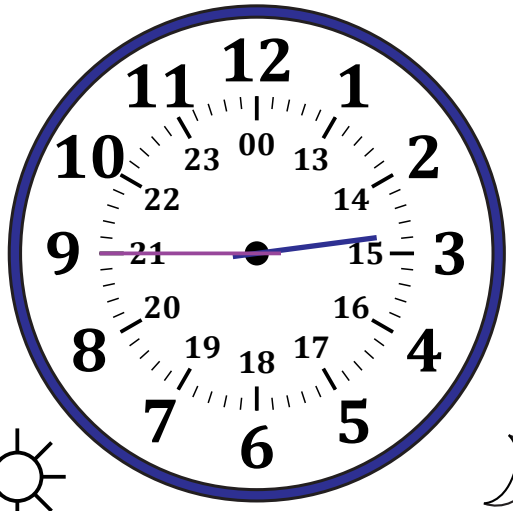

Mediodía Medianoche

14:45

Dibujar la Hora en Relojes Analógicos (E)

Nombre: _____ Fecha: _____

Dibuje cada hora en el reloj que tiene encima.

1.

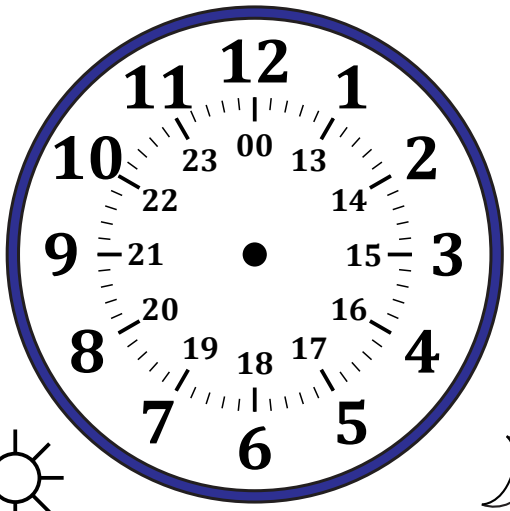

Mediodía Medianoche

22:45

2.

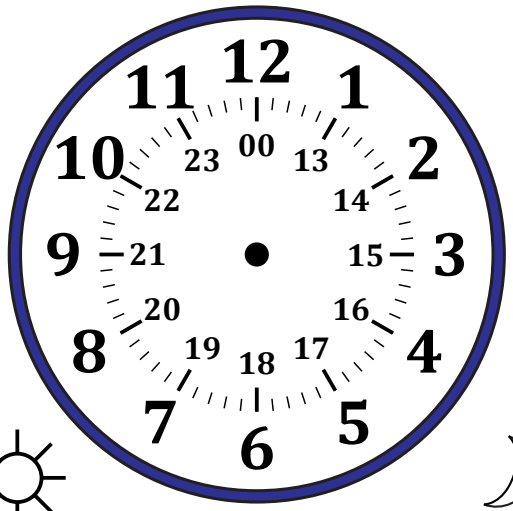

Mediodía Medianoche

13:30

3.

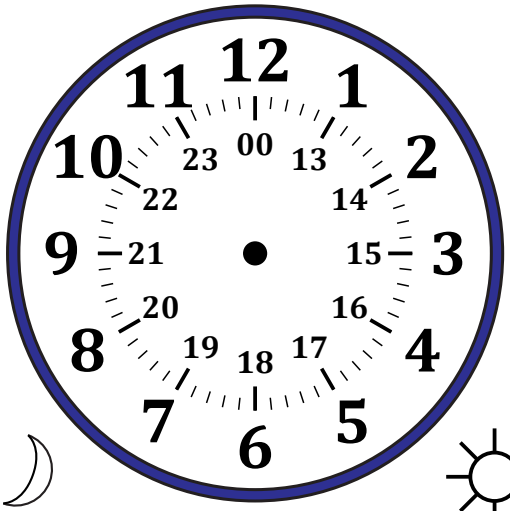

Medianoche Mediodía

03:15

4.

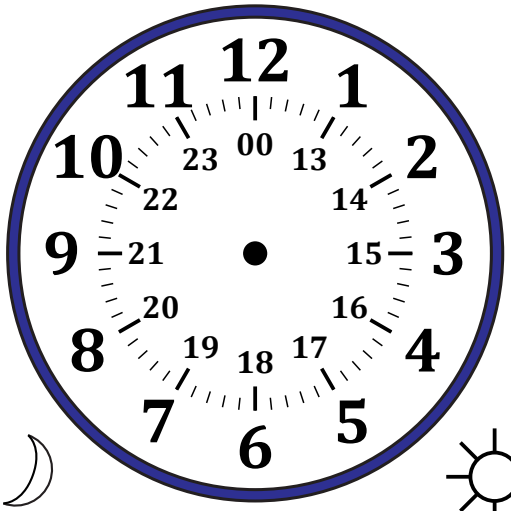

Medianoche Mediodía

06:00

Dibujar la Hora en Relojes Analógicos (E) Respuestas

Nombre: _____ Fecha: _____

Dibuje cada hora en el reloj que tiene encima.

1.

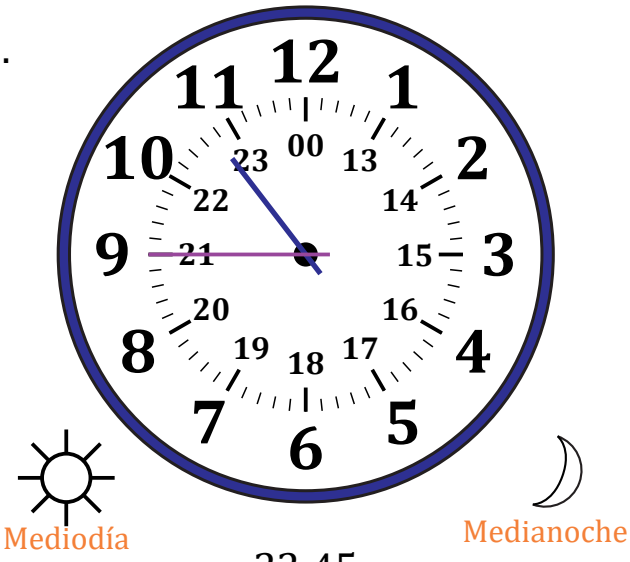

22:45

2.

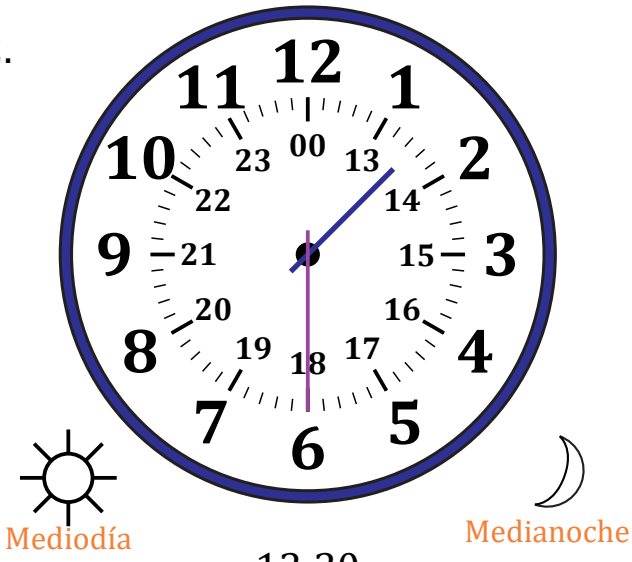

13:30

3.

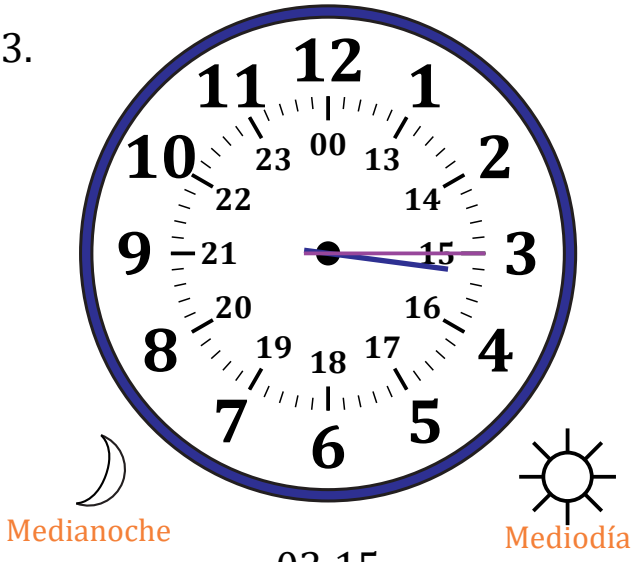

03:15

4.

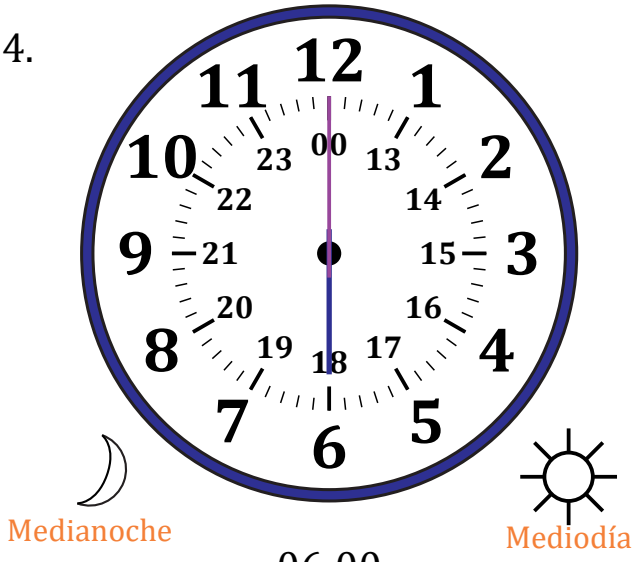

06:00

Dibujar la Hora en Relojes Analógicos (F)

Nombre: _____ Fecha: _____

Dibuje cada hora en el reloj que tiene encima.

1.

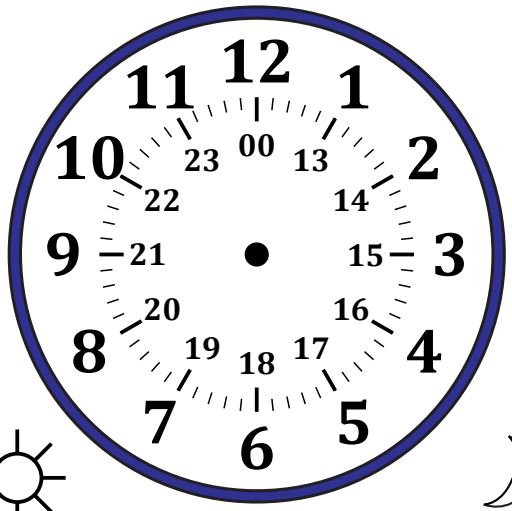

Mediodía Medianoche

21:30

2.

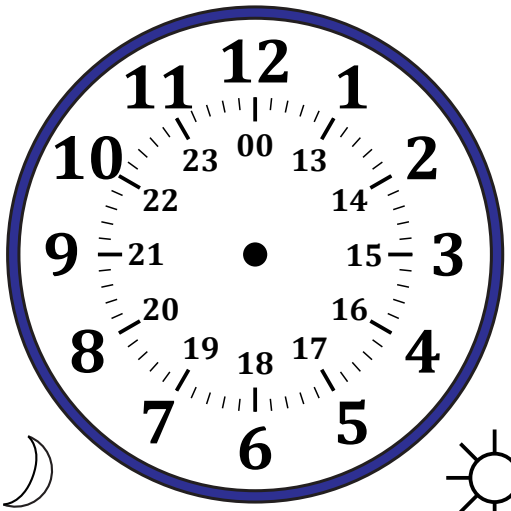

Medianoche Mediodía

08:45

3.

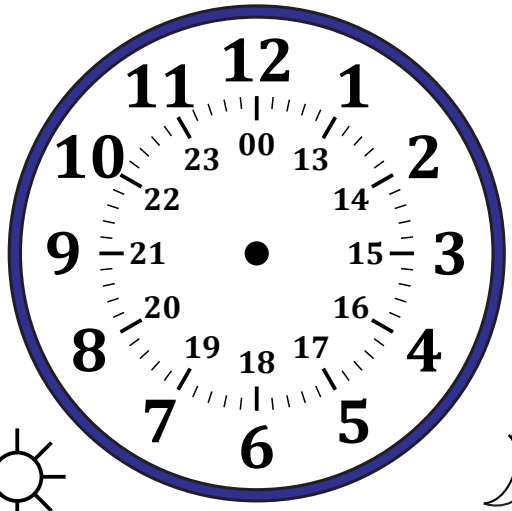

Mediodía Medianoche

14:15

4.

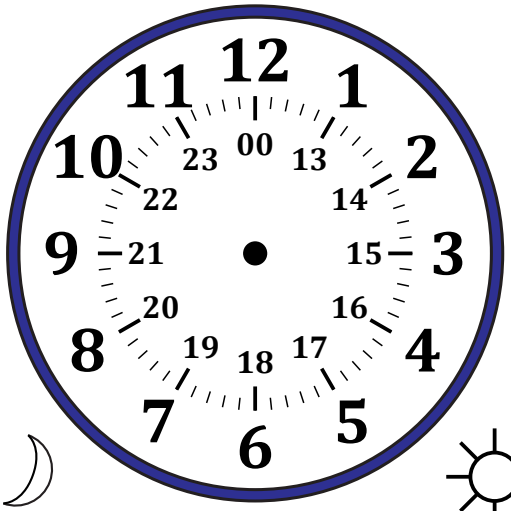

Medianoche Mediodía

01:00

Dibujar la Hora en Relojes Analógicos (F) Respuestas

Nombre: _____ Fecha: _____

Dibuje cada hora en el reloj que tiene encima.

1.

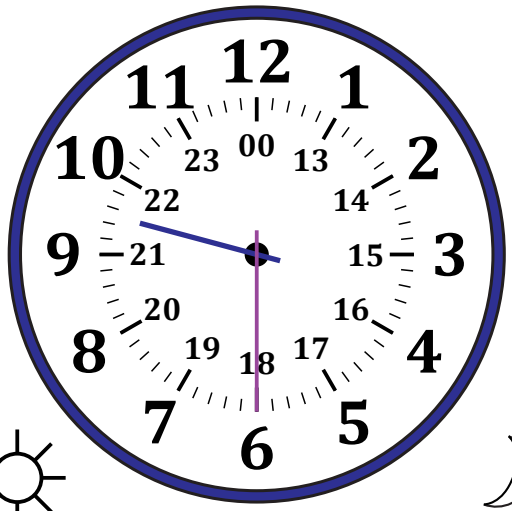

Mediodía Medianoche

21:30

2.

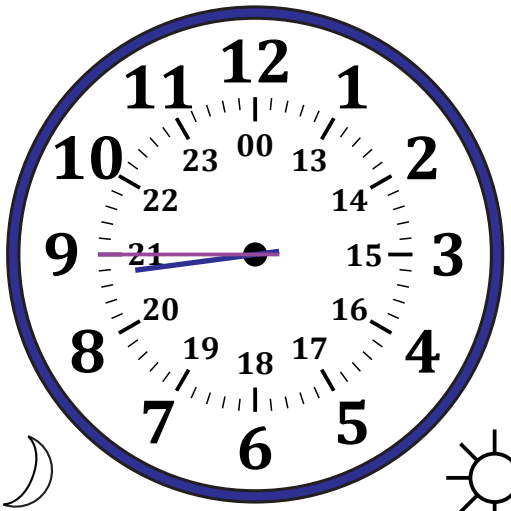

Medianoche Mediodía

08:45

3.

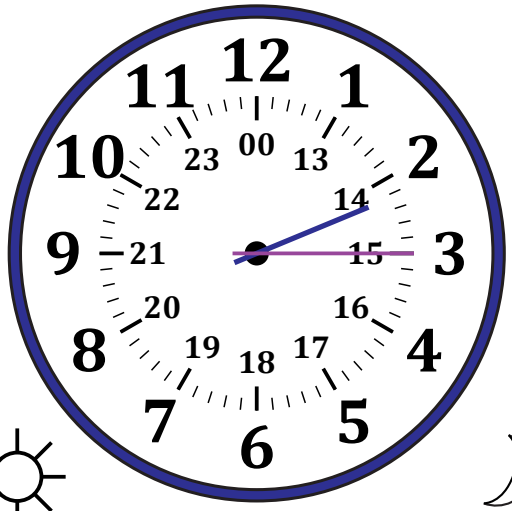

Mediodía Medianoche

14:15

4.

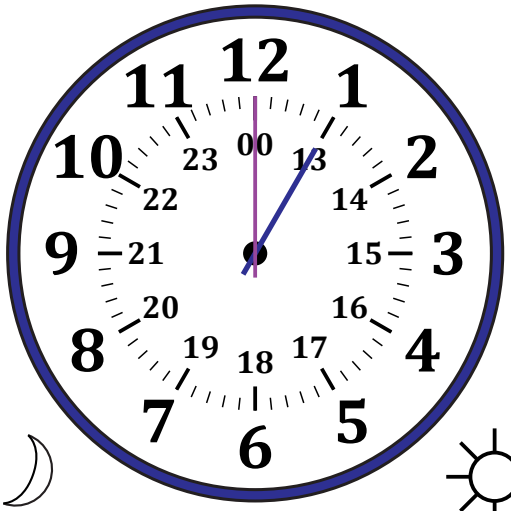

Medianoche Mediodía

01:00

Dibujar la Hora en Relojes Analógicos (G)

Nombre: _____ Fecha: _____

Dibuje cada hora en el reloj que tiene encima.

1.

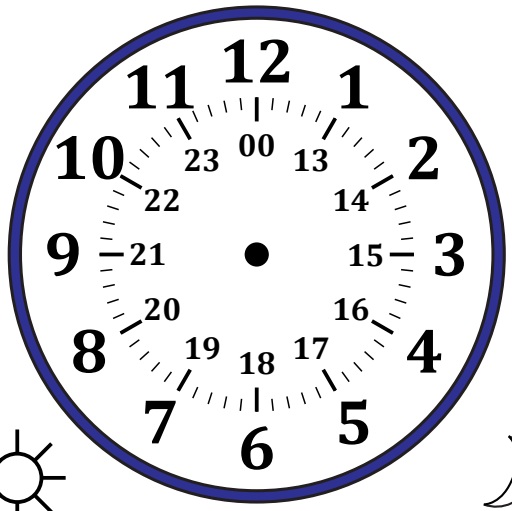

Mediodía Medianoche

13:15

2.

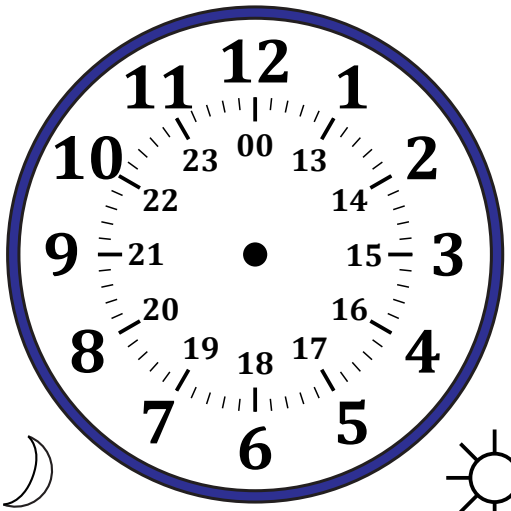

Medianoche Mediodía

10:30

3.

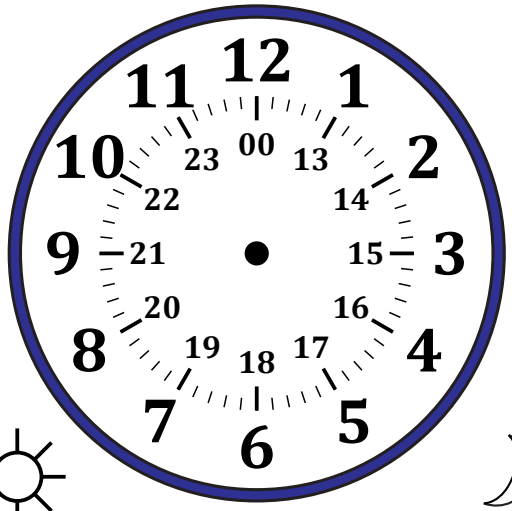

Mediodía Medianoche

18:00

4.

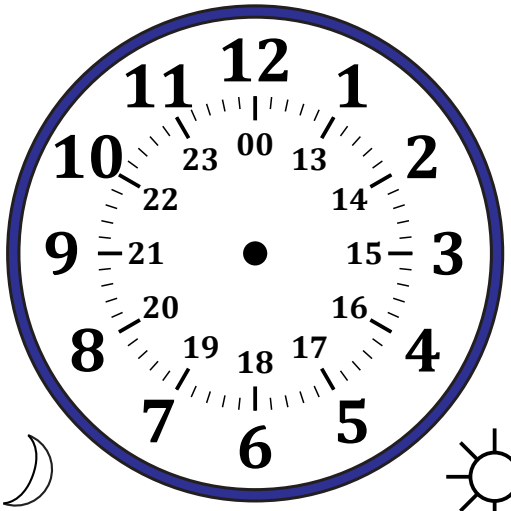

Medianoche Mediodía

04:45

Dibujar la Hora en Relojes Analógicos (G) Respuestas

Nombre: _____ Fecha: _____

Dibuje cada hora en el reloj que tiene encima.

1.

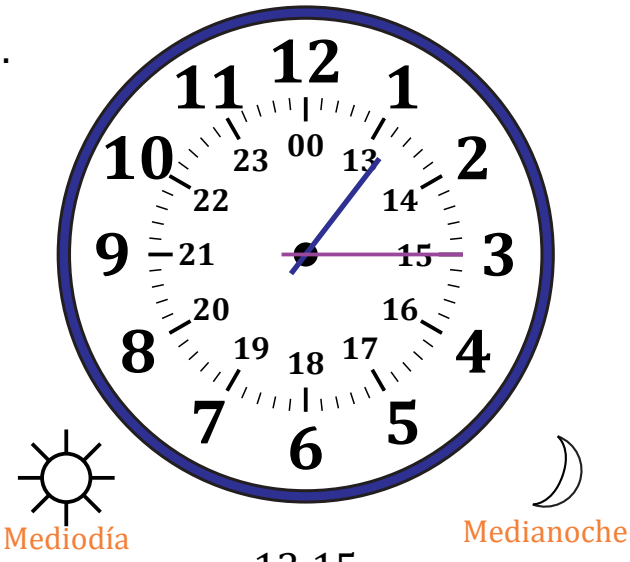

13:15

2.

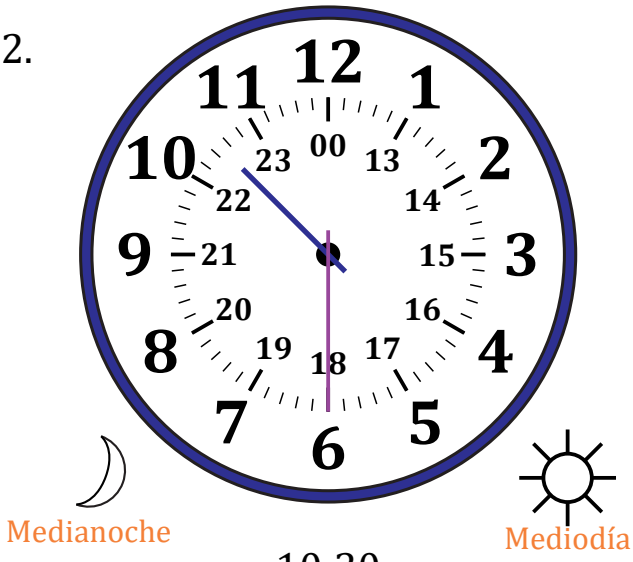

10:30

3.

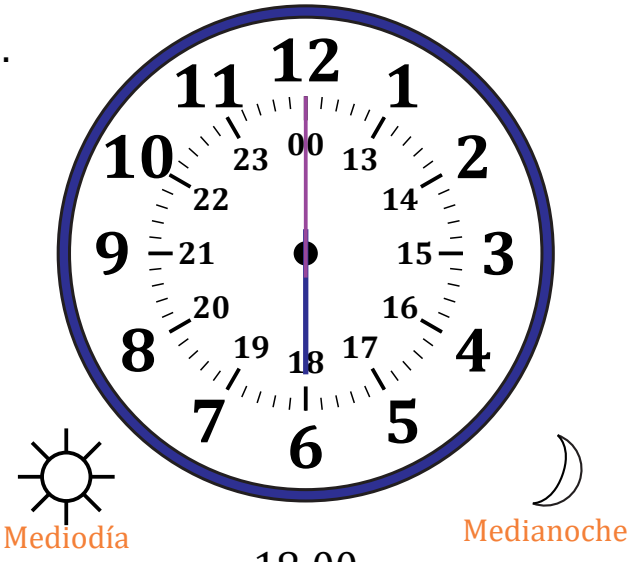

18:00

4.

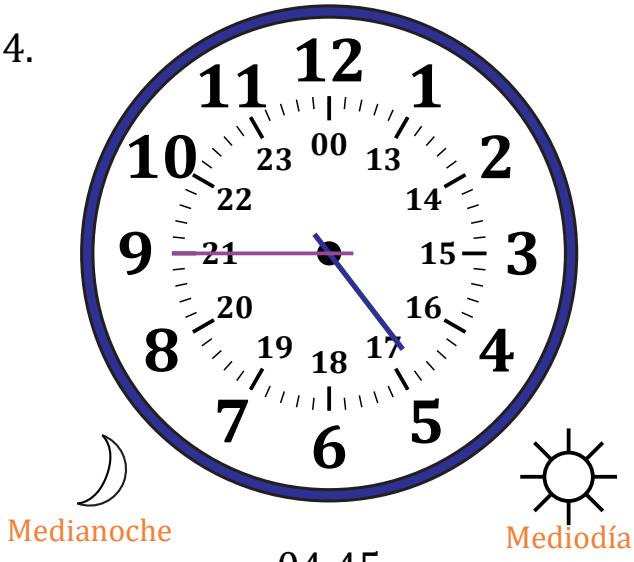

04:45

Dibujar la Hora en Relojes Analógicos (H)

Nombre: _____ Fecha: _____

Dibuje cada hora en el reloj que tiene encima.

1.

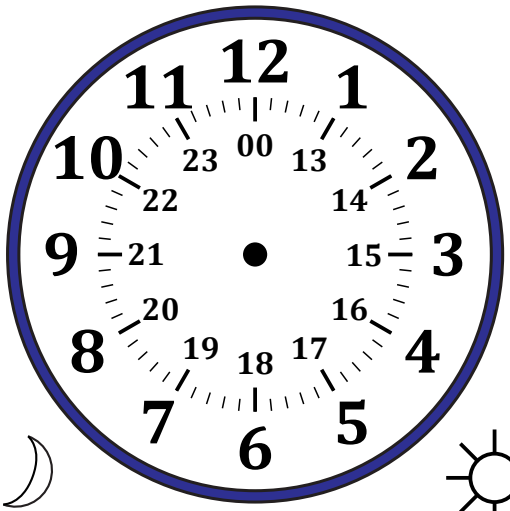

Medianoche Mediodía

05:30

2.

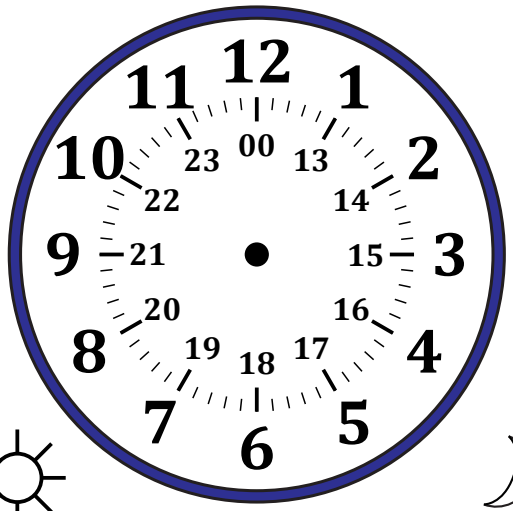

Mediodía Medianoche

20:15

3.

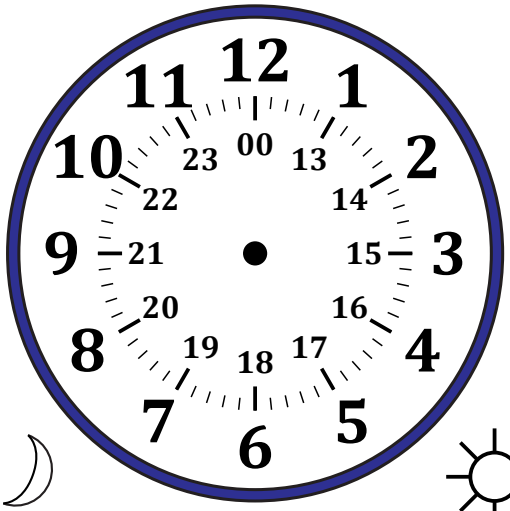

Medianoche Mediodía

07:45

4.

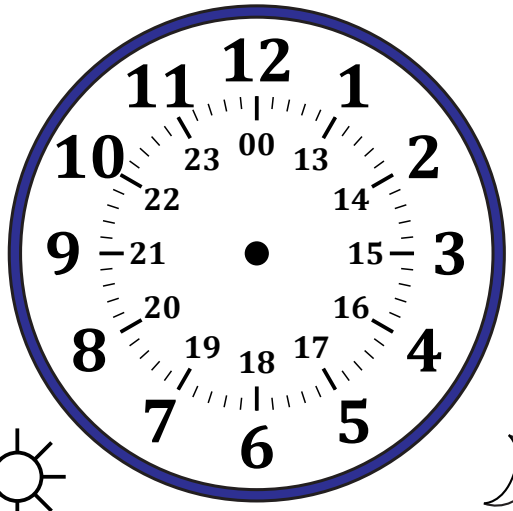

Mediodía Medianoche

14:00

Dibujar la Hora en Relojes Analógicos (H) Respuestas

Nombre: _____ Fecha: _____

Dibuje cada hora en el reloj que tiene encima.

1.

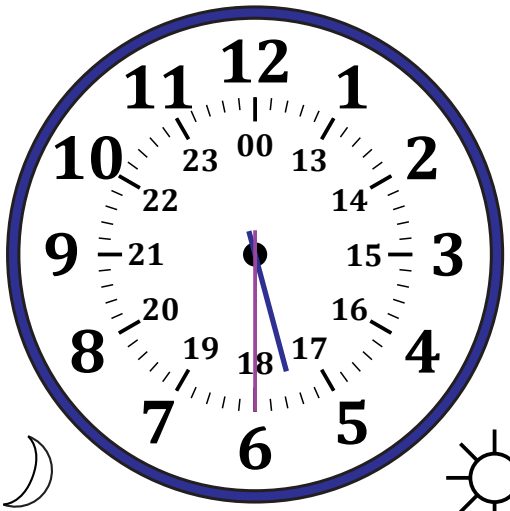

Medianoche Mediodía

05:30

2.

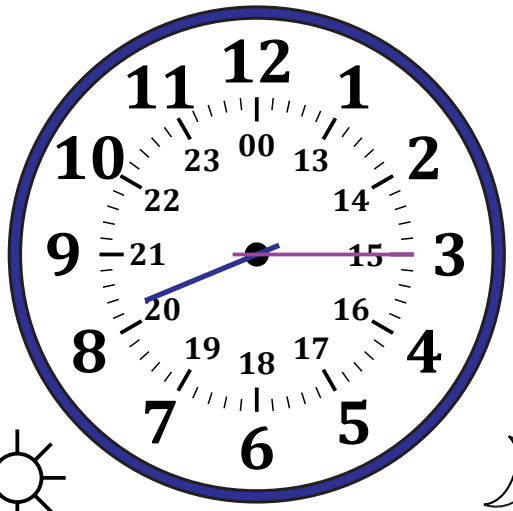

Mediodía Medianoche

20:15

3.

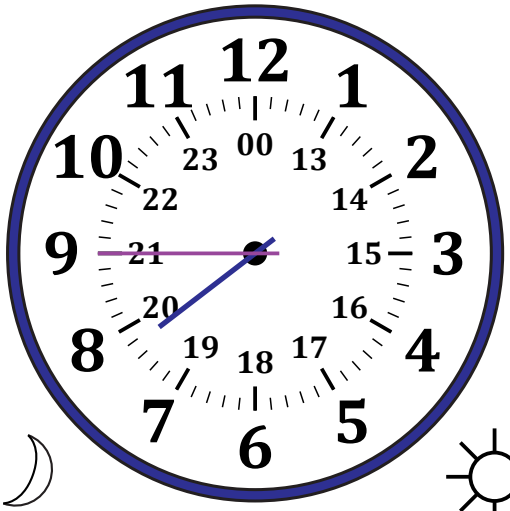

Medianoche Mediodía

07:45

4.

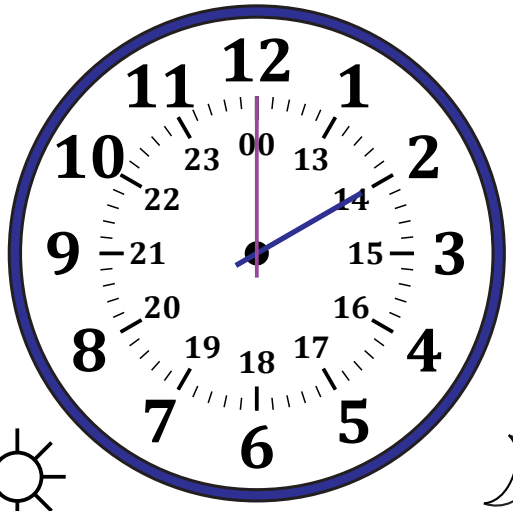

Mediodía Medianoche

14:00

Dibujar la Hora en Relojes Analógicos (I)

Nombre: _____ Fecha: _____

Dibuje cada hora en el reloj que tiene encima.

1.

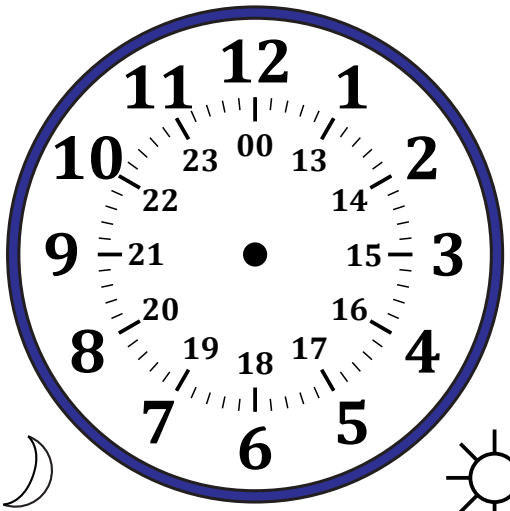

Medianoche Mediodía

01:15

2.

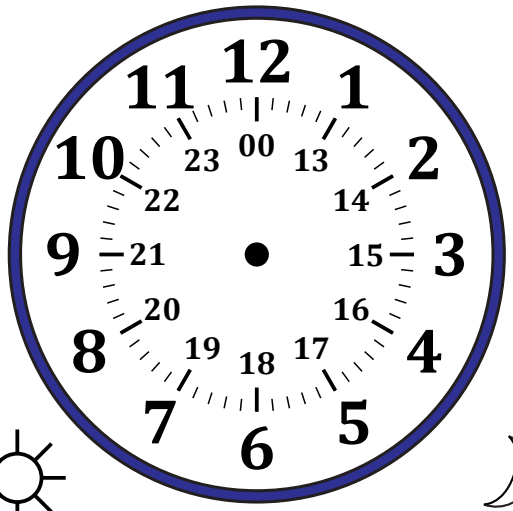

Mediodía Medianoche

18:00

3.

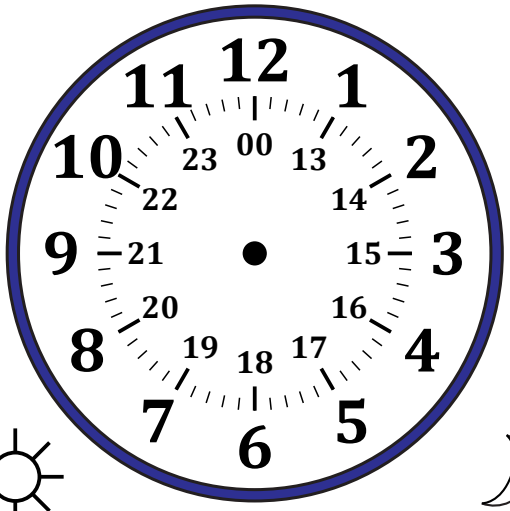

Mediodía Medianoche

15:45

4.

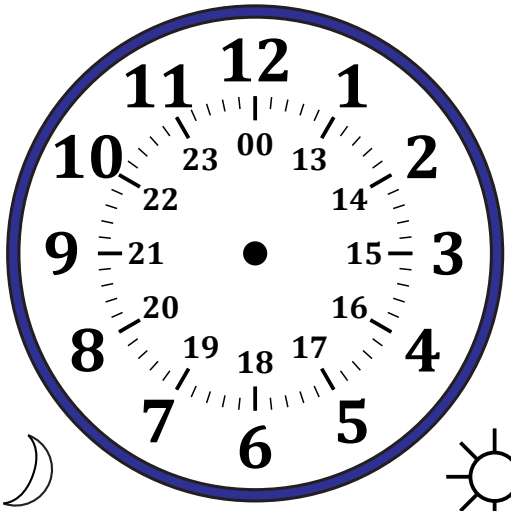

Medianoche Mediodía

06:30

Dibujar la Hora en Relojes Analógicos (I) Respuestas

Nombre: _____ Fecha: _____

Dibuje cada hora en el reloj que tiene encima.

1.

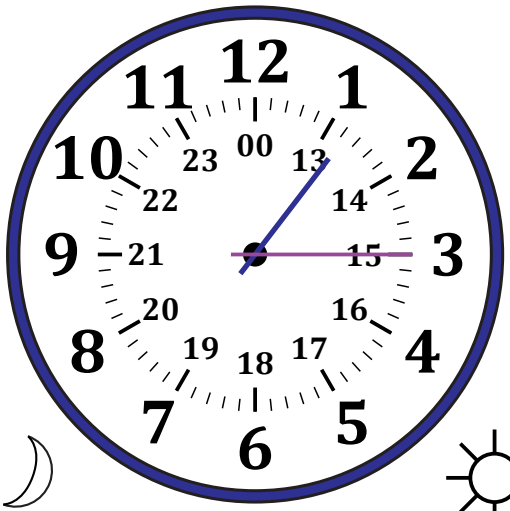

Medianoche Mediodía

01:15

2.

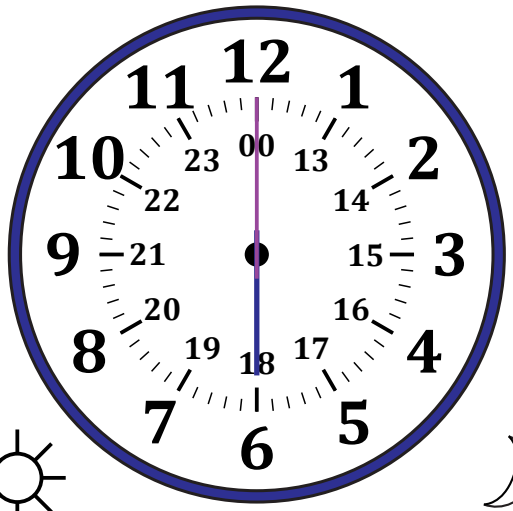

Mediodía Medianoche

18:00

3.

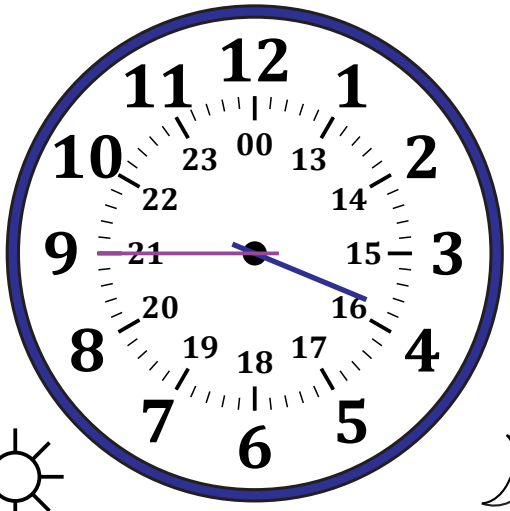

Mediodía Medianoche

15:45

4.

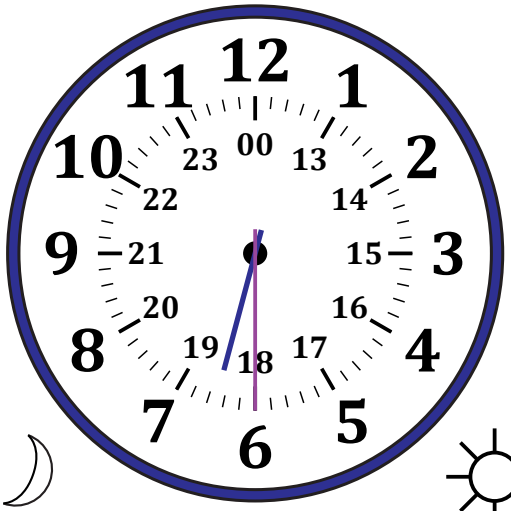

Medianoche Mediodía

06:30

Dibujar la Hora en Relojes Analógicos (J)

Nombre: _____ Fecha: _____

Dibuje cada hora en el reloj que tiene encima.

1.

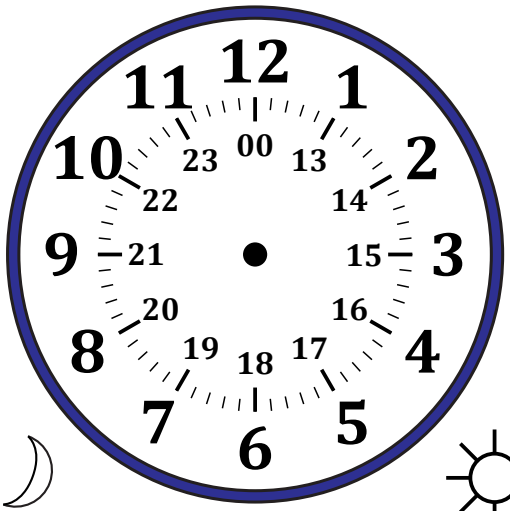

Medianoche Mediodía

09:00

2.

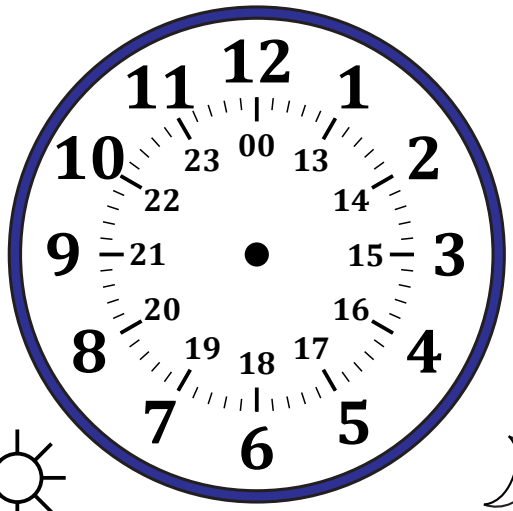

Mediodía Medianoche

23:45

3.

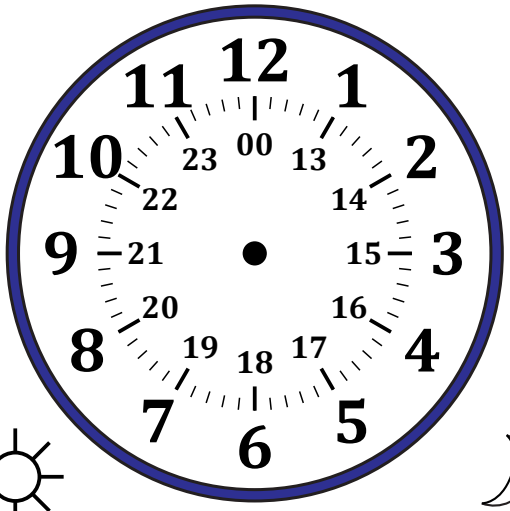

Mediodía Medianoche

15:15

4.

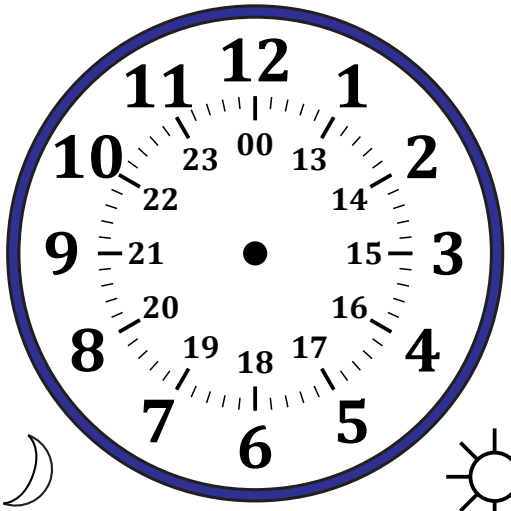

Medianoche Mediodía

04:30

Dibujar la Hora en Relojes Analógicos (J) Respuestas

Nombre: _____ Fecha: _____

Dibuje cada hora en el reloj que tiene encima.

1.

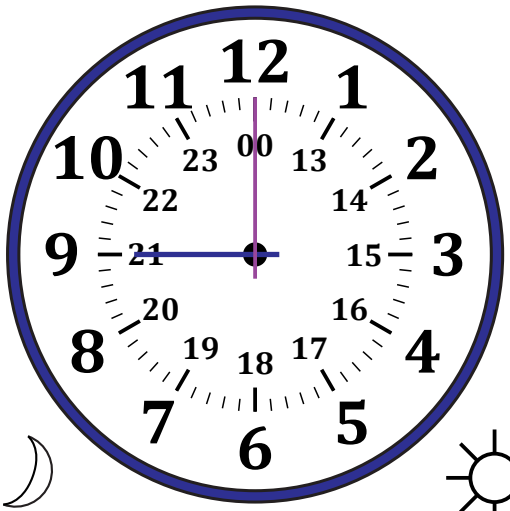

Medianoche Mediodía

09:00

2.

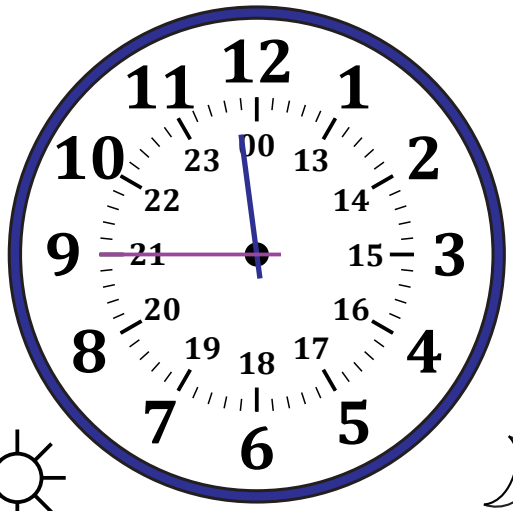

Mediodía Medianoche

23:45

3.

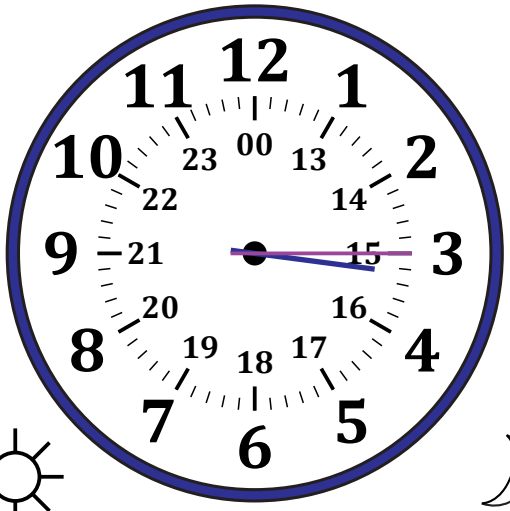

Mediodía Medianoche

15:15

4.

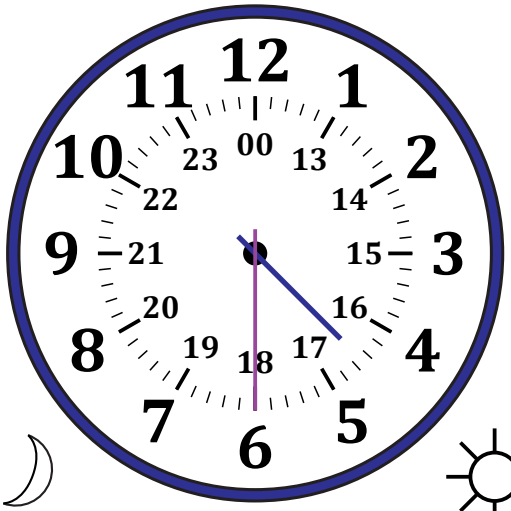

Medianoche Mediodía

04:30