Dibujar la Hora en Relojes Analógicos (A)

Nombre: _____ Fecha: _____

Dibuje cada hora en el reloj que tiene encima.

1.

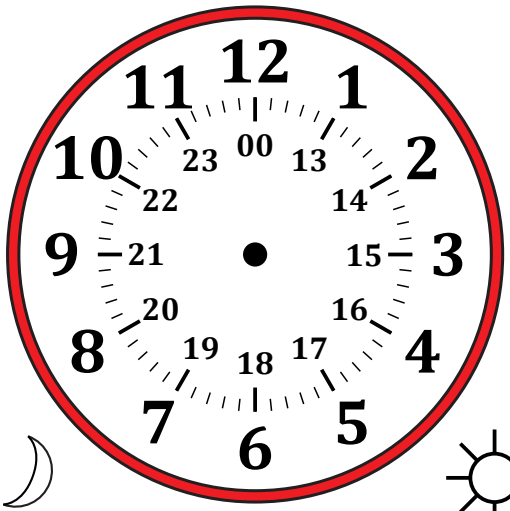

Medianoche Mediodía

01:25:45

2.

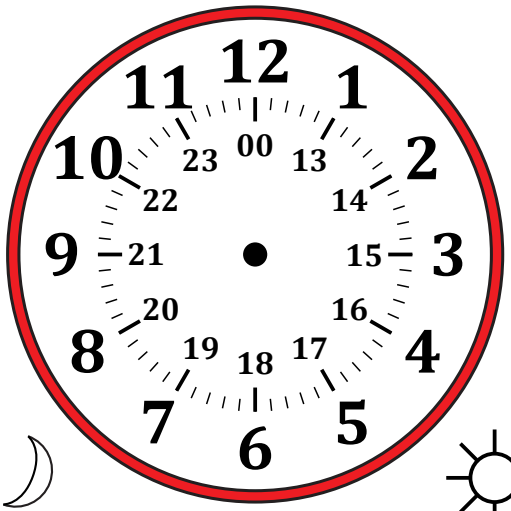

Medianoche Mediodía

10:55:15

3.

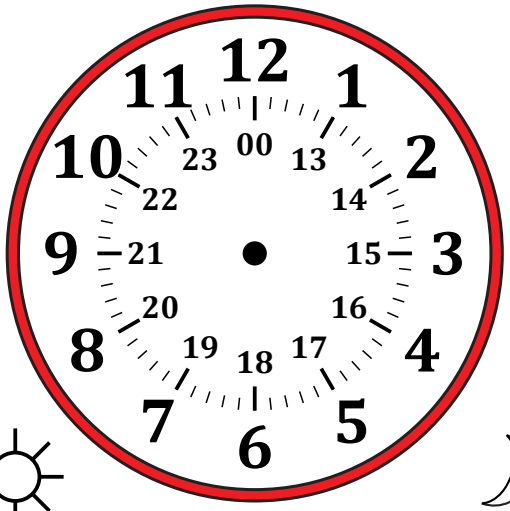

Mediodía Medianoche

13:40:00

4.

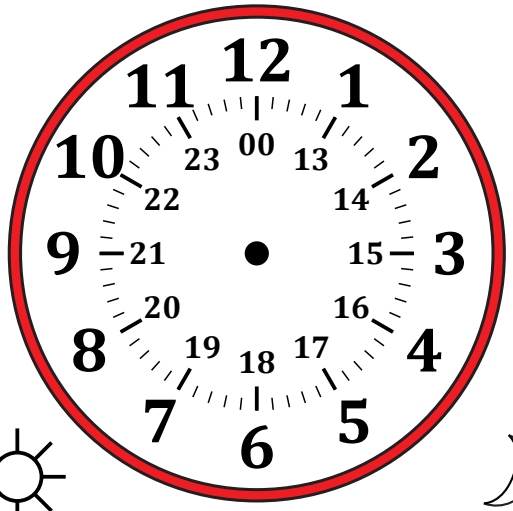

Mediodía Medianoche

21:11:30

Dibujar la Hora en Relojes Analógicos (A) Respuestas

Nombre: _____ Fecha: _____

Dibuje cada hora en el reloj que tiene encima.

1.

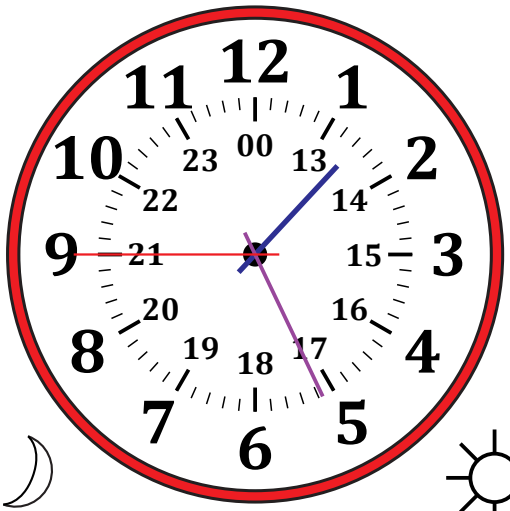

Medianoche Mediodía

01:25:45

2.

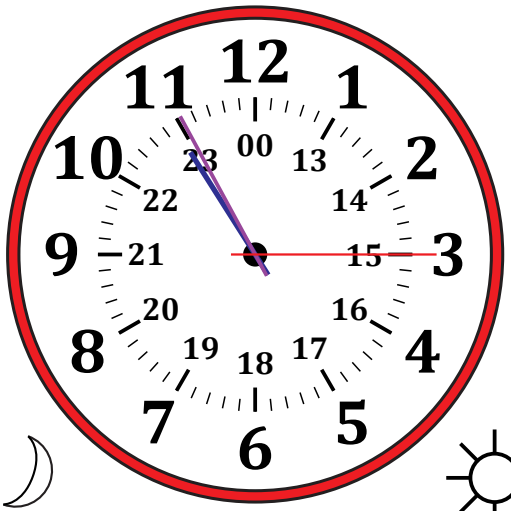

Medianoche Mediodía

10:55:15

3.

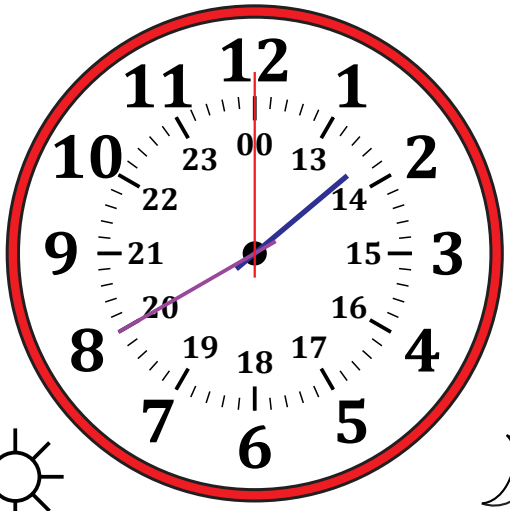

Mediodía Medianoche

13:40:00

4.

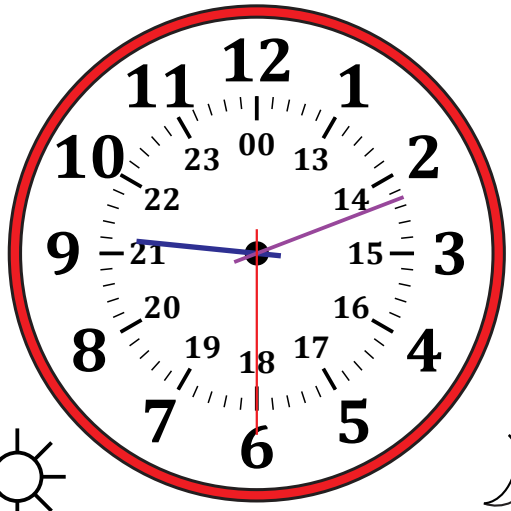

Mediodía Medianoche

21:11:30