Dibujar la Hora en Relojes Analógicos (B)

Nombre: _____ Fecha: _____

Dibuje cada hora en el reloj que tiene encima.

1.

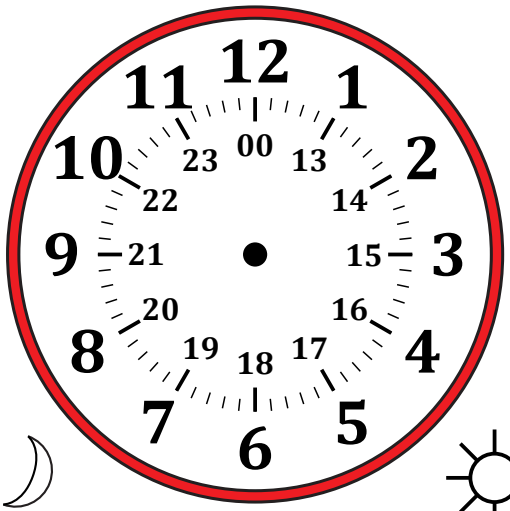

Medianoche Mediodía

00:28:30

2.

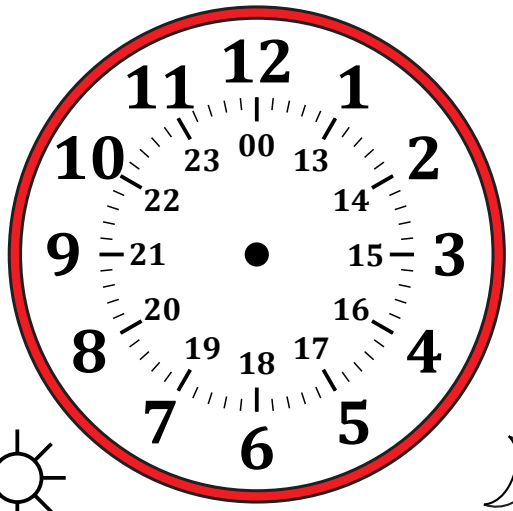

Mediodía Medianoche

21:59:00

3.

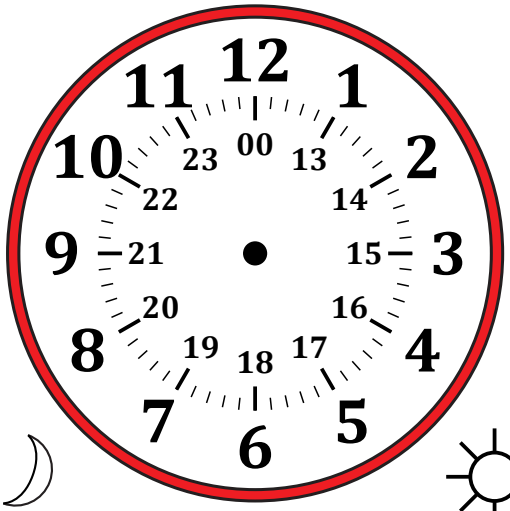

Medianoche Mediodía

09:15:45

4.

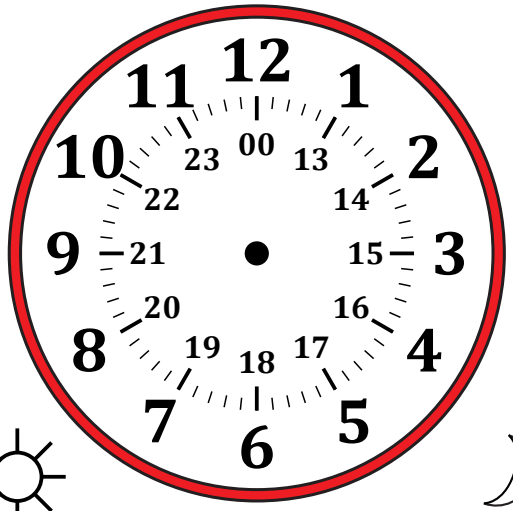

Mediodía Medianoche

13:49:15

Dibujar la Hora en Relojes Analógicos (B) Respuestas

Nombre: _____ Fecha: _____

Dibuje cada hora en el reloj que tiene encima.

1.

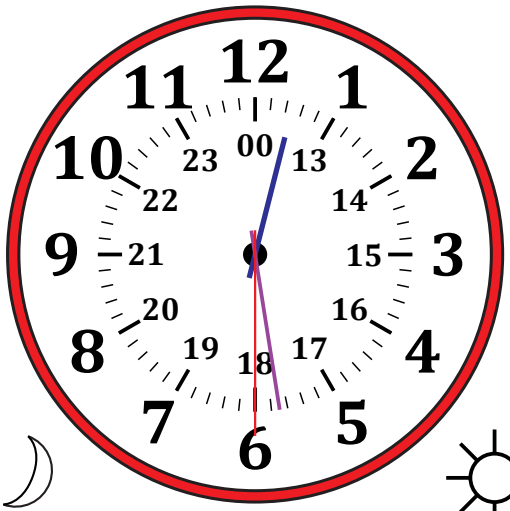

Medianoche Mediodía

00:28:30

2.

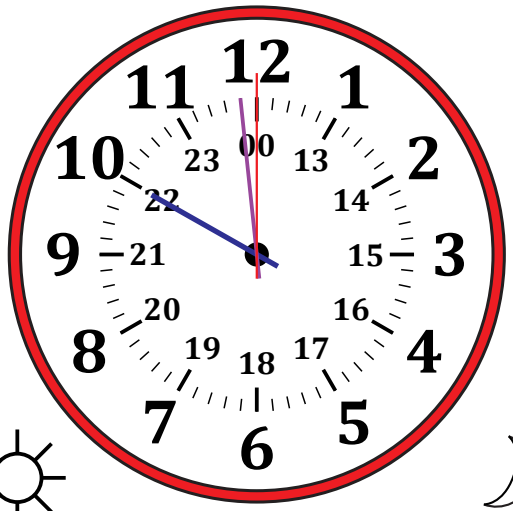

Mediodía Medianoche

21:59:00

3.

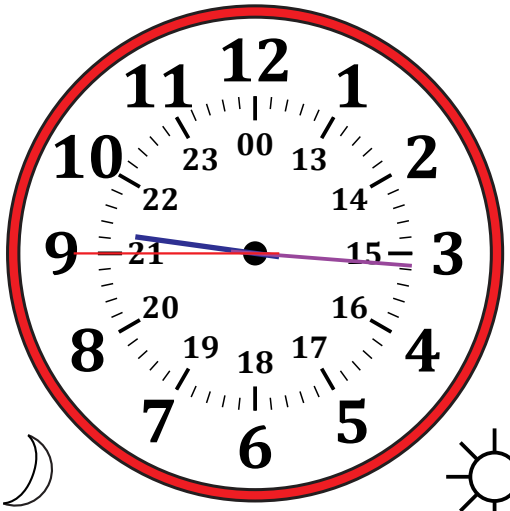

Medianoche Mediodía

09:15:45

4.

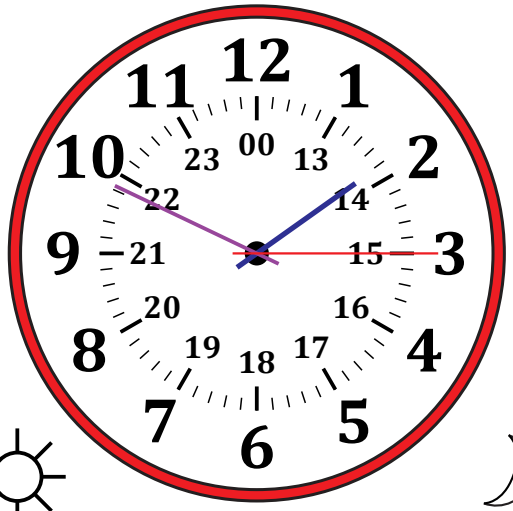

Mediodía Medianoche

13:49:15