Dibujar la Hora en Relojes Analógicos (F)

Nombre: _____ Fecha: _____

Dibuje cada hora en el reloj que tiene encima.

1.

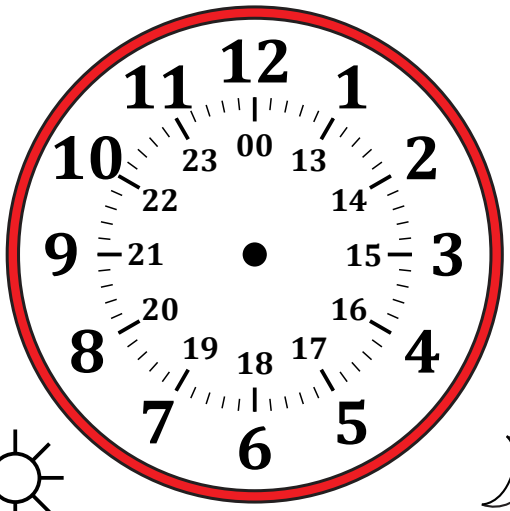

Mediodía Medianoche

16:30:00

2.

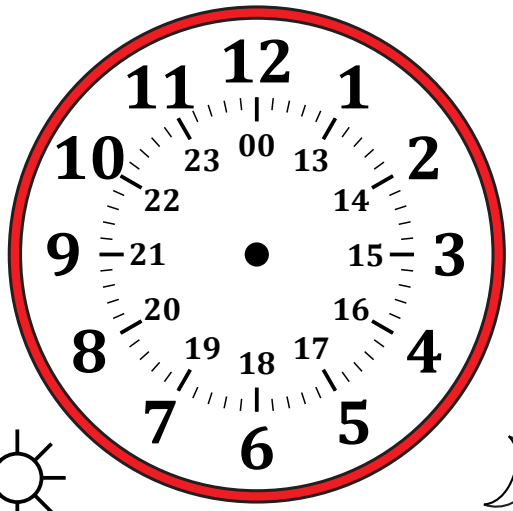

Mediodía Medianoche

20:43:15

3.

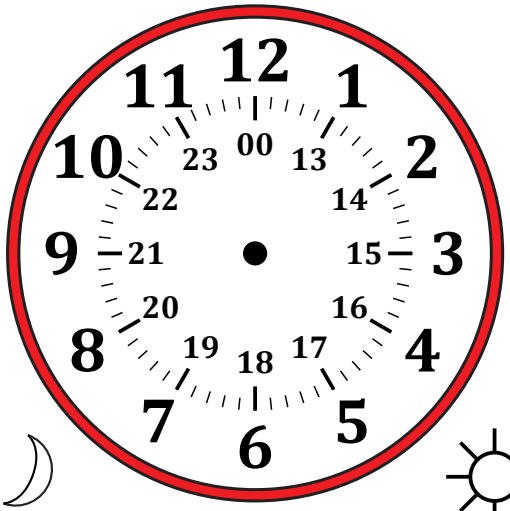

Medianoche Mediodía

08:12:45

4.

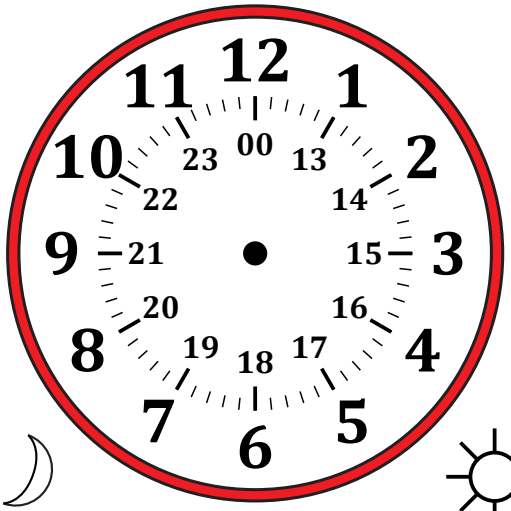

Medianoche Mediodía

03:57:30

Dibujar la Hora en Relojes Analógicos (F) Respuestas

Nombre: _____ Fecha: _____

Dibuje cada hora en el reloj que tiene encima.

1.

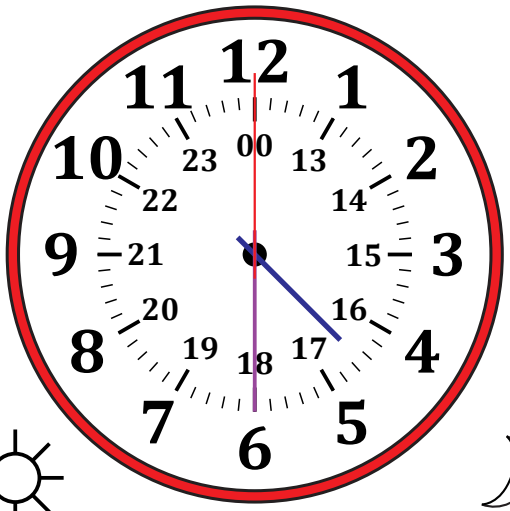

Mediodía Medianoche

16:30:00

2.

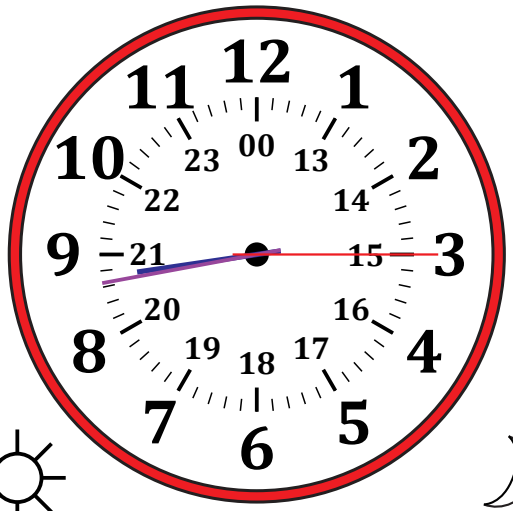

Mediodía Medianoche

20:43:15

3.

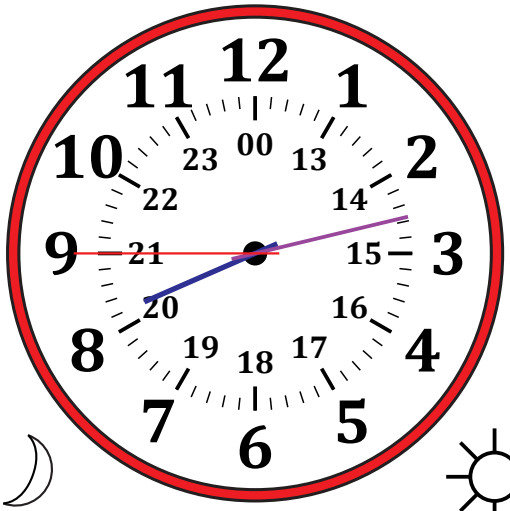

Medianoche Mediodía

08:12:45

4.

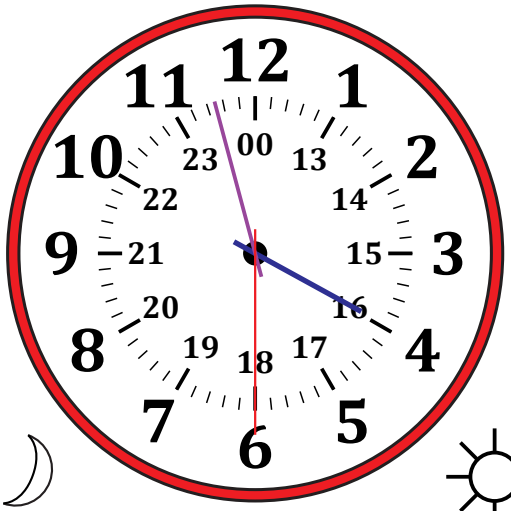

Medianoche Mediodía

03:57:30