Dibujar la Hora en Relojes Analógicos (A)

Nombre: _____ Fecha: _____

Dibuje cada hora en el reloj que tiene encima.

1.

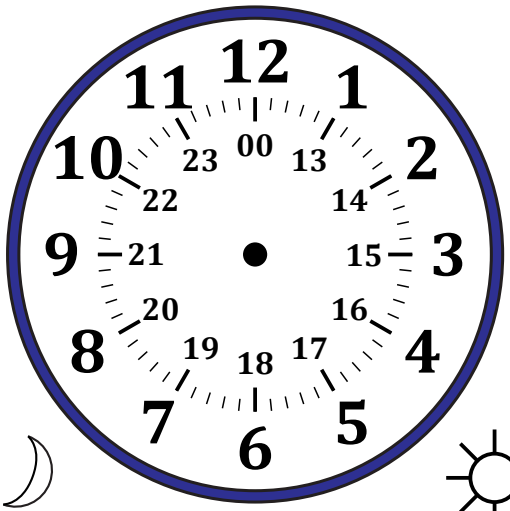

Medianoche Mediodía

08:00

2.

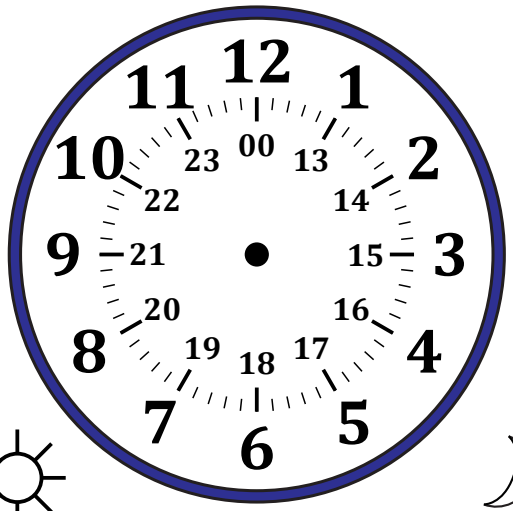

Mediodía Medianoche

20:30

3.

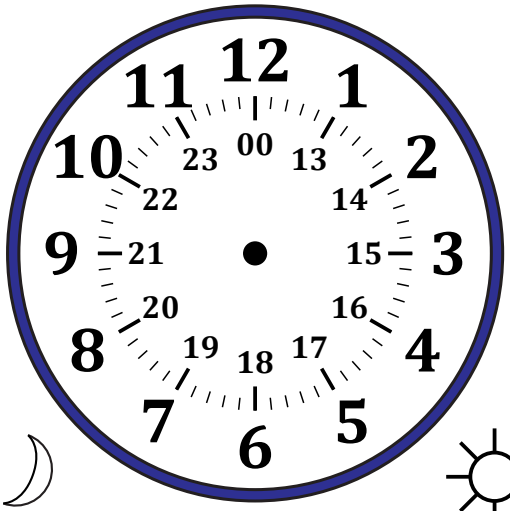

Medianoche Mediodía

02:30

4.

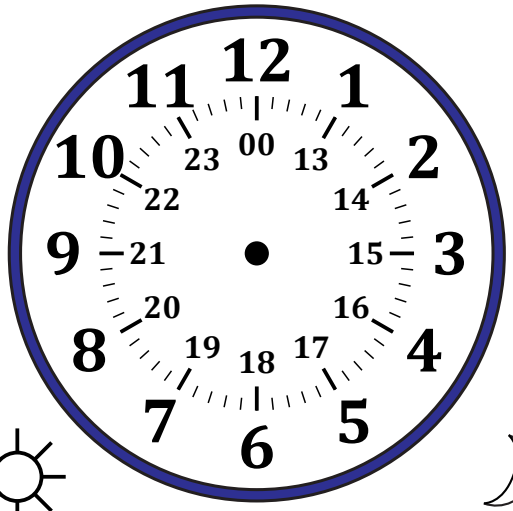

Mediodía Medianoche

15:00

Dibujar la Hora en Relojes Analógicos (A) Respuestas

Nombre: _____ Fecha: _____

Dibuje cada hora en el reloj que tiene encima.

1.

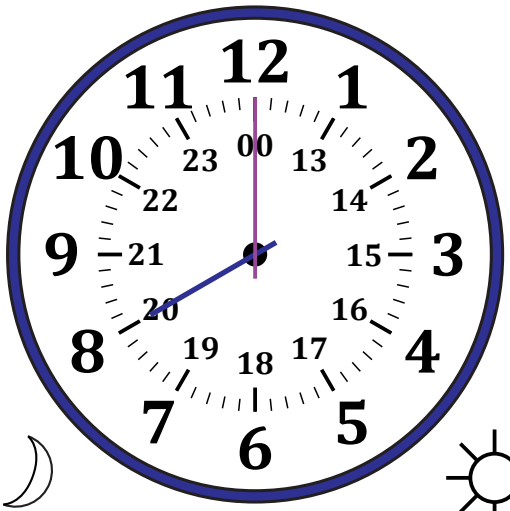

Medianoche Mediodía

08:00

2.

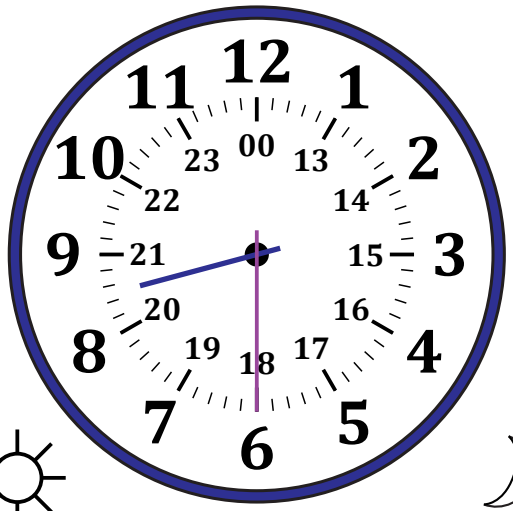

Mediodía Medianoche

20:30

3.

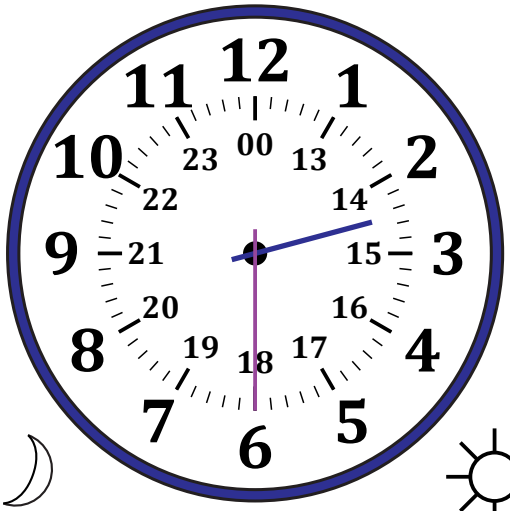

Medianoche Mediodía

02:30

4.

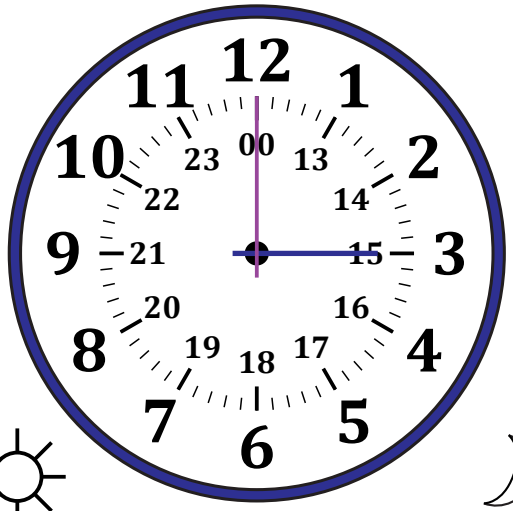

Mediodía Medianoche

15:00