Dibujar la Hora en Relojes Analógicos (H)

Nombre: _____ Fecha: _____

Dibuje cada hora en el reloj que tiene encima.

1.

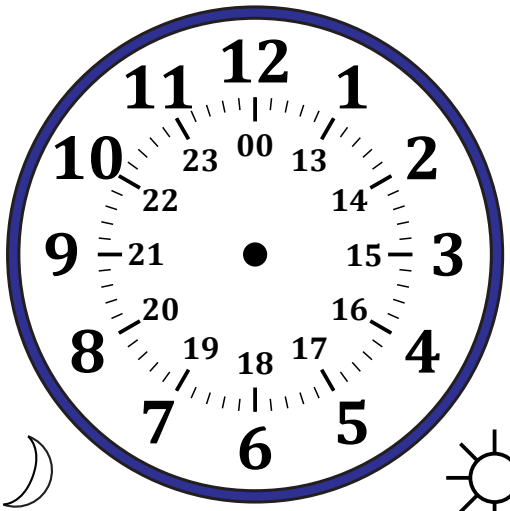

Medianoche Mediodía

09:30

2.

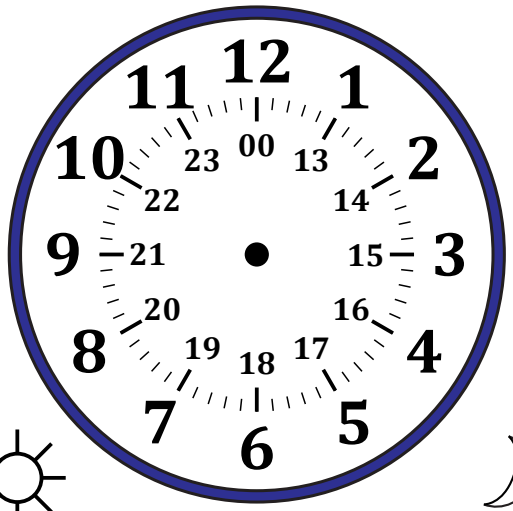

Mediodía Medianoche

19:00

3.

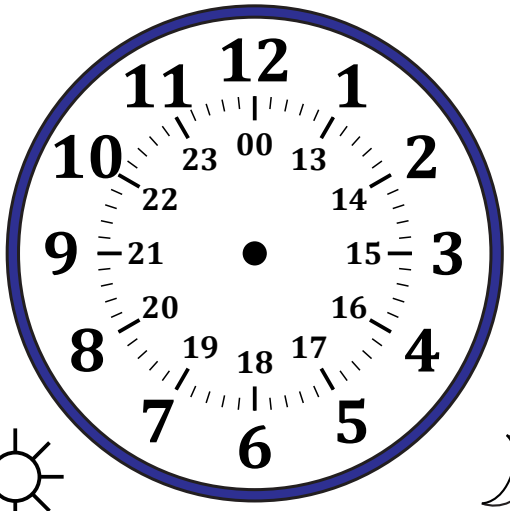

Mediodía Medianoche

15:30

4.

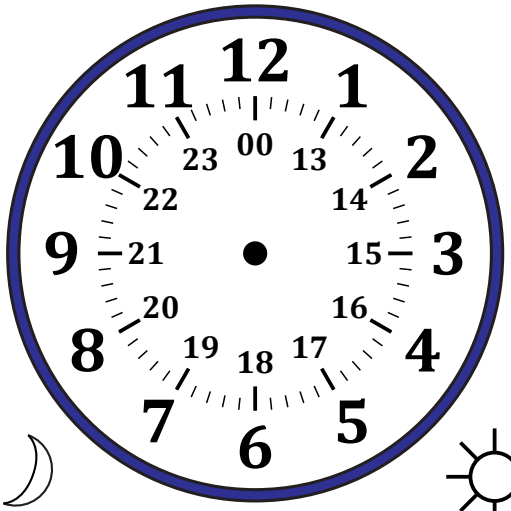

Medianoche Mediodía

01:00

Dibujar la Hora en Relojes Analógicos (H) Respuestas

Nombre: _____ Fecha: _____

Dibuje cada hora en el reloj que tiene encima.

1.

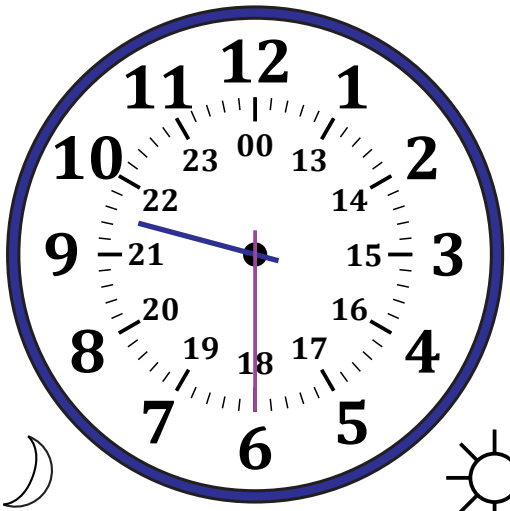

Medianoche Mediodía

09:30

2.

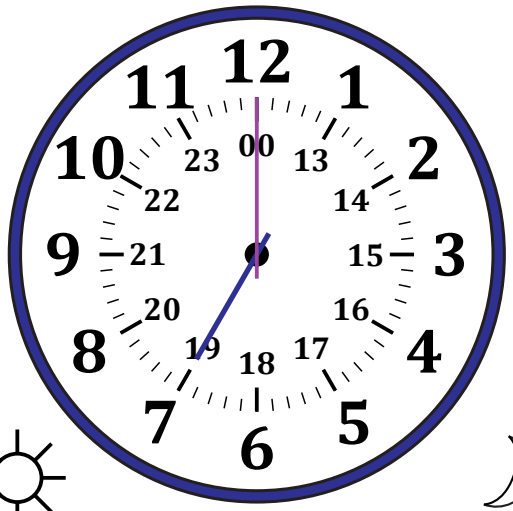

Mediodía Medianoche

19:00

3.

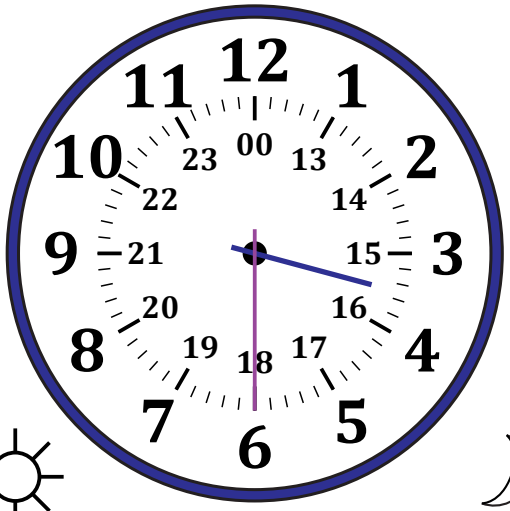

Mediodía Medianoche

15:30

4.

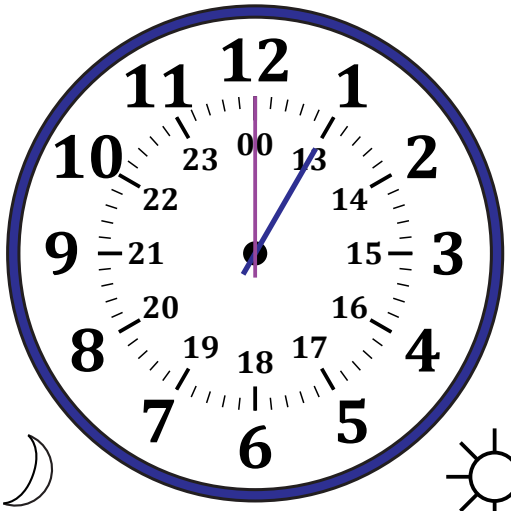

Medianoche Mediodía

01:00