Dibujar la Hora en Relojes Analógicos (A)

Nombre: _____ Fecha: _____

Dibuje cada hora en el reloj que tiene encima.

1.

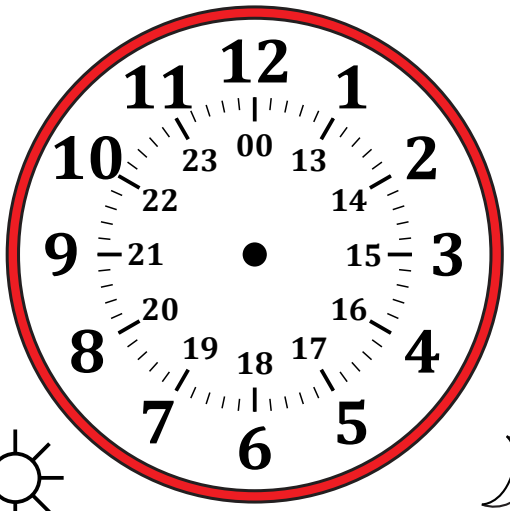

Mediodía Medianoche

22:29:00

2.

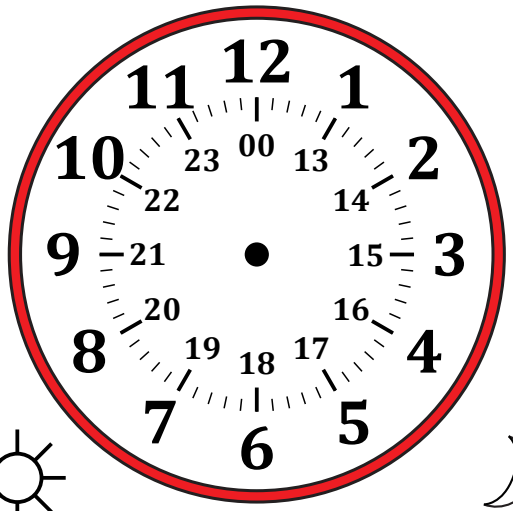

Mediodía Medianoche

12:09:00

3.

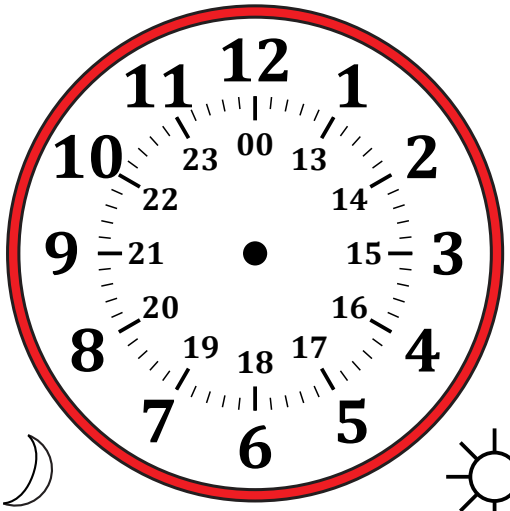

Medianoche Mediodía

00:18:30

4.

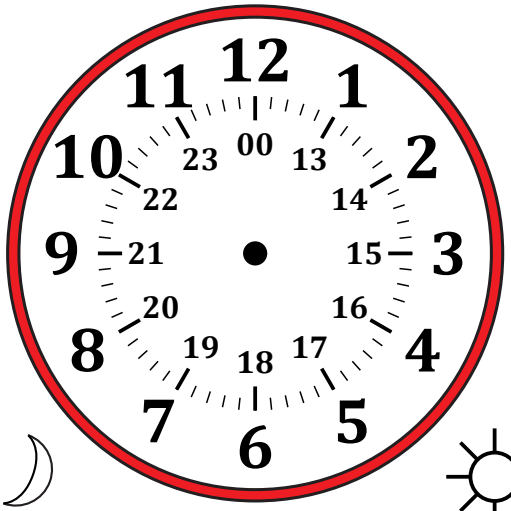

Medianoche Mediodía

08:49:30

Dibujar la Hora en Relojes Analógicos (A) Respuestas

Nombre: _____ Fecha: _____

Dibuje cada hora en el reloj que tiene encima.

1.

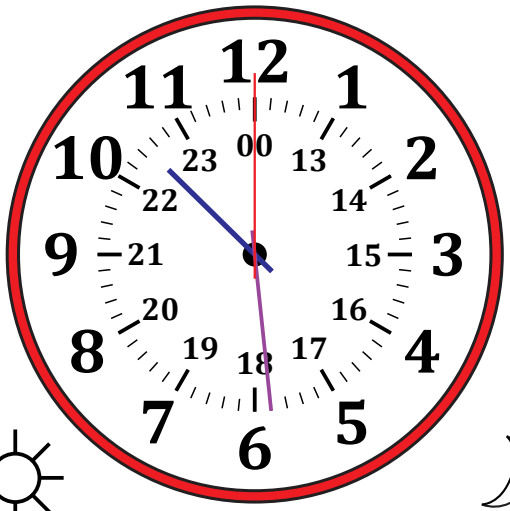

Mediodía Medianoche

22:29:00

2.

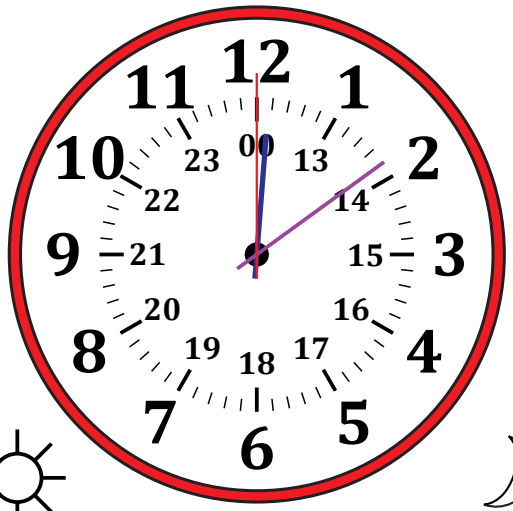

Mediodía Medianoche

12:09:00

3.

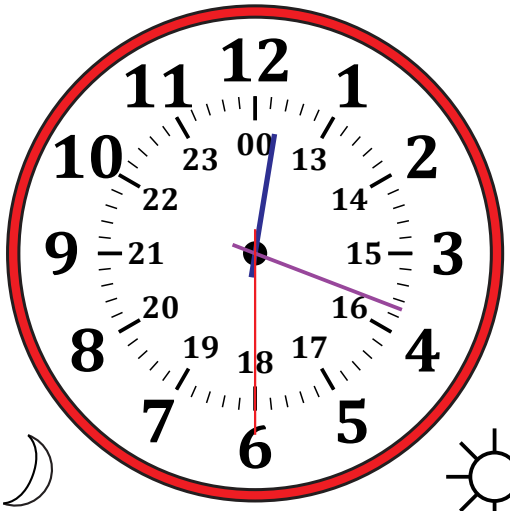

Medianoche Mediodía

00:18:30

4.

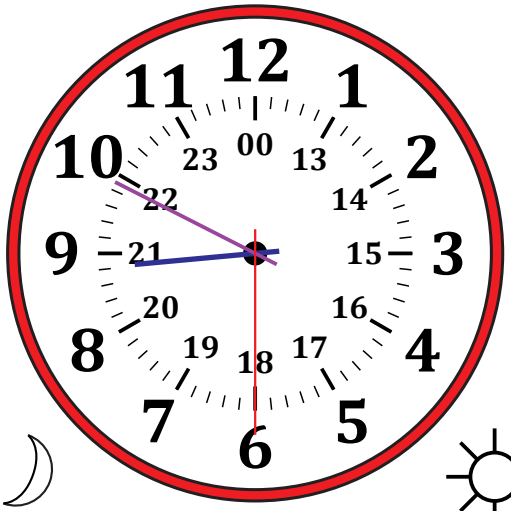

Medianoche Mediodía

08:49:30

Dibujar la Hora en Relojes Analógicos (B)

Nombre: _____ Fecha: _____

Dibuje cada hora en el reloj que tiene encima.

1.

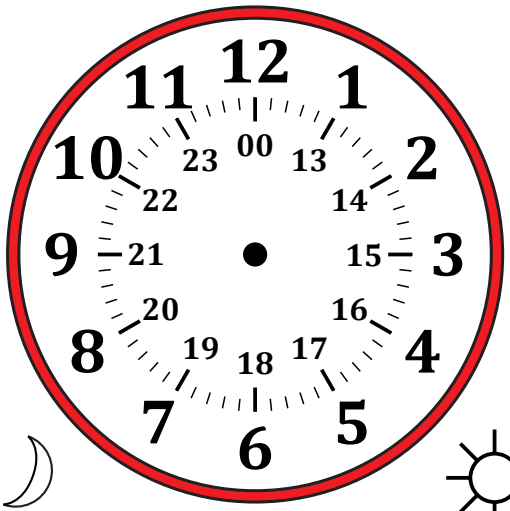

Medianoche Mediodía

05:14:00

2.

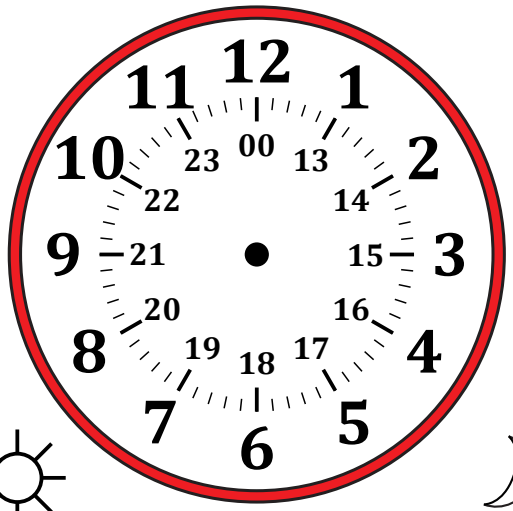

Mediodía Medianoche

13:38:00

3.

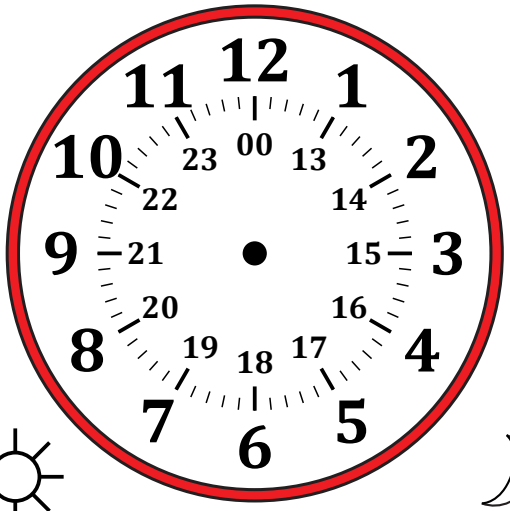

Mediodía Medianoche

22:32:30

4.

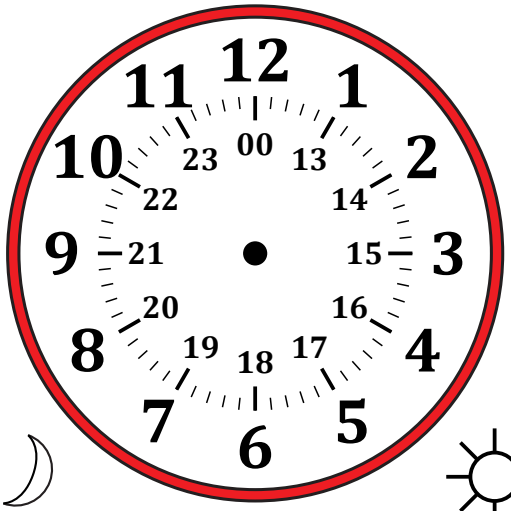

Medianoche Mediodía

08:11:30

Dibujar la Hora en Relojes Analógicos (B) Respuestas

Nombre: _____ Fecha: _____

Dibuje cada hora en el reloj que tiene encima.

1.

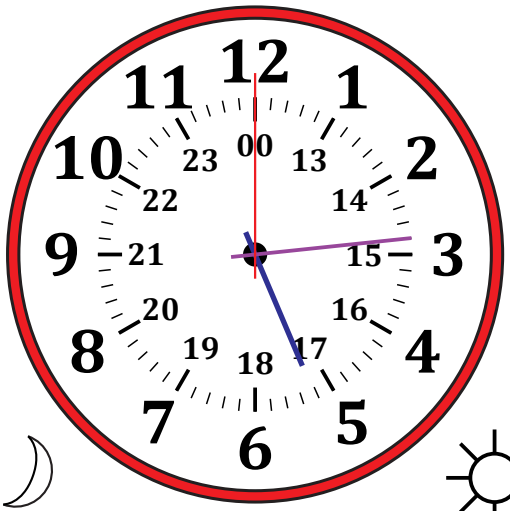

Medianoche Mediodía

05:14:00

2.

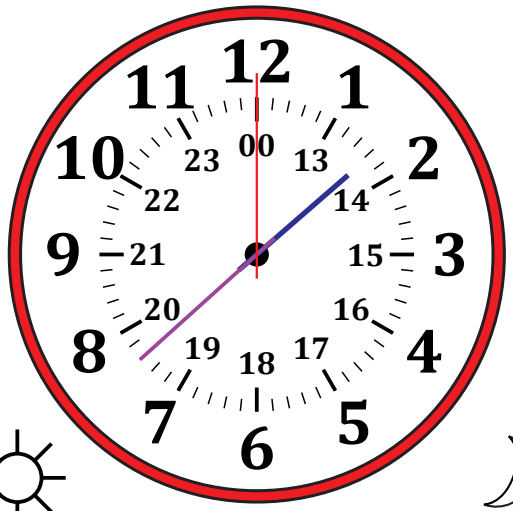

Mediodía Medianoche

13:38:00

3.

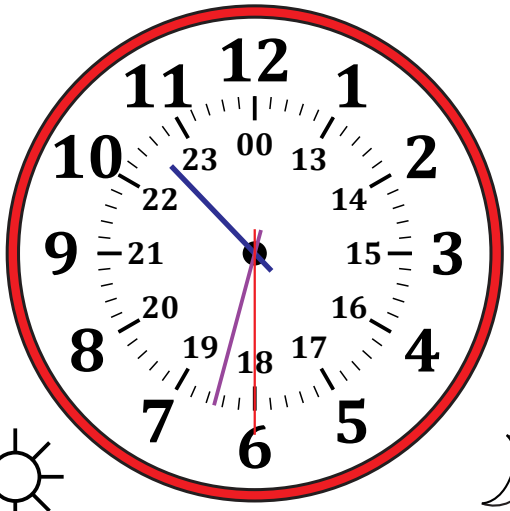

Mediodía Medianoche

22:32:30

4.

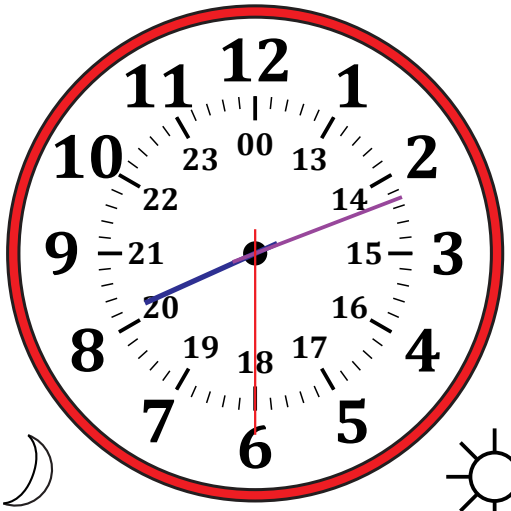

Medianoche Mediodía

08:11:30

Dibujar la Hora en Relojes Analógicos (C)

Nombre: _____ Fecha: _____

Dibuje cada hora en el reloj que tiene encima.

1.

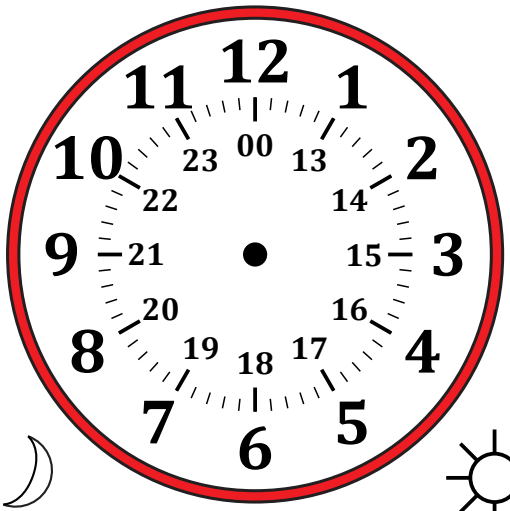

Medianoche Mediodía

02:05:00

2.

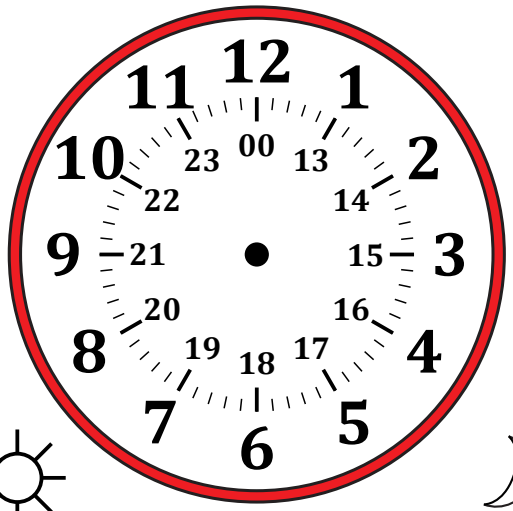

Mediodía Medianoche

19:09:30

3.

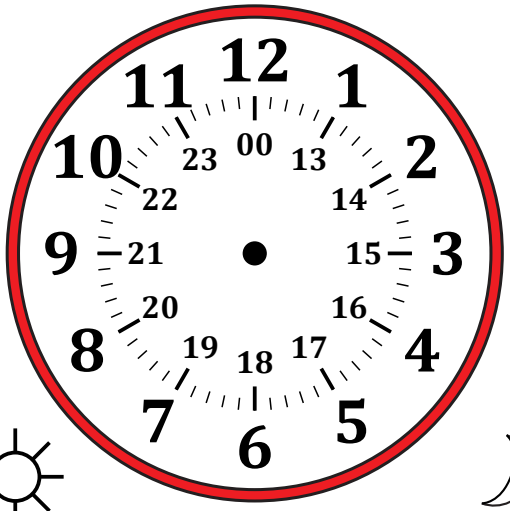

Mediodía Medianoche

15:45:00

4.

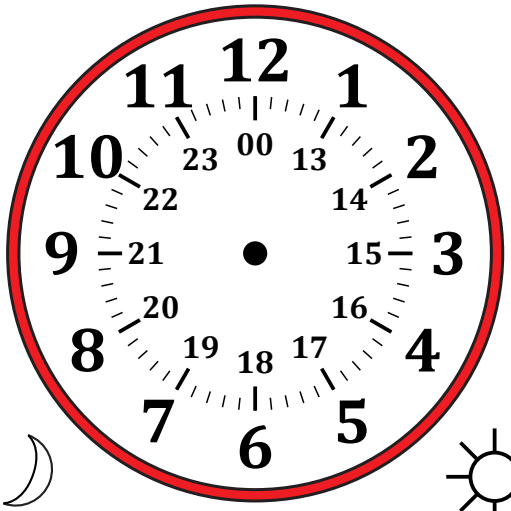

Medianoche Mediodía

07:40:30

Dibujar la Hora en Relojes Analógicos (C) Respuestas

Nombre: _____ Fecha: _____

Dibuje cada hora en el reloj que tiene encima.

1.

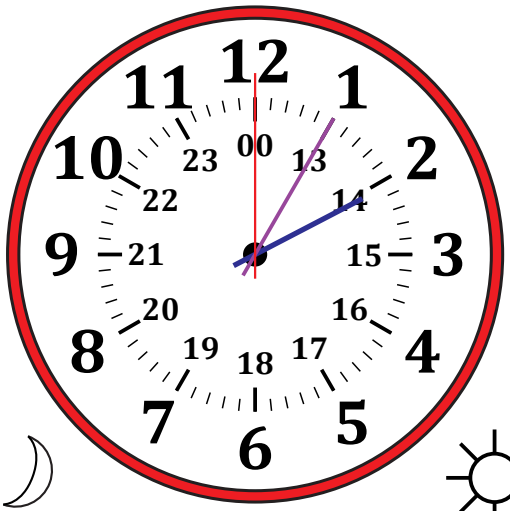

Medianoche Mediodía

02:05:00

2.

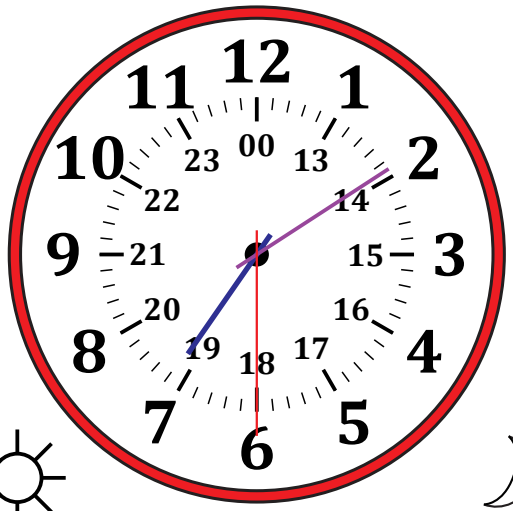

Mediodía Medianoche

19:09:30

3.

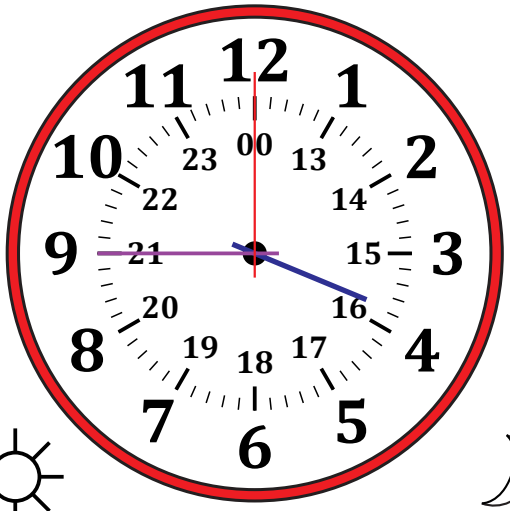

Mediodía Medianoche

15:45:00

4.

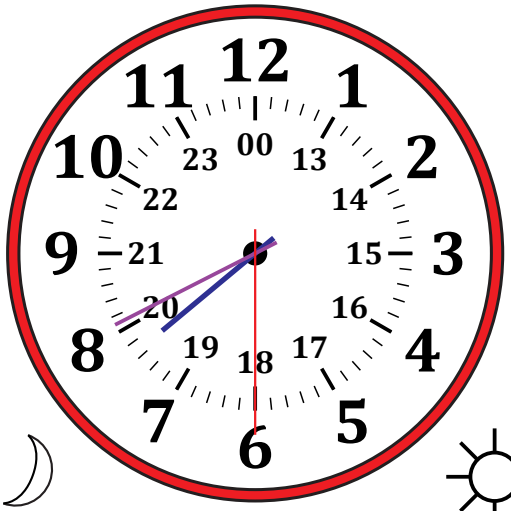

Medianoche Mediodía

07:40:30

Dibujar la Hora en Relojes Analógicos (D)

Nombre: _____ Fecha: _____

Dibuje cada hora en el reloj que tiene encima.

1.

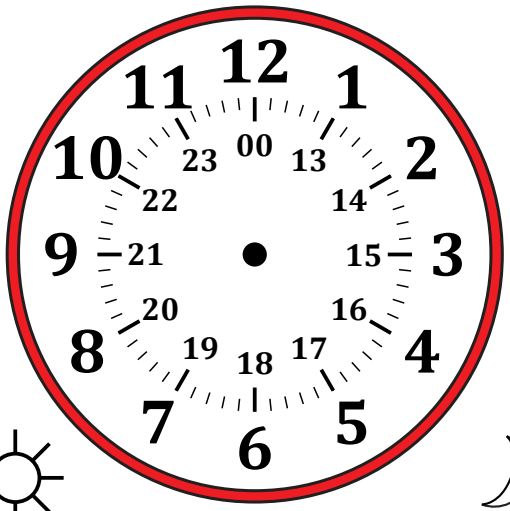

Mediodía Medianoche

21:07:30

2.

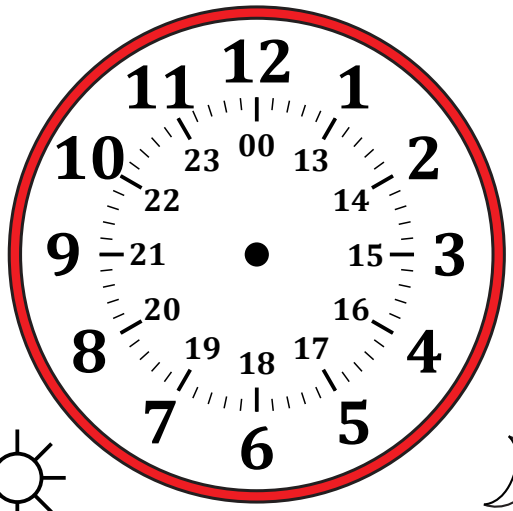

Mediodía Medianoche

14:00:00

3.

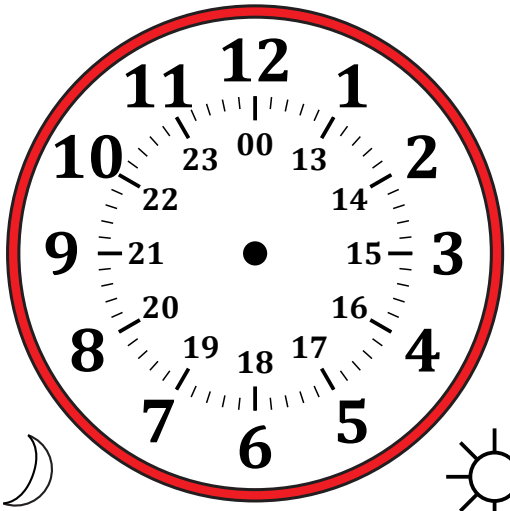

Medianoche Mediodía

01:44:00

4.

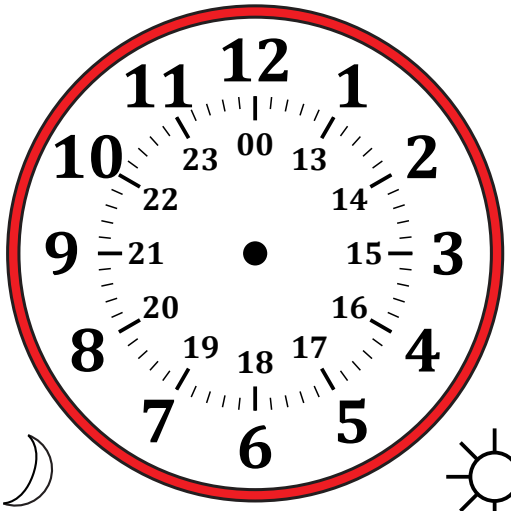

Medianoche Mediodía

10:15:30

Dibujar la Hora en Relojes Analógicos (D) Respuestas

Nombre: _____ Fecha: _____

Dibuje cada hora en el reloj que tiene encima.

1.

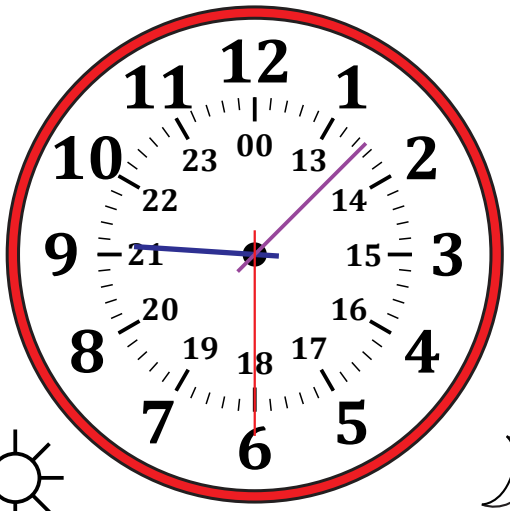

Mediodía Medianoche

21:07:30

2.

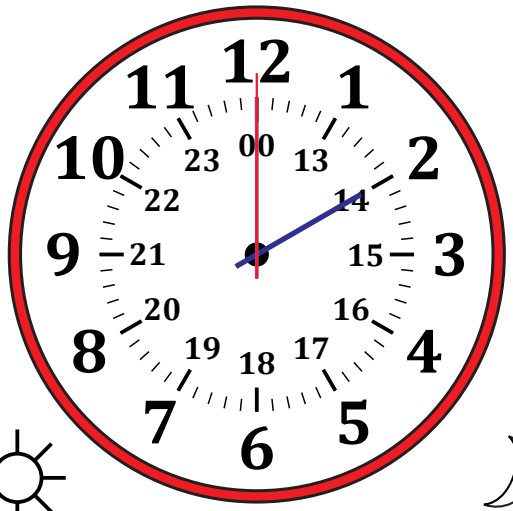

Mediodía Medianoche

14:00:00

3.

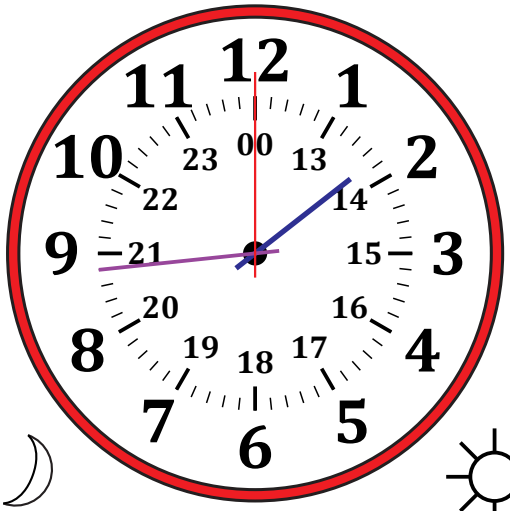

Medianoche Mediodía

01:44:00

4.

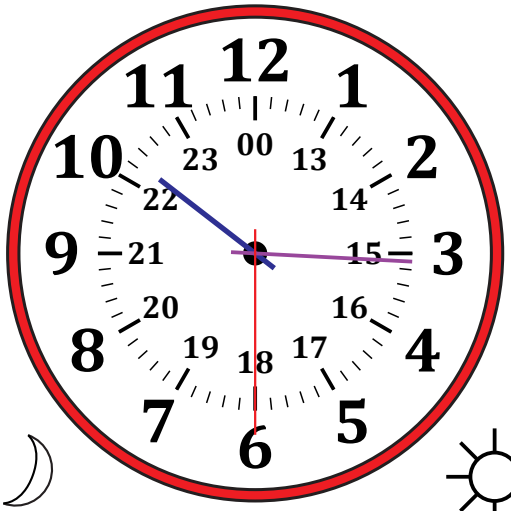

Medianoche Mediodía

10:15:30

Dibujar la Hora en Relojes Analógicos (E)

Nombre: _____ Fecha: _____

Dibuje cada hora en el reloj que tiene encima.

1.

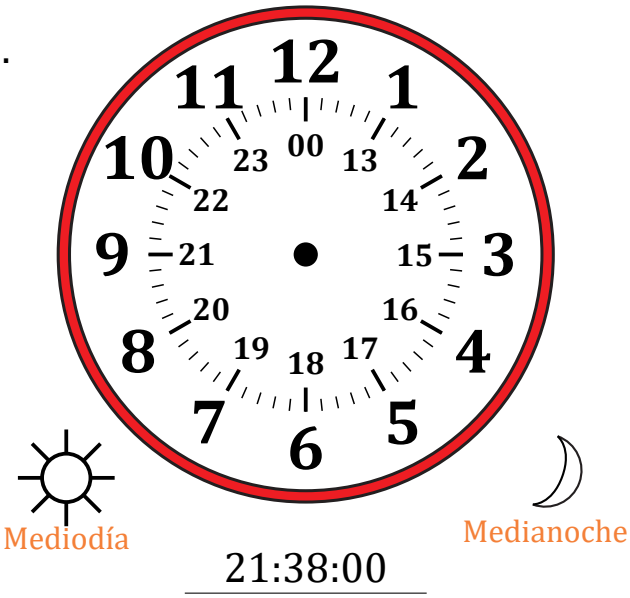

21:38:00

2.

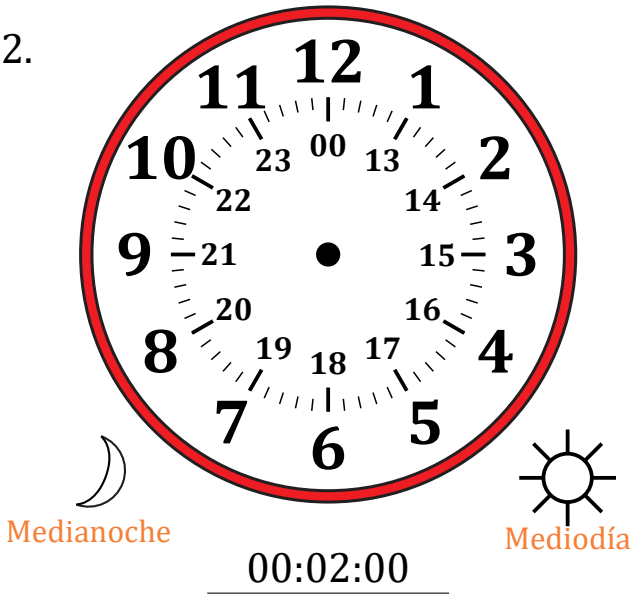

00:02:00

3.

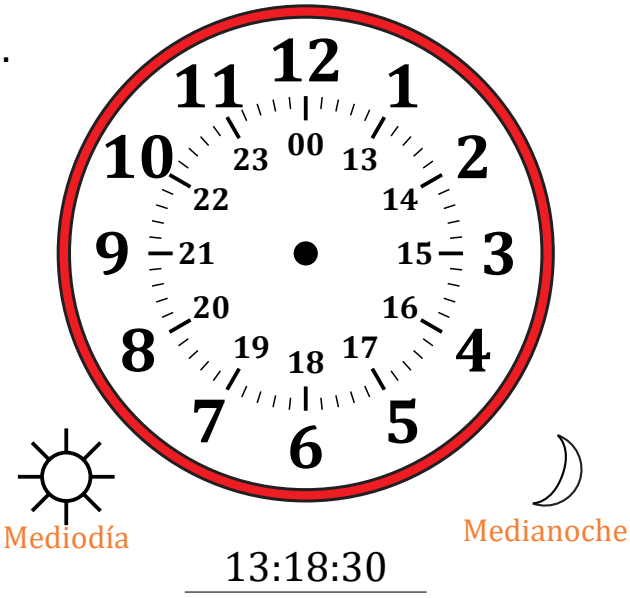

13:18:30

4.

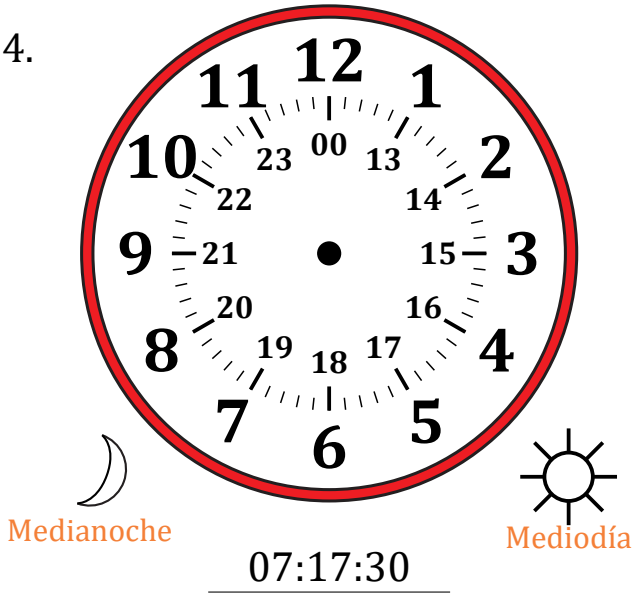

07:17:30

Dibujar la Hora en Relojes Analógicos (E) Respuestas

Nombre: _____ Fecha: _____

Dibuje cada hora en el reloj que tiene encima.

1.

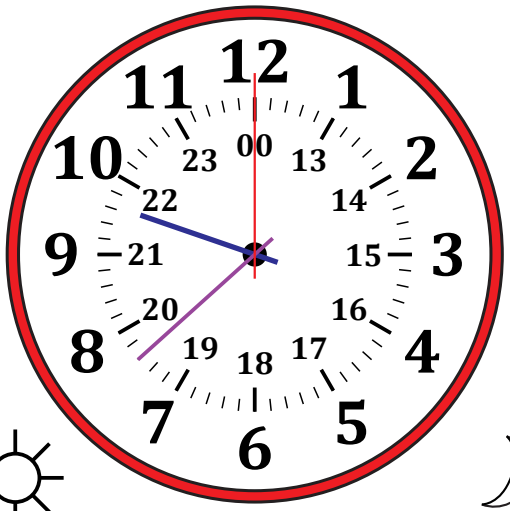

Mediodía Medianoche

21:38:00

2.

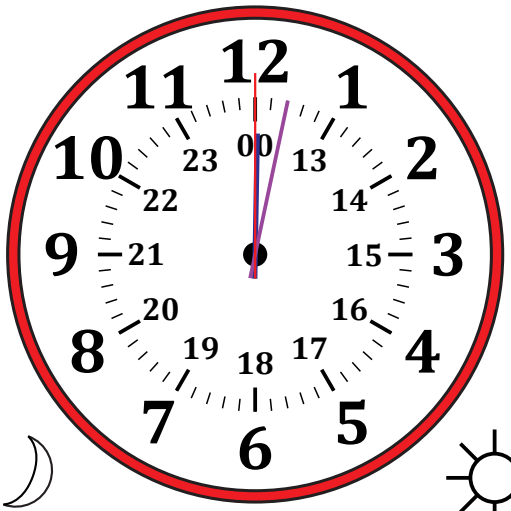

Medianoche Mediodía

00:02:00

3.

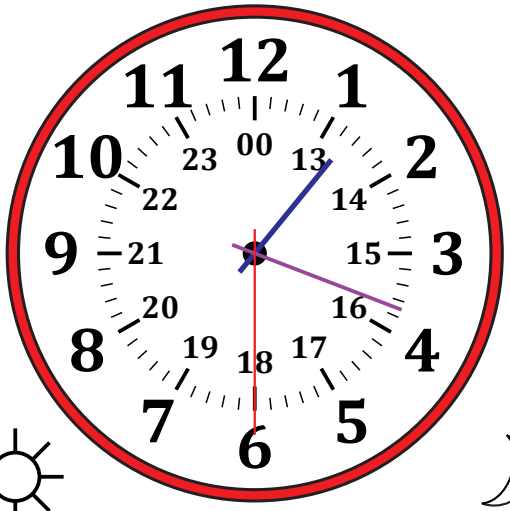

Mediodía Medianoche

13:18:30

4.

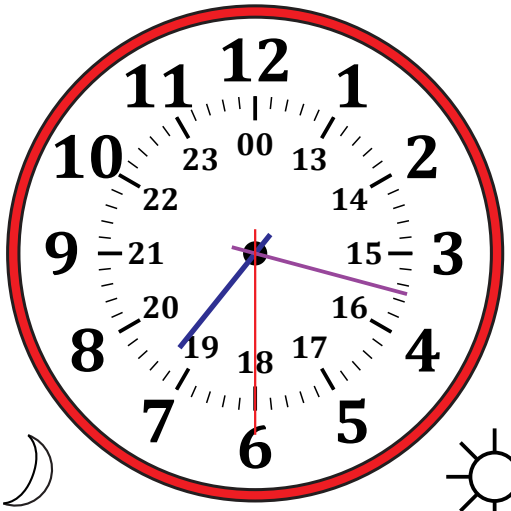

Medianoche Mediodía

07:17:30

Dibujar la Hora en Relojes Analógicos (F)

Nombre: _____ Fecha: _____

Dibuje cada hora en el reloj que tiene encima.

1.

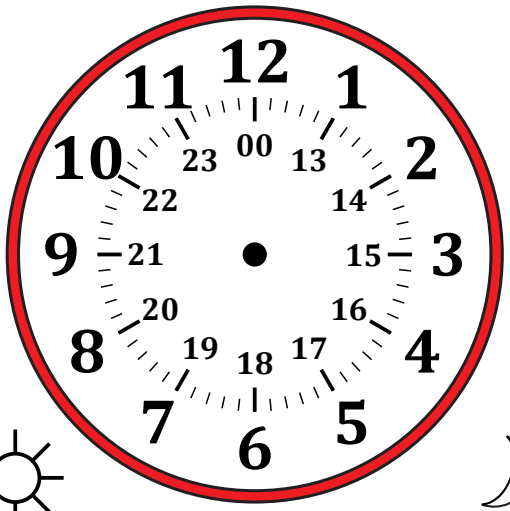

Mediodía Medianoche

13:12:30

2.

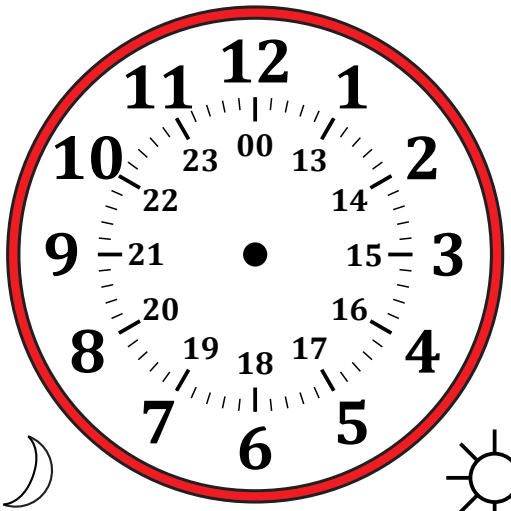

Medianoche Mediodía

04:26:30

3.

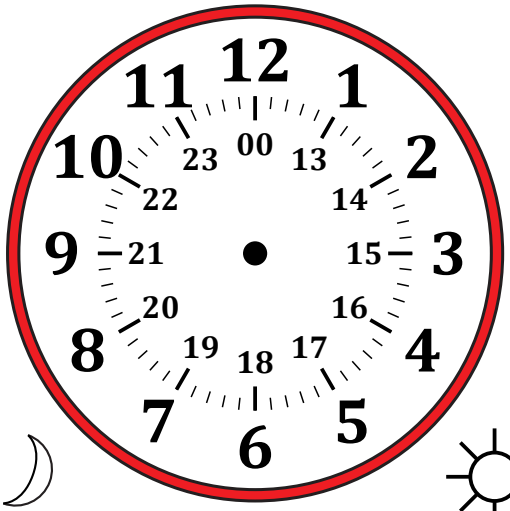

Medianoche Mediodía

10:31:00

4.

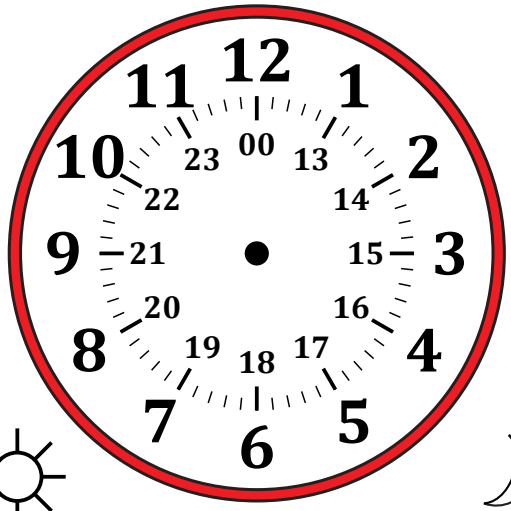

Mediodía Medianoche

20:15:00

Dibujar la Hora en Relojes Analógicos (F) Respuestas

Nombre: _____ Fecha: _____

Dibuje cada hora en el reloj que tiene encima.

1.

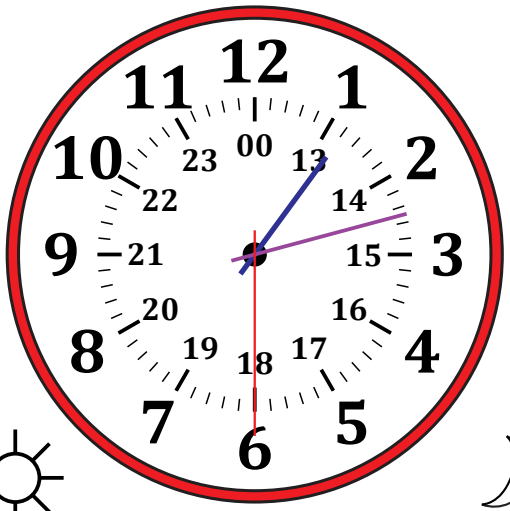

Mediodía Medianoche

13:12:30

2.

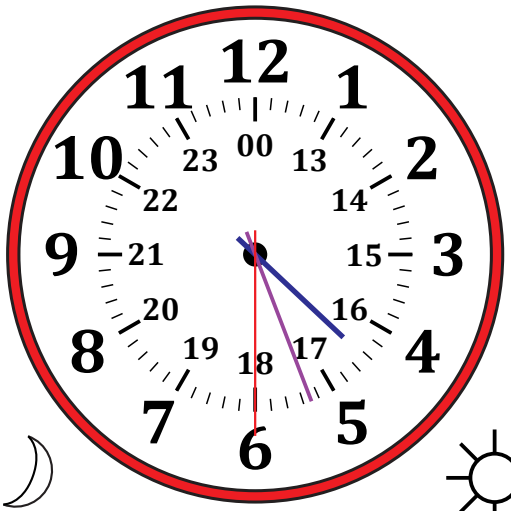

Medianoche Mediodía

04:26:30

3.

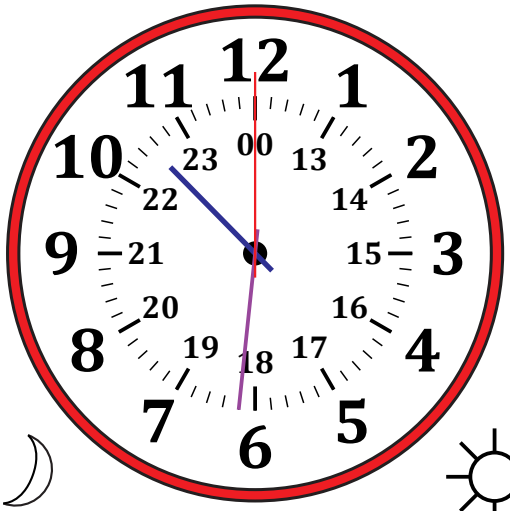

Medianoche Mediodía

10:31:00

4.

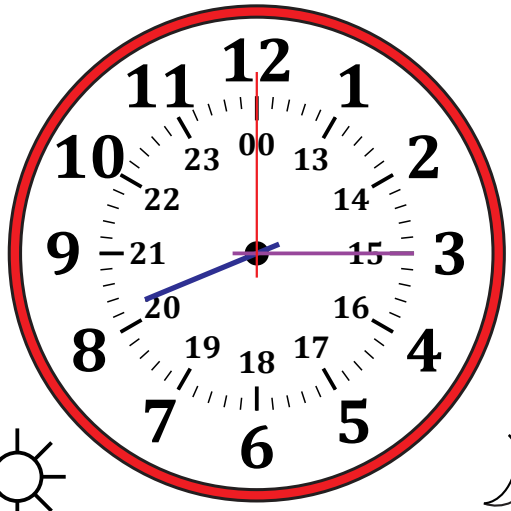

Mediodía Medianoche

20:15:00

Dibujar la Hora en Relojes Analógicos (G)

Nombre: _____ Fecha: _____

Dibuje cada hora en el reloj que tiene encima.

1.

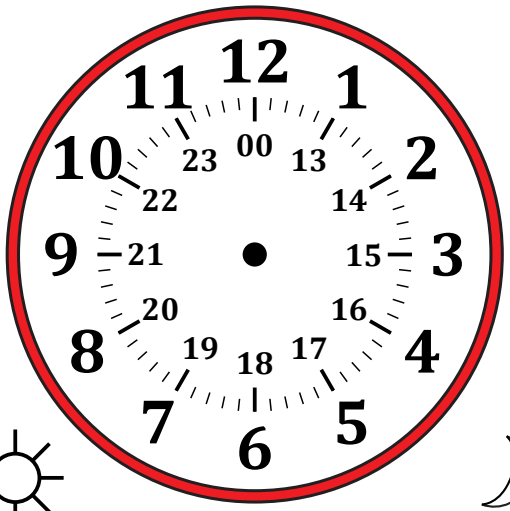

Mediodía Medianoche

19:52:30

2.

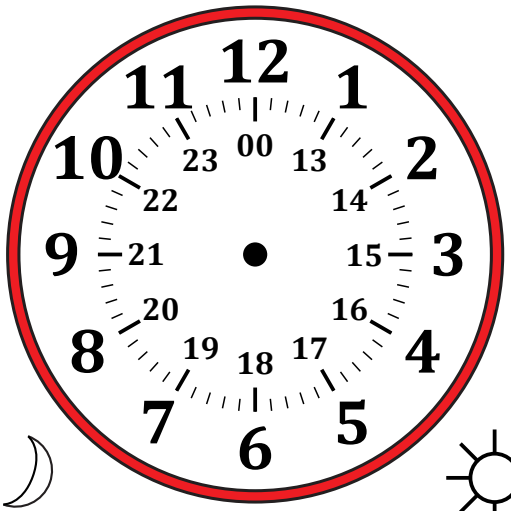

Medianoche Mediodía

03:38:00

3.

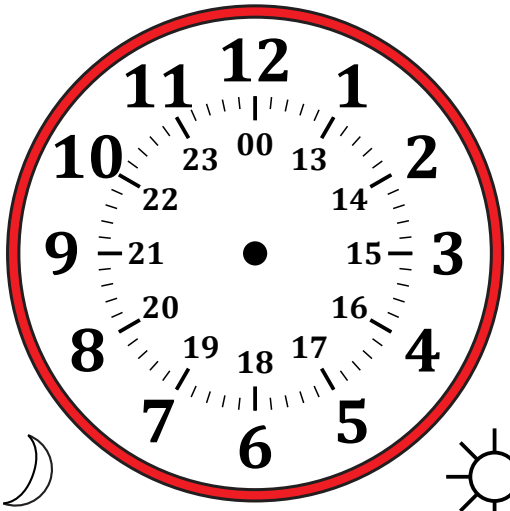

Medianoche Mediodía

09:37:00

4.

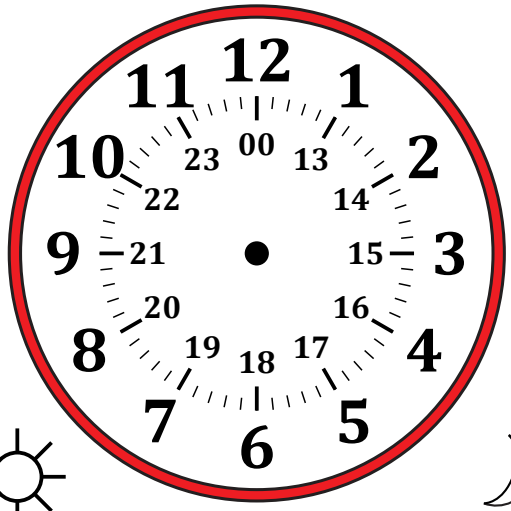

Mediodía Medianoche

12:02:30

Dibujar la Hora en Relojes Analógicos (G) Respuestas

Nombre: _____ Fecha: _____

Dibuje cada hora en el reloj que tiene encima.

1.

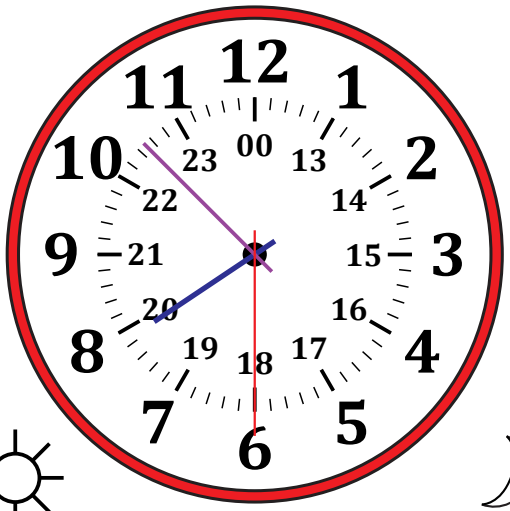

Mediodía Medianoche

19:52:30

2.

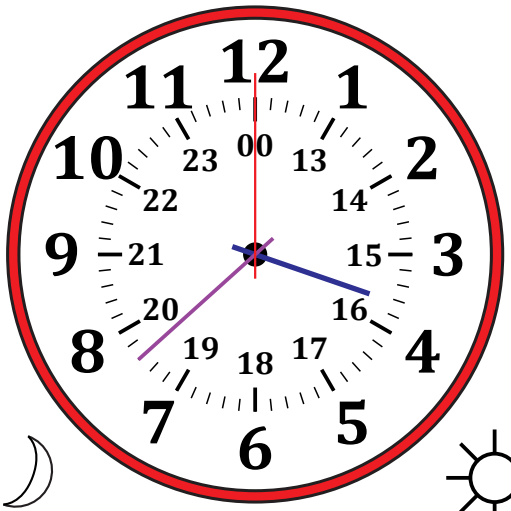

Medianoche Mediodía

03:38:00

3.

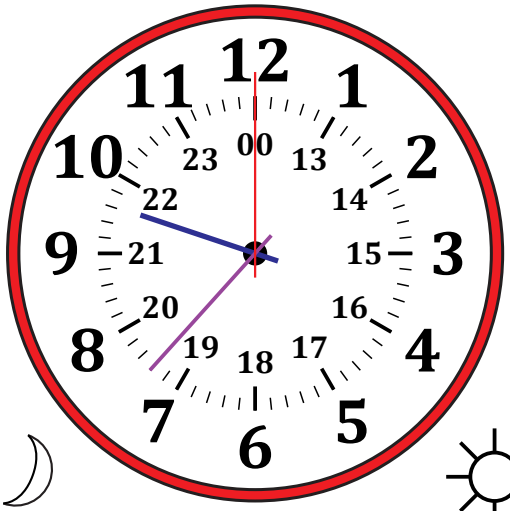

Medianoche Mediodía

09:37:00

4.

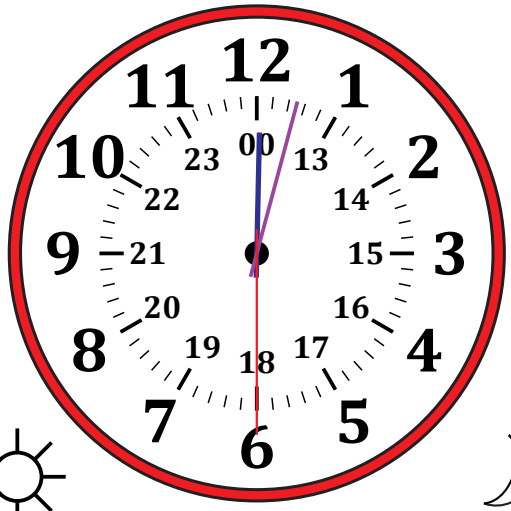

Mediodía Medianoche

12:02:30

Dibujar la Hora en Relojes Analógicos (H)

Nombre: _____ Fecha: _____

Dibuje cada hora en el reloj que tiene encima.

1.

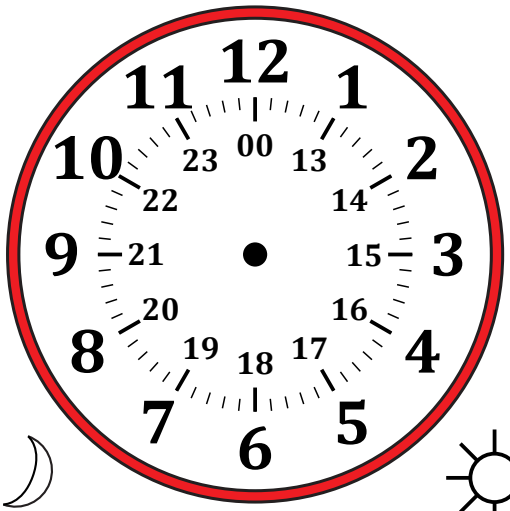

Medianoche Mediodía

05:37:30

2.

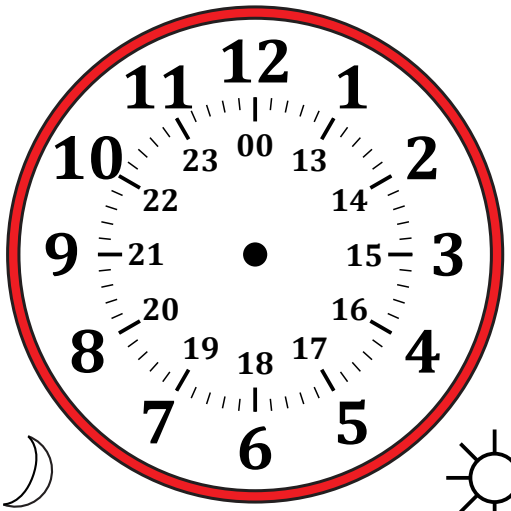

Medianoche Mediodía

08:46:00

3.

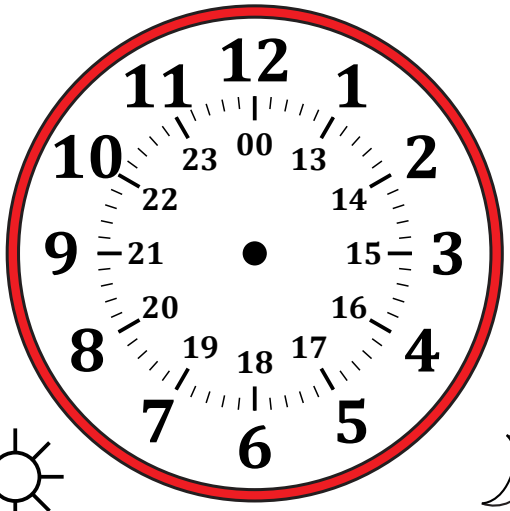

Mediodía Medianoche

22:06:30

4.

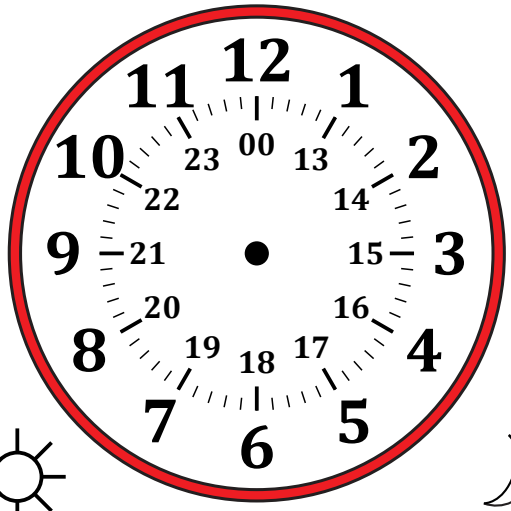

Mediodía Medianoche

15:04:00

Dibujar la Hora en Relojes Analógicos (H) Respuestas

Nombre: _____ Fecha: _____

Dibuje cada hora en el reloj que tiene encima.

1.

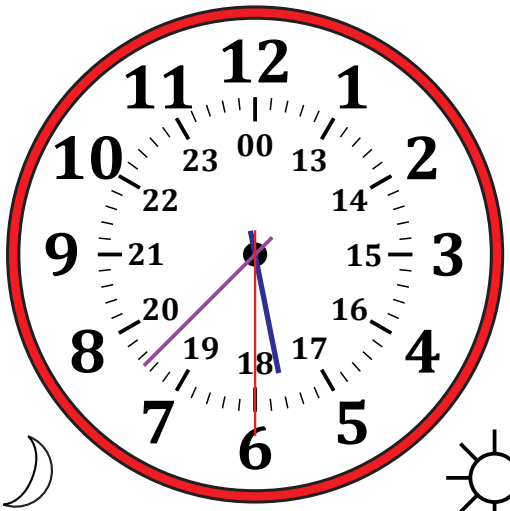

Medianoche Mediodía

05:37:30

2.

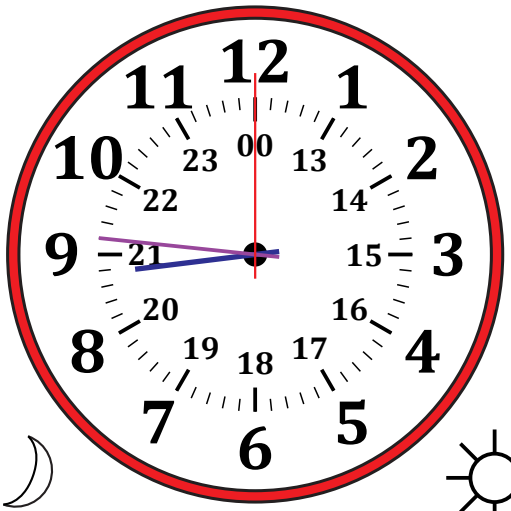

Medianoche Mediodía

08:46:00

3.

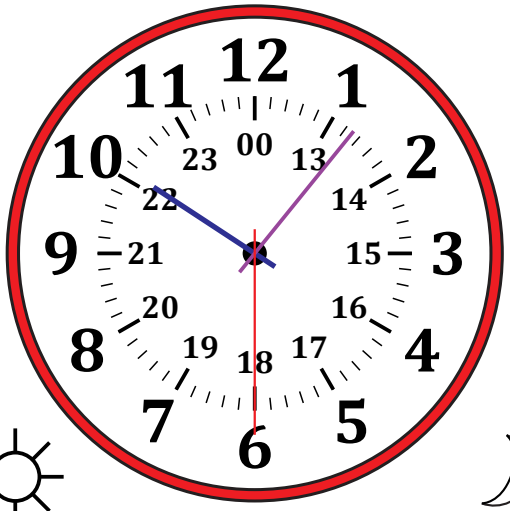

Mediodía Medianoche

22:06:30

4.

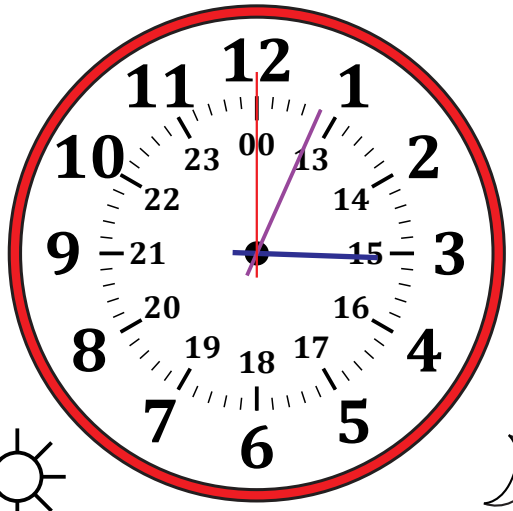

Mediodía Medianoche

15:04:00

Dibujar la Hora en Relojes Analógicos (I)

Nombre: _____ Fecha: _____

Dibuje cada hora en el reloj que tiene encima.

1.

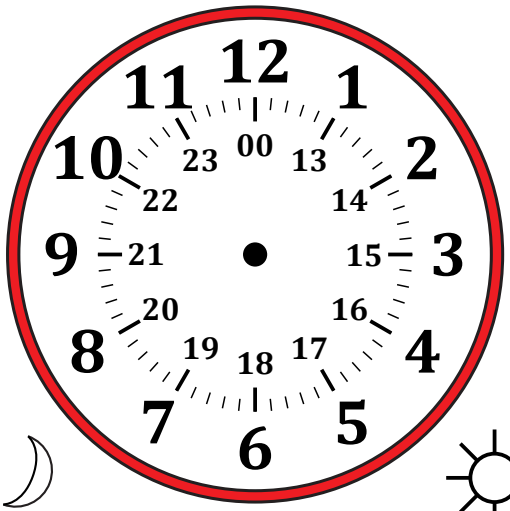

Medianoche Mediodía

07:21:30

2.

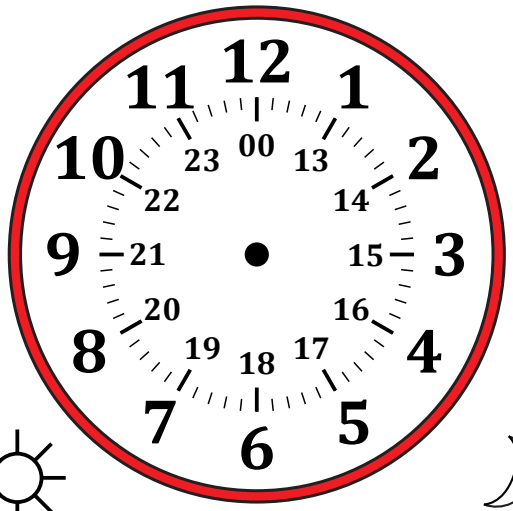

Mediodía Medianoche

18:14:00

3.

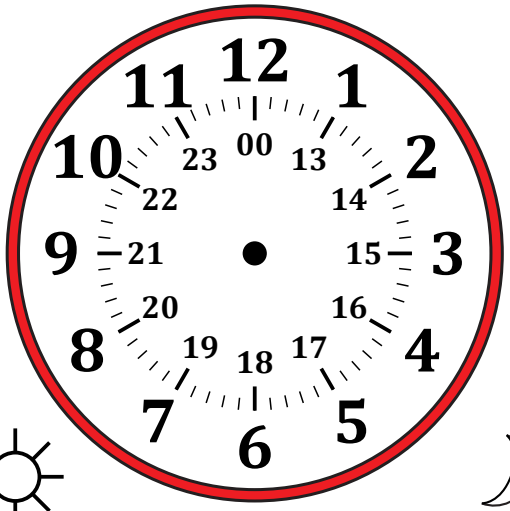

Mediodía Medianoche

17:23:30

4.

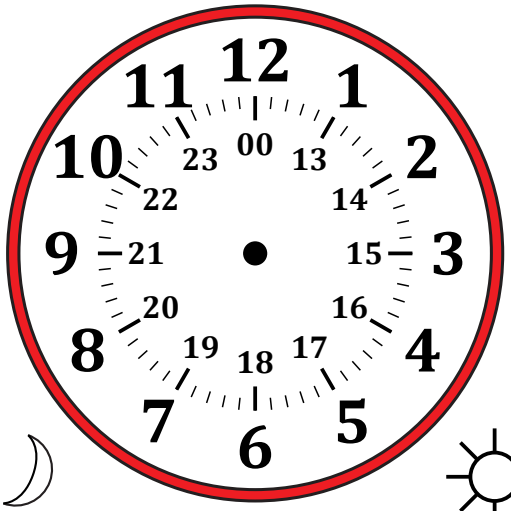

Medianoche Mediodía

05:37:00

Dibujar la Hora en Relojes Analógicos (I) Respuestas

Nombre: _____ Fecha: _____

Dibuje cada hora en el reloj que tiene encima.

1.

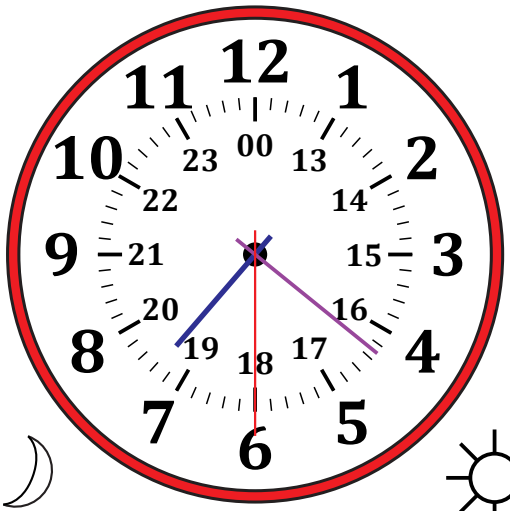

Medianoche Mediodía

07:21:30

2.

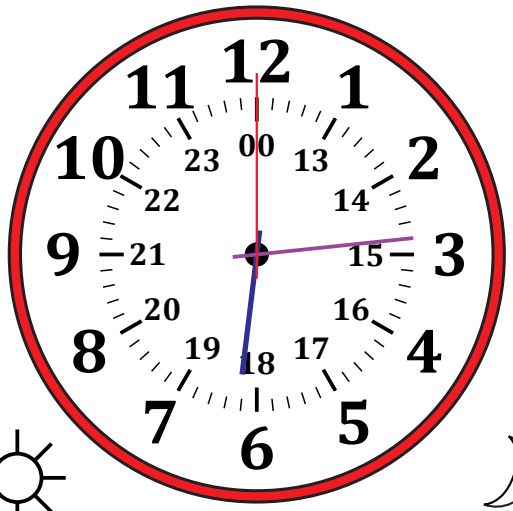

Mediodía Medianoche

18:14:00

3.

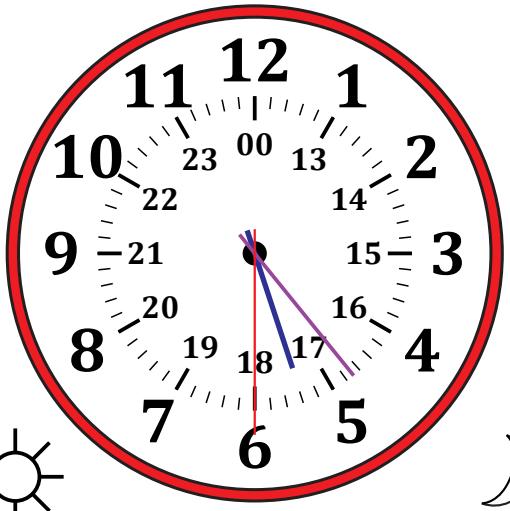

Mediodía Medianoche

17:23:30

4.

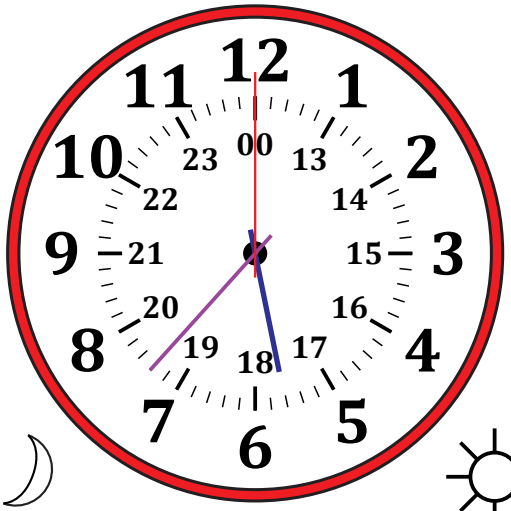

Medianoche Mediodía

05:37:00

Dibujar la Hora en Relojes Analógicos (J)

Nombre: _____ Fecha: _____

Dibuje cada hora en el reloj que tiene encima.

1.

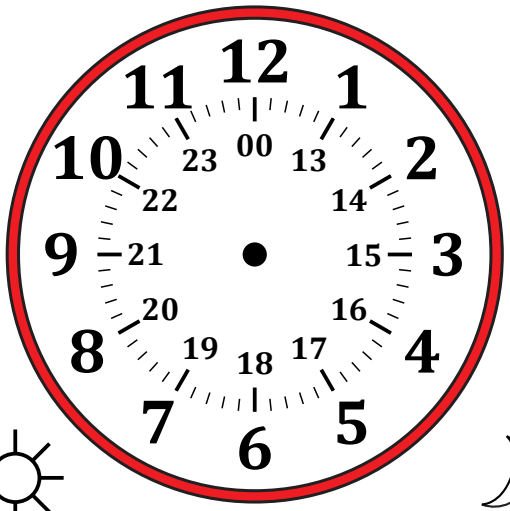

Mediodía Medianoche

20:15:00

2.

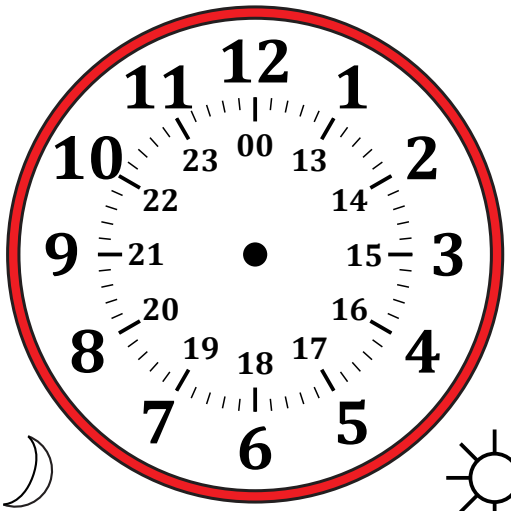

Medianoche Mediodía

03:53:30

3.

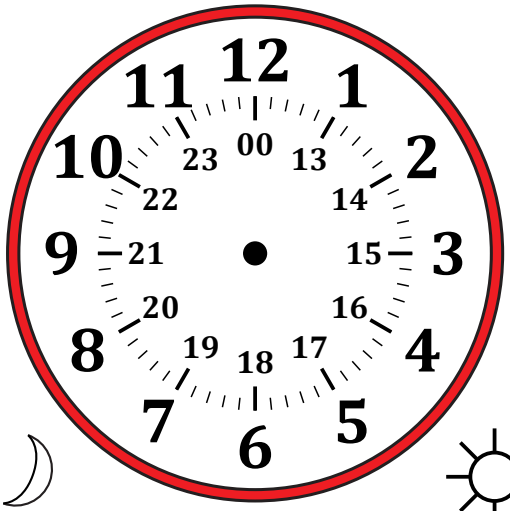

Medianoche Mediodía

09:29:30

4.

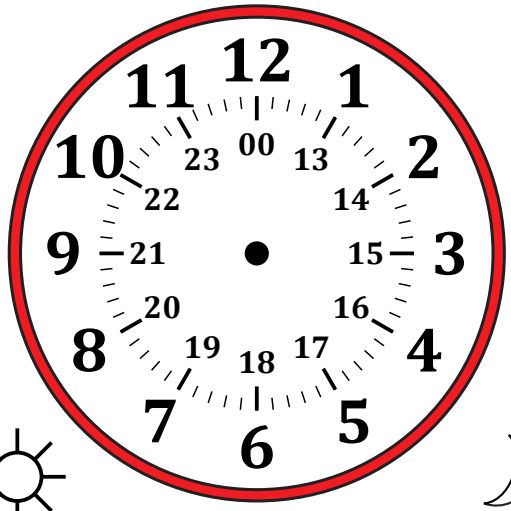

Mediodía Medianoche

14:48:00

Dibujar la Hora en Relojes Analógicos (J) Respuestas

Nombre: _____ Fecha: _____

Dibuje cada hora en el reloj que tiene encima.

1.

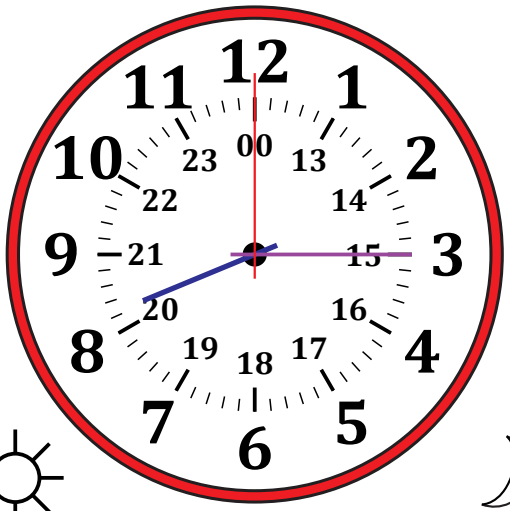

Mediodía Medianoche

20:15:00

2.

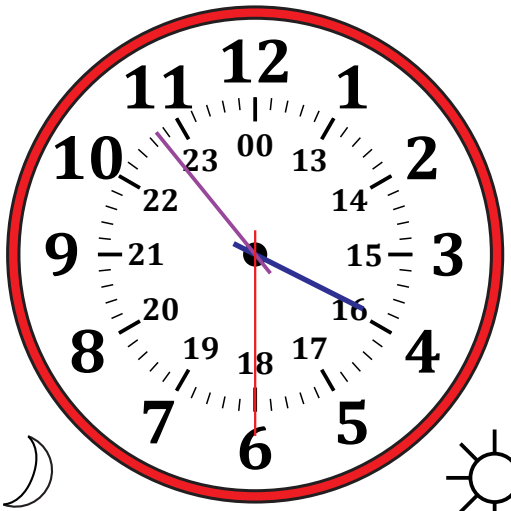

Medianoche Mediodía

03:53:30

3.

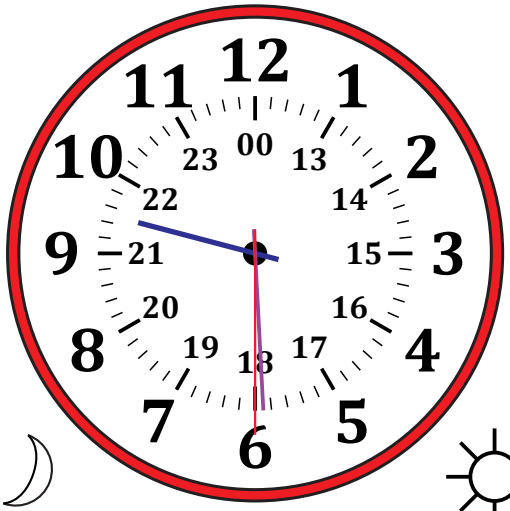

Medianoche Mediodía

09:29:30

4.

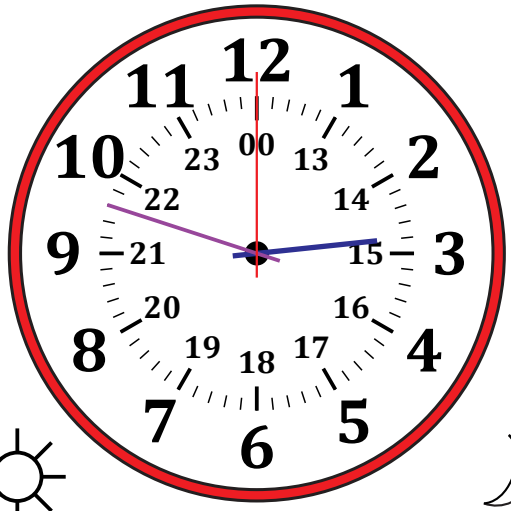

Mediodía Medianoche

14:48:00