Dibujar la Hora en Relojes Analógicos (E)

Nombre: _____ Fecha: _____

Dibuje cada hora en el reloj que tiene encima.

1.

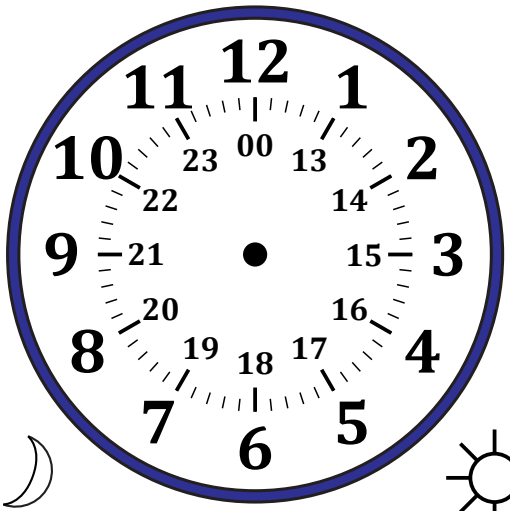

Medianoche Mediodía

04:00

2.

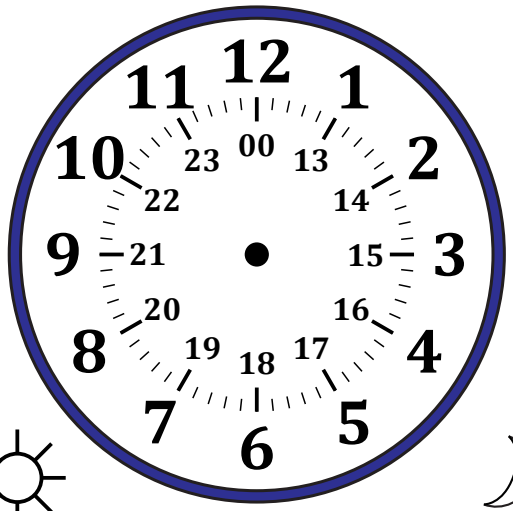

Mediodía Medianoche

20:00

3.

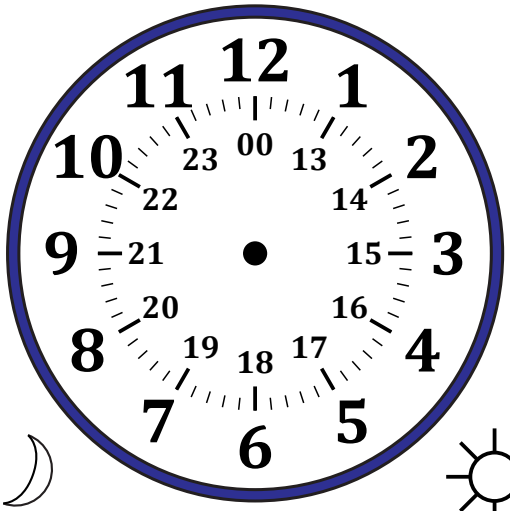

Medianoche Mediodía

06:00

4.

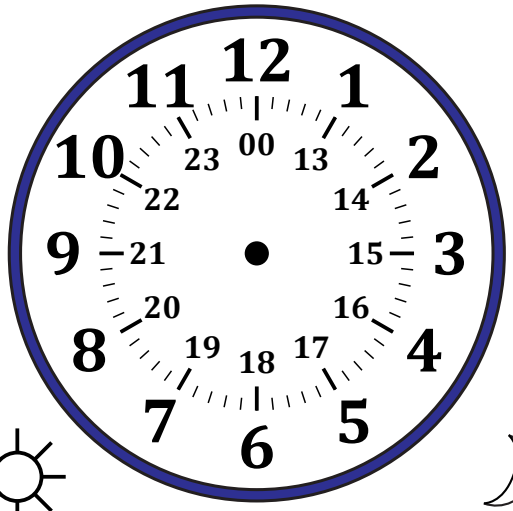

Mediodía Medianoche

15:00

Dibujar la Hora en Relojes Analógicos (E) Respuestas

Nombre: _____ Fecha: _____

Dibuje cada hora en el reloj que tiene encima.

1.

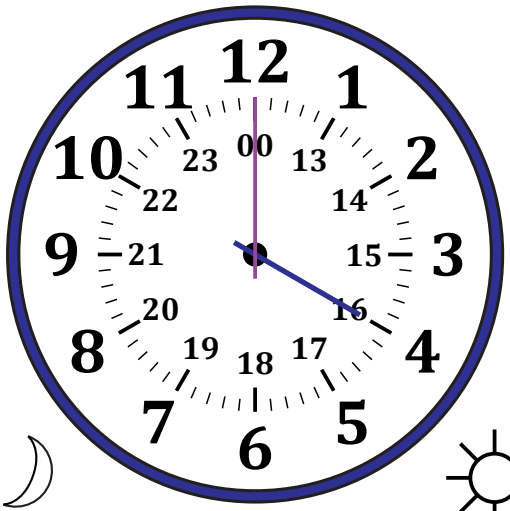

Medianoche Mediodía

04:00

2.

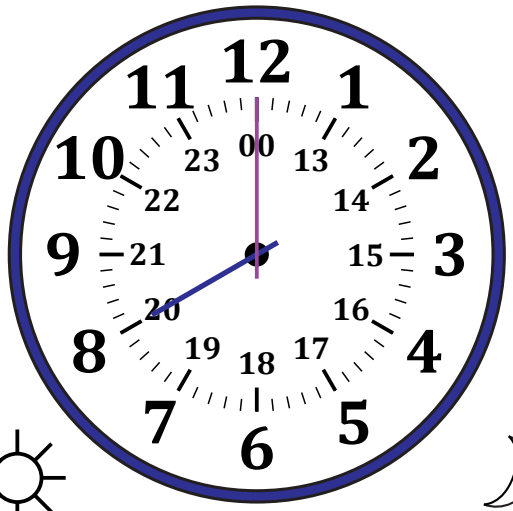

Mediodía Medianoche

20:00

3.

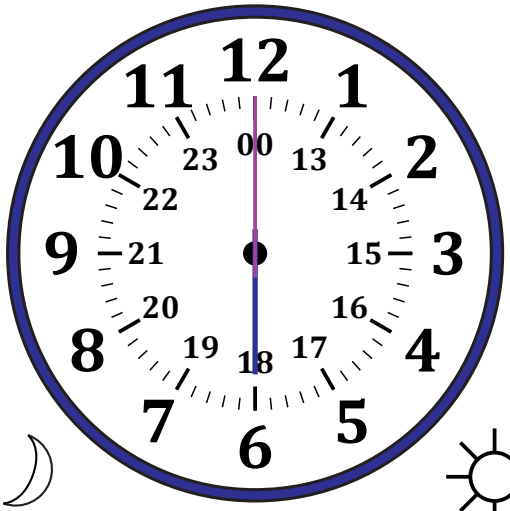

Medianoche Mediodía

06:00

4.

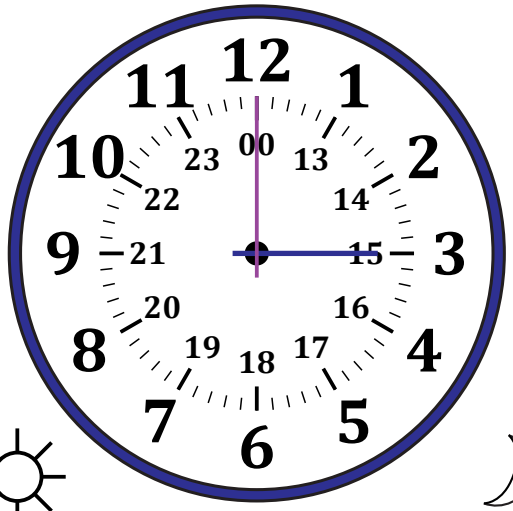

Mediodía Medianoche

15:00