Leer la Hora en Relojes Analógicos (H)

Nombre: _____ Fecha: _____

Lea cada hora y escríbala en el espacio debajo del reloj.

1.

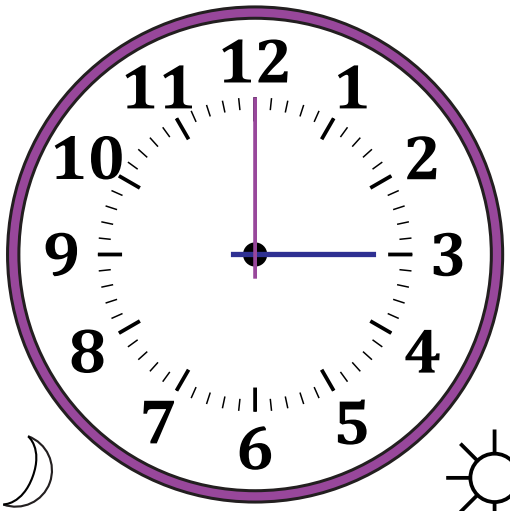

Medianoche Mediodía

_____

2.

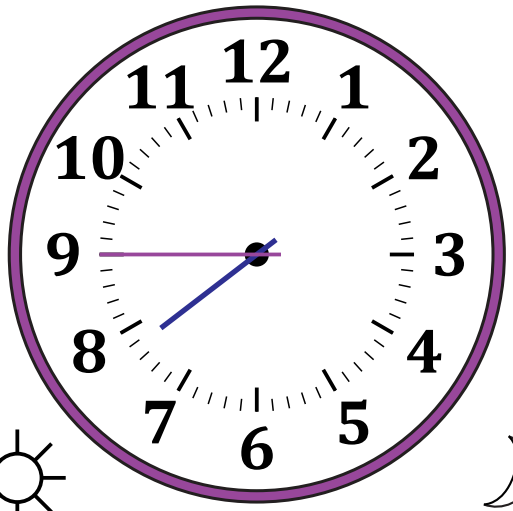

Mediodía Medianoche

_____

3.

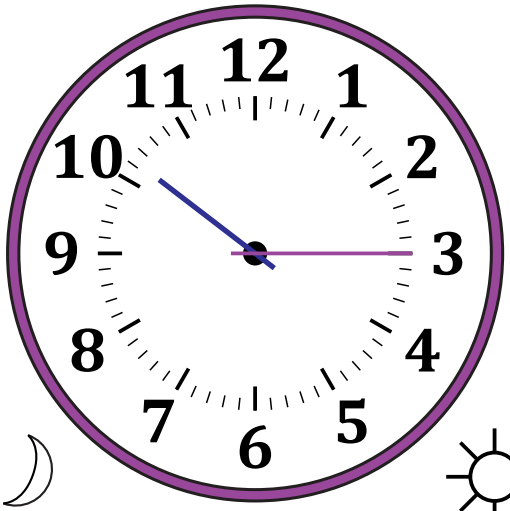

Medianoche Mediodía

_____

4.

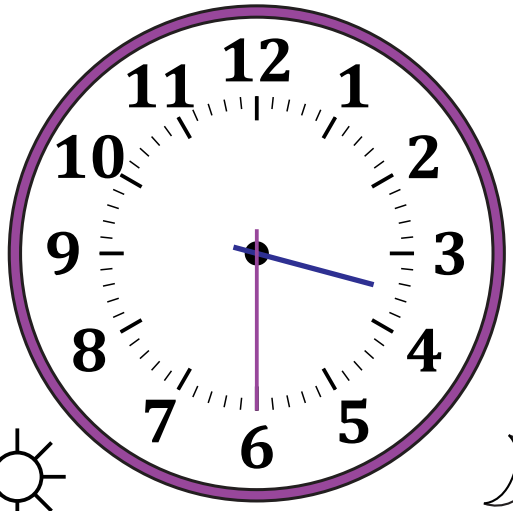

Mediodía Medianoche

_____

Leer la Hora en Relojes Analógicos (H) Respuestas

Nombre: _____ Fecha: _____

Lea cada hora y escríbala en el espacio debajo del reloj.

1.

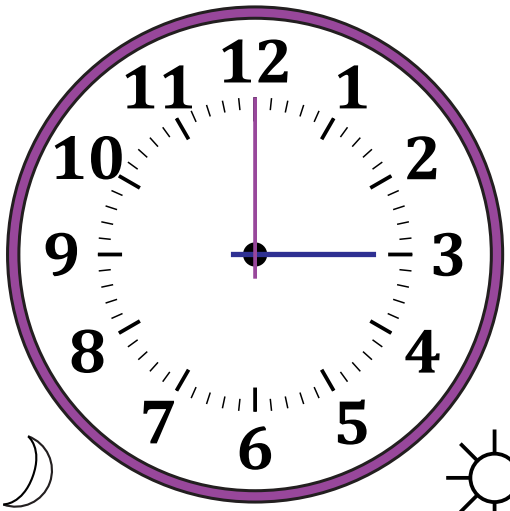

Medianoche Mediodía

3:00 AM

2.

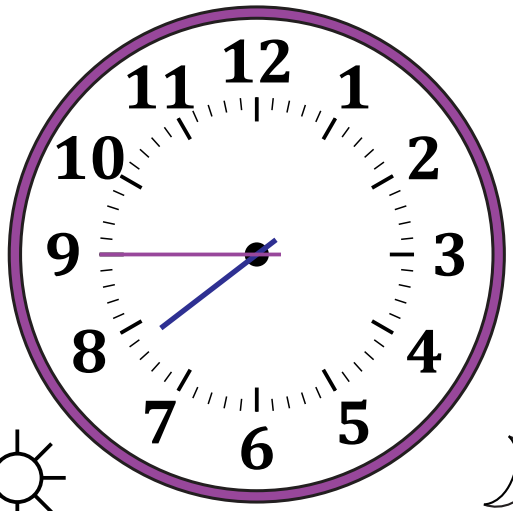

Mediodía Medianoche

7:45 PM

3.

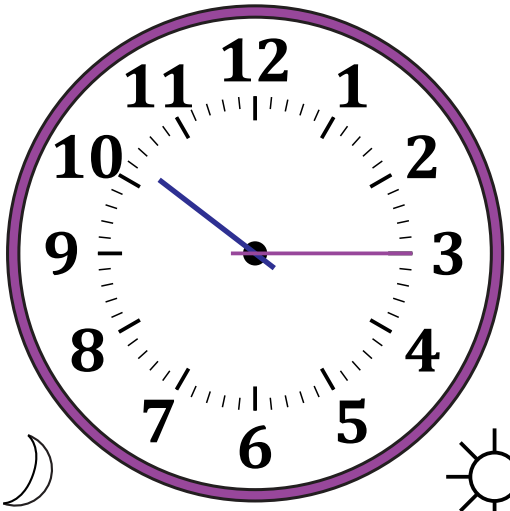

Medianoche Mediodía

10:15 AM

4.

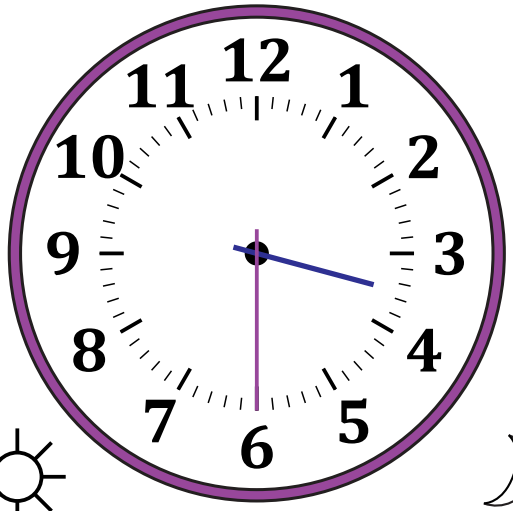

Mediodía Medianoche

3:30 PM