Leer la Hora en Relojes Analógicos (I)

Nombre: _____ Fecha: _____

Lea cada hora y escríbala en el espacio debajo del reloj.

1.

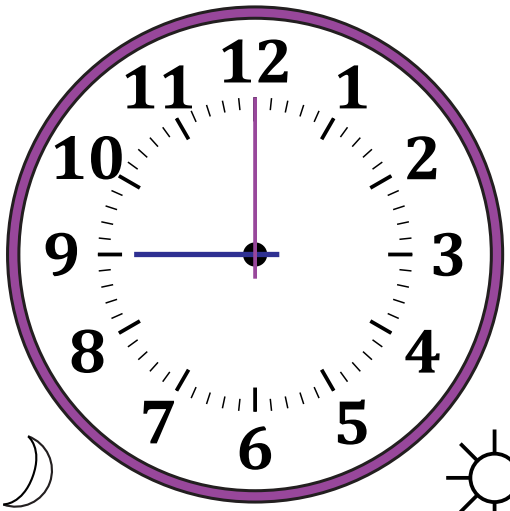

Medianoche Mediodía

_____

2.

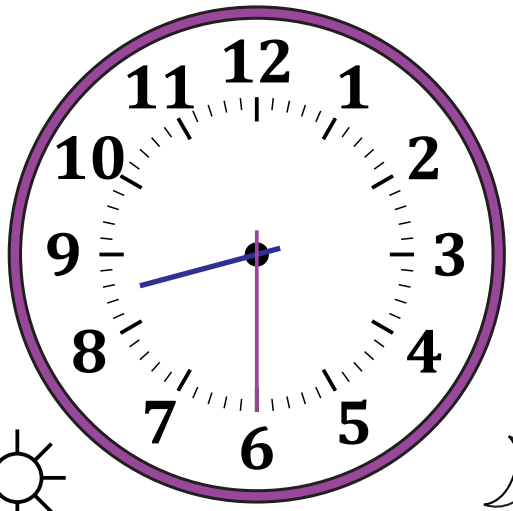

Mediodía Medianoche

_____

3.

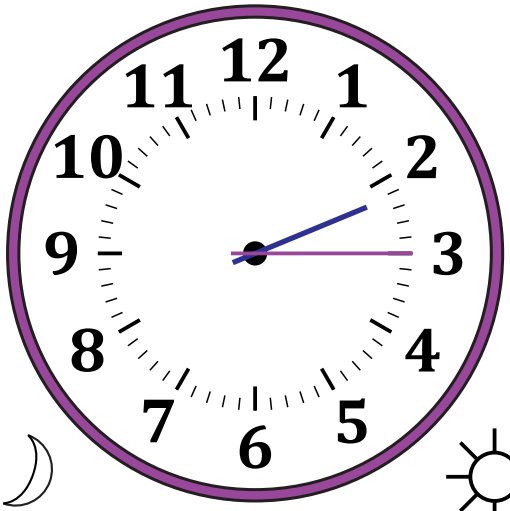

Medianoche Mediodía

_____

4.

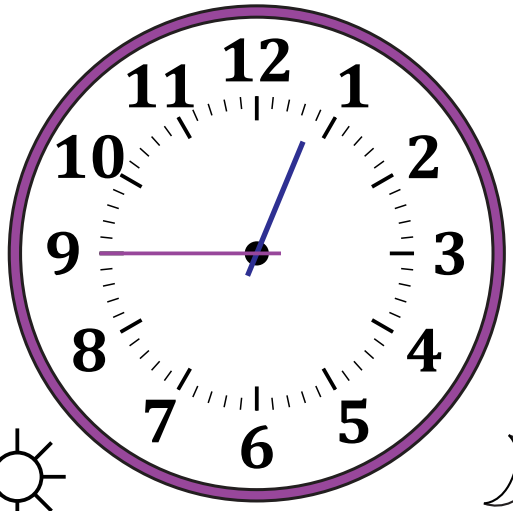

Mediodía Medianoche

_____

Leer la Hora en Relojes Analógicos (I) Respuestas

Nombre: _____ Fecha: _____

Lea cada hora y escríbala en el espacio debajo del reloj.

1.

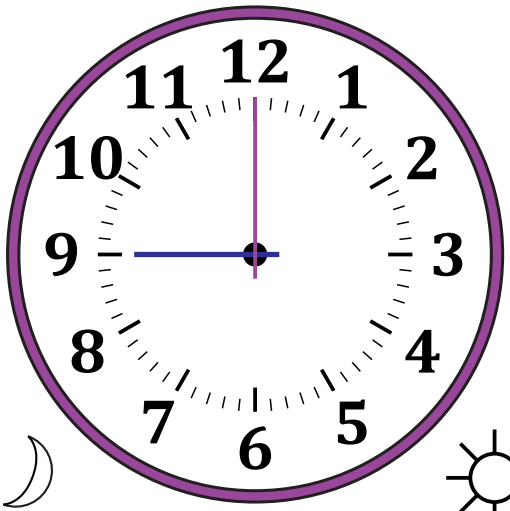

Medianoche Mediodía

9:00 AM

2.

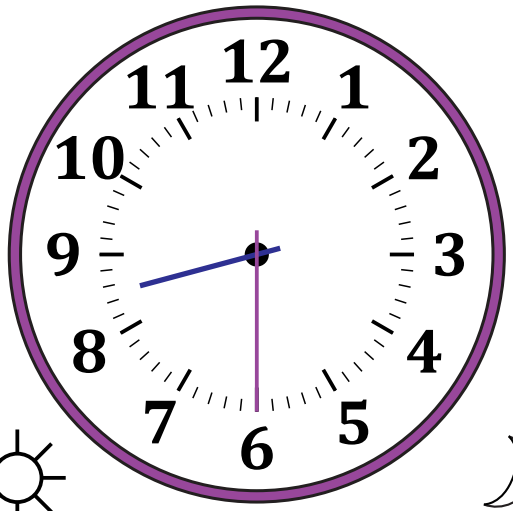

Mediodía Medianoche

8:30 PM

3.

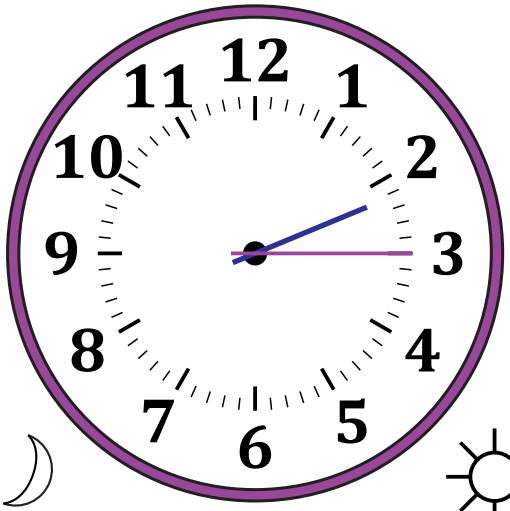

Medianoche Mediodía

2:15 AM

4.

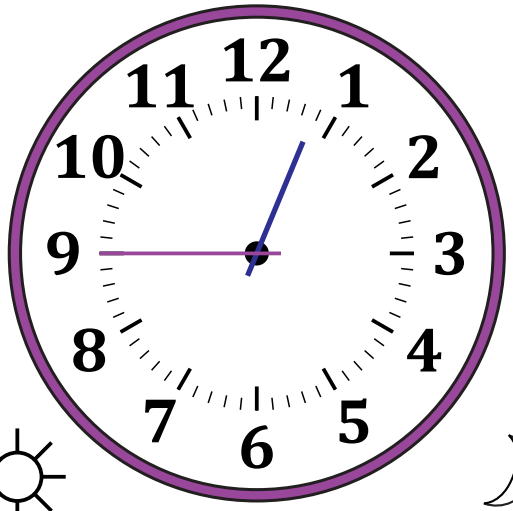

Mediodía Medianoche

12:45 PM