Leer la Hora en Relojes Analógicos (I)

Nombre: _____ Fecha: _____

Lea cada hora y escríbala en el espacio debajo del reloj.

1.

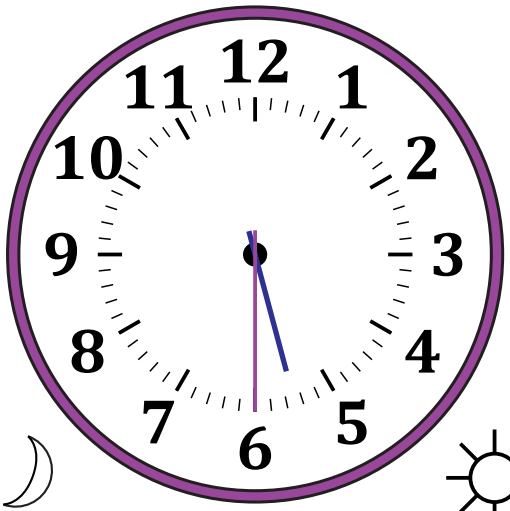

Medianoche Mediodía

_____

2.

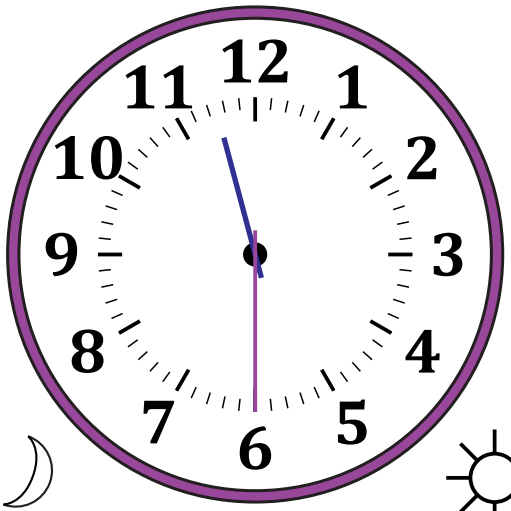

Medianoche Mediodía

_____

3.

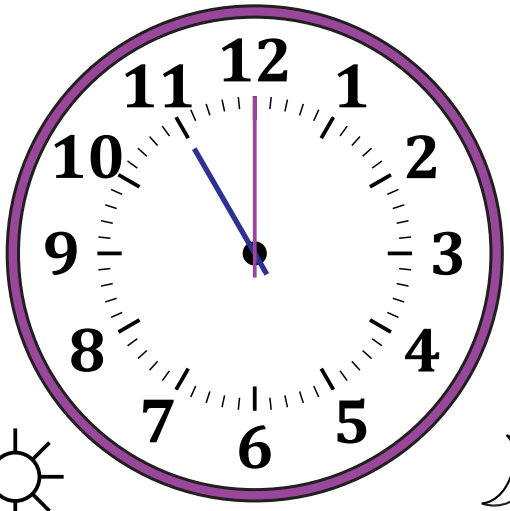

Mediodía Medianoche

_____

4.

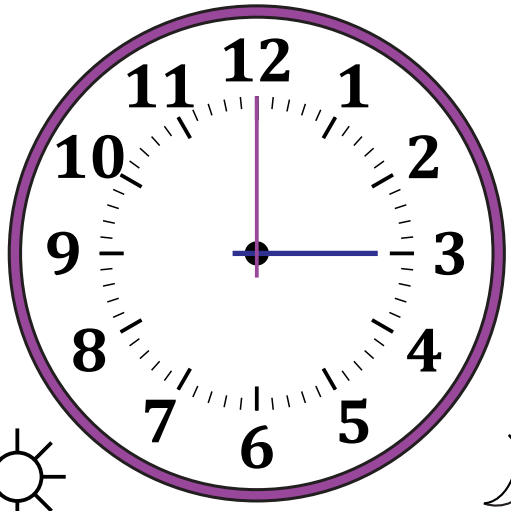

Mediodía Medianoche

_____

Leer la Hora en Relojes Analógicos (I) Respuestas

Nombre: _____ Fecha: _____

Lea cada hora y escríbala en el espacio debajo del reloj.

1.

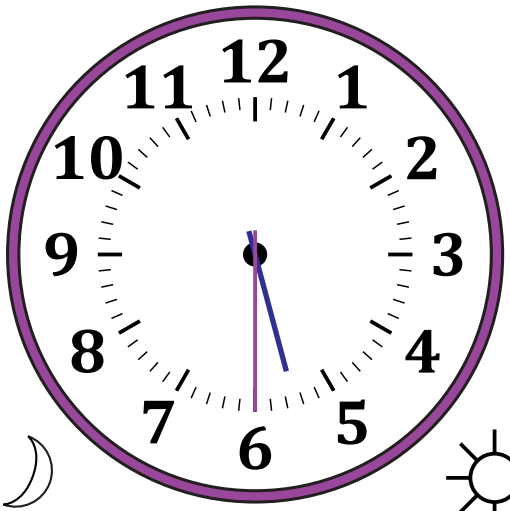

Medianoche Mediodía

5:30 AM

2.

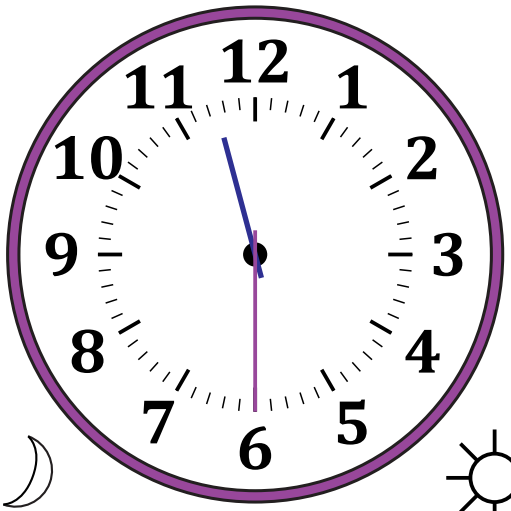

Medianoche Mediodía

11:30 AM

3.

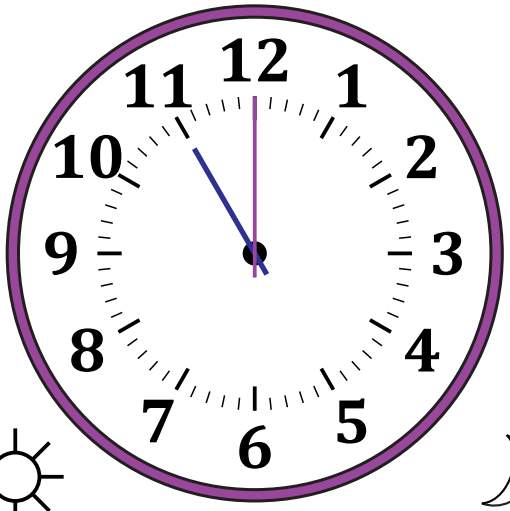

Mediodía Medianoche

11:00 PM

4.

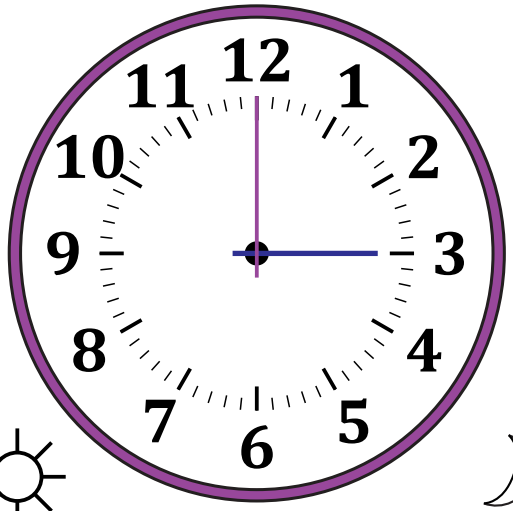

Mediodía Medianoche

3:00 PM