Leer la Hora en Relojes Analógicos (A)

Nombre: _____ Fecha: _____

Lea cada hora y escríbala en el espacio debajo del reloj.

1.

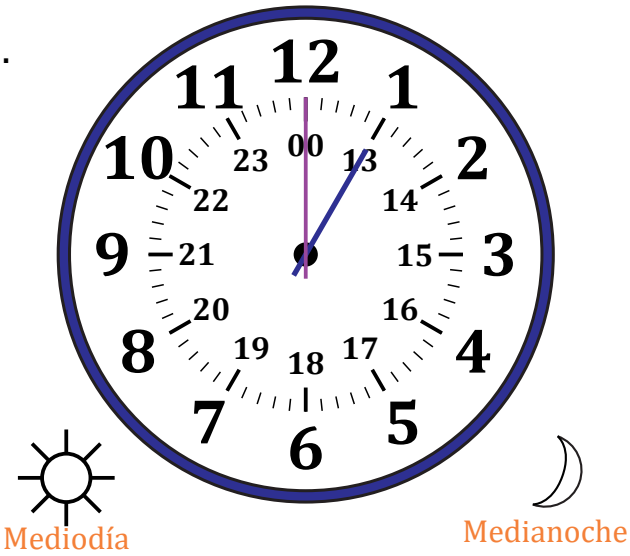

_____

2.

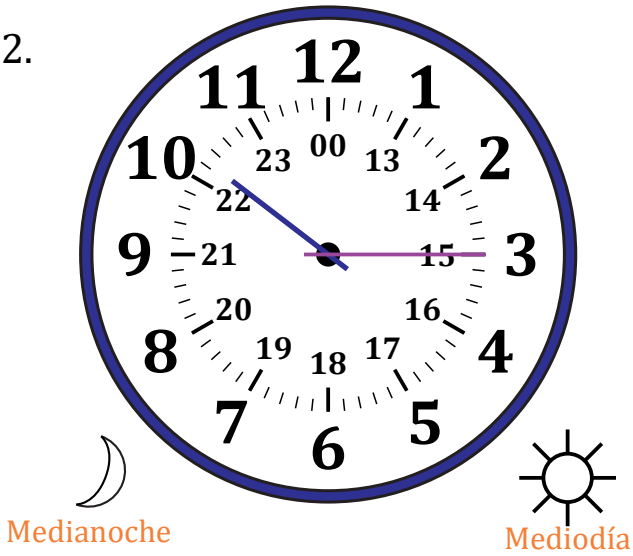

_____

3.

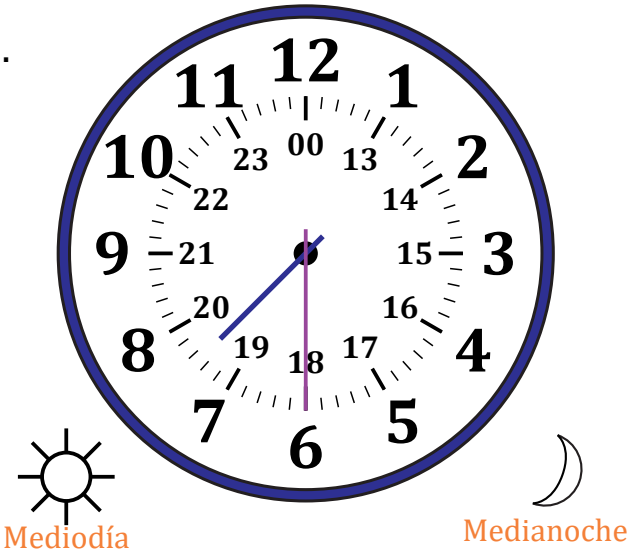

_____

4.

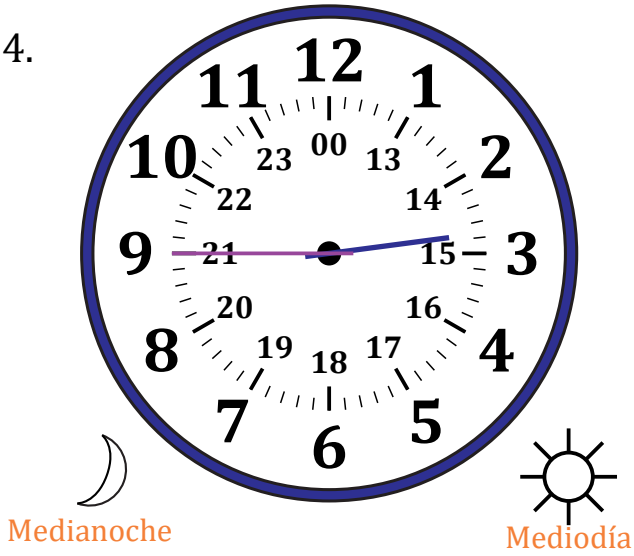

_____

Leer la Hora en Relojes Analógicos (A) Respuestas

Nombre: _____ Fecha: _____

Lea cada hora y escríbala en el espacio debajo del reloj.

1.

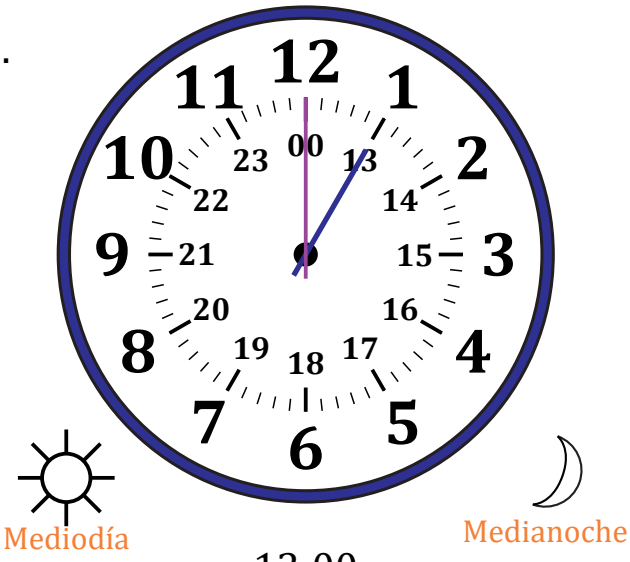

13:00

2.

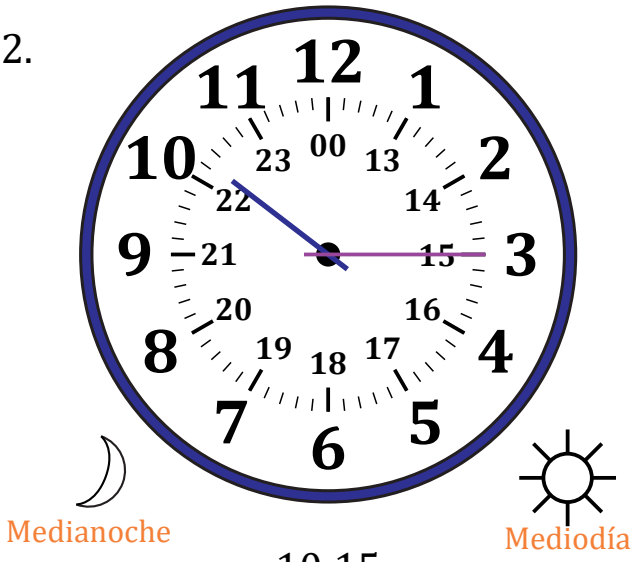

10:15

3.

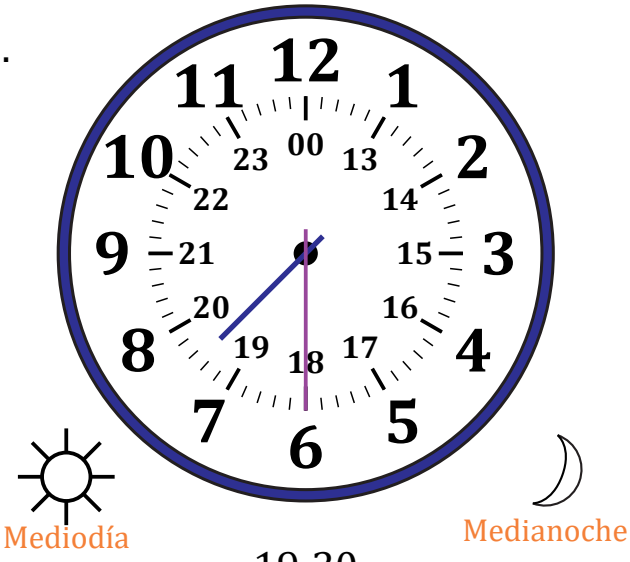

19:30

4.

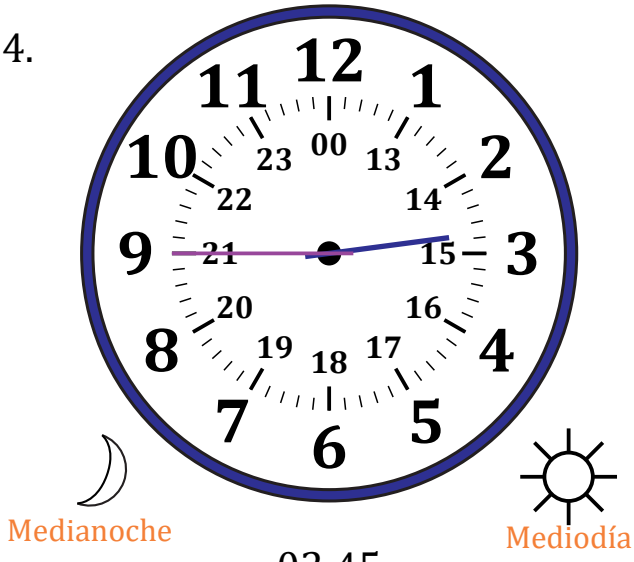

02:45

Leer la Hora en Relojes Analógicos (B)

Nombre: _____ Fecha: _____

Lea cada hora y escríbala en el espacio debajo del reloj.

1.

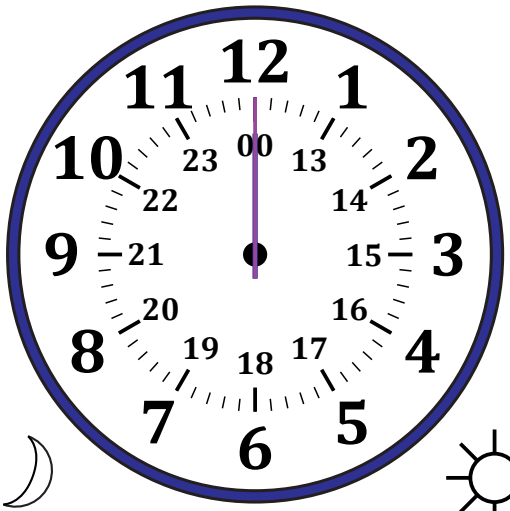

Medianoche Mediodía

_____

2.

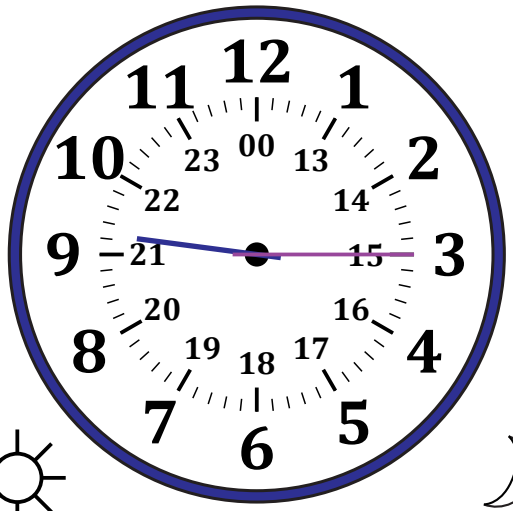

Mediodía Medianoche

_____

3.

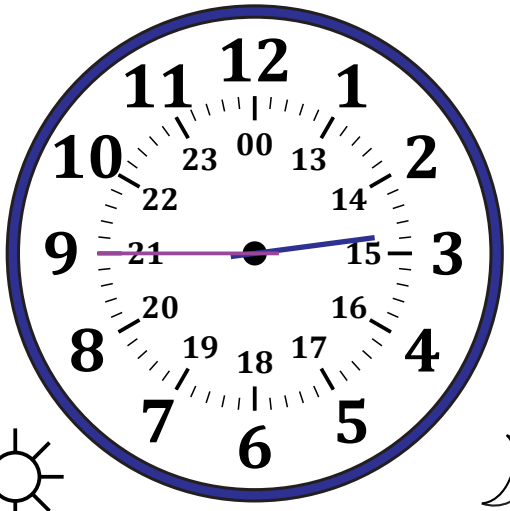

Mediodía Medianoche

_____

4.

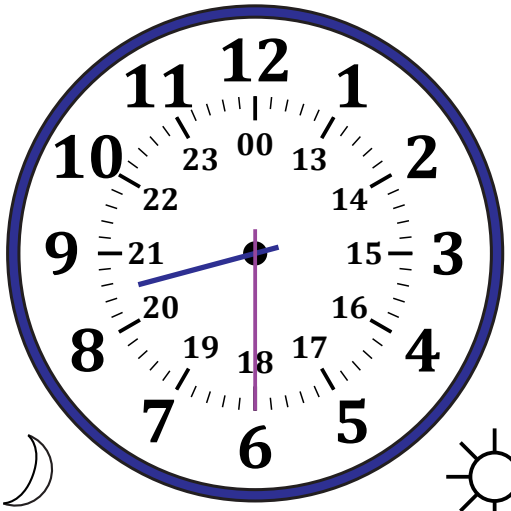

Medianoche Mediodía

_____

Leer la Hora en Relojes Analógicos (B) Respuestas

Nombre: _____ Fecha: _____

Lea cada hora y escríbala en el espacio debajo del reloj.

1.

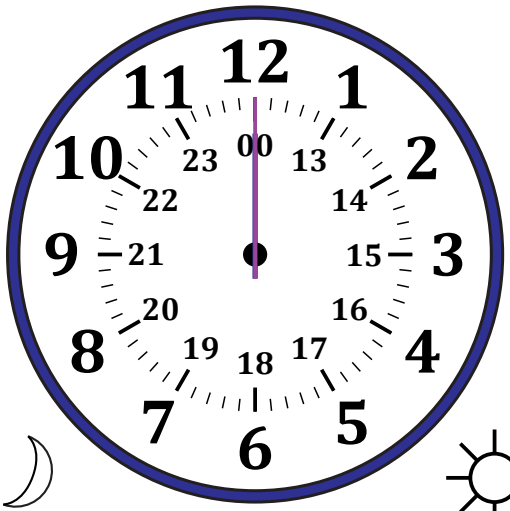

Medianoche Mediodía

00:00

2.

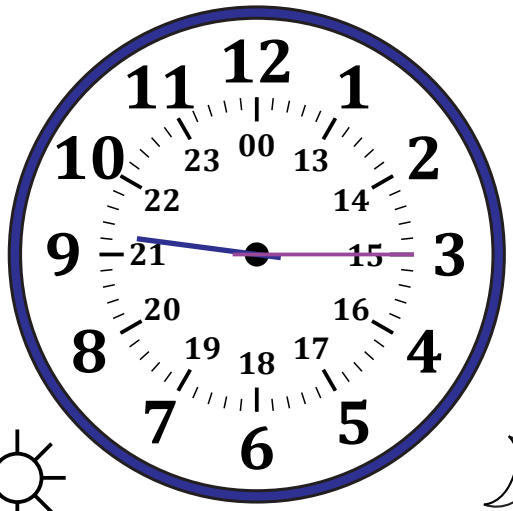

Mediodía Medianoche

21:15

3.

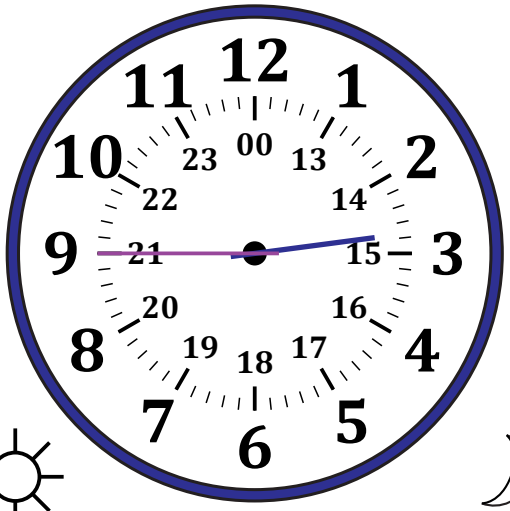

Mediodía Medianoche

14:45

4.

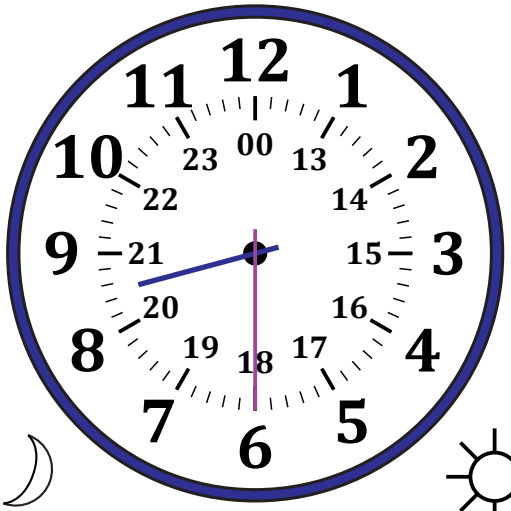

Medianoche Mediodía

08:30

Leer la Hora en Relojes Analógicos (C)

Nombre: _____ Fecha: _____

Lea cada hora y escríbala en el espacio debajo del reloj.

1.

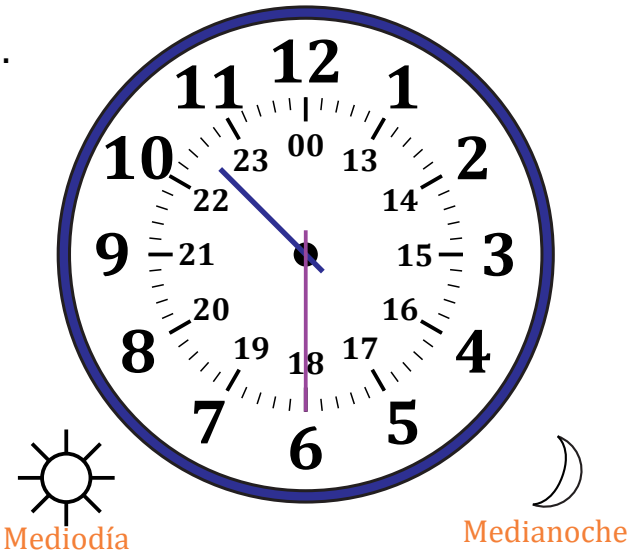

_____

2.

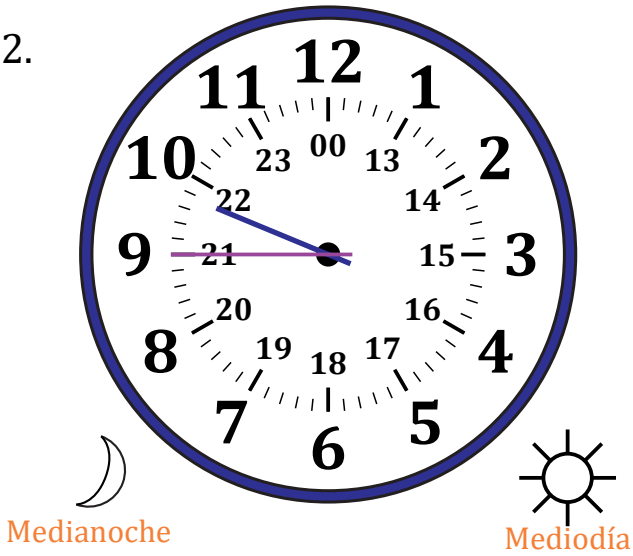

_____

3.

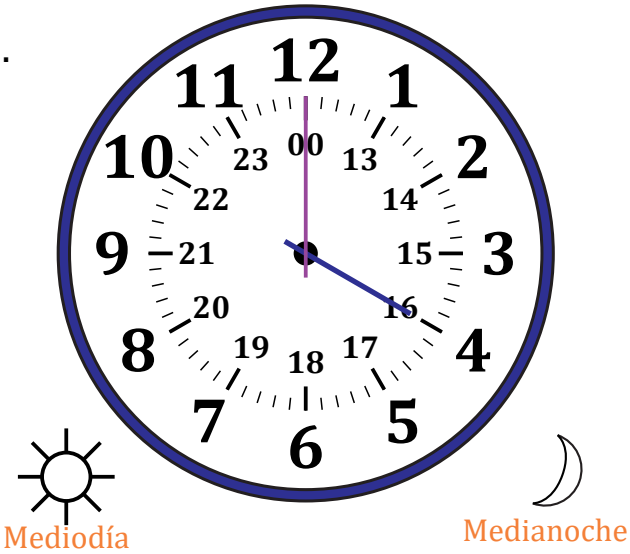

_____

4.

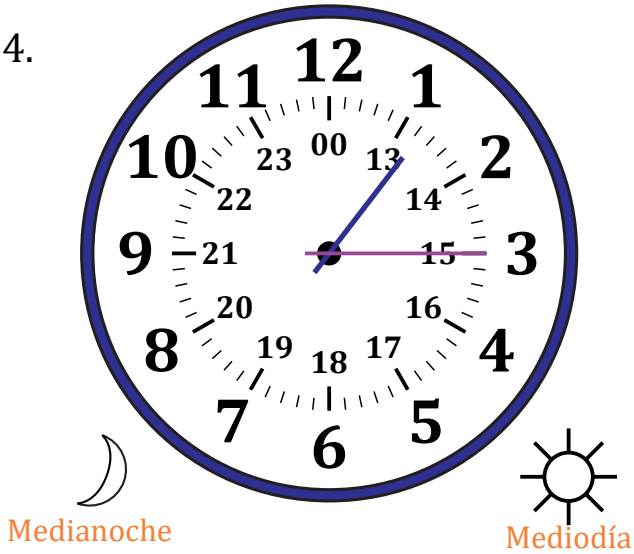

_____

Leer la Hora en Relojes Analógicos (C) Respuestas

Nombre: _____ Fecha: _____

Lea cada hora y escríbala en el espacio debajo del reloj.

1.

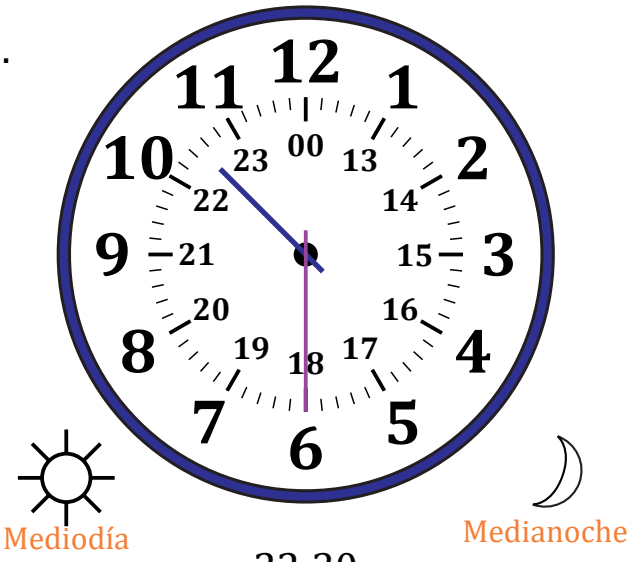

22:30

2.

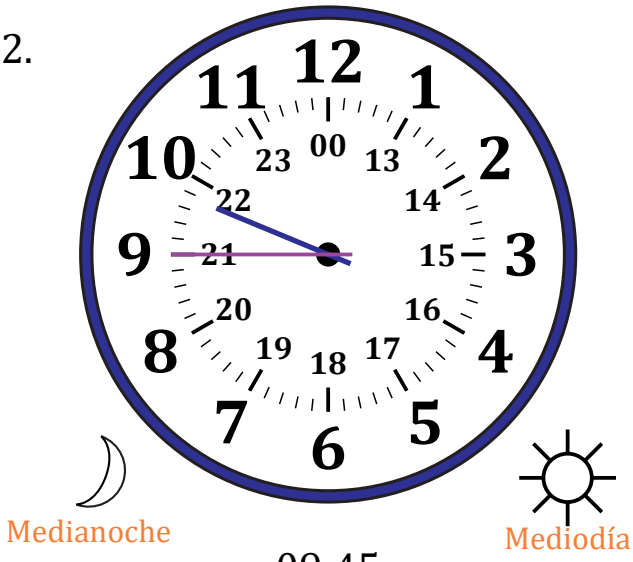

09:45

3.

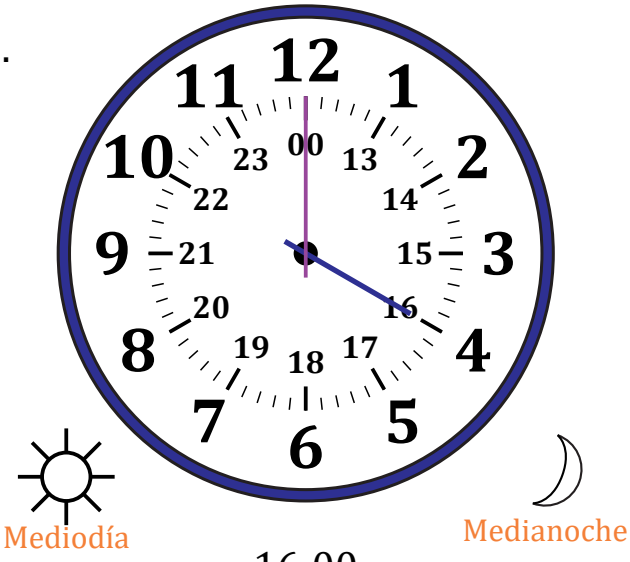

16:00

4.

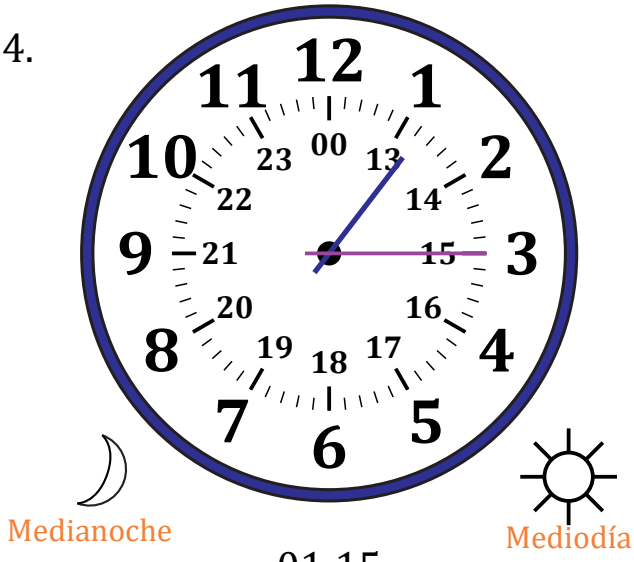

01:15

Leer la Hora en Relojes Analógicos (D)

Nombre: _____ Fecha: _____

Lea cada hora y escríbala en el espacio debajo del reloj.

1.

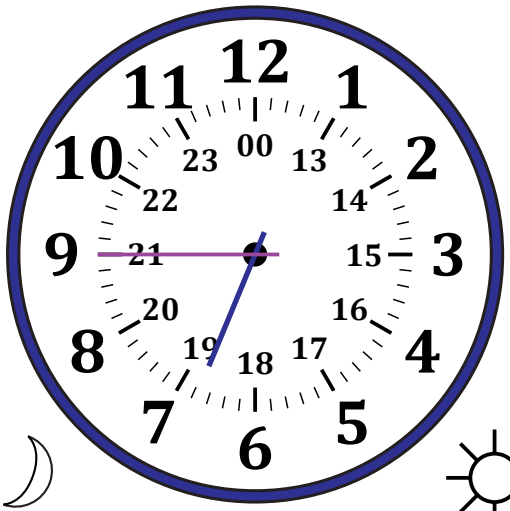

Medianoche Mediodía

_____

2.

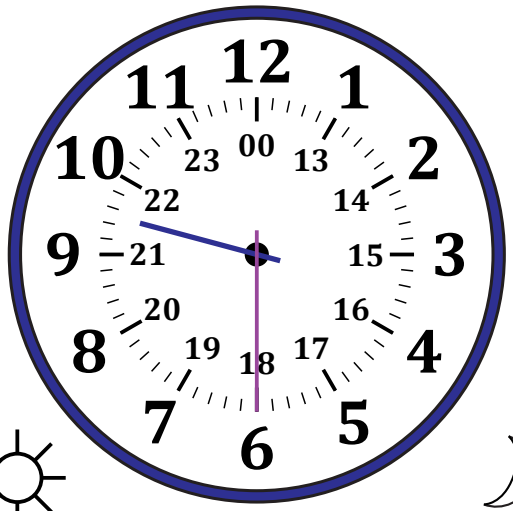

Mediodía Medianoche

_____

3.

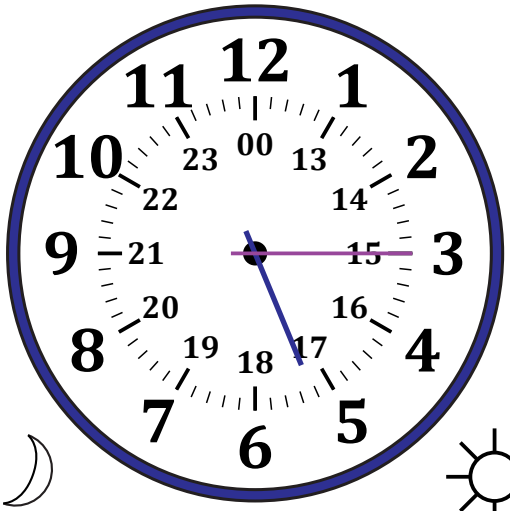

Medianoche Mediodía

_____

4.

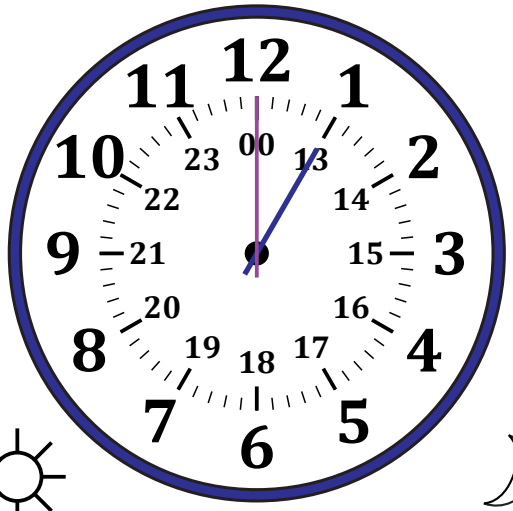

Mediodía Medianoche

_____

Leer la Hora en Relojes Analógicos (D) Respuestas

Nombre: _____ Fecha: _____

Lea cada hora y escríbala en el espacio debajo del reloj.

1.

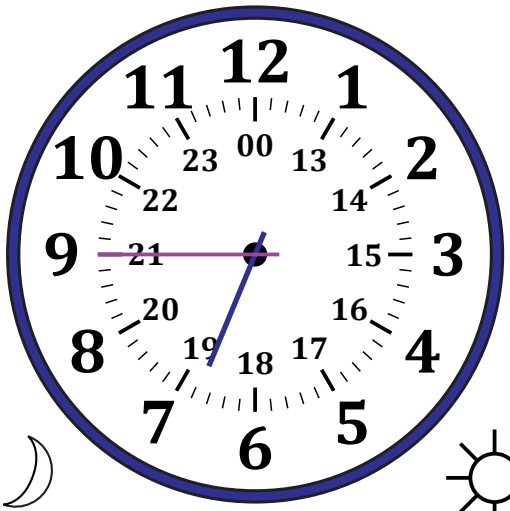

Medianoche Mediodía

06:45

2.

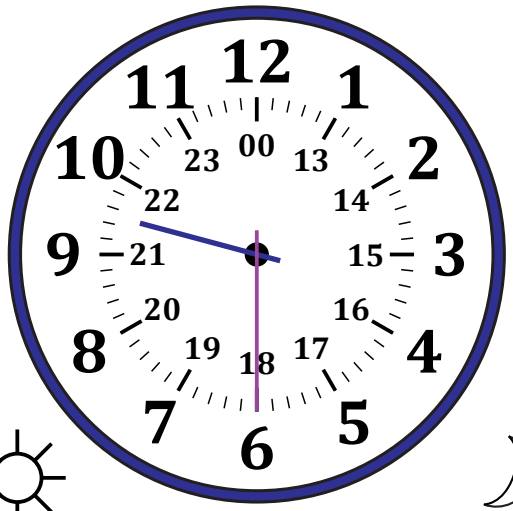

Mediodía Medianoche

21:30

3.

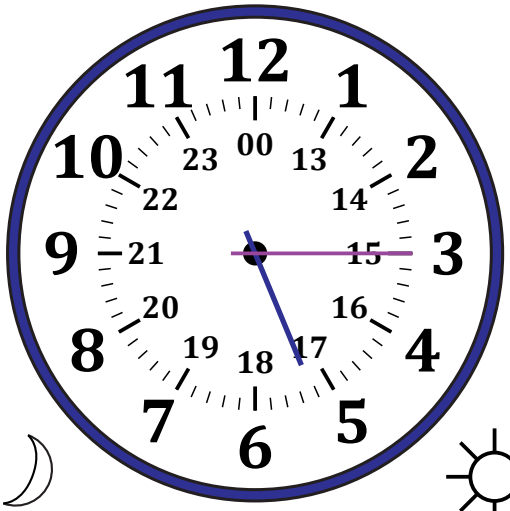

Medianoche Mediodía

05:15

4.

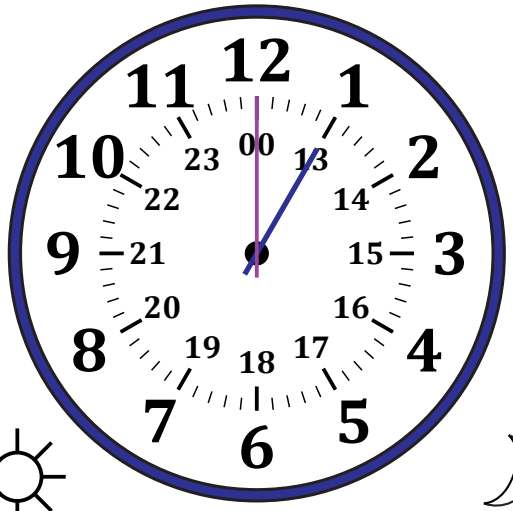

Mediodía Medianoche

13:00

Leer la Hora en Relojes Analógicos (E)

Nombre: _____ Fecha: _____

Lea cada hora y escríbala en el espacio debajo del reloj.

1.

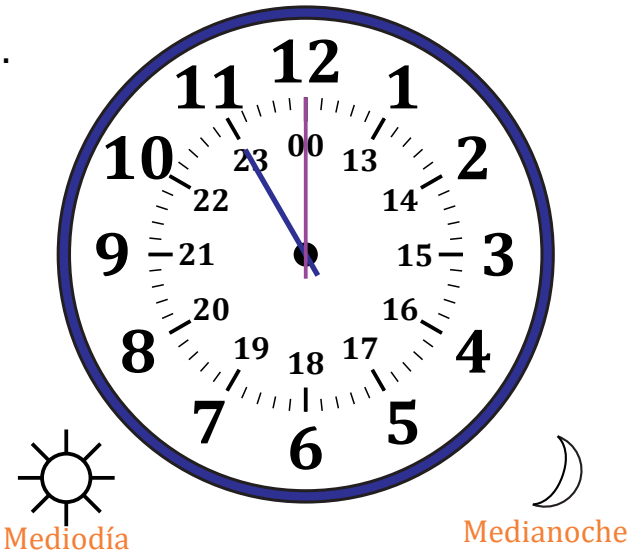

_____

2.

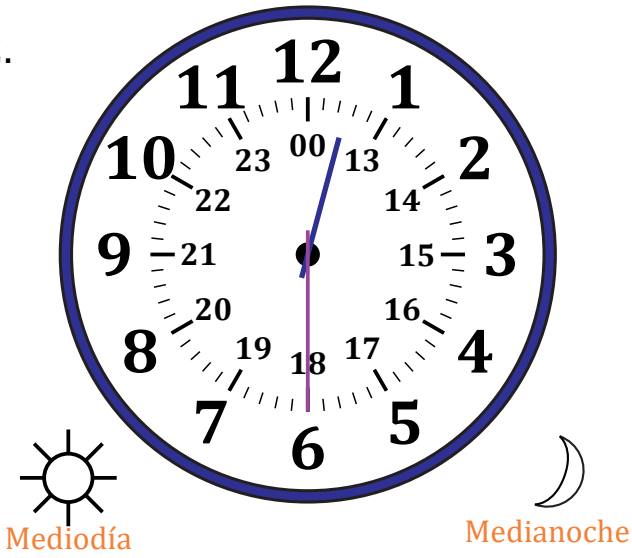

_____

3.

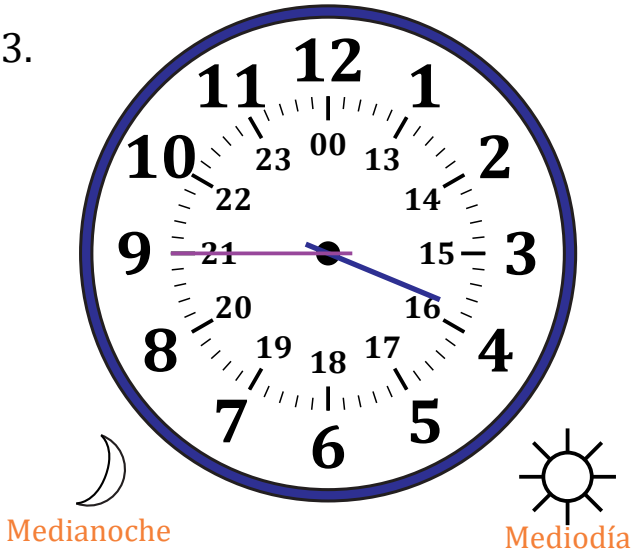

_____

4.

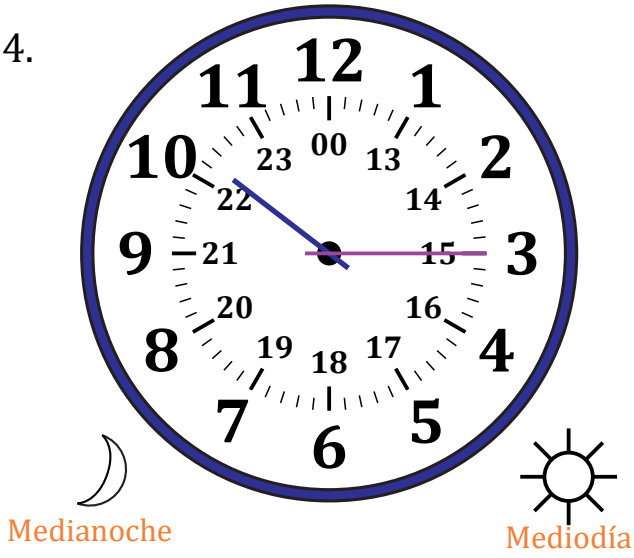

_____

Leer la Hora en Relojes Analógicos (E) Respuestas

Nombre: _____ Fecha: _____

Lea cada hora y escríbala en el espacio debajo del reloj.

1.

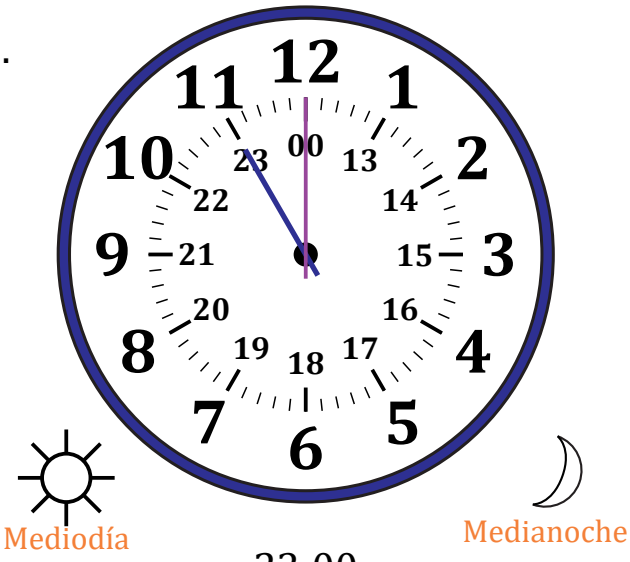

23:00

2.

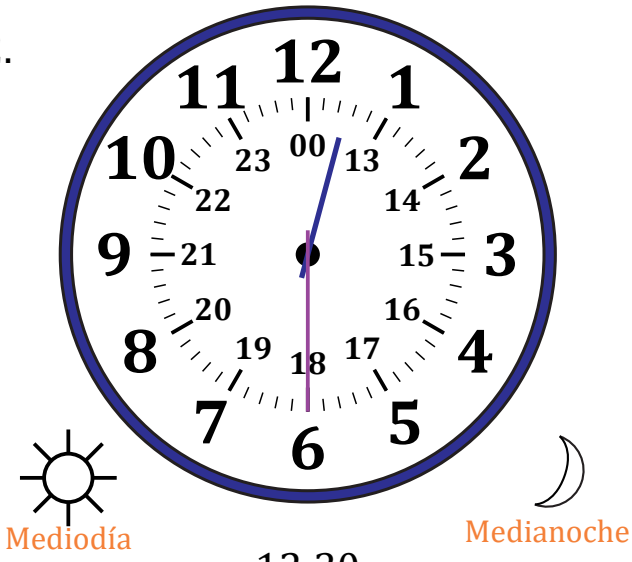

12:30

3.

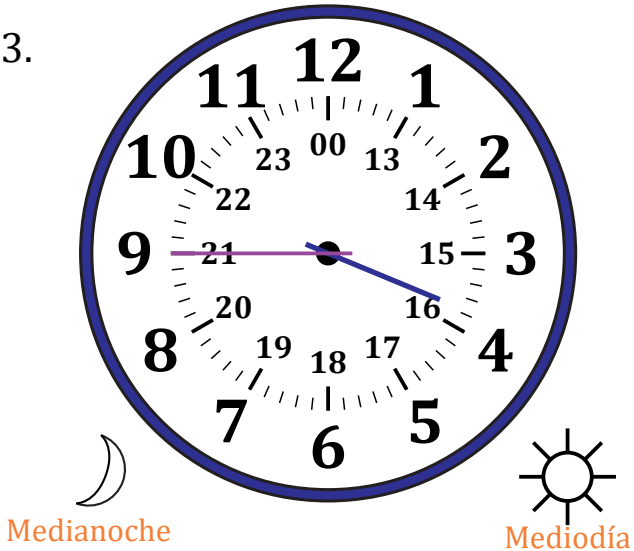

03:45

4.

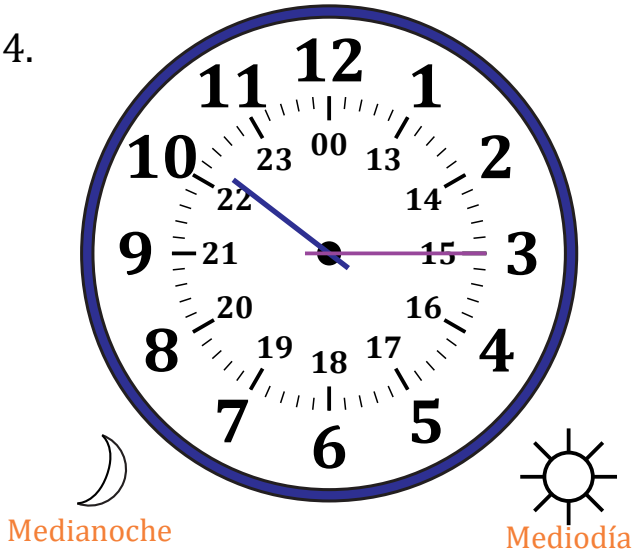

10:15

Leer la Hora en Relojes Analógicos (F)

Nombre: _____ Fecha: _____

Lea cada hora y escríbala en el espacio debajo del reloj.

1.

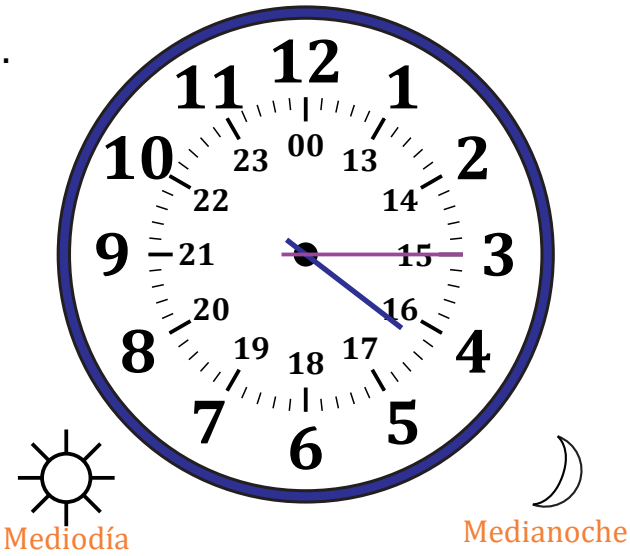

_____

2.

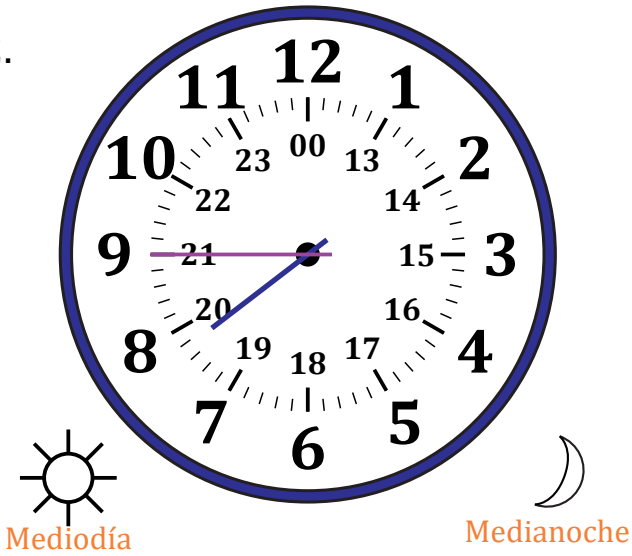

_____

3.

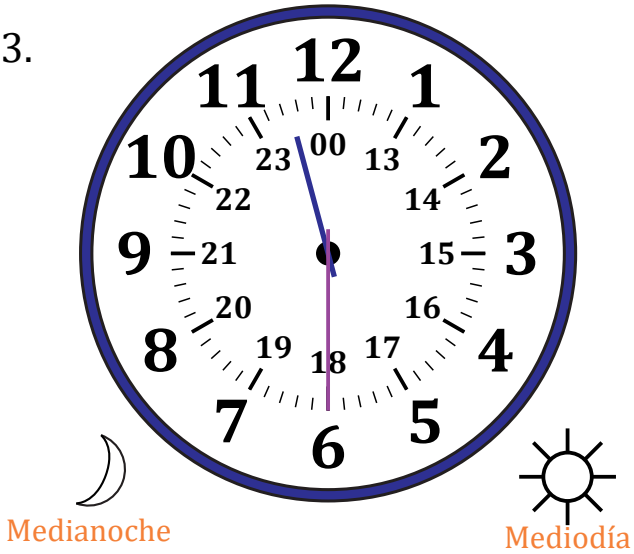

_____

4.

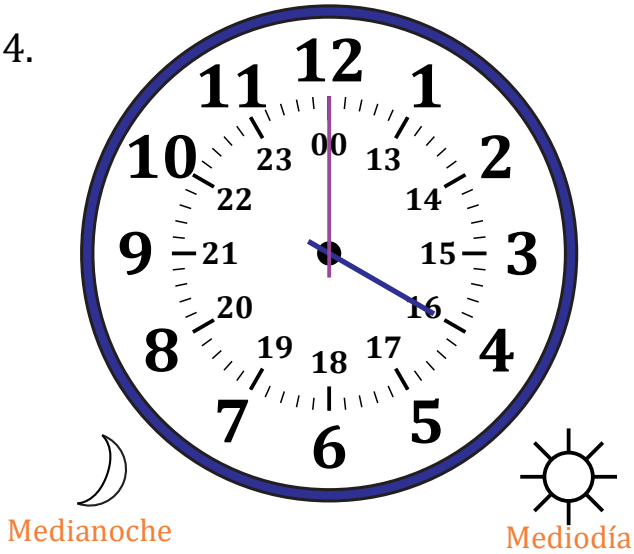

_____

Leer la Hora en Relojes Analógicos (F) Respuestas

Nombre: _____ Fecha: _____

Lea cada hora y escríbala en el espacio debajo del reloj.

1.

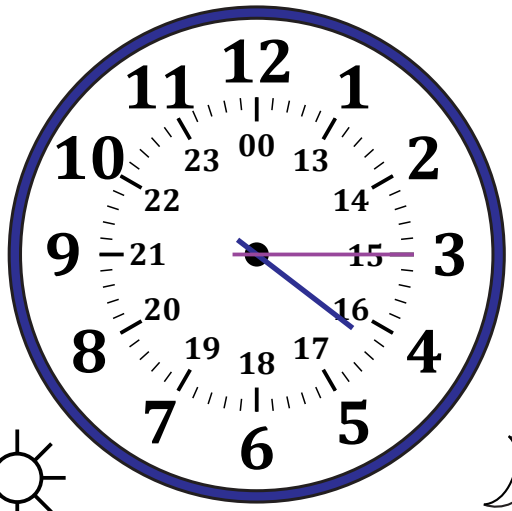

16:15

2.

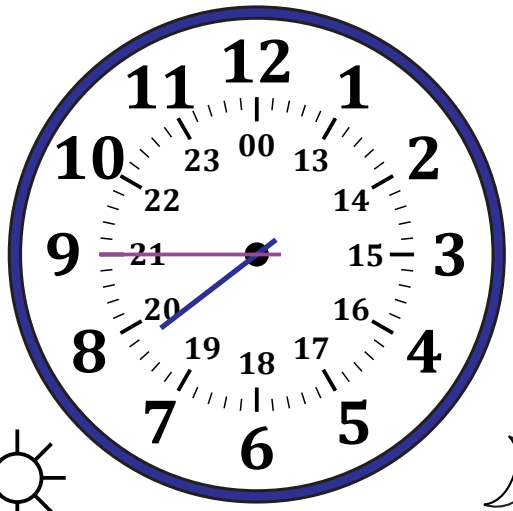

19:45

3.

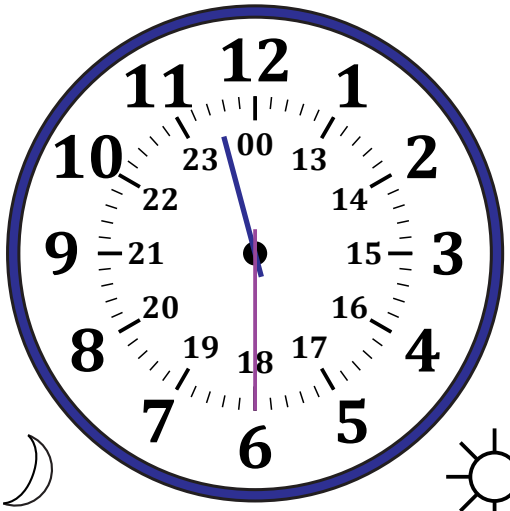

11:30

4.

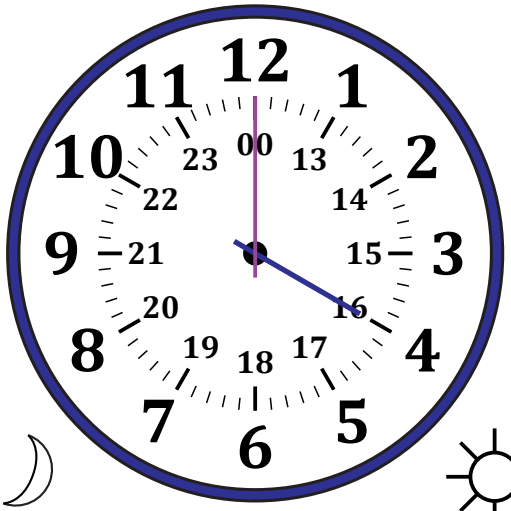

04:00

Leer la Hora en Relojes Analógicos (G)

Nombre: _____ Fecha: _____

Lea cada hora y escríbala en el espacio debajo del reloj.

1.

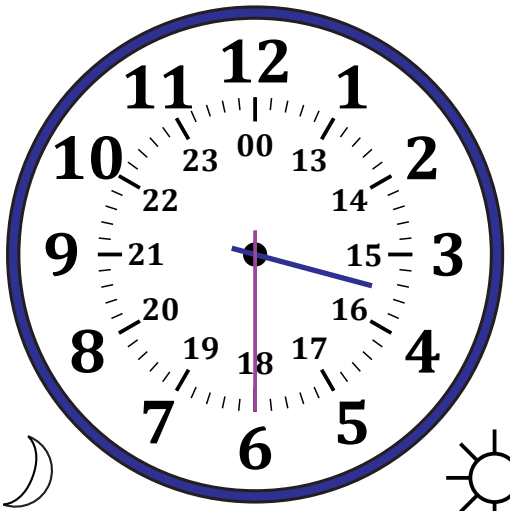

Medianoche Mediodía

_____

2.

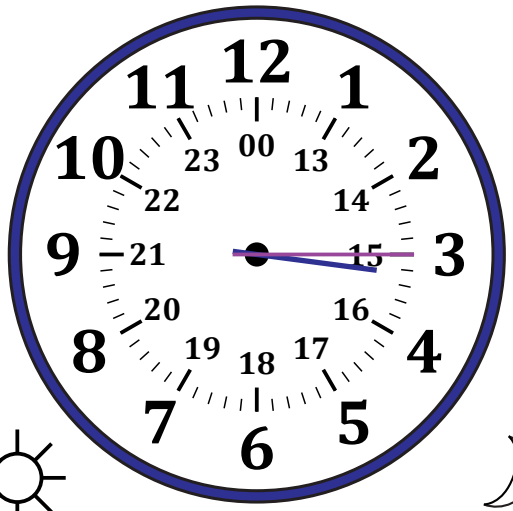

Mediodía Medianoche

_____

3.

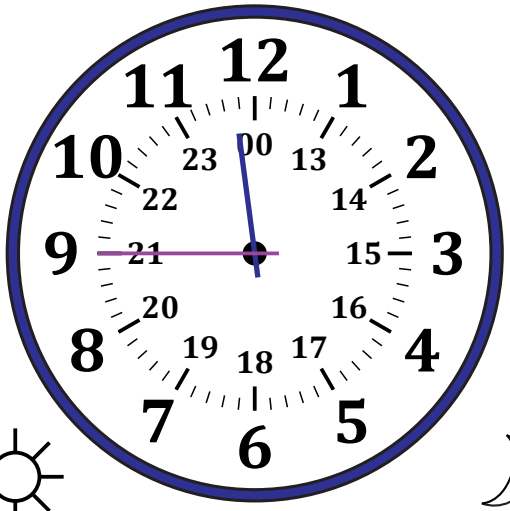

Mediodía Medianoche

_____

4.

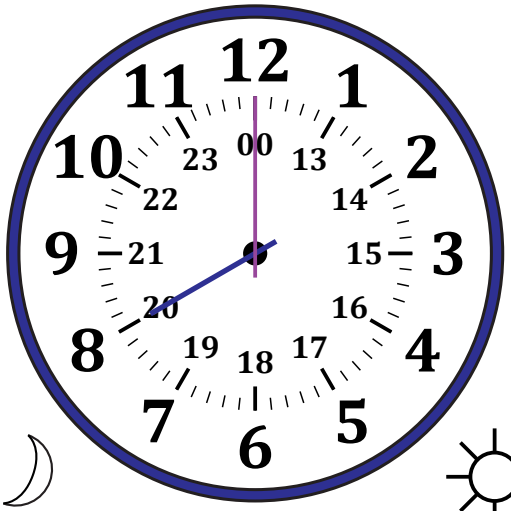

Medianoche Mediodía

_____

Leer la Hora en Relojes Analógicos (G) Respuestas

Nombre: _____ Fecha: _____

Lea cada hora y escríbala en el espacio debajo del reloj.

1.

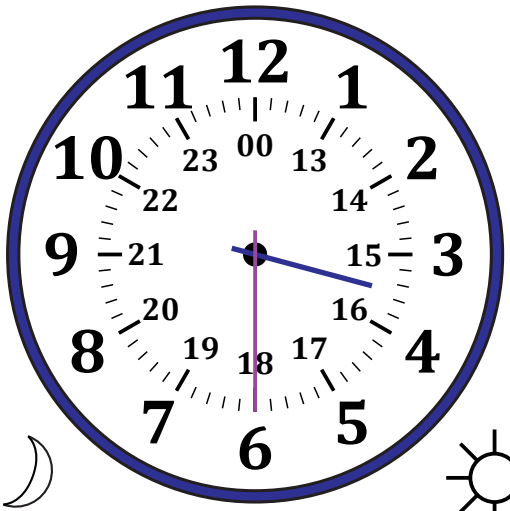

Medianoche Mediodía

03:30

2.

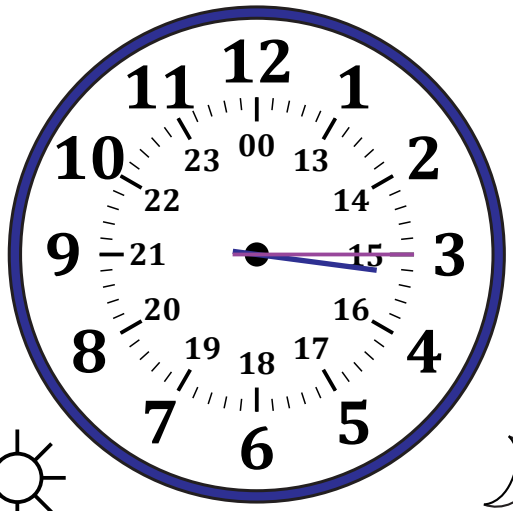

Mediodía Medianoche

15:15

3.

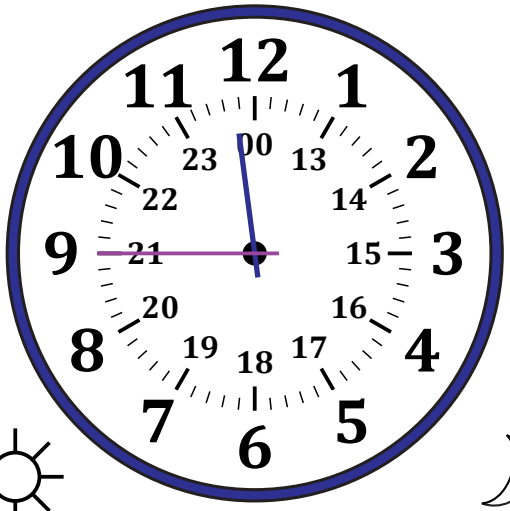

Mediodía Medianoche

23:45

4.

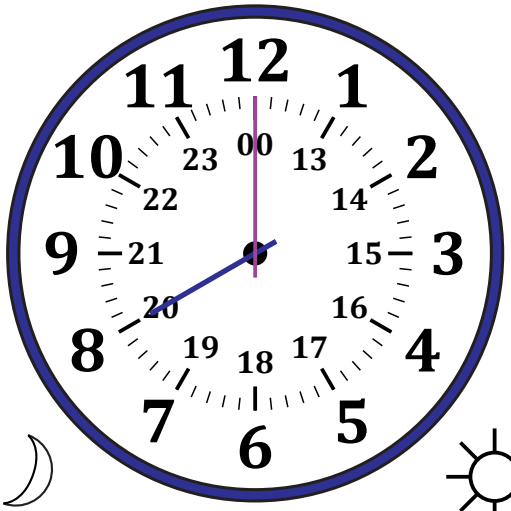

Medianoche Mediodía

08:00

Leer la Hora en Relojes Analógicos (H)

Nombre: _____ Fecha: _____

Lea cada hora y escríbala en el espacio debajo del reloj.

1.

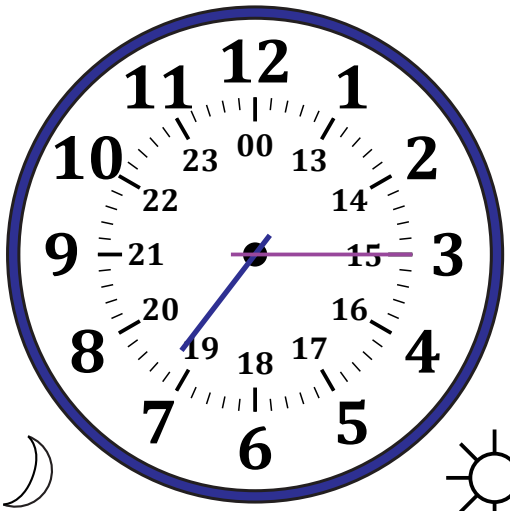

Medianoche Mediodía

_____

2.

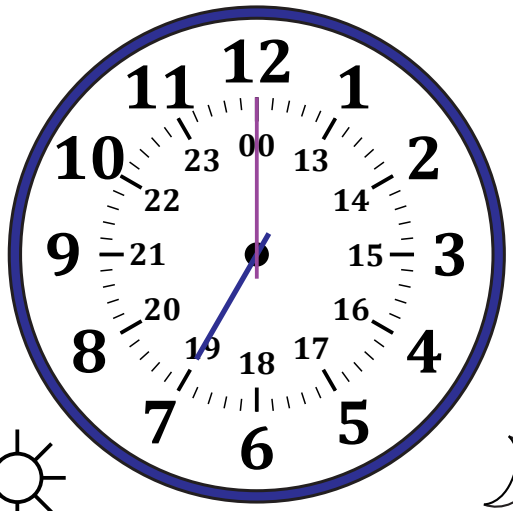

Mediodía Medianoche

_____

3.

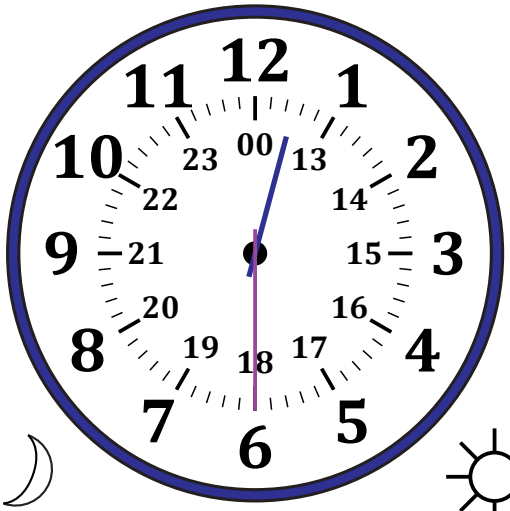

Medianoche Mediodía

_____

4.

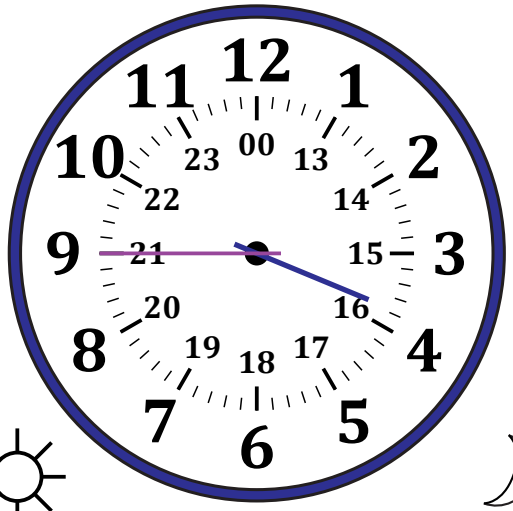

Mediodía Medianoche

_____

Leer la Hora en Relojes Analógicos (H) Respuestas

Nombre: _____ Fecha: _____

Lea cada hora y escríbala en el espacio debajo del reloj.

1.

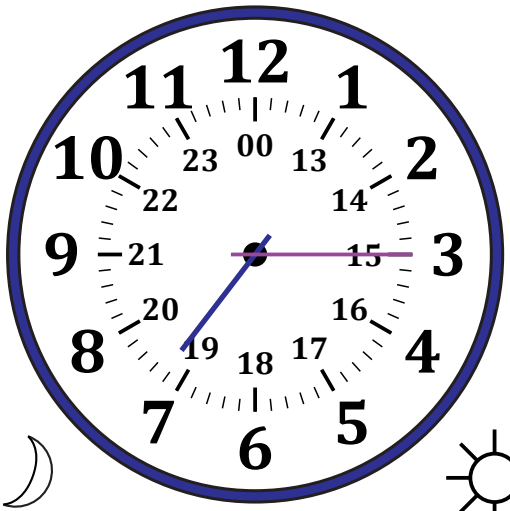

Medianoche Mediodía

07:15

2.

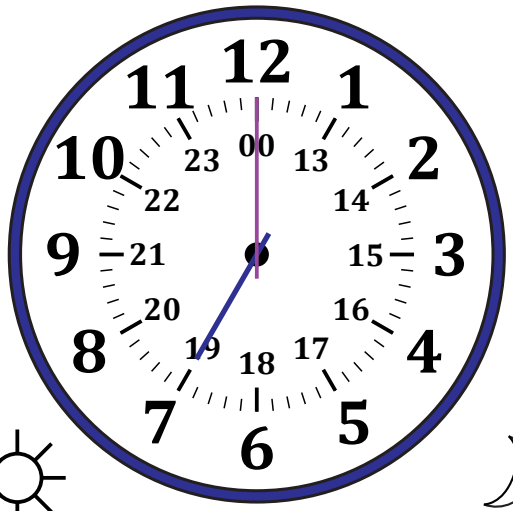

Mediodía Medianoche

19:00

3.

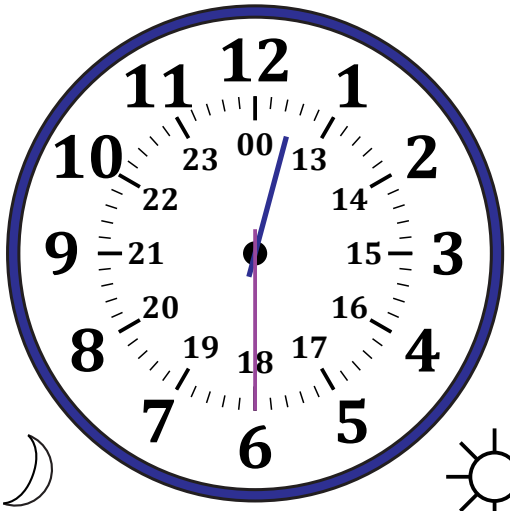

Medianoche Mediodía

00:30

4.

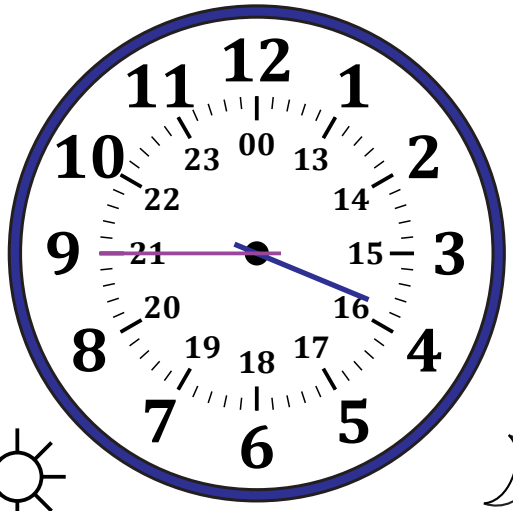

Mediodía Medianoche

15:45

Leer la Hora en Relojes Analógicos (I)

Nombre: _____ Fecha: _____

Lea cada hora y escríbala en el espacio debajo del reloj.

1.

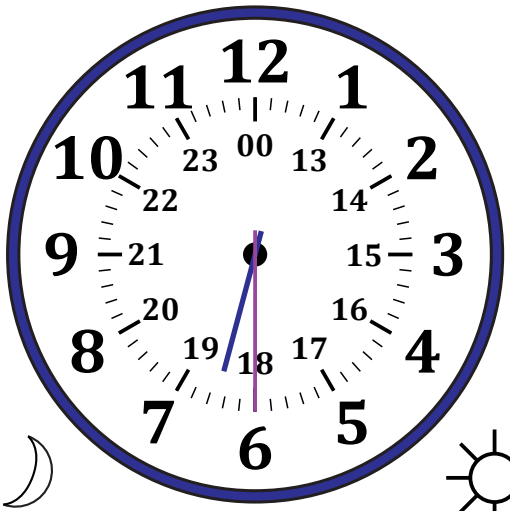

Medianoche Mediodía

_____

2.

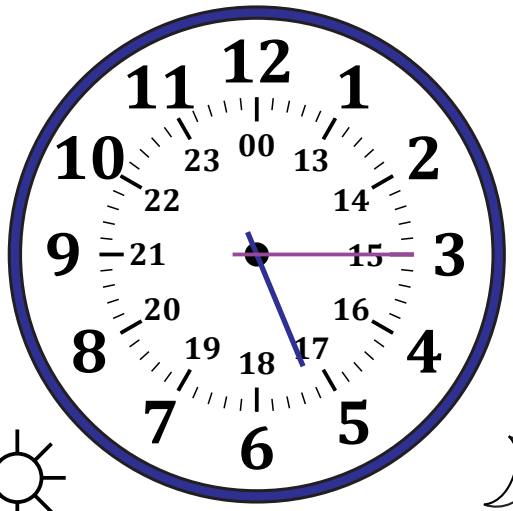

Mediodía Medianoche

_____

3.

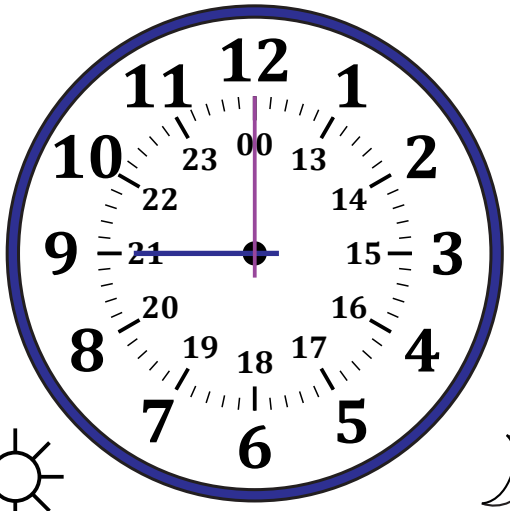

Mediodía Medianoche

_____

4.

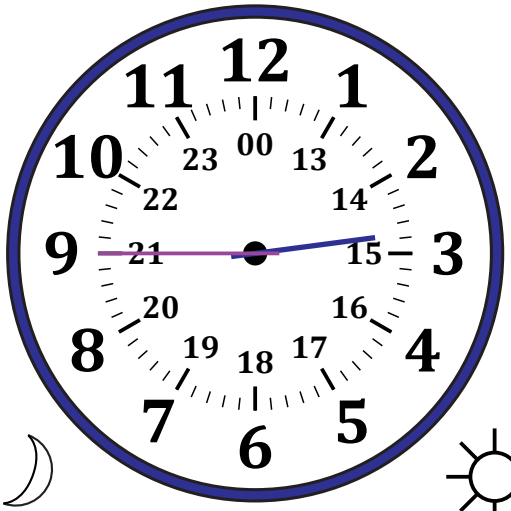

Medianoche Mediodía

_____

Leer la Hora en Relojes Analógicos (I) Respuestas

Nombre: _____ Fecha: _____

Lea cada hora y escríbala en el espacio debajo del reloj.

1.

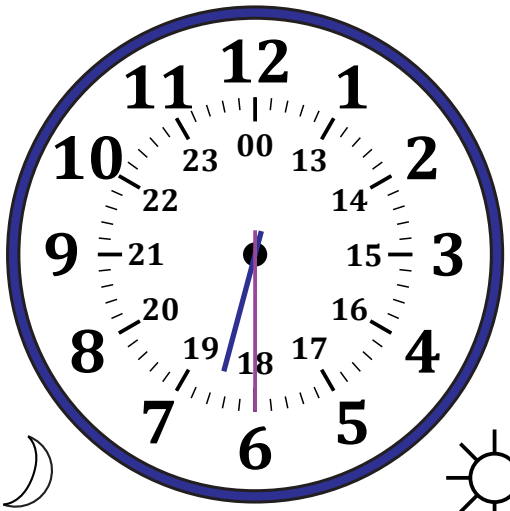

Medianoche Mediodía

06:30

2.

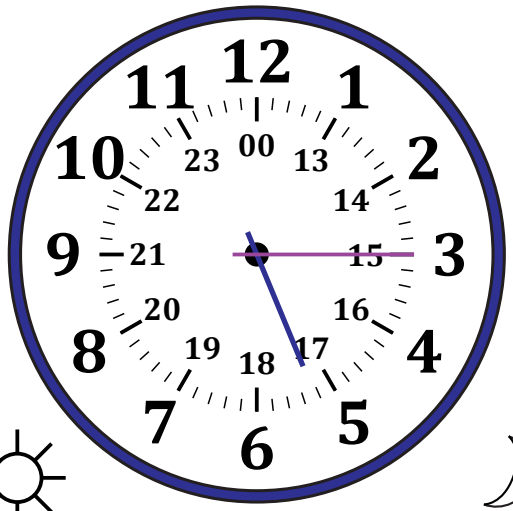

Mediodía Medianoche

17:15

3.

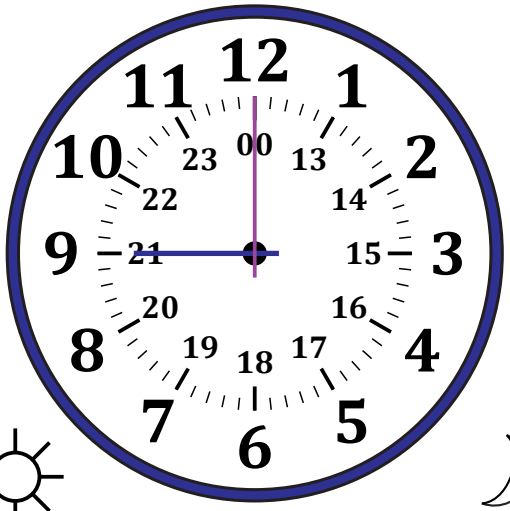

Mediodía Medianoche

21:00

4.

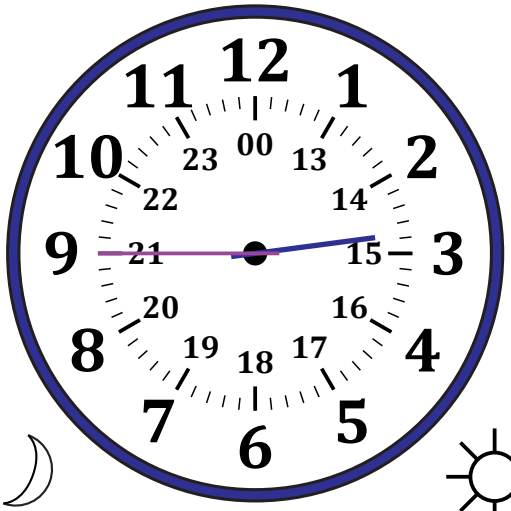

Medianoche Mediodía

02:45

Leer la Hora en Relojes Analógicos (J)

Nombre: _____ Fecha: _____

Lea cada hora y escríbala en el espacio debajo del reloj.

1.

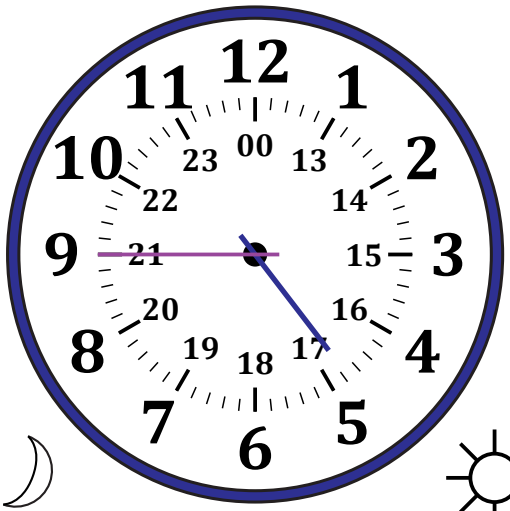

Medianoche Mediodía

_____

2.

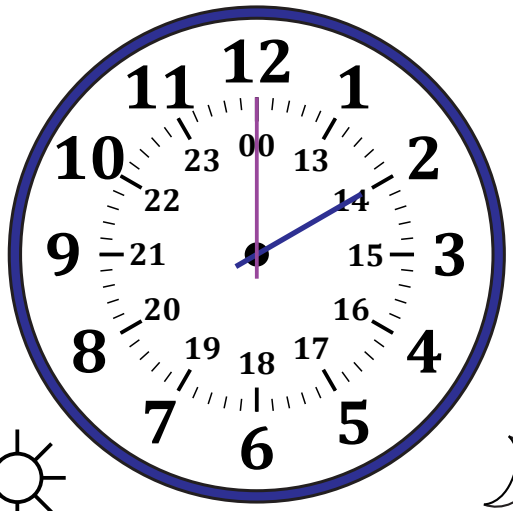

Mediodía Medianoche

_____

3.

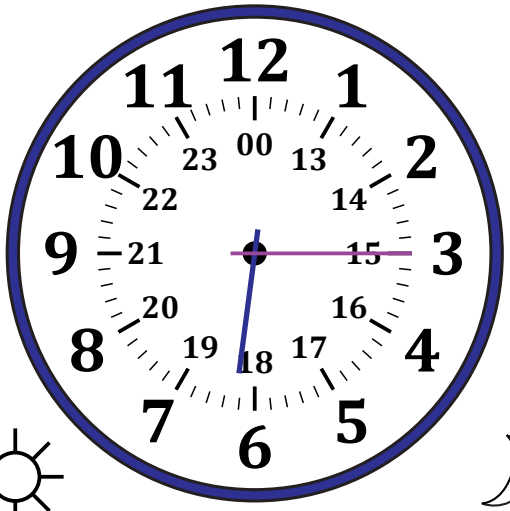

Mediodía Medianoche

_____

4.

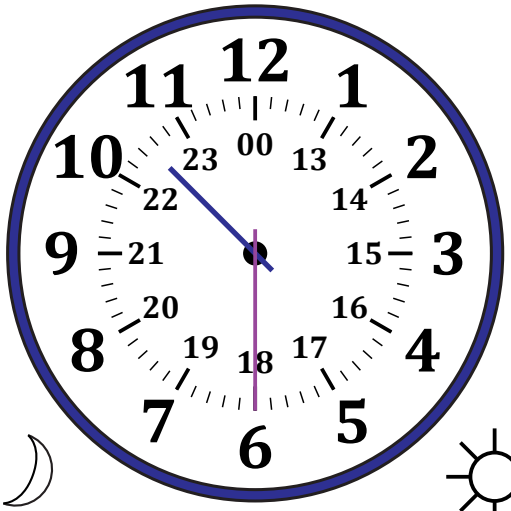

Medianoche Mediodía

_____

Leer la Hora en Relojes Analógicos (J) Respuestas

Nombre: _____ Fecha: _____

Lea cada hora y escríbala en el espacio debajo del reloj.

1.

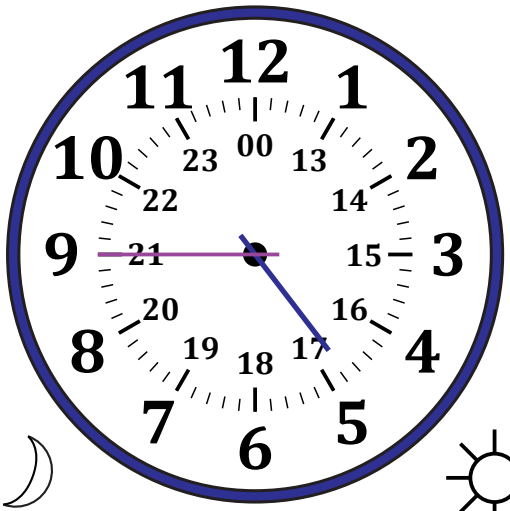

Medianoche Mediodía

04:45

2.

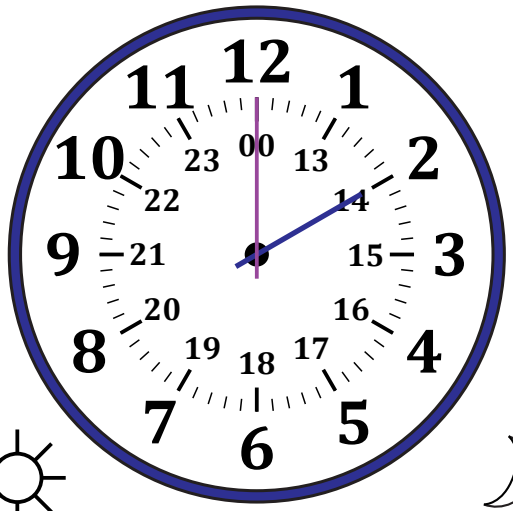

Mediodía Medianoche

14:00

3.

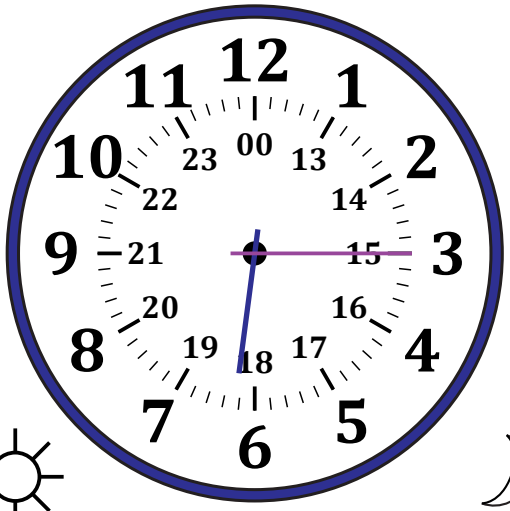

Mediodía Medianoche

18:15

4.

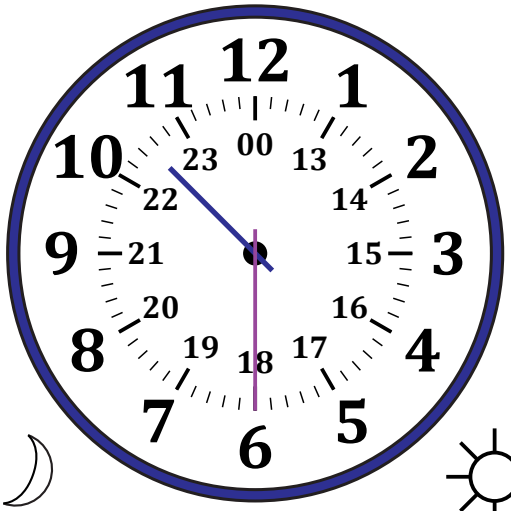

Medianoche Mediodía

10:30