Leer la Hora en Relojes Analógicos (A)

Nombre: _____ Fecha: _____

Lea cada hora y escríbala en el espacio debajo del reloj.

1.

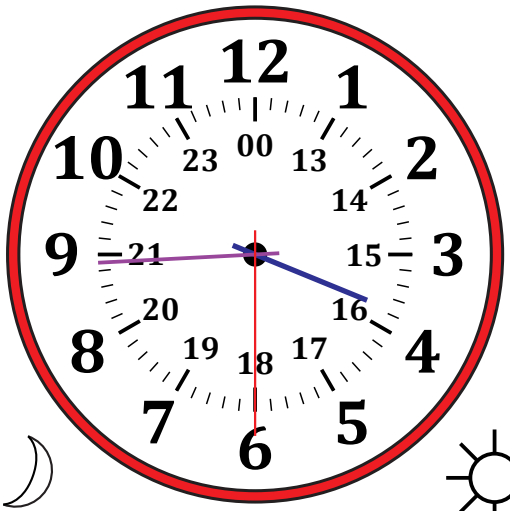

Medianoche Mediodía

_____

2.

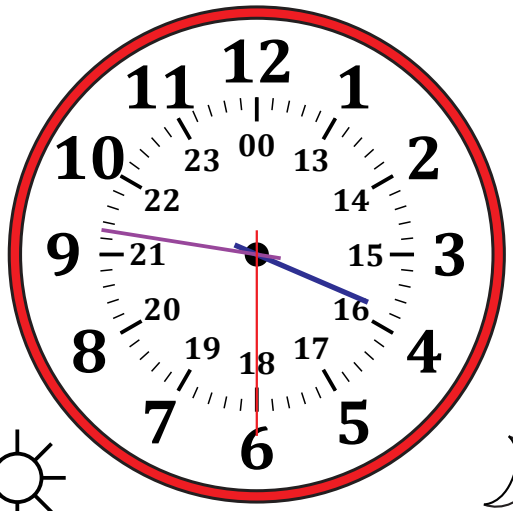

Mediodía Medianoche

_____

3.

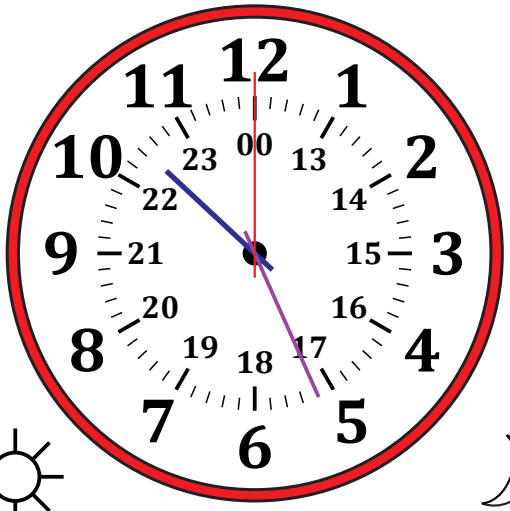

Mediodía Medianoche

_____

4.

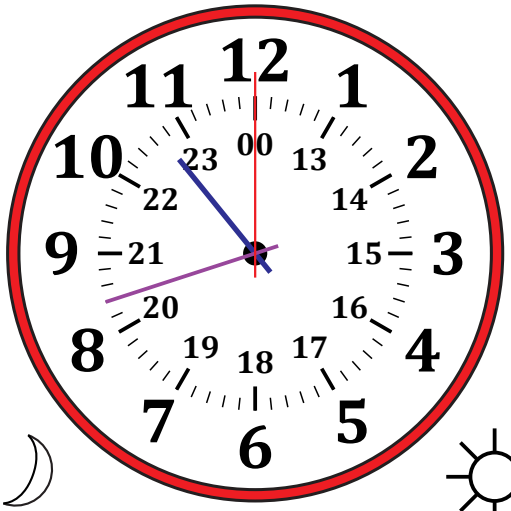

Medianoche Mediodía

_____

Leer la Hora en Relojes Analógicos (A) Respuestas

Nombre: _____ Fecha: _____

Lea cada hora y escríbala en el espacio debajo del reloj.

1.

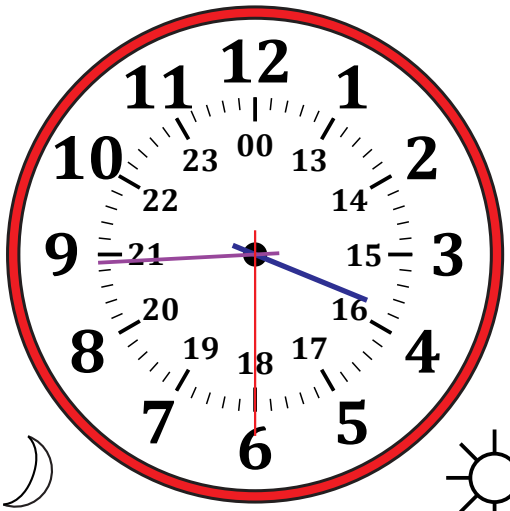

Medianoche Mediodía

03:44:30

2.

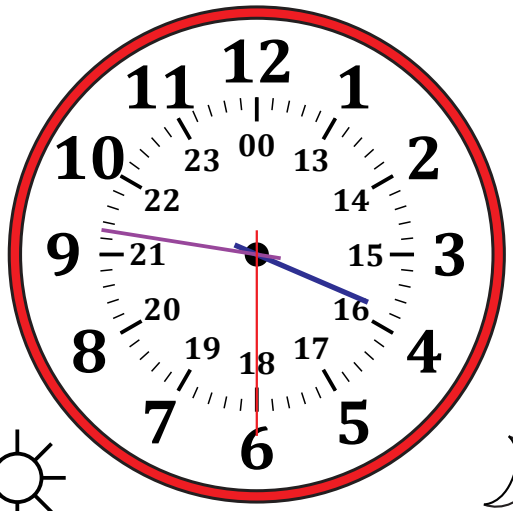

Mediodía Medianoche

15:46:30

3.

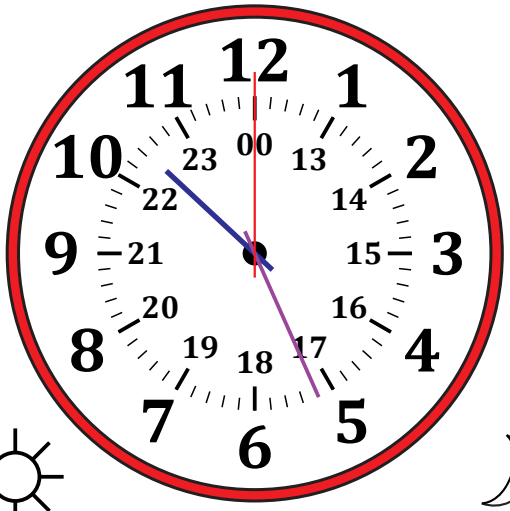

Mediodía Medianoche

22:26:00

4.

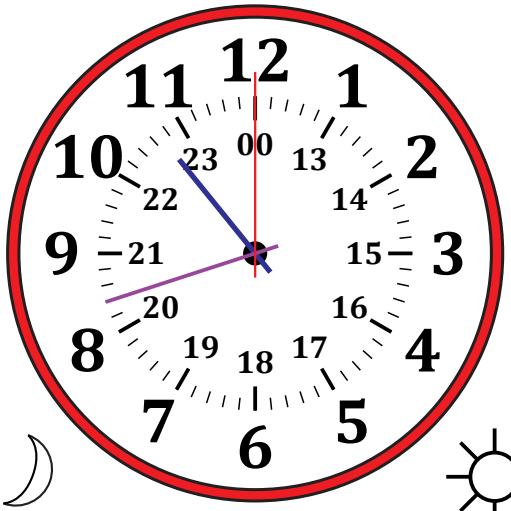

Medianoche Mediodía

10:42:00

Leer la Hora en Relojes Analógicos (B)

Nombre: _____ Fecha: _____

Lea cada hora y escríbala en el espacio debajo del reloj.

1.

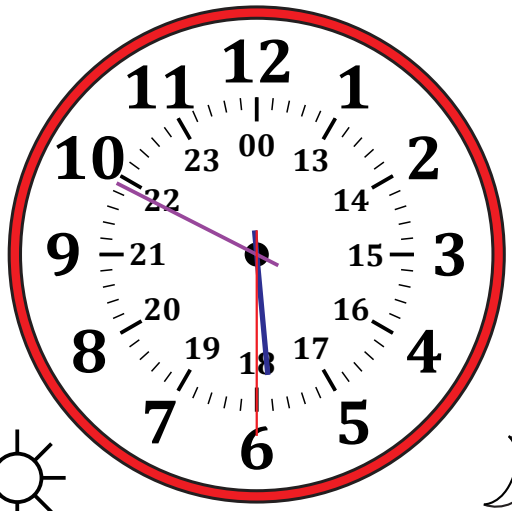

Mediodía Medianoche

_____

2.

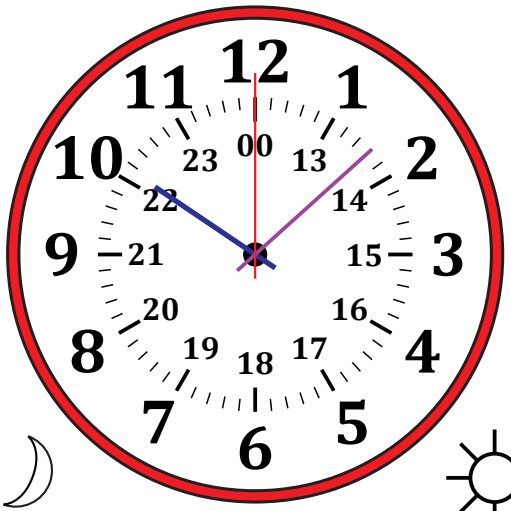

Medianoche Mediodía

_____

3.

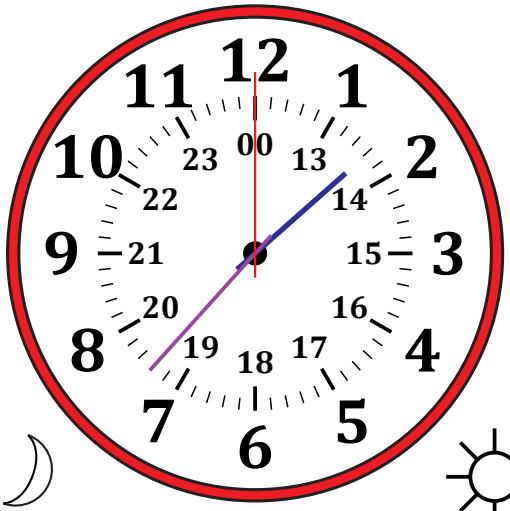

Medianoche Mediodía

_____

4.

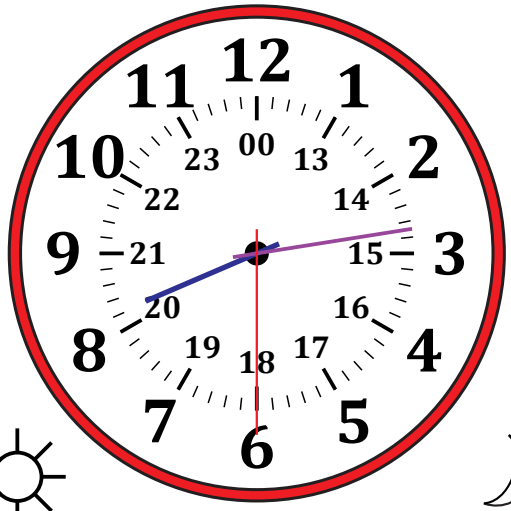

Mediodía Medianoche

_____

Leer la Hora en Relojes Analógicos (B) Respuestas

Nombre: _____ Fecha: _____

Lea cada hora y escríbala en el espacio debajo del reloj.

1.

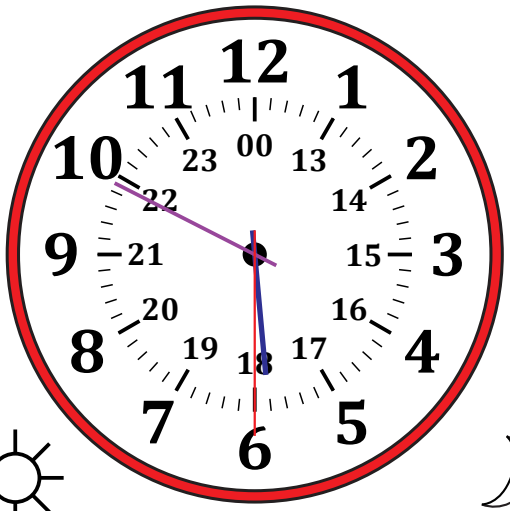

Mediodía Medianoche

17:49:30

2.

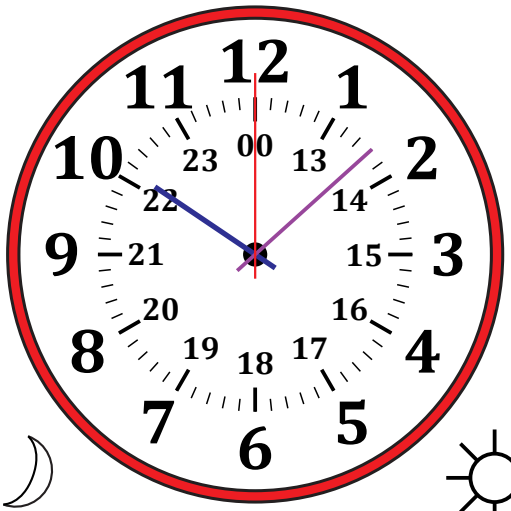

Medianoche Mediodía

10:08:00

3.

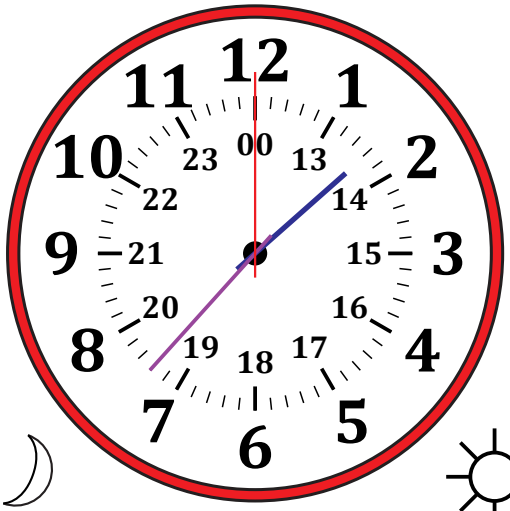

Medianoche Mediodía

01:37:00

4.

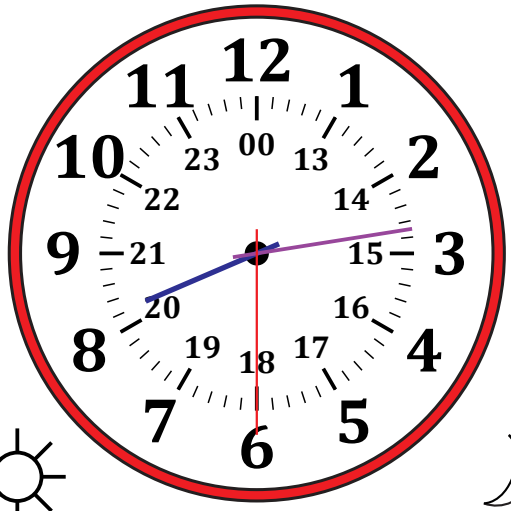

Mediodía Medianoche

20:13:30

Leer la Hora en Relojes Analógicos (C)

Nombre: _____ Fecha: _____

Lea cada hora y escríbala en el espacio debajo del reloj.

1.

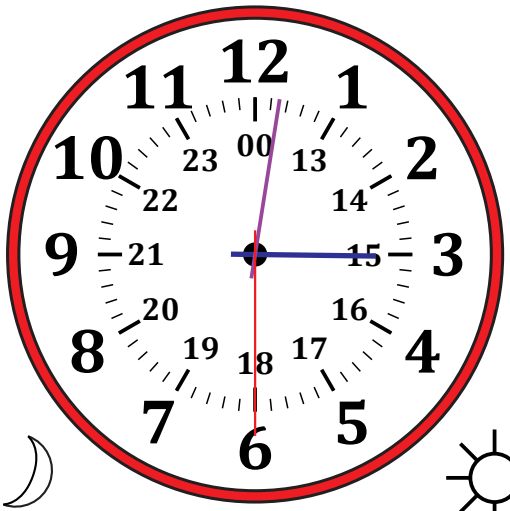

Medianoche Mediodía

_____

2.

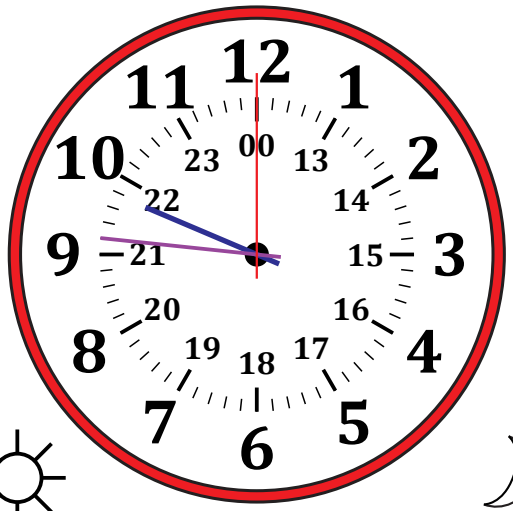

Mediodía Medianoche

_____

3.

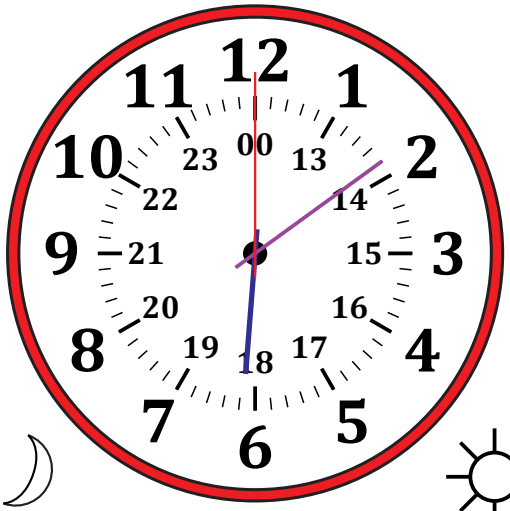

Medianoche Mediodía

_____

4.

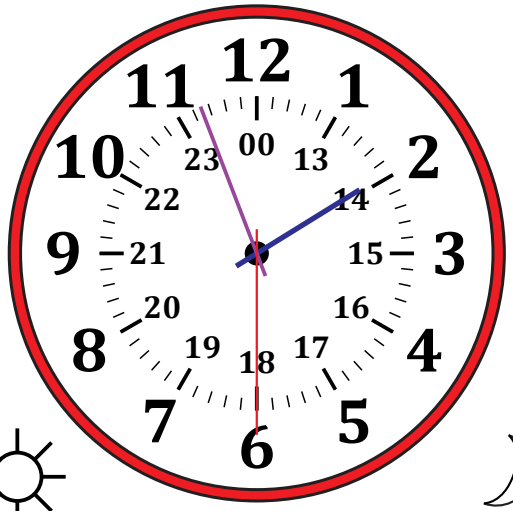

Mediodía Medianoche

_____

Leer la Hora en Relojes Analógicos (C) Respuestas

Nombre: _____ Fecha: _____

Lea cada hora y escríbala en el espacio debajo del reloj.

1.

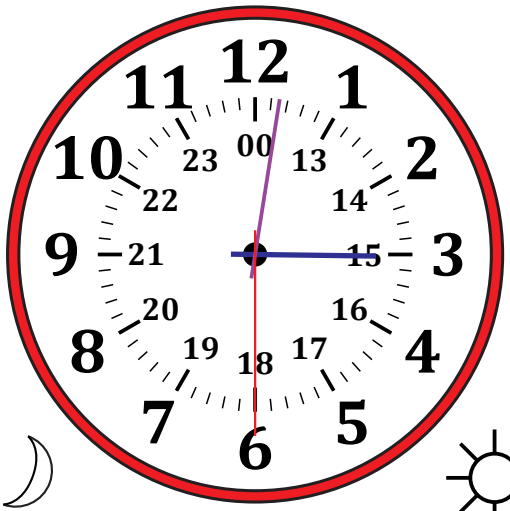

Medianoche Mediodía

03:01:30

2.

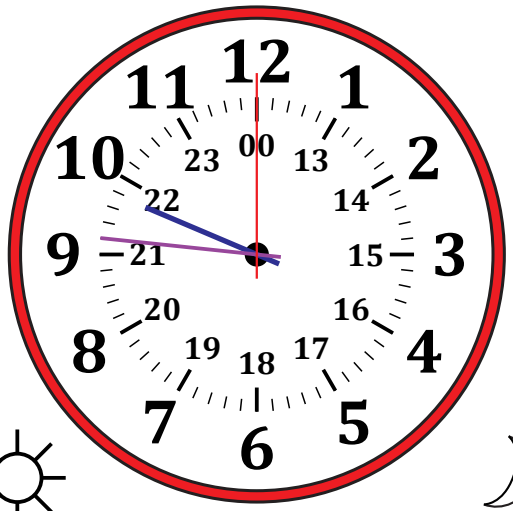

Mediodía Medianoche

21:46:00

3.

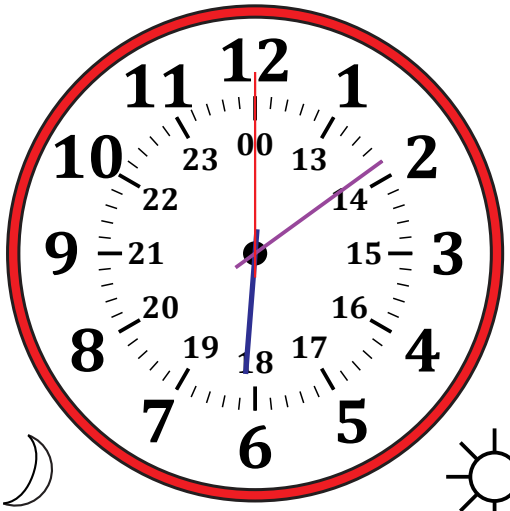

Medianoche Mediodía

06:09:00

4.

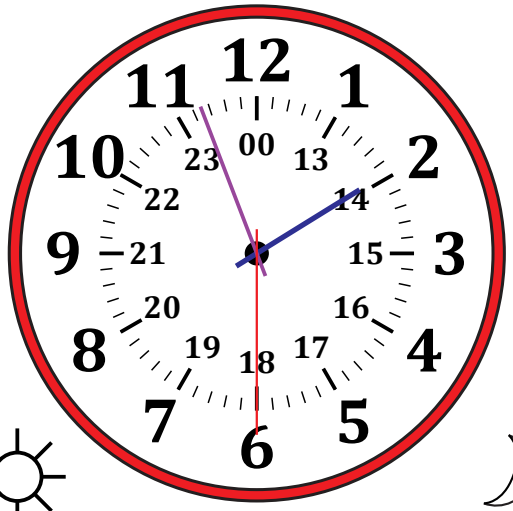

Mediodía Medianoche

13:56:30

Leer la Hora en Relojes Analógicos (D)

Nombre: _____ Fecha: _____

Lea cada hora y escríbala en el espacio debajo del reloj.

1.

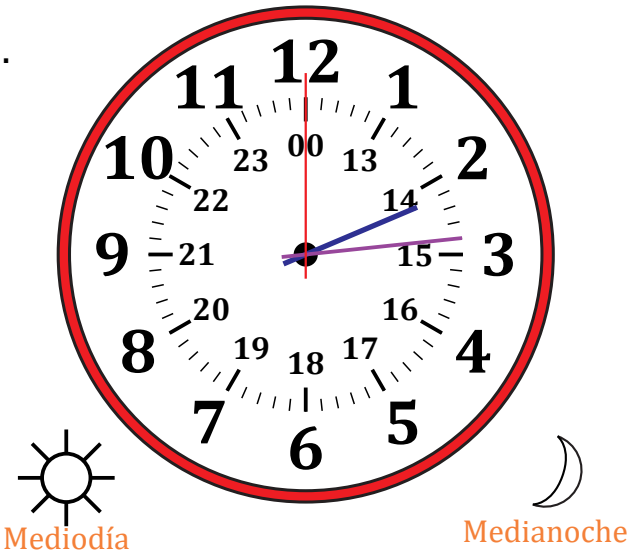

_____

2.

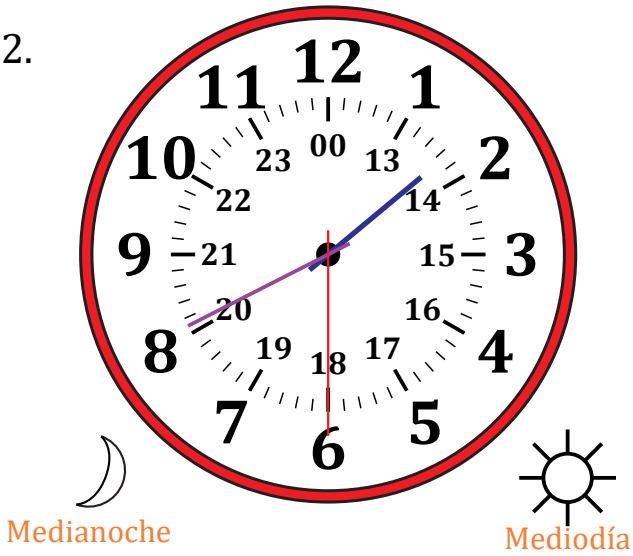

_____

3.

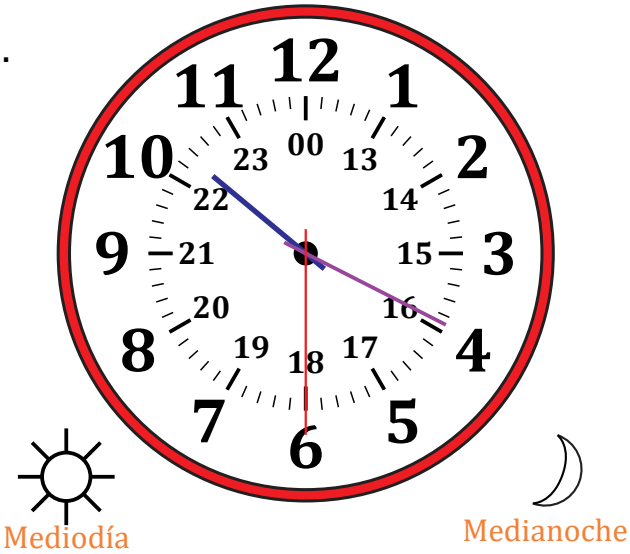

_____

4.

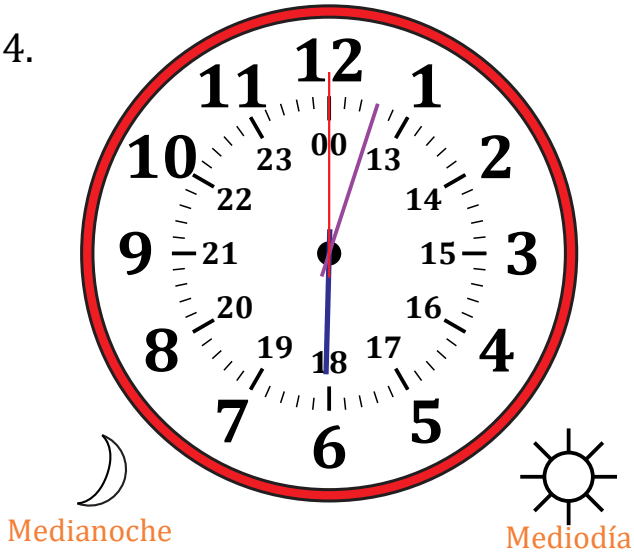

_____

Leer la Hora en Relojes Analógicos (D) Respuestas

Nombre: _____ Fecha: _____

Lea cada hora y escríbala en el espacio debajo del reloj.

1.

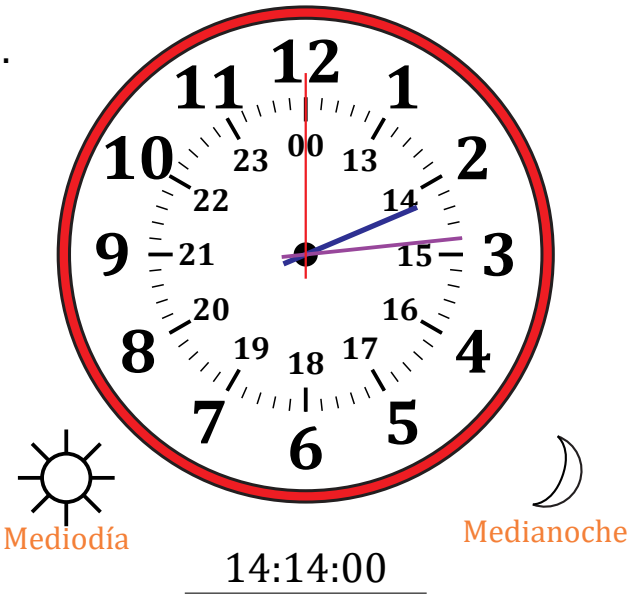

14:14:00

2.

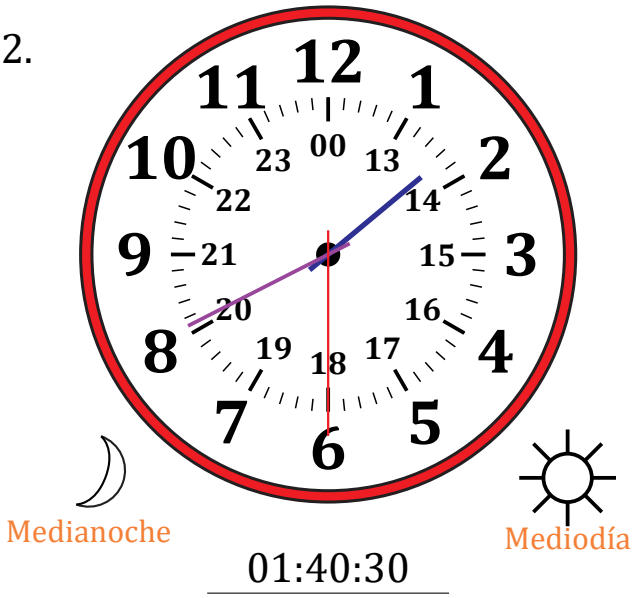

01:40:30

3.

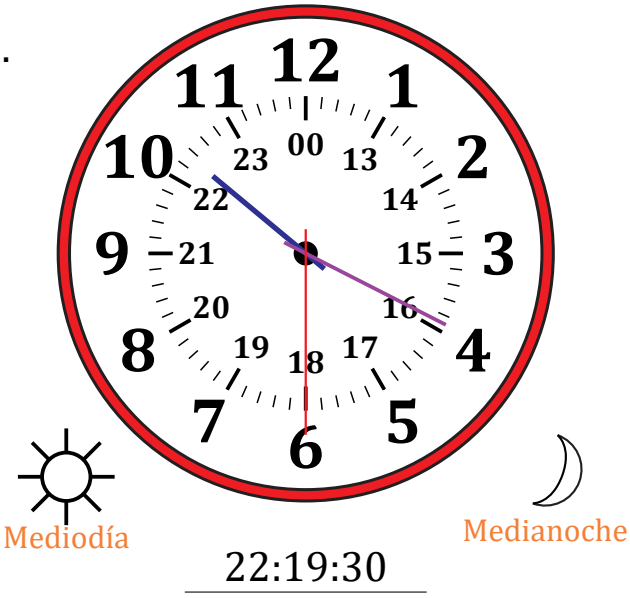

22:19:30

4.

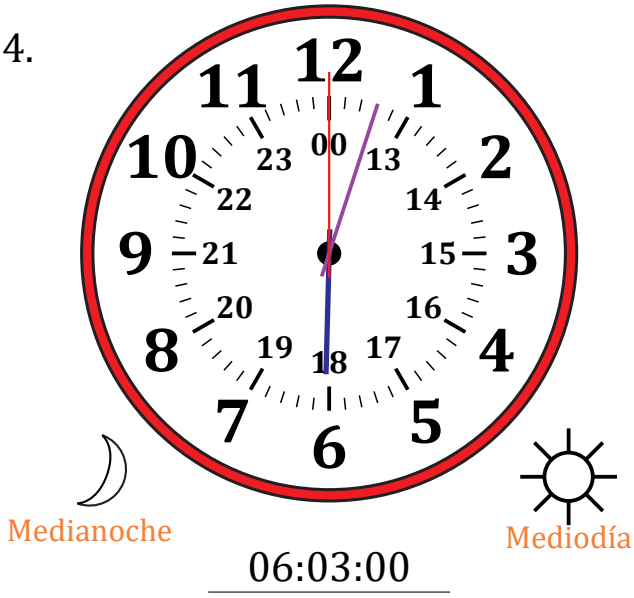

06:03:00

Leer la Hora en Relojes Analógicos (E)

Nombre: _____ Fecha: _____

Lea cada hora y escríbala en el espacio debajo del reloj.

1.

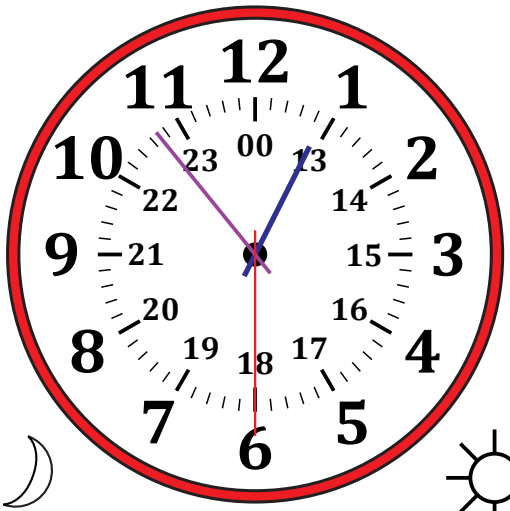

Medianoche Mediodía

_____

2.

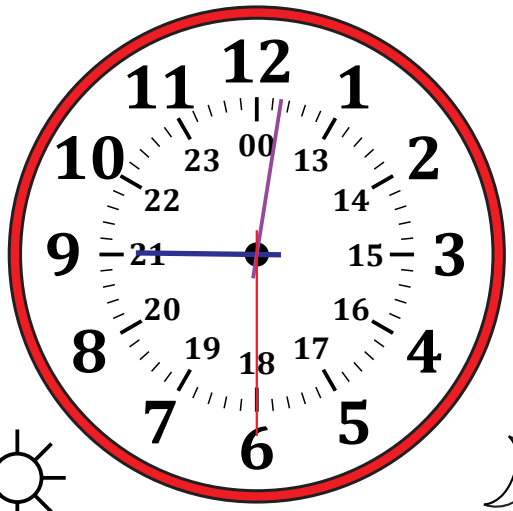

Mediodía Medianoche

_____

3.

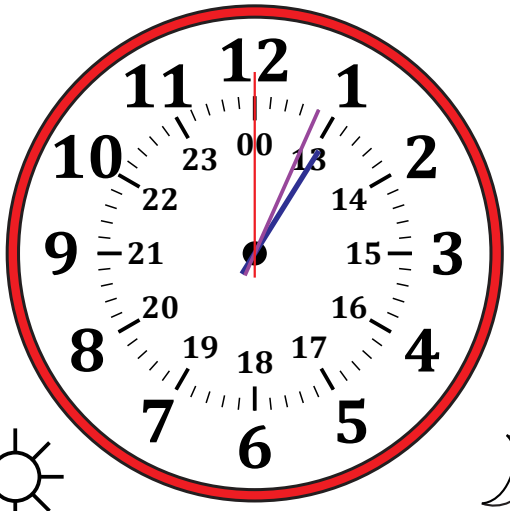

Mediodía Medianoche

_____

4.

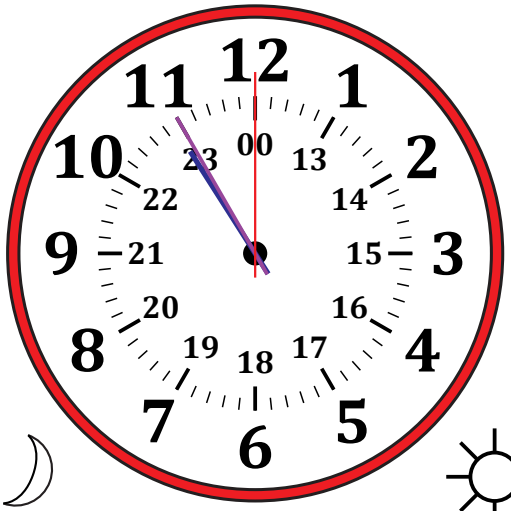

Medianoche Mediodía

_____

Leer la Hora en Relojes Analógicos (E) Respuestas

Nombre: _____ Fecha: _____

Lea cada hora y escríbala en el espacio debajo del reloj.

1.

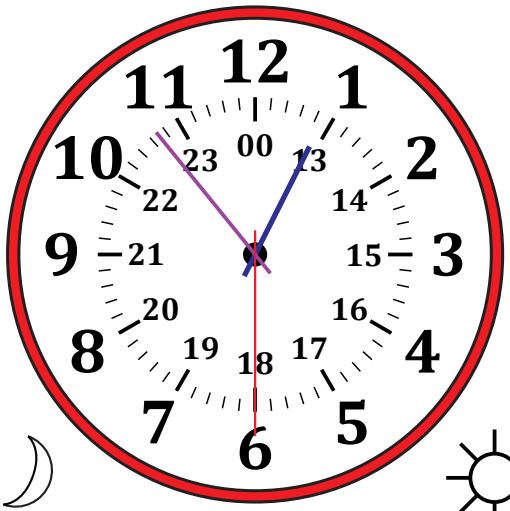

Medianoche Mediodía

00:53:30

2.

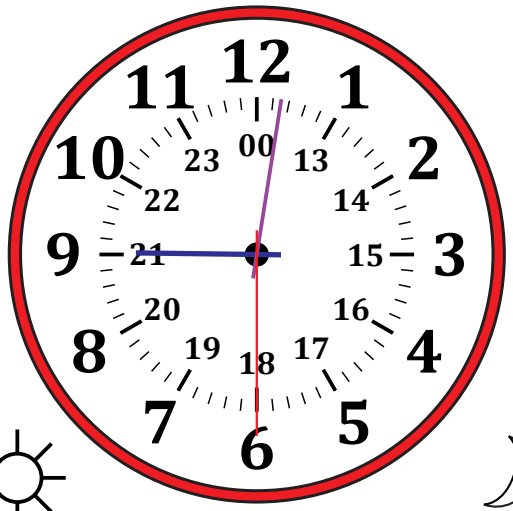

Mediodía Medianoche

21:01:30

3.

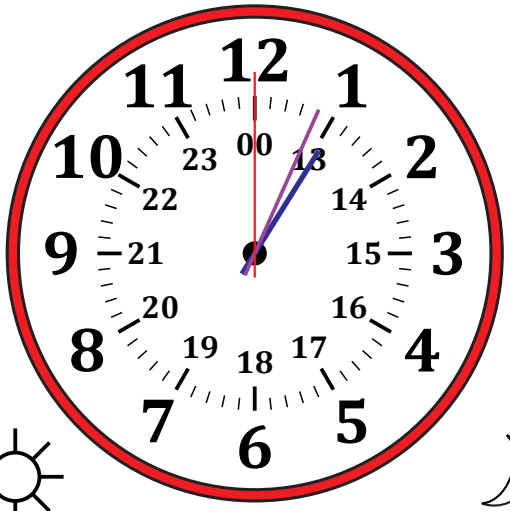

Mediodía Medianoche

13:04:00

4.

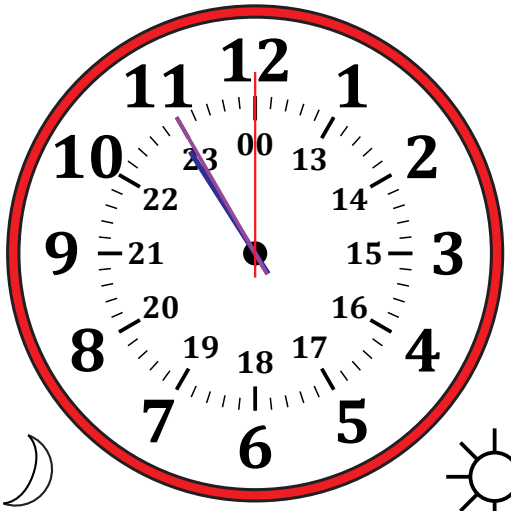

Medianoche Mediodía

10:55:00

Leer la Hora en Relojes Analógicos (F)

Nombre: _____ Fecha: _____

Lea cada hora y escríbala en el espacio debajo del reloj.

1.

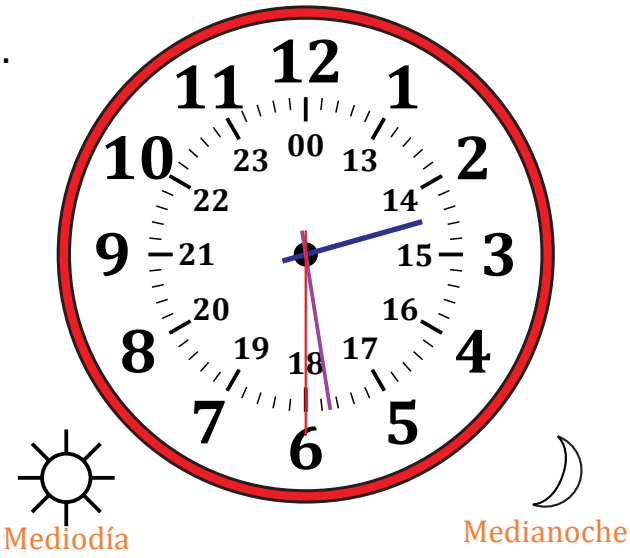

_____

2.

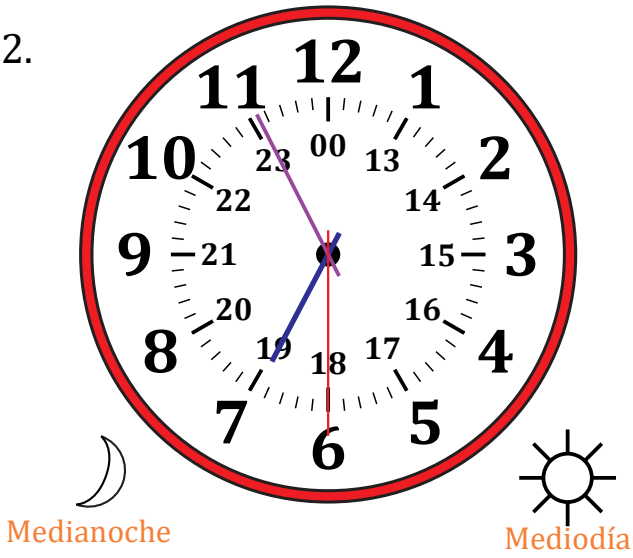

_____

3.

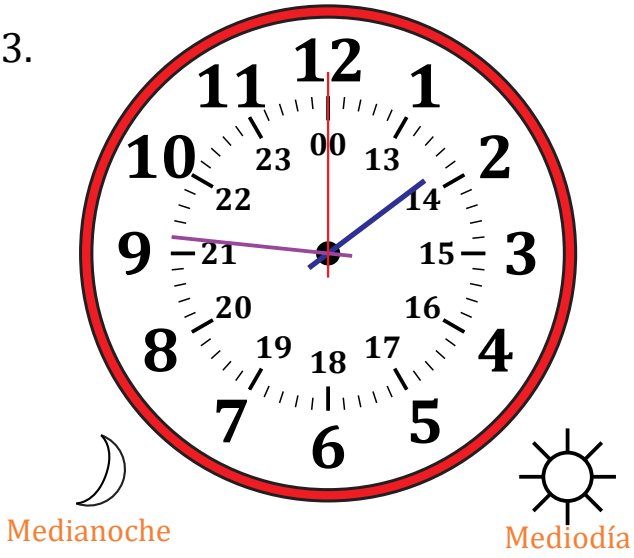

_____

4.

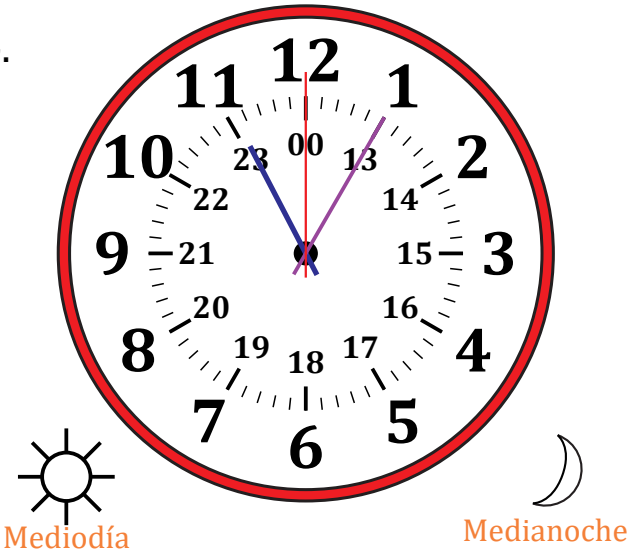

_____

Leer la Hora en Relojes Analógicos (F) Respuestas

Nombre: _____ Fecha: _____

Lea cada hora y escríbala en el espacio debajo del reloj.

1.

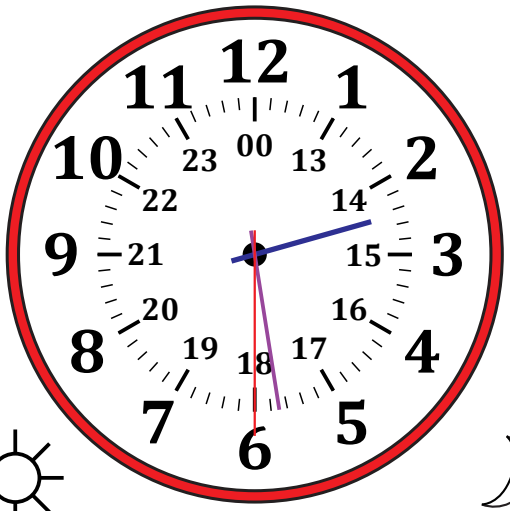

Mediodía Medianoche

14:28:30

2.

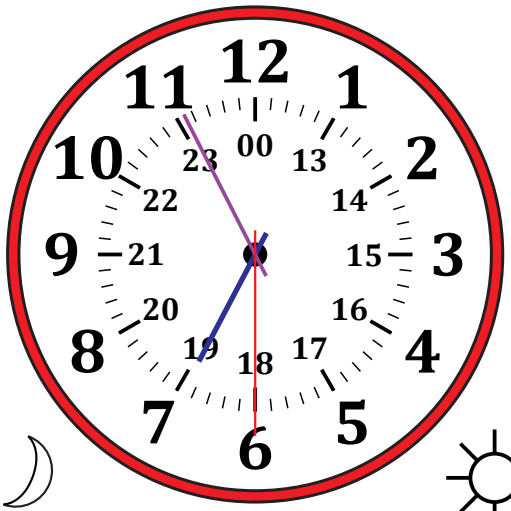

Medianoche Mediodía

06:55:30

3.

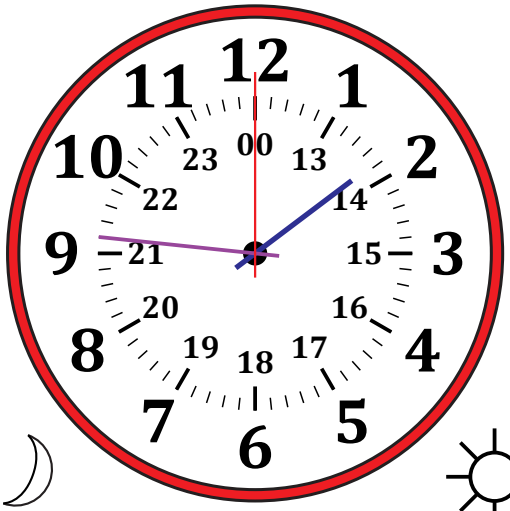

Medianoche Mediodía

01:46:00

4.

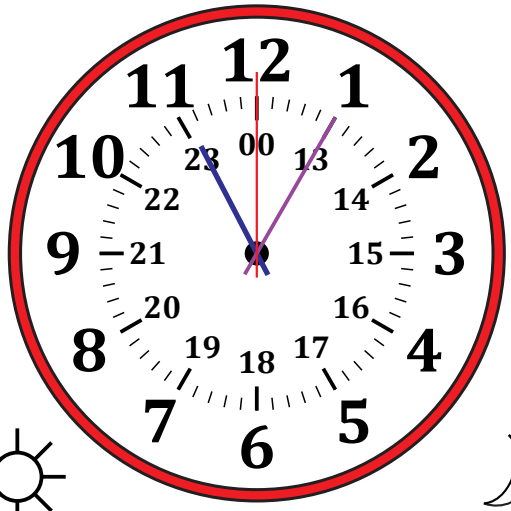

Mediodía Medianoche

23:05:00

Leer la Hora en Relojes Analógicos (G)

Nombre: _____ Fecha: _____

Lea cada hora y escríbala en el espacio debajo del reloj.

1.

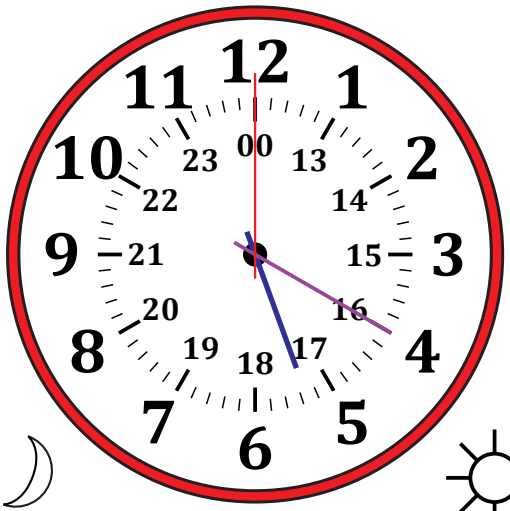

Medianoche Mediodía

_____

2.

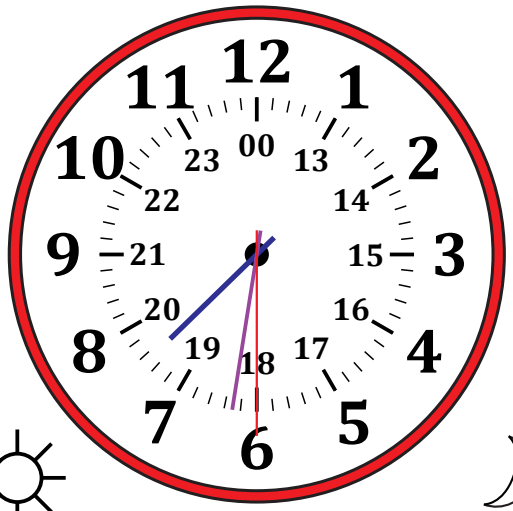

Mediodía Medianoche

_____

3.

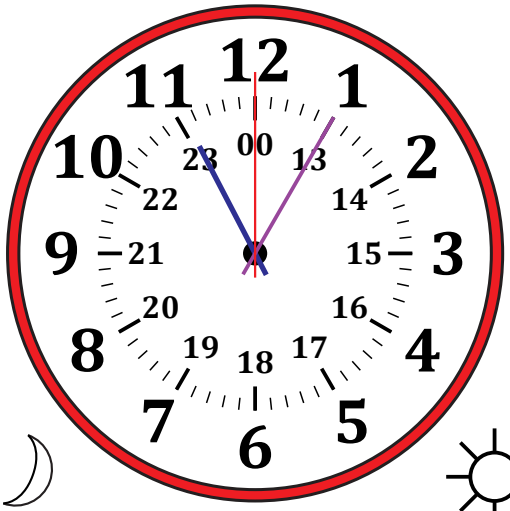

Medianoche Mediodía

_____

4.

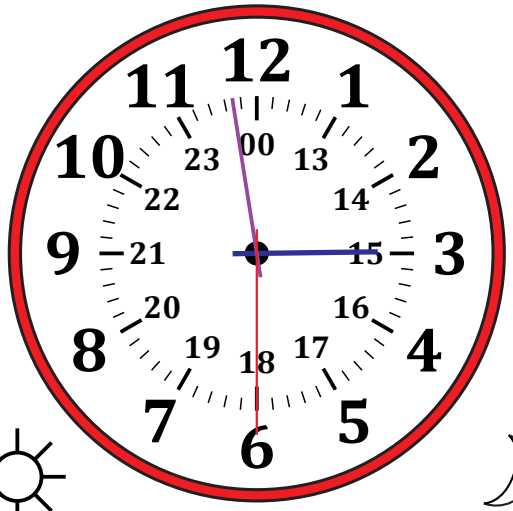

Mediodía Medianoche

_____

Leer la Hora en Relojes Analógicos (G) Respuestas

Nombre: _____ Fecha: _____

Lea cada hora y escríbala en el espacio debajo del reloj.

1.

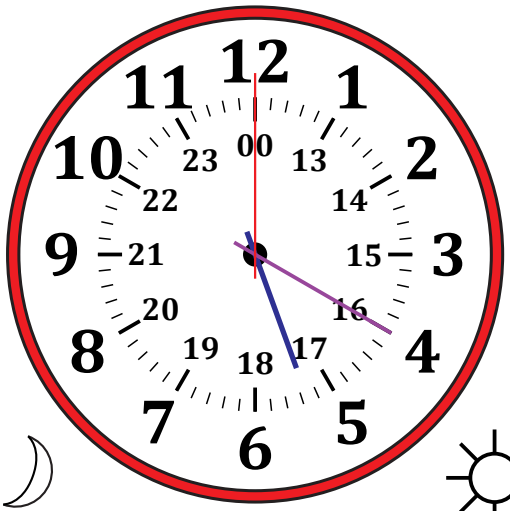

Medianoche Mediodía

05:20:00

2.

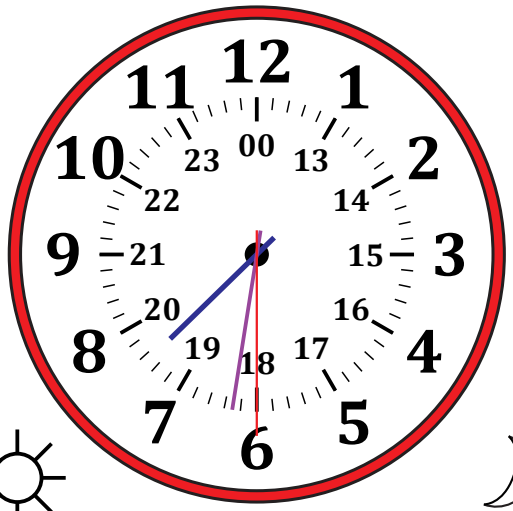

Mediodía Medianoche

19:31:30

3.

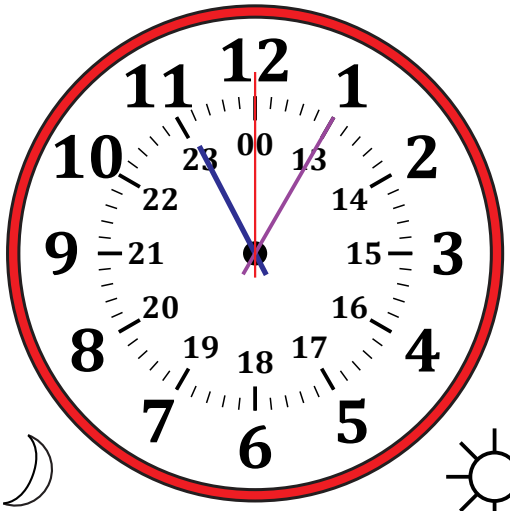

Medianoche Mediodía

11:05:00

4.

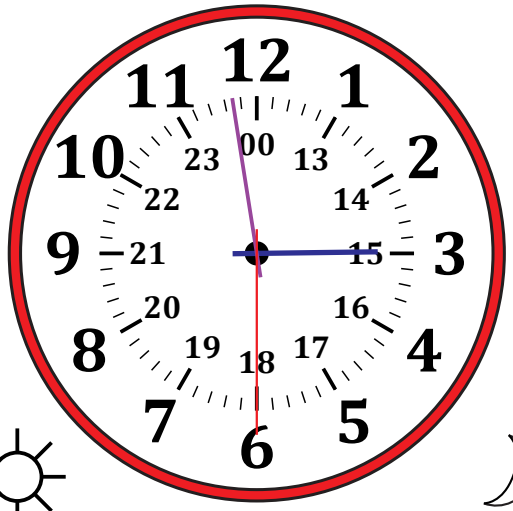

Mediodía Medianoche

14:58:30

Leer la Hora en Relojes Analógicos (H)

Nombre: _____ Fecha: _____

Lea cada hora y escríbala en el espacio debajo del reloj.

1.

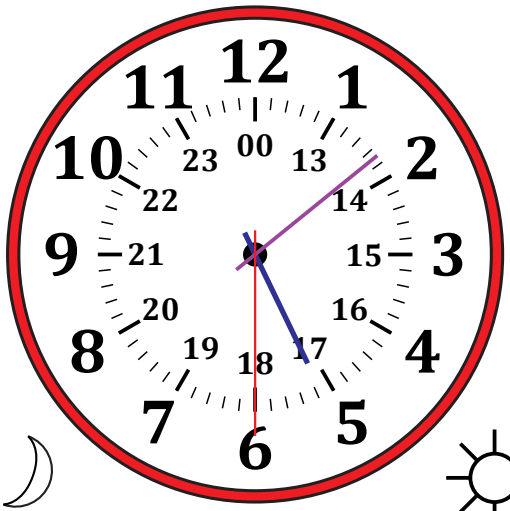

Medianoche Mediodía

_____

2.

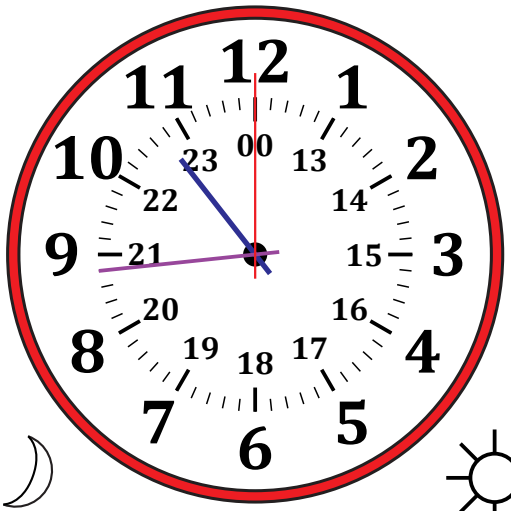

Medianoche Mediodía

_____

3.

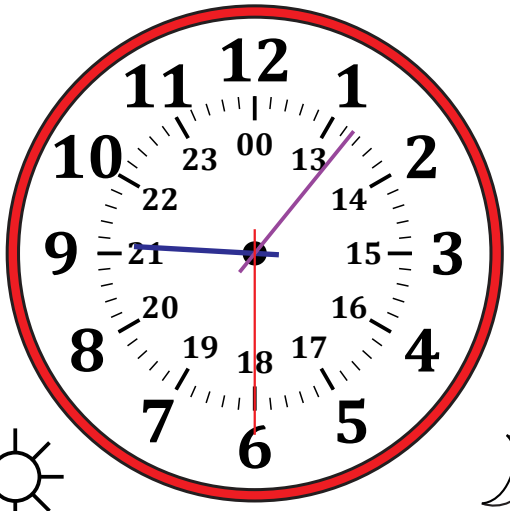

Mediodía Medianoche

_____

4.

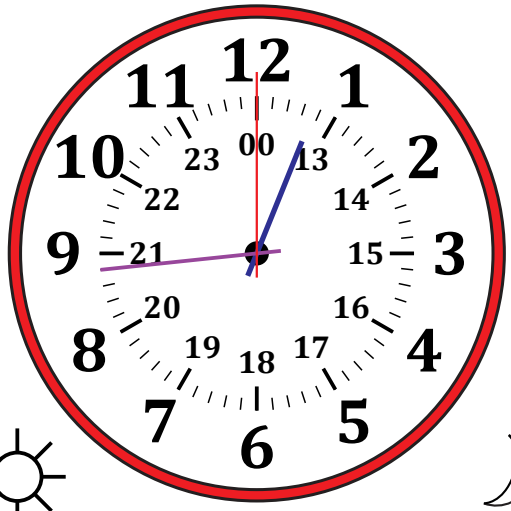

Mediodía Medianoche

_____

Leer la Hora en Relojes Analógicos (H) Respuestas

Nombre: _____ Fecha: _____

Lea cada hora y escríbala en el espacio debajo del reloj.

1.

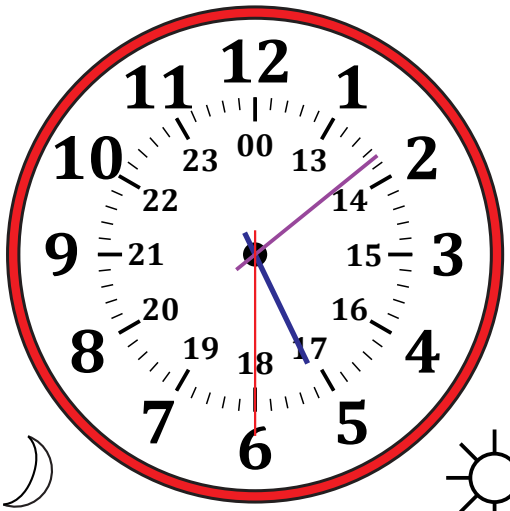

05:08:30

2.

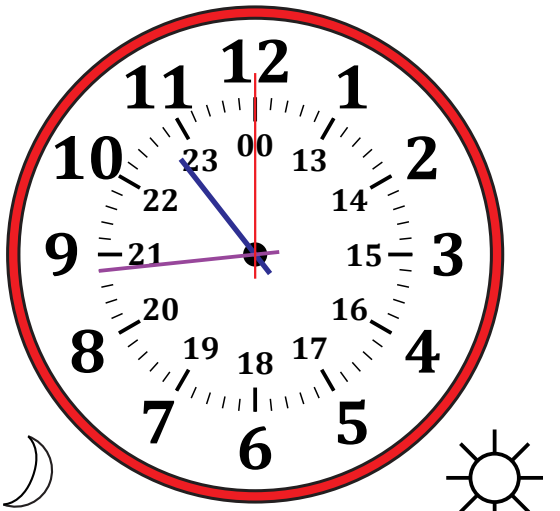

10:44:00

3.

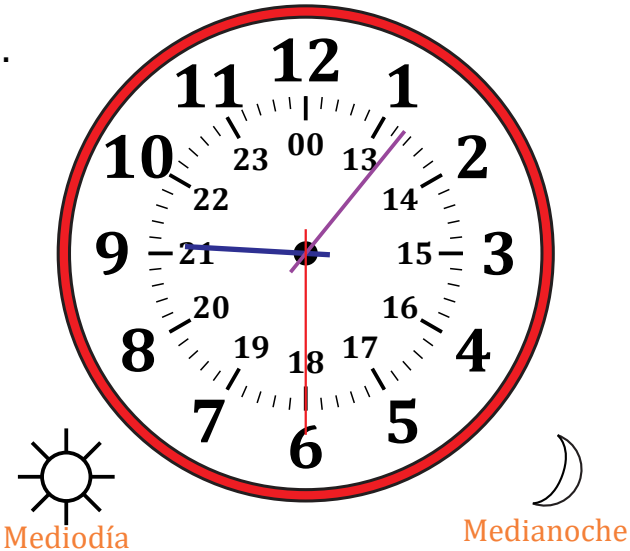

21:06:30

4.

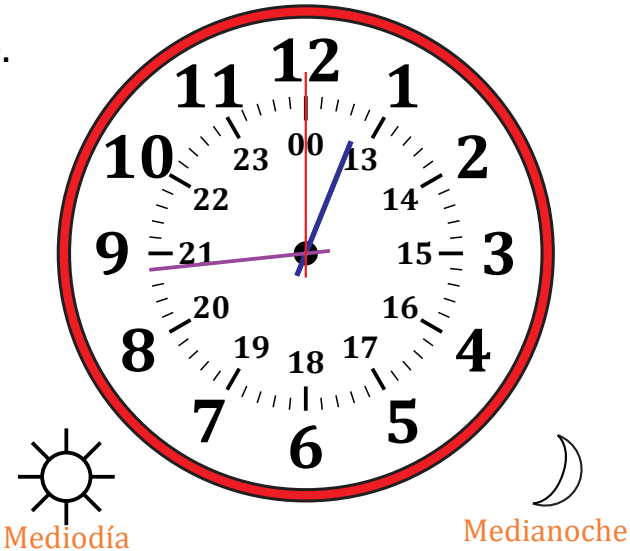

12:44:00

Leer la Hora en Relojes Analógicos (I)

Nombre: _____ Fecha: _____

Lea cada hora y escríbala en el espacio debajo del reloj.

1.

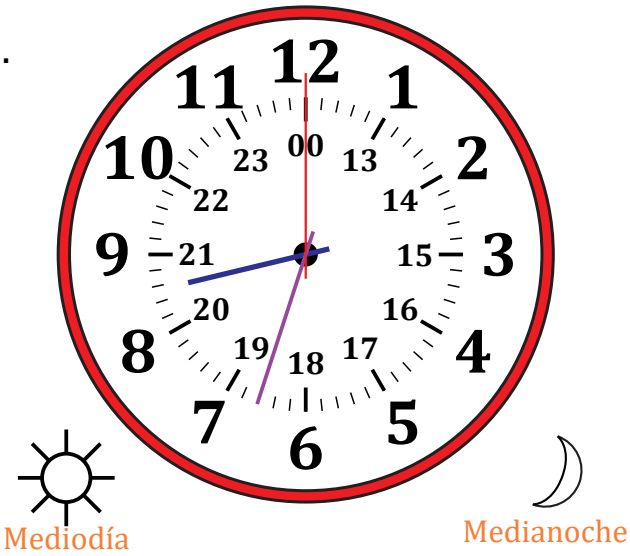

_____

2.

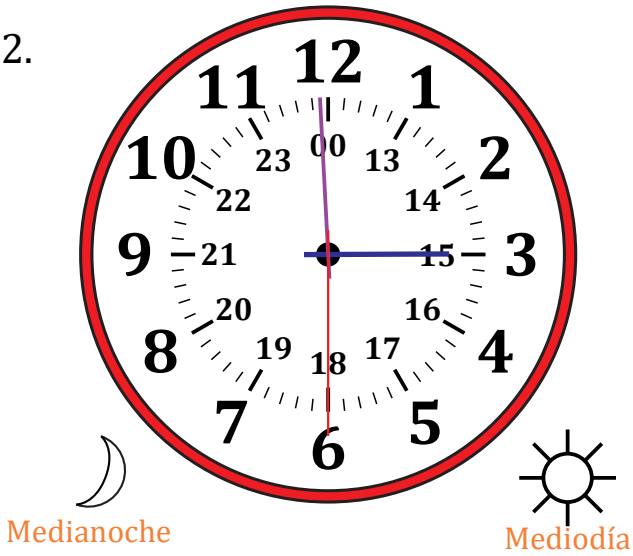

_____

3.

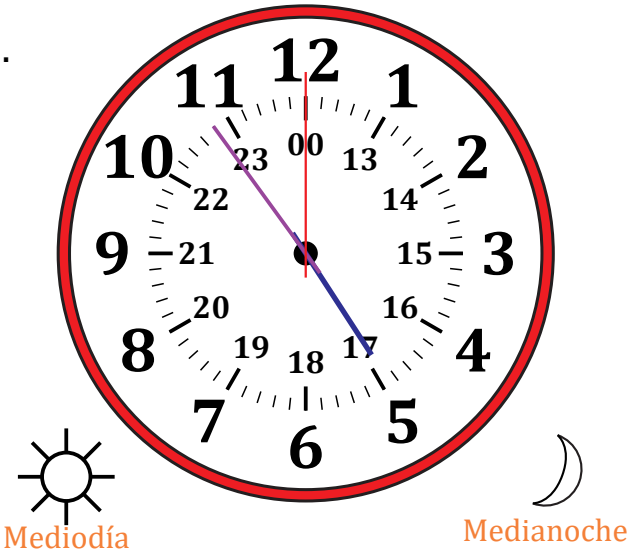

_____

4.

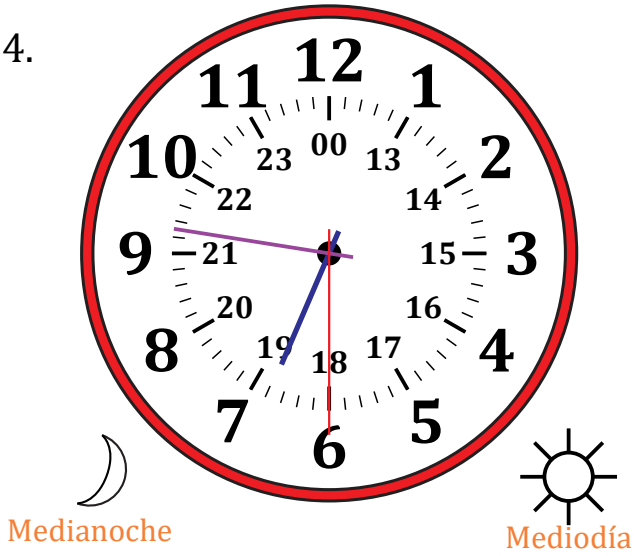

_____

Leer la Hora en Relojes Analógicos (I) Respuestas

Nombre: _____ Fecha: _____

Lea cada hora y escríbala en el espacio debajo del reloj.

1.

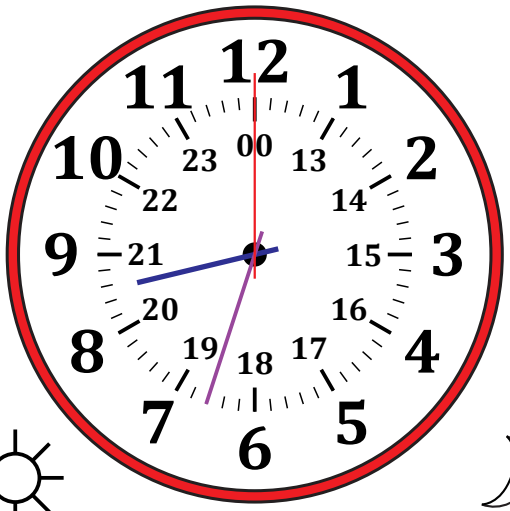

Mediodía Medianoche

20:33:00

2.

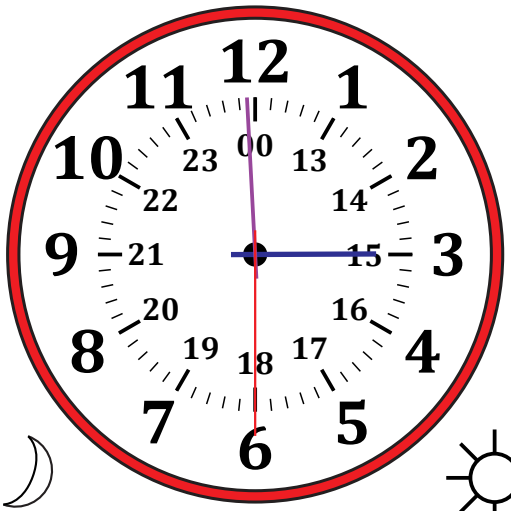

Medianoche Mediodía

02:59:30

3.

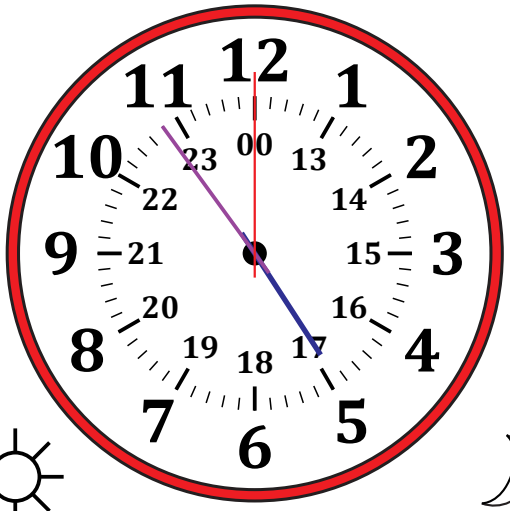

Mediodía Medianoche

16:54:00

4.

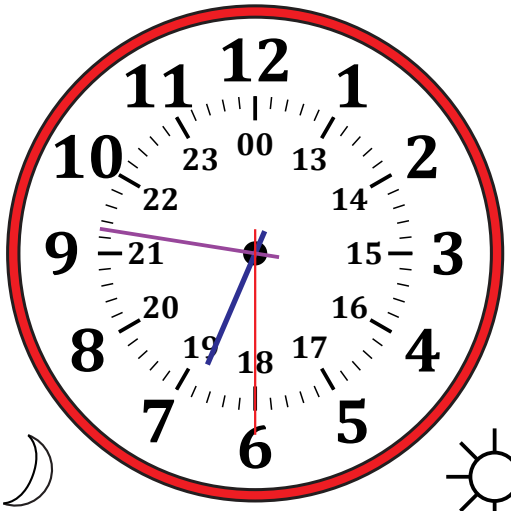

Medianoche Mediodía

06:46:30

Leer la Hora en Relojes Analógicos (J)

Nombre: _____ Fecha: _____

Lea cada hora y escríbala en el espacio debajo del reloj.

1.

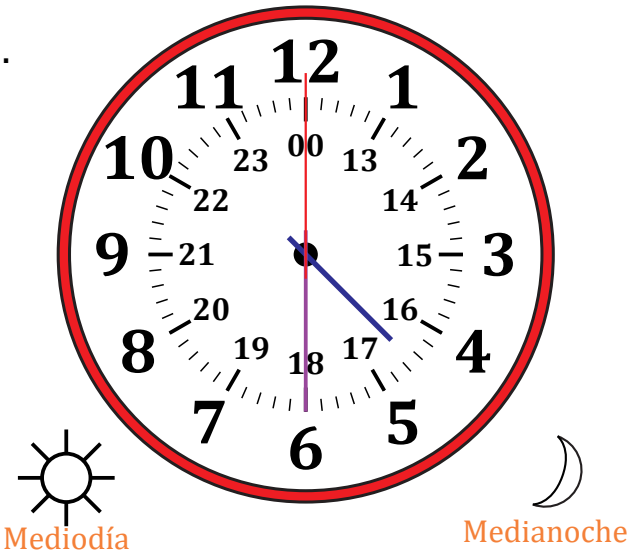

_____

2.

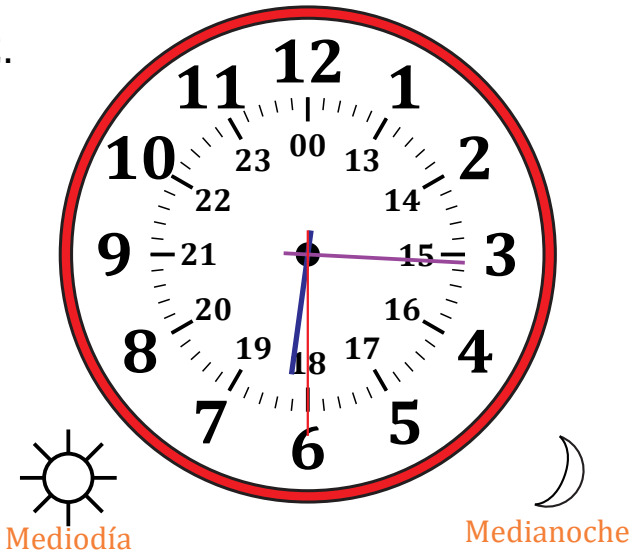

_____

3.

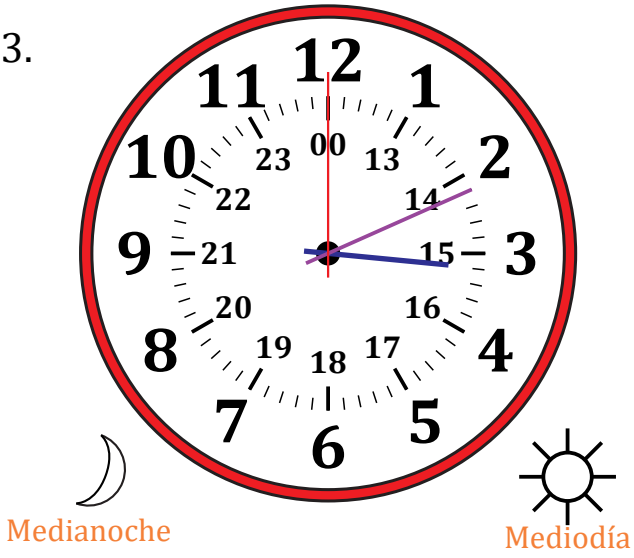

_____

4.

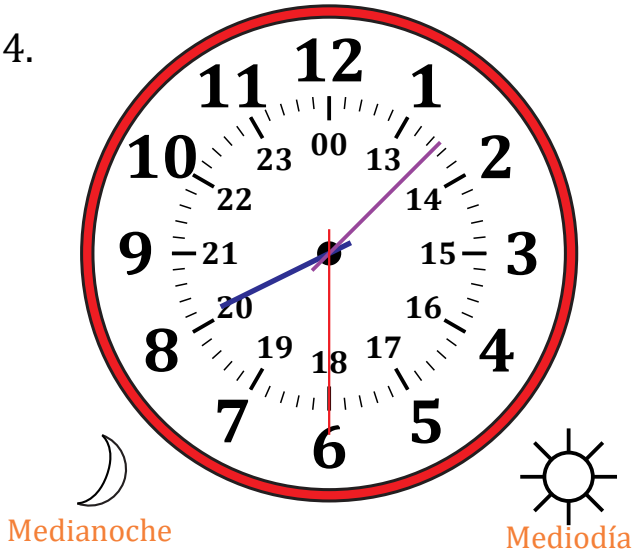

_____

Leer la Hora en Relojes Analógicos (J) Respuestas

Nombre: _____ Fecha: _____

Lea cada hora y escríbala en el espacio debajo del reloj.

1.

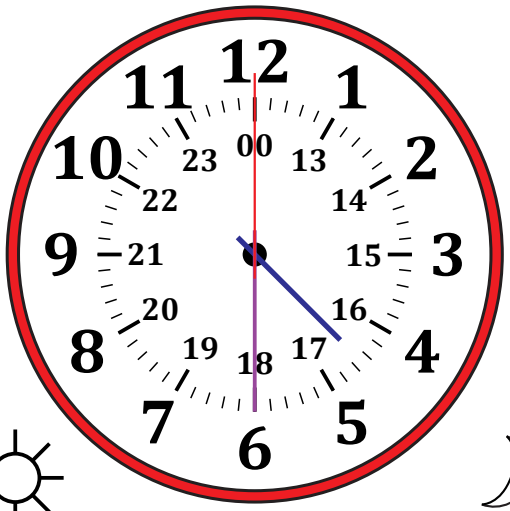

16:30:00

2.

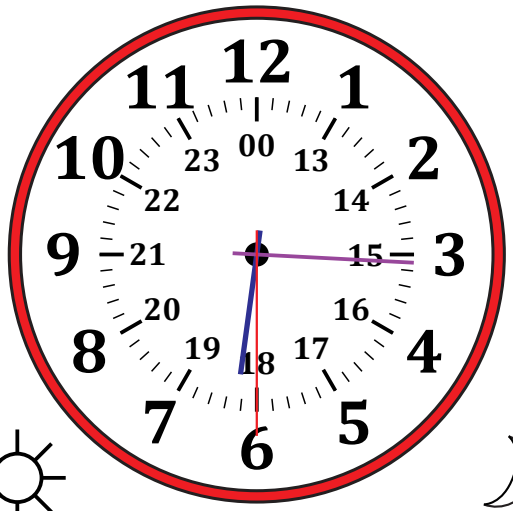

18:15:30

3.

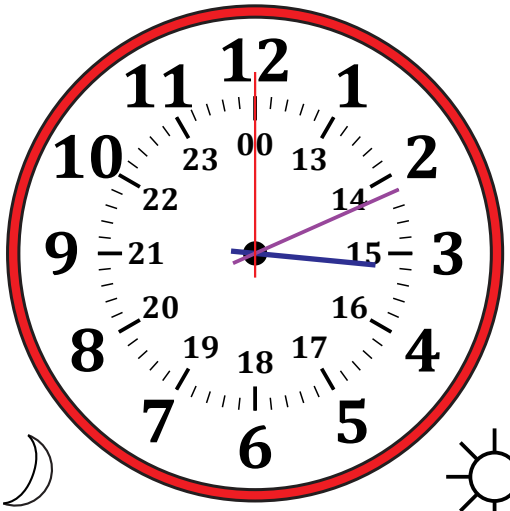

03:11:00

4.

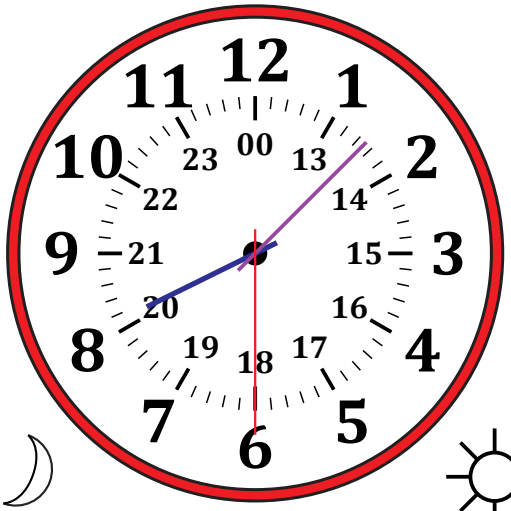

08:07:30